نام و نام‌خانوادگی:

نام کلاس:

نام طراح: حمید میرچی

به نام خداوند جان و خرد

علـــوی

مؤسسه علمی آموزشی علـوی

درس/پایه تحصیلی: حساب هفتم

زمان پیشنهادی: ۶۰ دقیقه

تاریخ برگزاری آزمون: ۱۴۰۳/۰۷/۰۹

ردیف	سؤالات حساب همگام ۱ هفتم متوسطه	بارم
۱	عبارت‌های ستون سمت راست را به عبارت مناسب در سمت چپ وصل کنید. (دو مورد اضافی است.) الف) کوچک‌ترین عدد صحیح منفی یک رقمی است. • ب) تنها عدد صحیحی است که قرینه ندارد. • پ) حاصل $((((-۱۴۰۳)\underbrace{-(-(\cdots}_{۱۴۰۳\text{ تا منفی}}))))$ می‌باشد. • ت) قرینه عدد ۵- نسبت به عدد ۲- است. • • ۱) صفر • ۲) ۱۴۰۳ • ۳) ۹- • ۴) ۱۴۰۳- • ۵) ۱- • ۶) ۱	۲ نمره
۲	درستی یا نادرستی عبارت‌های زیر را مشخص کنید. درست نادرست الف) قرینه قرینه هر عدد خود آن عدد می‌شود. □ □ ب) بزرگ‌ترین عدد منفی ۳ رقمی عدد ۹۹۹- است. □ □ پ) حاصل ۹-۴+۳- برابر با ۱۰ است. □ □ ت) اگر دو عدد منفی باشد حاصل جمع آن‌ها مثبت می‌شود. □ □	۲ نمره
۳	گزینه صحیح را انتخاب کنید. الف) بزرگ‌ترین عدد زوج ۲ رقمی منفی کدام گزینه است؟ ۱) ۹۰- ۲) ۱۸- ۳) ۱۰- ۴) ۹۸- ب) تعداد عددهای صحیح بین ۹- و ۹+ چندتاست؟ ۱) ۸ ۲) ۱۶ ۳) ۱۹ ۴) ۱۷ پ) مجموع عدد ۵- با قرینه‌ی قرینه‌ی خودش برابر است با: ۱) صفر ۲) ۱۰- ۳) ۱۰ ۴) ۵- ت) با توجه به شکل اندازه زاویه $A\hat{O}B$ با یک عدد علامت‌دار کدام است؟ 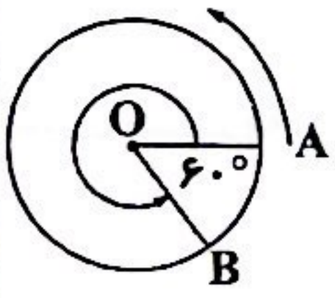 ۱) ۶۰+ ۲) ۳۰۰- ۳) ۳۰۰+ ۴) ۶۰-	۲ نمره

نام و نام‌خانوادگی:

نام کلاس:

نام طراح: حمید میرچی

به نام خداوند جان و خرد

علـــوی

مؤسسه علمی آموزشی علـوی

درس/پایه تحصیلی: حساب هفتم

زمان پیشنهادی: ۶۰ دقیقه

تاریخ برگزاری آزمون: ۱۴۰۳/۰۷/۰۹

۴	جاهای خالی را با عدد یا کلمات مناسب کامل کنید. الف) عدد ..... نه مثبت است و نه منفی. ب) روی محور اعداد صحیح، هرچه به سمت ..... حرکت کنیم، عددها کوچک‌تر می‌شوند. پ) هرگاه قرینه‌ی عددی از خود عدد بزرگ‌تر باشد، آن عدد ..... است. ت) اگر a عددی منفی اشد، حاصل ..... مثبت است.	۲ نمره
۵	در مثلث داده شده، عدد روی هر ضلع، از مجموع عددهای دو رأس به دست می‌آید. جاهای خالی را پر کنید. 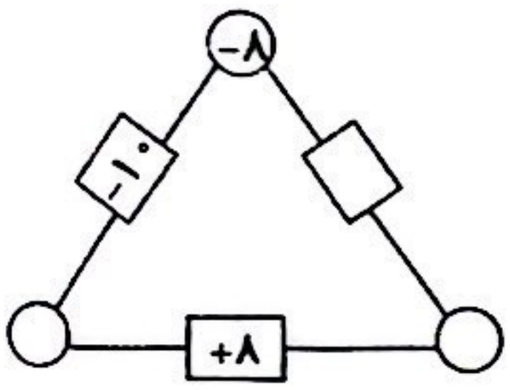 	۱/۵ نمره
۶	اعداد زیر را از کوچک به بزرگ و از چپ به راست مرتب کنید. ۳,-۷,-۱۱,۰,۵,-۹,-۲۲,۱۰ ⇒ ...<...<...<...<...<...<...<...	۲ نمره
۷	دمای شهرهای اهواز، سمنان و همدان به ترتیب ۱۸+، ۸ درجه بالای صفر و ۴ درجه زیر صفر است. الف) دمای هوای همدان چند درجه سردتر از اهواز است؟ ب) سمنان چند درجه از اهواز سردتر است؟	۱ نمره

Scanned with CamScanner

نام و نام‌خانوادگی:

به نام خداوند جان و خرد

درس/پایه تحصیلی: حساب هفتم

نام کلاس:

علـــوی

زمان پیشنهادی: ۶۰ دقیقه

نام طراح: حمید میرچی

مؤسسه علمی آموزشی علوی

تاریخ برگزاری آزمون: ۱۴۰۳/۰۷/۰۹

۸	اگر هر دایره سفید (○) نشان دهنده ۱+ و هر دایره سیاه (●) نشان دهنده ۱- باشد، حاصل تفریق (۶-) - ۵- را با این روش پیدا کنید. (ابتدا تفریق را به جمع تبدیل کنید.)	۱/۵ نمره
۹	عددهای زیر را مقایسه کنید. < = > الف) $-(-۸)$ □ $+۸$ ب) ۰ □ -۵ پ) -۱۰ □ ۶ ت) -۴ □ -۸	۲ نمره
۱۰	برای هر کدام از محورهای زیر یک جمع بنویسید. الف) ... + ... = ... 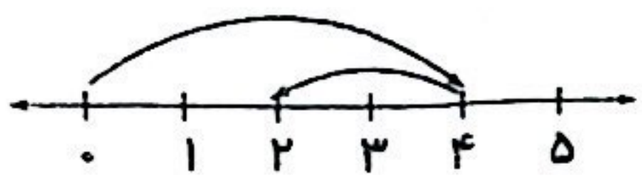 ب) ... + ... = ... 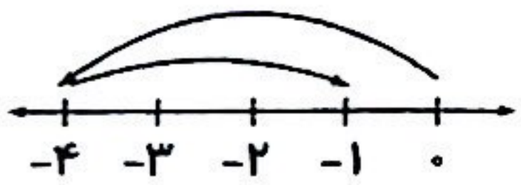	۱/۵ نمره
۱۱	جاهای خالی را با اعداد مناسب کامل کنید. الف) $-۸ +$ □ $= -۱۵$ ب) □ $-(+۷) = -۳$ پ) $-۲ +$ □ $= -۲$	۱/۵ نمره
۱۲	اگر □ عددی صحیح باشد و داشته باشیم $۴ > ۲ +$ □ > -۳، در این صورت به جای □ چند عدد صحیح می‌توان قرار داد؟ همه آن‌ها را بنویسید.	۱ نمره

Scanned with CamScanner

نام و نام‌خانوادگی:

نام کلاس:

نام طراح: حمید میرچی

به نام خداوند جان و خرد

علـــوی

مؤسسه علمی آموزشی علـوی

درس/پایه تحصیلی: حساب هفتم

زمان پیشنهادی: ۶۰ دقیقه

تاریخ برگزاری آزمون: ۱۴۰۳/۰۷/۰۹

۱۳	سوال امتیازی: اگر مجموع و تفاضل دو عدد صحیح به ترتیب ۱۷ و ۹ باشد، آن دو عدد را به دست آورید.	۲ نمره

Scanned with CamScanner

به نام خداوند جان و خرد

نام درس: حساب

نام طراح: حمید میرچی

پایه تحصیلی: هفتم متوسطه

علـــوی

مؤسسه علمی آموزشی علـوی

تاریخ برگزاری آزمون: ۱۴۰۳/۰۷/۰۹

ردیف	پاسخ‌نامه حساب همگام ۱ هفتم متوسطه
۱	الف) ۳ (۰/۵ نمره) ب) ۱ (۰/۵ نمره) پ) ۲ (۰/۵ نمره) ت) ۶ (۰/۵ نمره) (فصل دوم ـ عددهای صحیح ـ معرفی عددهای علامت‌دار ـ صفحه ۱۴ کتاب درسی) (متوسط)
۲	الف) درست (۰/۵ نمره) ب) نادرست ـ (۰/۵ نمره) بزرگ‌ترین عدد منفی ۳ رقمی ۱۰۰- است. پ) نادرست ـ (۰/۵ نمره) $-3+4-9=-8$ ت) نادرست ـ (۰/۵ نمره) حاصل منفی می‌شود. مثال: $-3+(-6)=-9$ (فصل دوم ـ عددهای صحیح ـ جمع و تفریق اعداد علامت‌دار ـ صفحه ۱۴ و ۱۷ کتاب درسی) (آسان)
۳	الف) گزینه «۳» ـ (۰/۵ نمره) ب) گزینه «۴» ـ (۰/۵ نمره) $\{-8,-7,...,7,8\}$ پ) گزینه «۲» ـ (۰/۵ نمره) $-5+(-5)=-10$ ت) گزینه «۳» ـ (۰/۵ نمره) در دایره خلاف عقربه‌های ساعت اندازه زاویه از نظر علامت مثبت است بنابراین: $A\hat{O}B=360-60=+300$ (فصل دوم ـ عددهای صحیح ـ جمع و تفریق عددهای صحیح (۱) ـ صفحه ۱۴ و ۱۹ کتاب درسی) (آسان)
۴	الف) صفر (۰/۵ نمره) ب) چپ (۰/۵ نمره) پ) منفی (۰/۵ نمره) ت) a- (۰/۵ نمره) (فصل دوم ـ عددهای صحیح ـ معرفی عددهای علامت‌دار ـ صفحه ۱۴ کتاب درسی) (متوسط)
۵	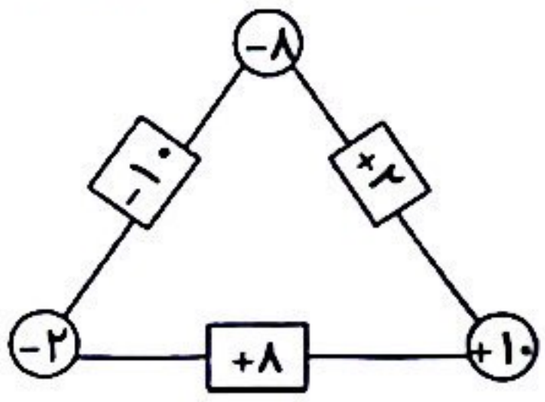 $-2+(-8)=-10$ (۰/۵ نمره) $-2+(+10)=+8$ (۰/۵ نمره) $+10+(-8)=+2$ (۰/۵ نمره) (فصل دوم ـ عددهای صحیح ـ جمع و تفریق عددهای صحیح (۱) ـ صفحه ۱۹ کتاب درسی) (آسان)
۶	$-22,-11,-9,-7,0,3,5,10$ (هر مورد ۰/۲۵ نمره) (فصل دوم ـ عددهای صحیح ـ جمع و تفریق عددهای صحیح (۱) ـ صفحه ۱۸ کتاب درسی) (آسان)
۷	الف) ۲۲ درجه سردتر $18-(-4)=22$ (۰/۵ نمره) ب) ۱۰ درجه سردتر $18-8=10$ (۰/۵ نمره) (فصل دوم ـ عددهای صحیح ـ جمع و تفریق عددهای صحیح ـ صفحه ۱۸ کتاب درسی) (متوسط)
۸	$-5-(-6)=\underbrace{-5+(+6)}_{(0/5\ \text{نمره})}=\underbrace{+1}_{(0/5\ \text{نمره})}$ 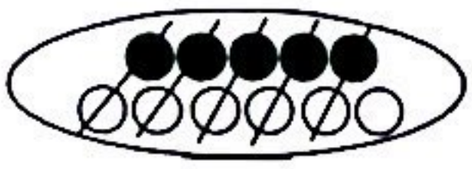 (۰/۵ نمره) (فصل دوم ـ عددهای صحیح ـ جمع و تفریق عددهای صحیح (۱) ـ صفحه ۱۷ کتاب درسی) (آسان)
۹	الف) $-(-8)\boxed{=}+8$ (۰/۵ نمره) ب) $-5\boxed{<}0$ (۰/۵ نمره) پ) $-10\boxed{<}6$ (۰/۵ نمره) ت) $-4\boxed{>}-8$ (۰/۵ نمره) (فصل دوم ـ عددهای صحیح ـ معرفی اعداد علامت‌دار ـ صفحه ۱۶ کتاب درسی) (آسان)
۱۰	الف) $+4+(-2)=+2$ ب) $-4+(+3)=-1$ (۱/۵ نمره) (هر جای خالی ۰/۲۵ نمره) (فصل دوم ـ عددهای صحیح ـ معرفی اعداد علامت‌دار ـ صفحه ۱۵ کتاب درسی) (متوسط)

Scanned with CamScanner

۱۱	الف) ۷- (۰/۵ نمره) ب) ۴+ (۰/۵ نمره) پ) ۰ (۰/۵ نمره) (فصل دوم ـ عددهای صحیح ـ جمع و تفریق عددهای صحیح ـ صفحه ۱۶ کتاب درسی) (متوسط)
۱۲	شش عدد صحیح ۱, ۰, ۱-, ۲-, ۳-, ۴- را می‌توان در ☐ قرار داد. (۱ نمره) (فصل دوم ـ عددهای صحیح ـ جمع و تفریق عددهای صحیح (۱) ـ صفحه ۱۹ کتاب درسی) (متوسط)
۱۳	پاسخ امتیازی: $\text{عدد بزرگ‌تر} = \frac{\text{مجموع} + \text{تفاضل}}{۲} = \frac{۱۷+۹}{۲} = \frac{۲۶}{۲} = ۱۳$ $\text{عدد کوچک‌تر} = \frac{\text{مجموع} - \text{تفاضل}}{۲} = \frac{۱۷-۹}{۲} = \frac{۸}{۲} = ۴$ (۲ نمره) (فصل دوم ـ جمع و تفریق عددهای صحیح ـ صفحه ۳۹ کتاب کار) (دشوار)

Scanned with CamScanner

۵ جمع و تفریق‌های زیر را انجام دهید.

الف) $-۲+۷-۱۵=$

ب) $-۱۶+۱۷-۱۸=$

پ) $-(-۳)+(+۱۵)-(-۱۹)=$

ت) $-(-۹)-(-۸)-(-۷)=$

ث) $-(-۴۰)+(-۲۰)-(-۶۰)=$

ج) $-۱۰۰-۲۰۰+۳۰۰=$

۶ در جاهای خالی عدد مناسب بنویسید.

الف) $(-۲۱)+\square=۱۴$

ب) $\square+(-۱۲)=-۱۹$

پ) $(-۱۷)+۱۲+\square=۹$

ت) $۴+\square+(-۷)=-۷$

ث) $-(-۹+۴)+\square=-۳+۲$

ج) $-(-۸+\square)+(-۲)=۰$

۷

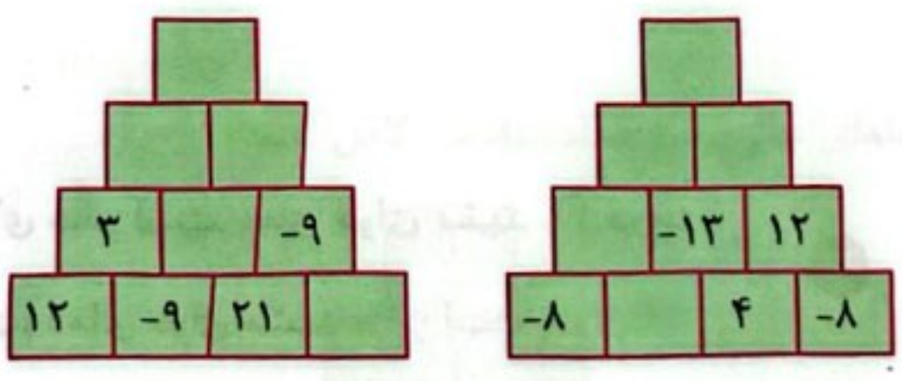

با توجه به اعداد داده شده، جاهای خالی را با اعداد مناسب کامل کنید. (بین خانه‌های هر جدول رابطه را پیدا کنید.)

۸ دمای ساری ۱۷° و ۶° گرم‌تر از تهران است. میانگین این دو شهر را حساب کنید.

Scanned with CamScanner