کتاب کار ریاضی علوی

صفحات 27 تا 29

تهیه وتنظیم:هانیه میرجهان

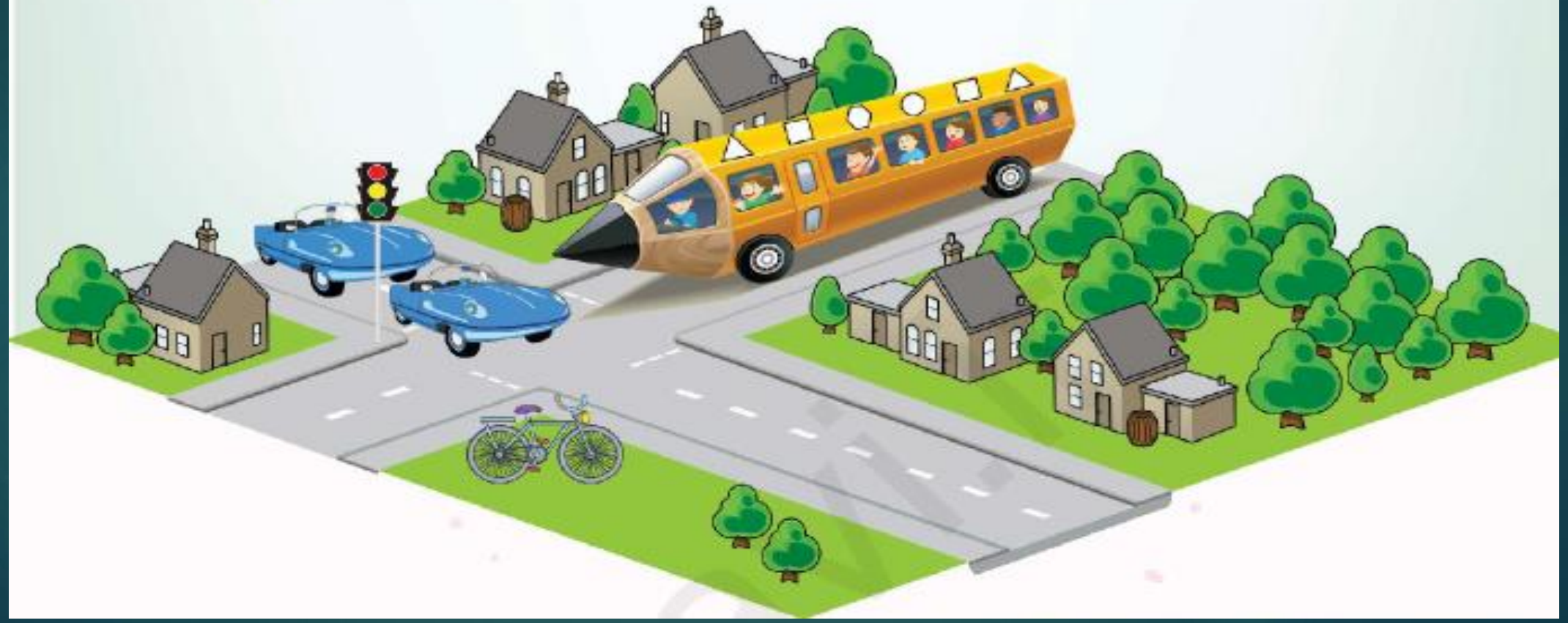

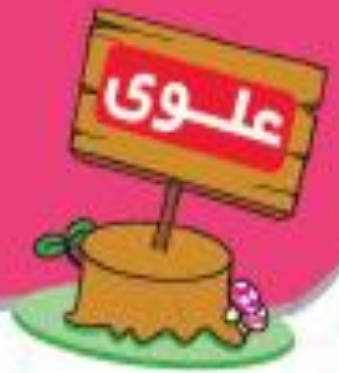

۵.

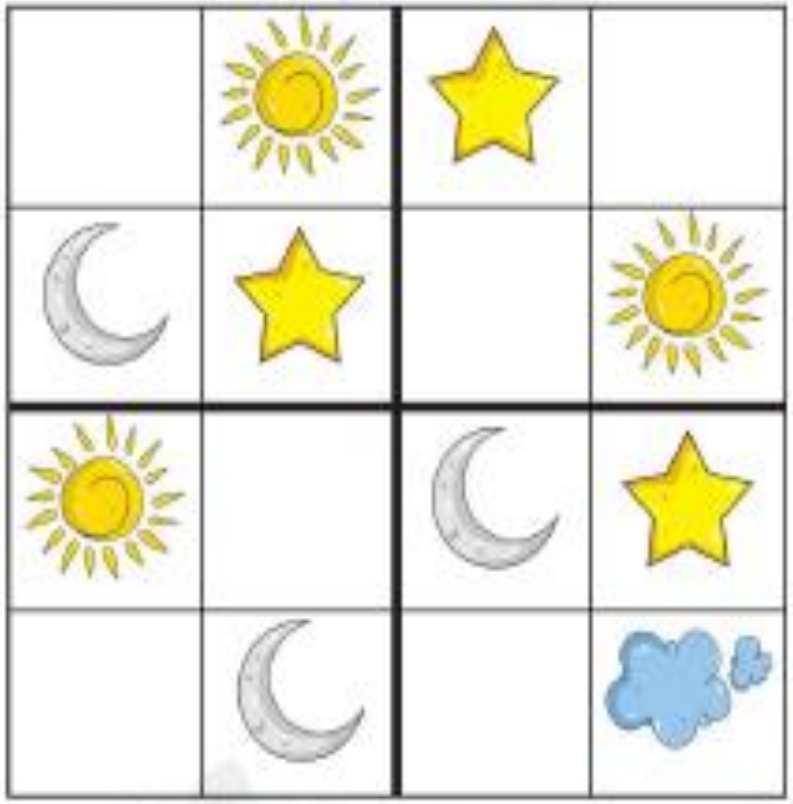

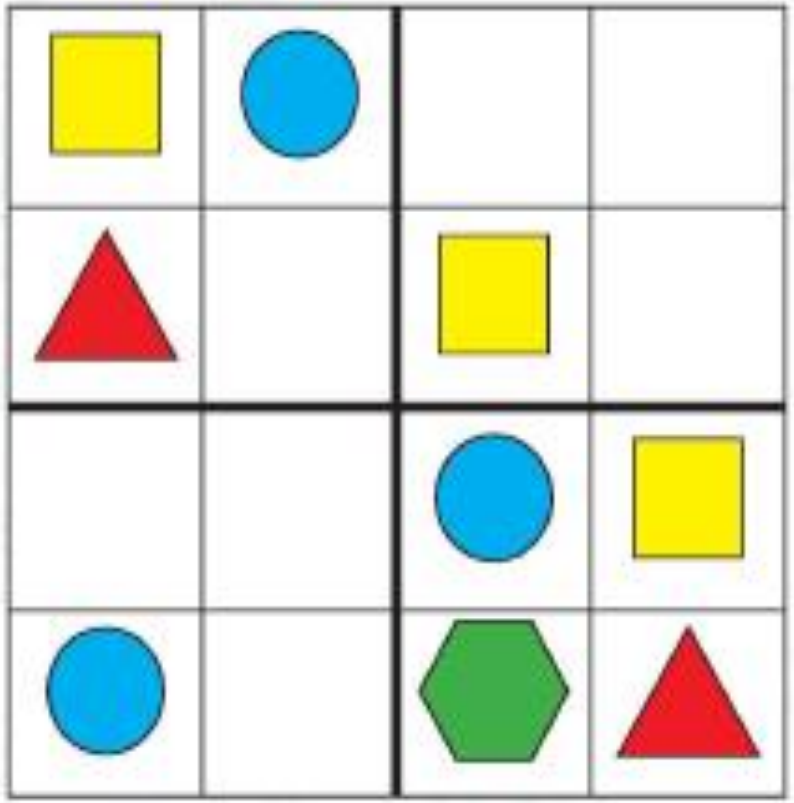

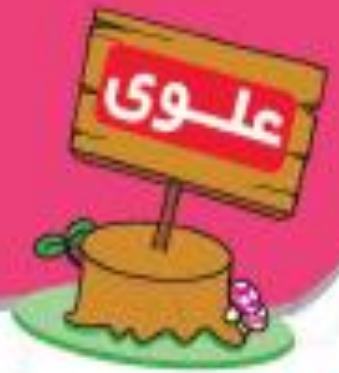

جدول‌های شگفت‌انگیز را کامل کن.

۵.

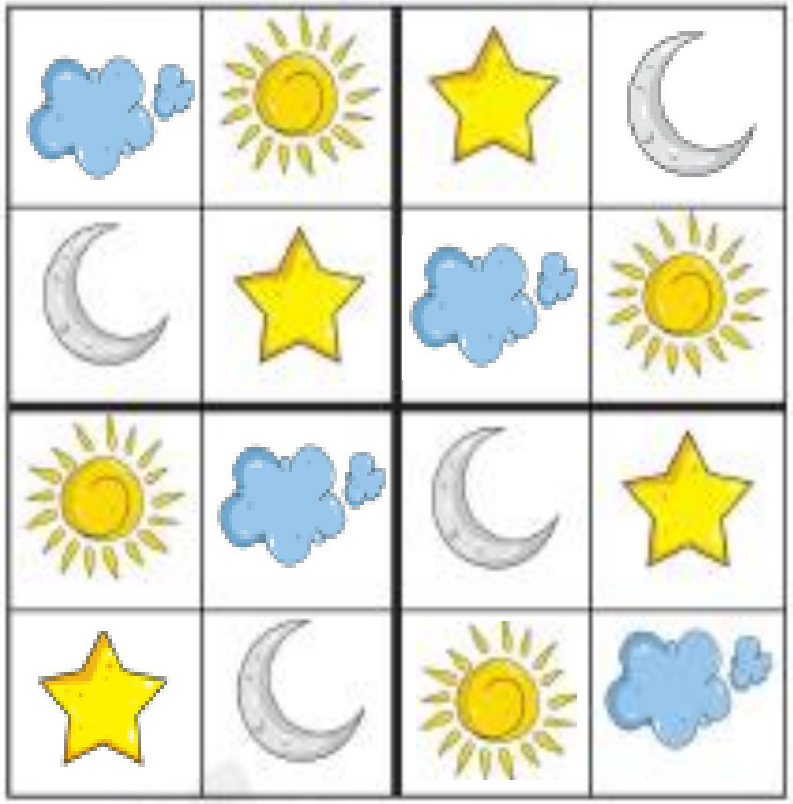

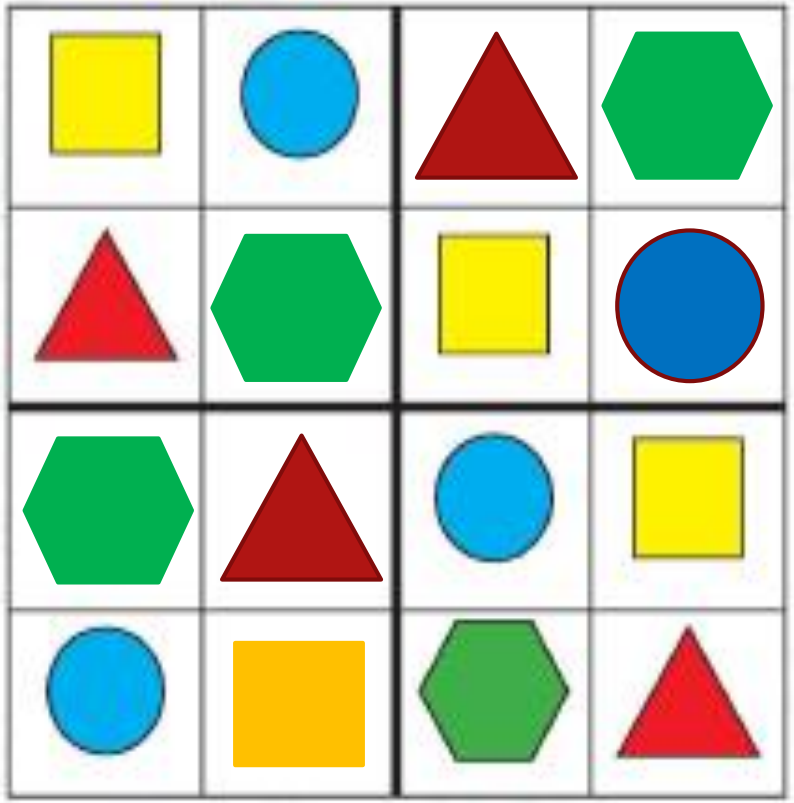

جدول‌های شگفت‌انگیز را کامل کن.

۶.

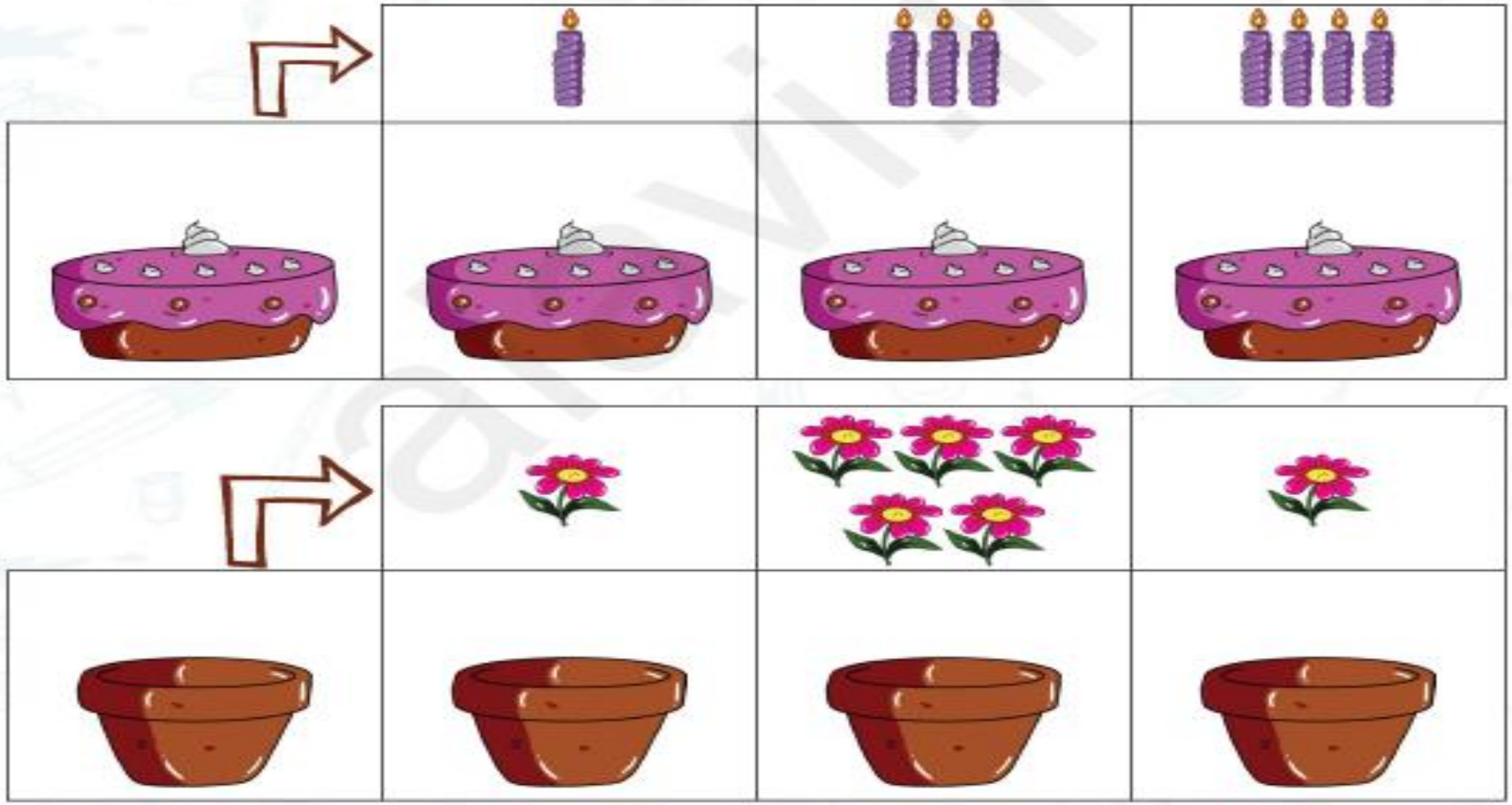

جدول‌های زیر را با کشیدن شمع‌ها روی کیک و گل‌ها داخل گلدان، کامل کن.

- ☐ دانش‌آموز بتواند جدول شگفت‌انگیز را حل نماید.
- ☐ دانش‌آموز بتواند تناظر یک به یک را برقرار کند.

۶.

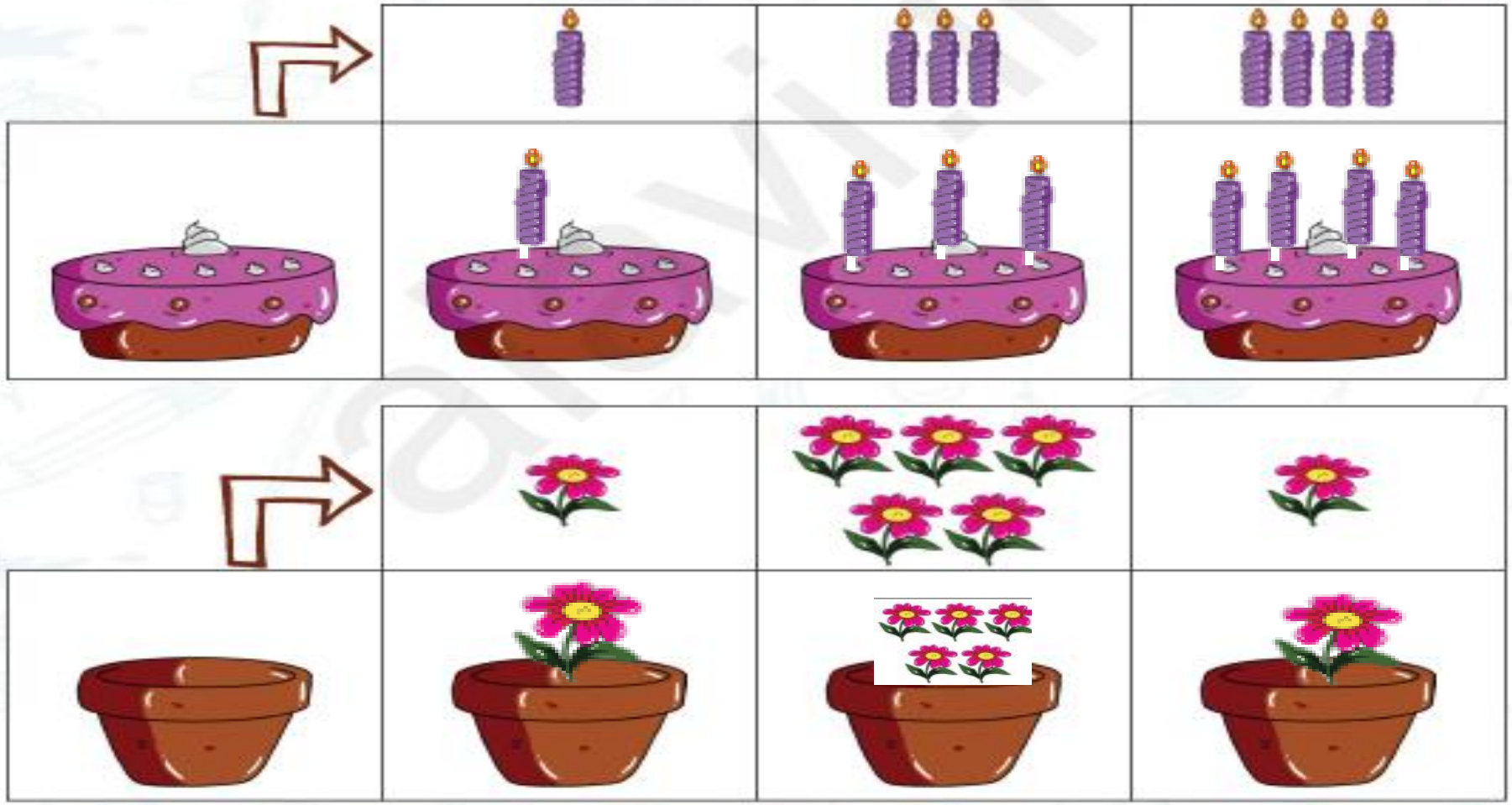

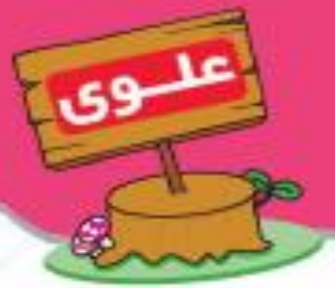

جدول‌های زیر را با کشیدن شمع‌ها روی کیک و گل‌ها داخل گلدان، کامل کن.

- ☐ دانش‌آموز بتواند جدول شگفت‌انگیز را حل نماید.
- ☐ دانش‌آموز بتواند تناظر یک به یک را برقرار کند.

۷.

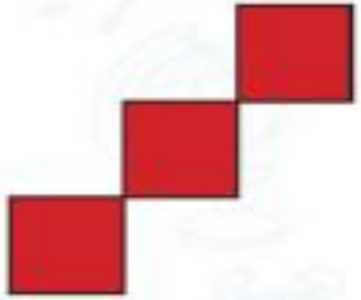

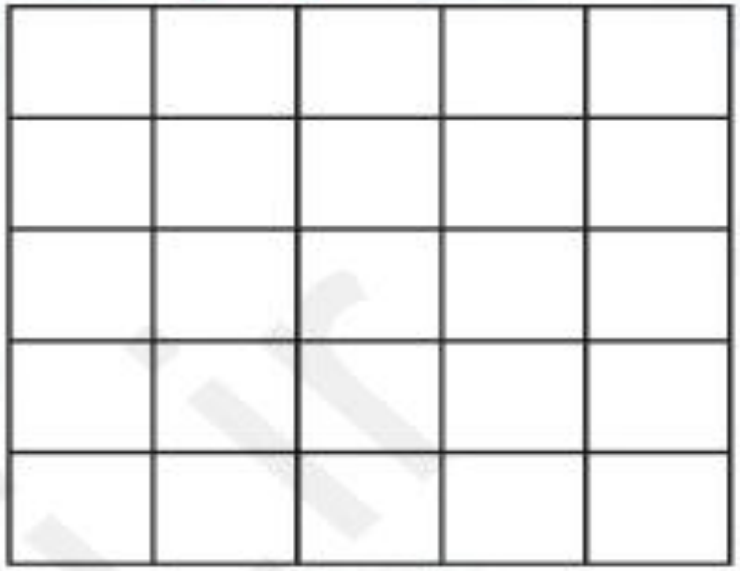

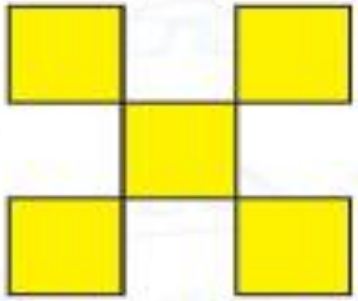

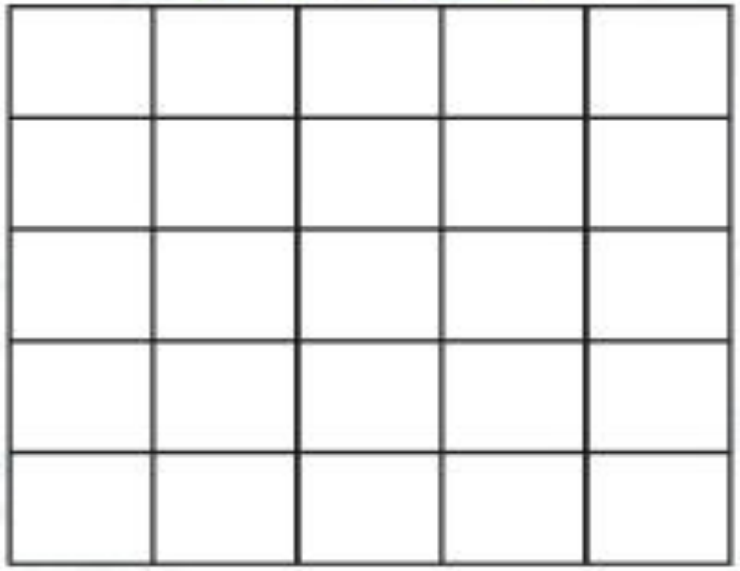

هر شکل را در خانه‌ی شطرنجی پایین آن کپی کن.

علوی

۷.

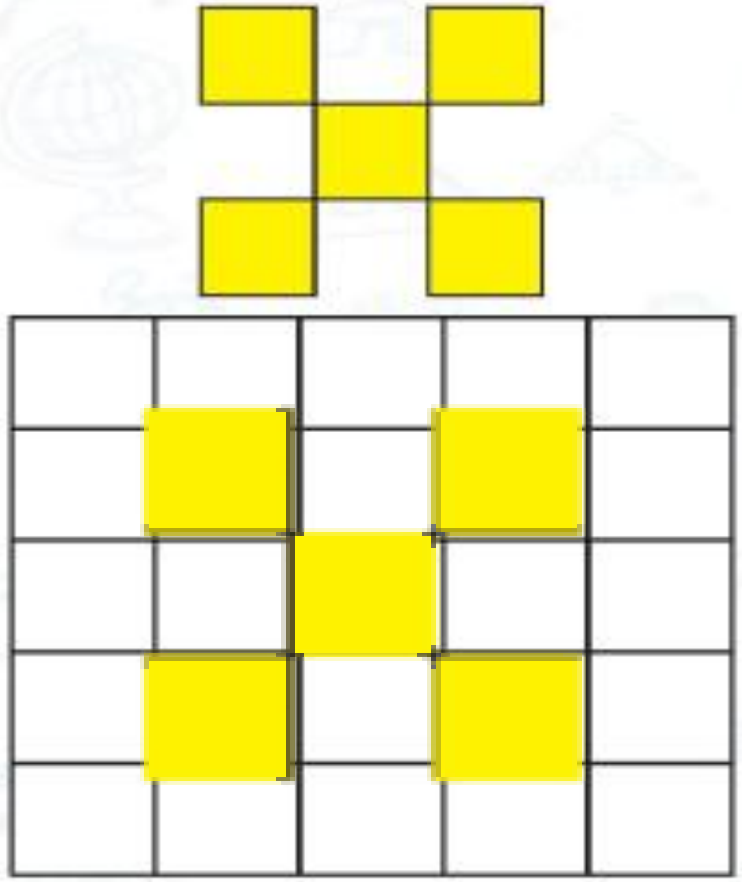

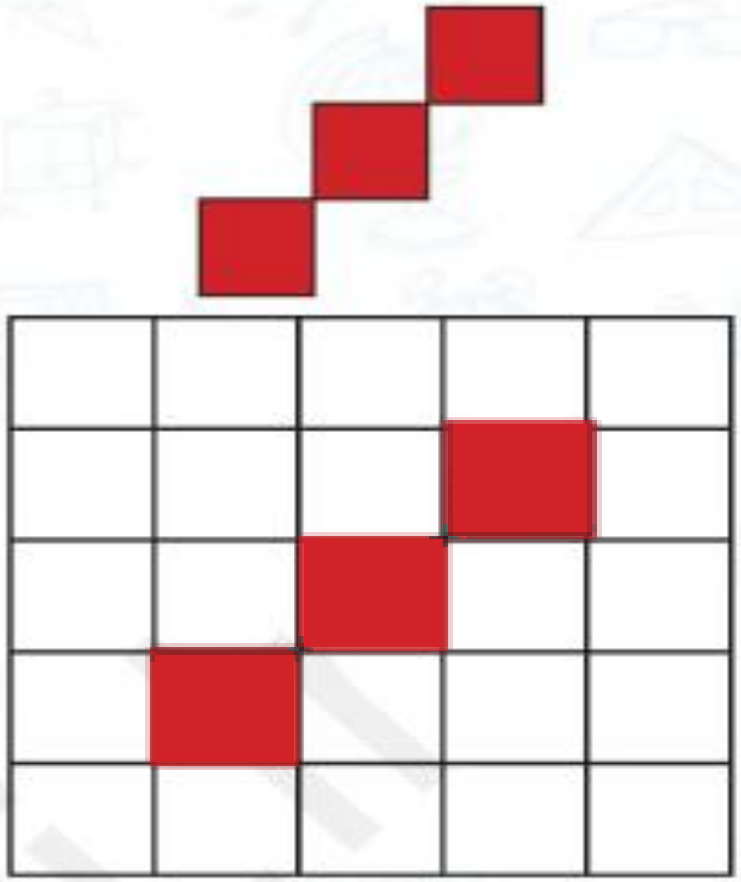

هر شکل را در خانه‌ی شطرنجی پایین آن کپی کن.

۸.

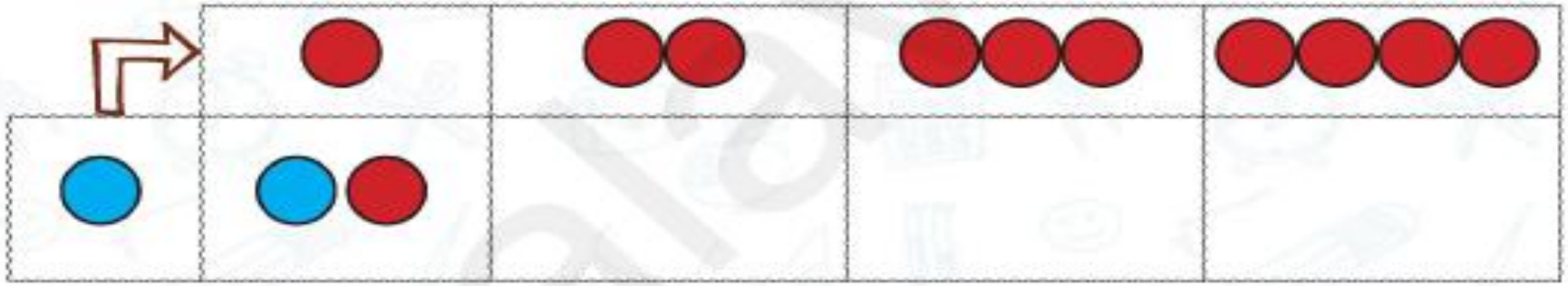

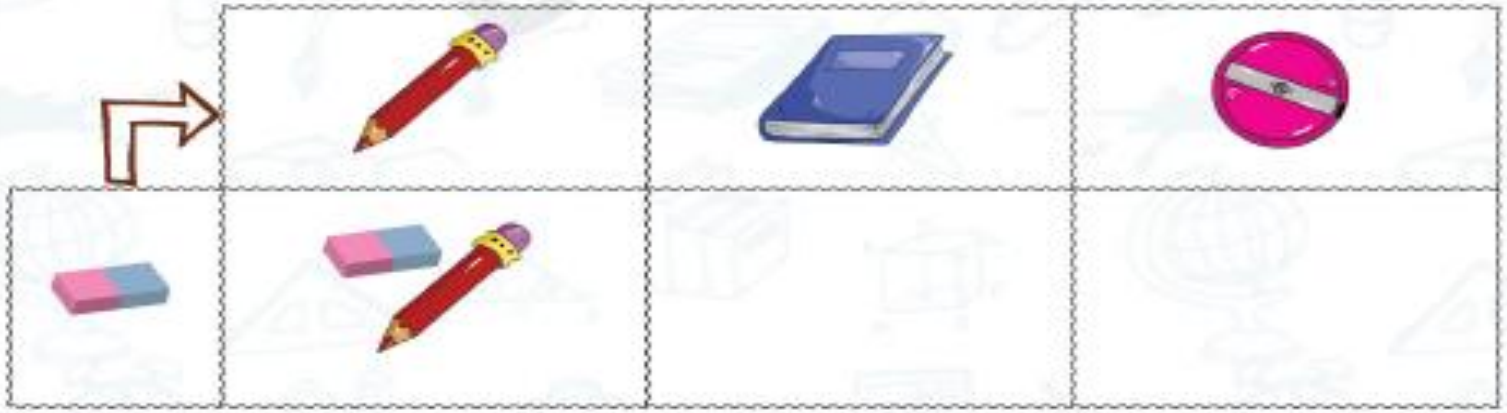

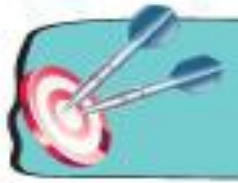

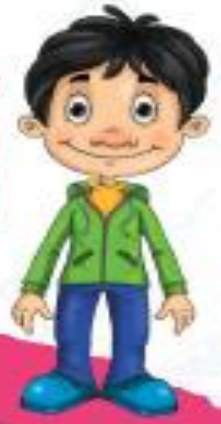

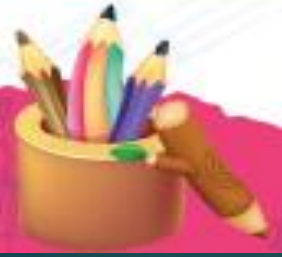

مانند نمونه جدول‌ها را کامل کن.

- ☐ دانش‌آموز بتواند با دقّت بالای خود اشکال را در خانه شطرنجی کپی کند.
- ☐ دانش‌آموز بتواند سطرها و ستون‌ها را با هم تلفیق نماید.

۸.

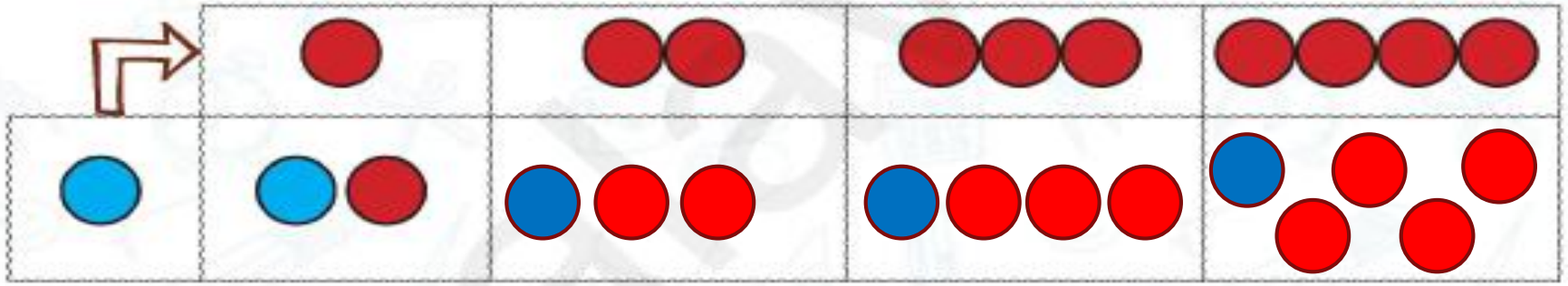

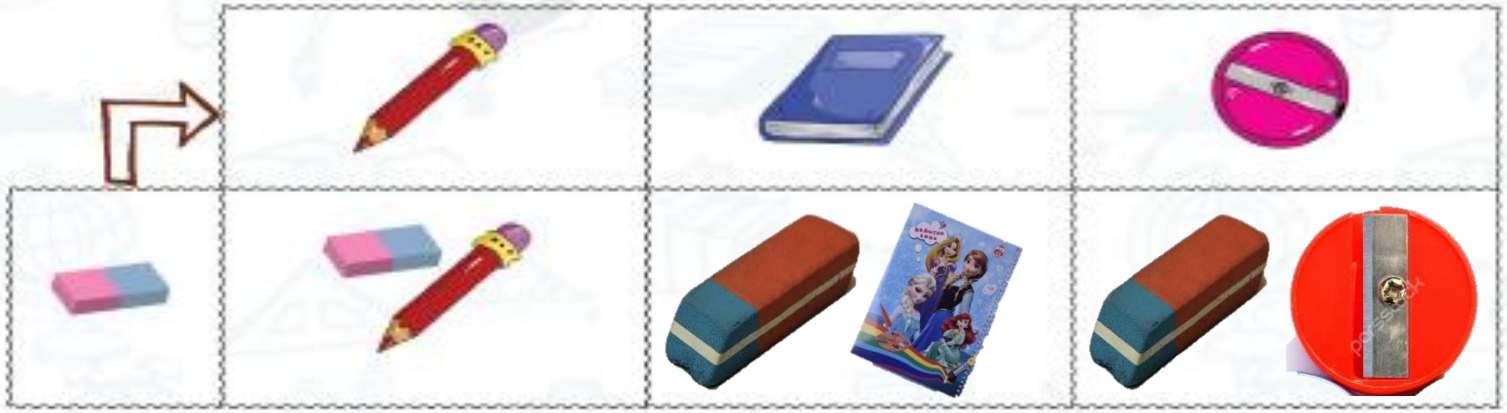

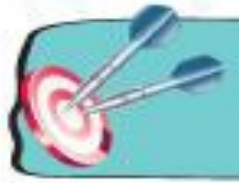

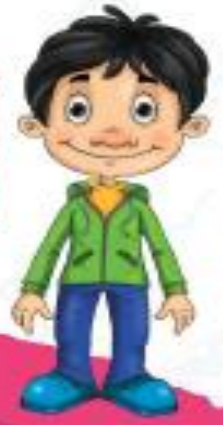

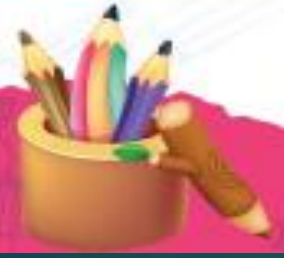

مانند نمونه جدول‌ها را کامل کن.

- ❑ دانش‌آموز بتواند با دقّت بالای خود اشکال را در خانه شطرنجی کپی کند.
- ❑ دانش‌آموز بتواند سطرها و ستون‌ها را با هم تلفیق نماید.

ارزشیابی

۱.

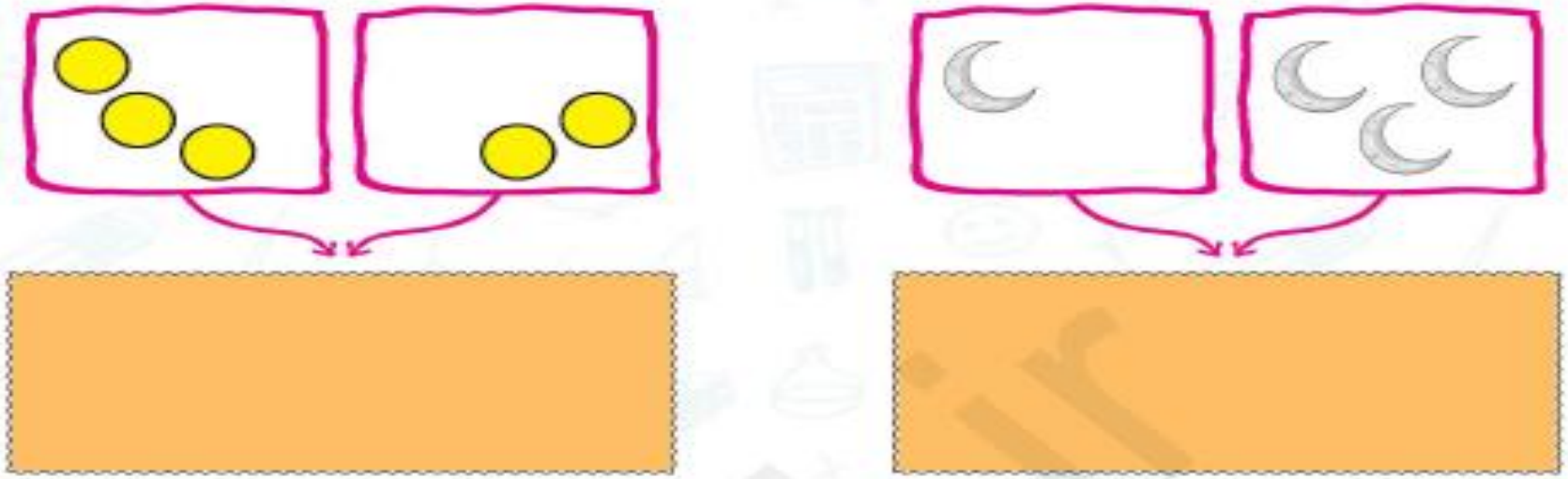

شکل‌های دو دسته را با هم بشمار و به تعداد کل آن‌ها در کادر پایین سیب بکش.

۲.

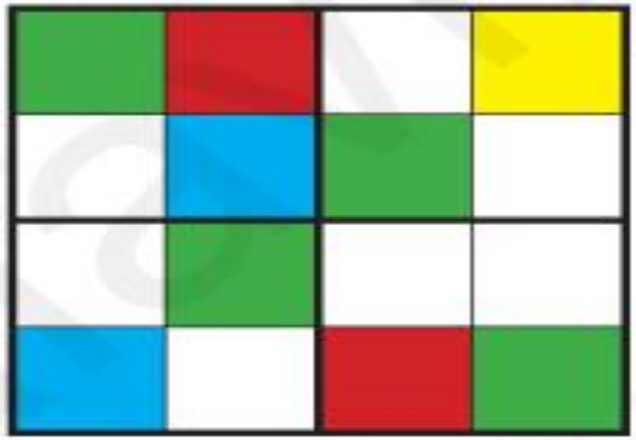

مربع شگفت‌انگیز را با رنگ مناسب کامل کن.

ارزشیابی

۱.

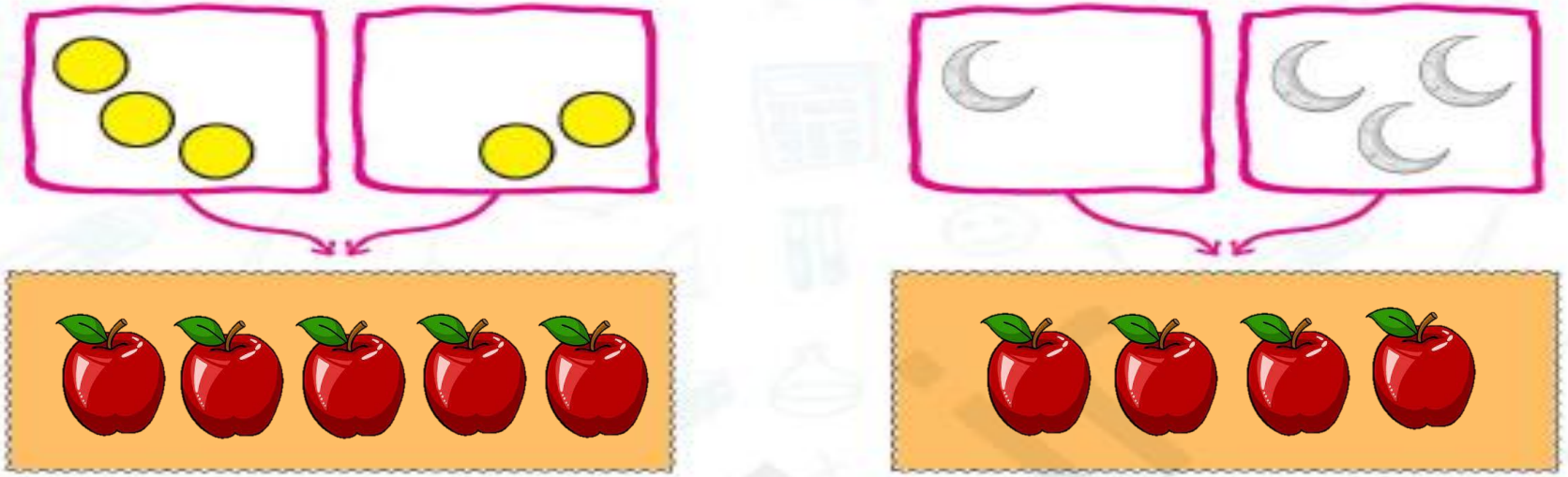

شکل‌های دو دسته را با هم بشمار و به تعداد کل آن‌ها در کادر پایین سیب بکش.

۲.

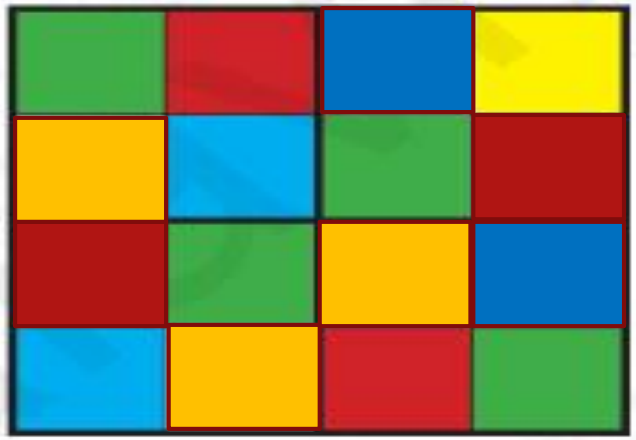

مربع شگفت‌انگیز را با رنگ مناسب کامل کن.

۳.

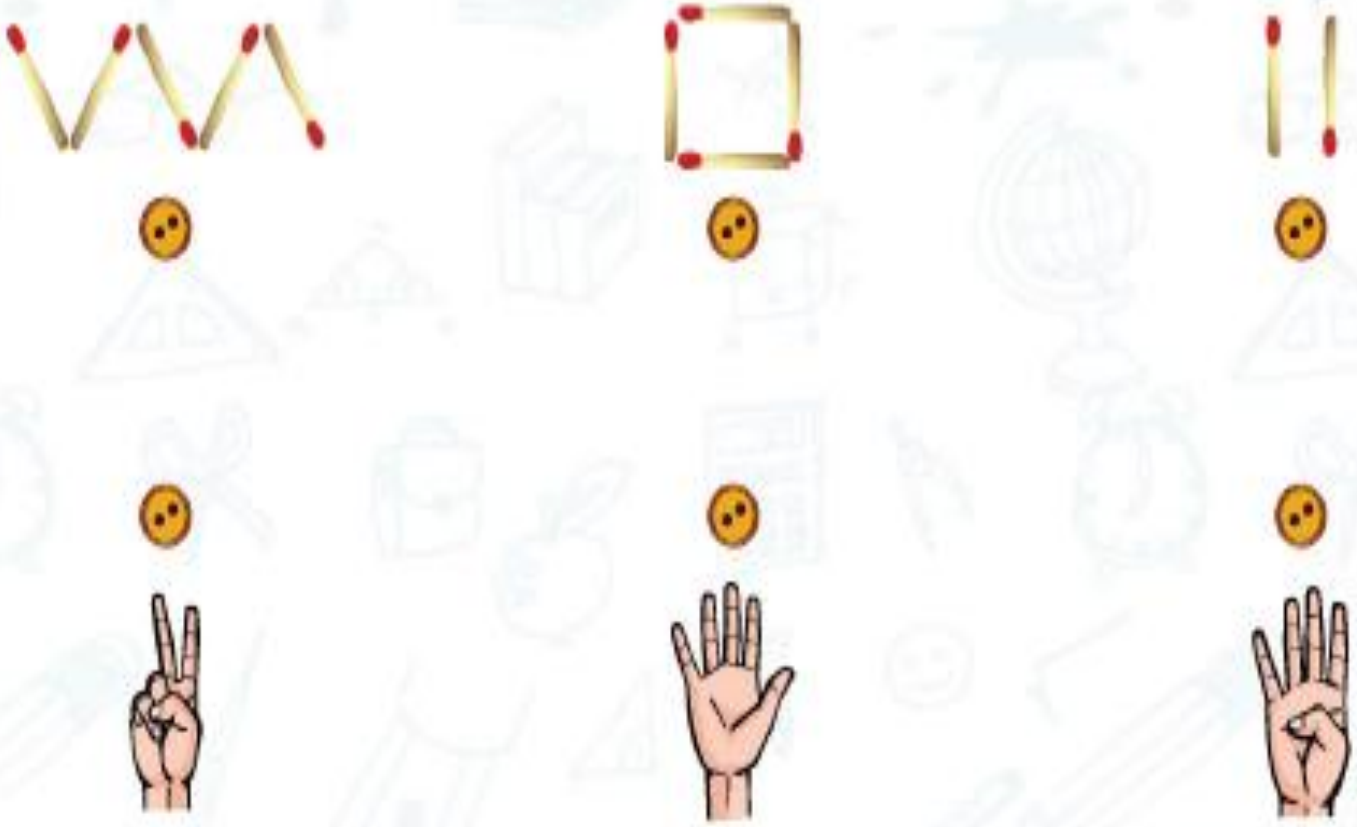

هر شکل با چند چوب کبریت درست شده است؟ به انگشتان دست وصل کن.

۳.

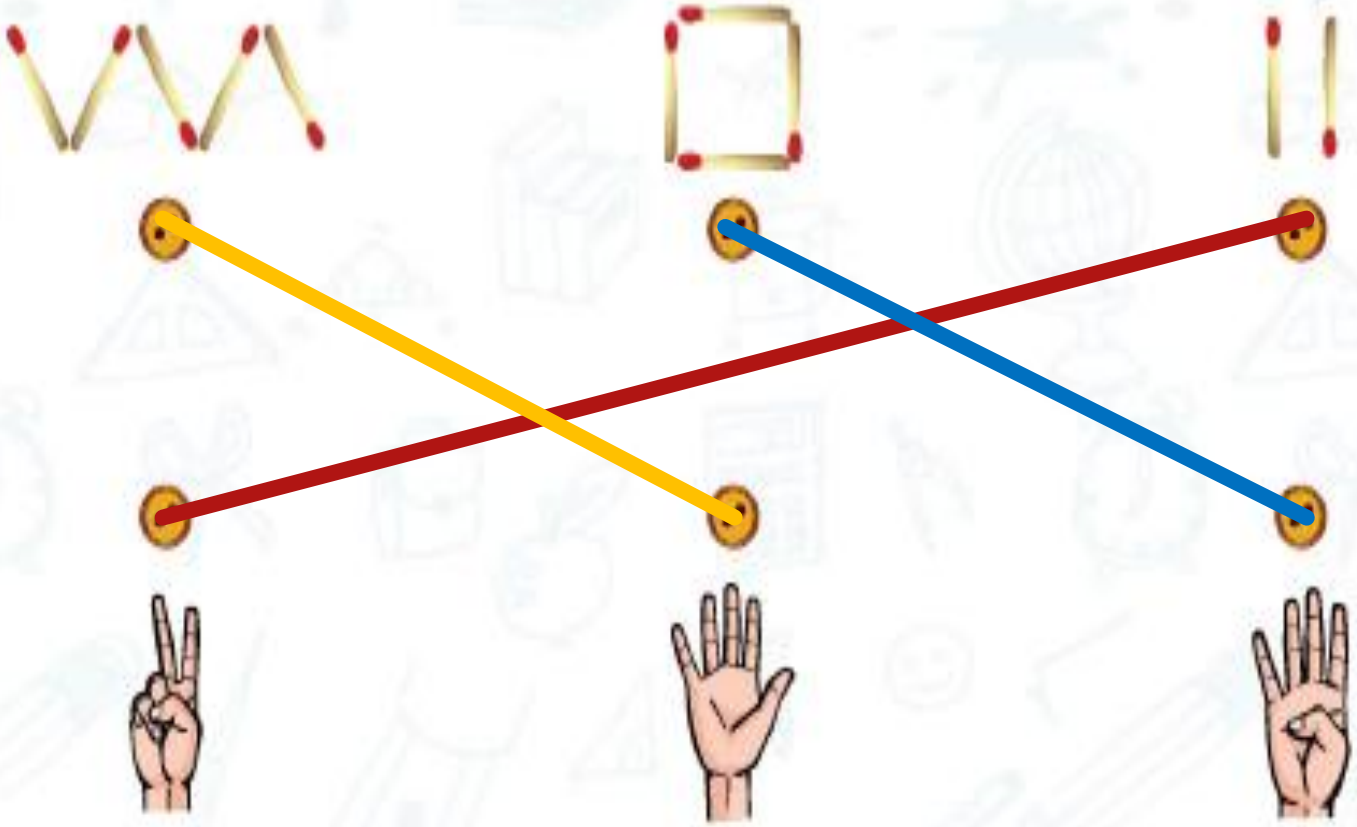

هر شکل با چند چوب کبریت درست شده است؟ به انگشتان دست وصل کن.

علوی
مدارس هزاره سوم

گوش کن، ببین، دقت کن
آنگاه تمرین و حل کن

موفق باشی دخترم