علوی
مدارس هزاره سوم

به نام خداوند هستی بخش

درس ریاضی

تم4

تهیه و تنظیم:هانیه میرجهان

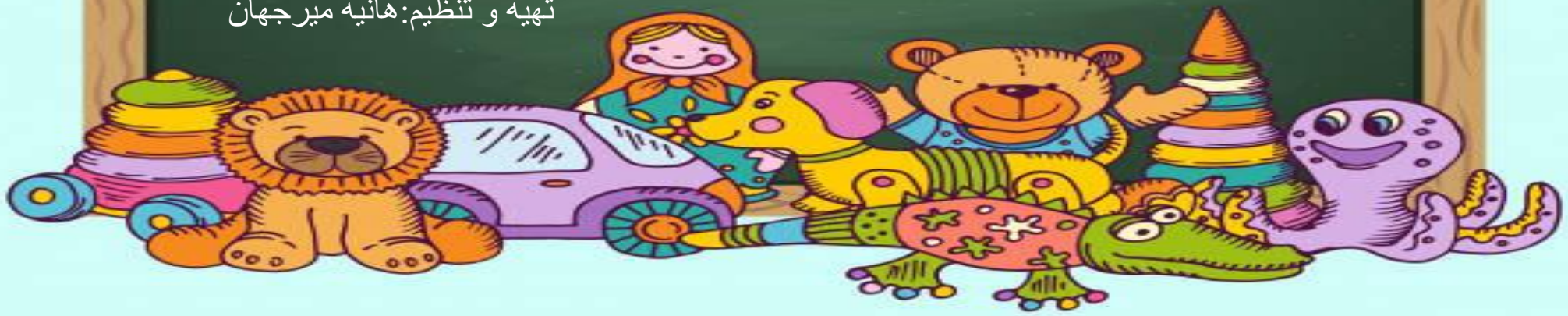

علوی
مدارس هزاره سوم

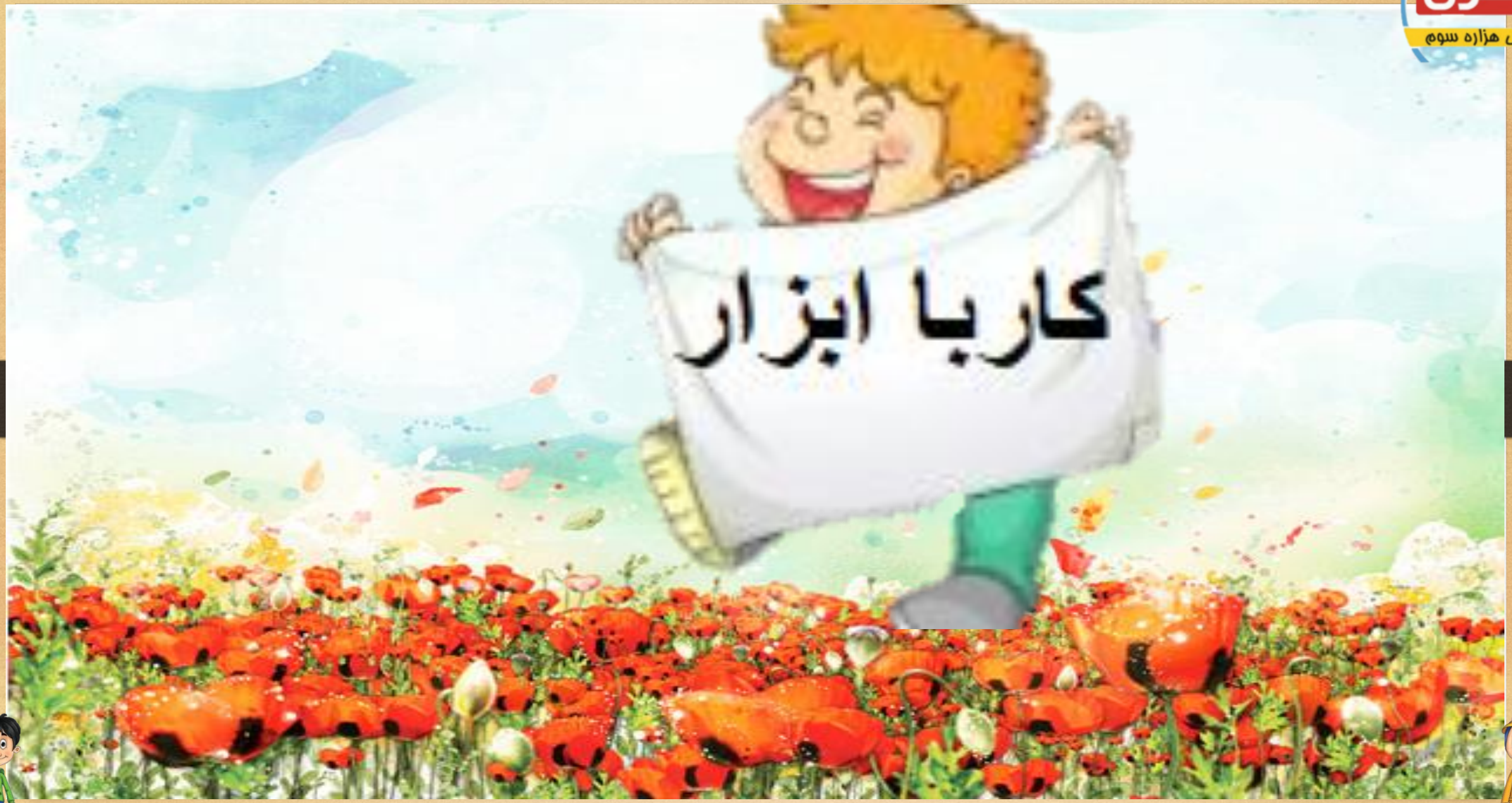

علوی
مدارس هزاره سوم

مانند نمونه با شابلون شکل بکش.

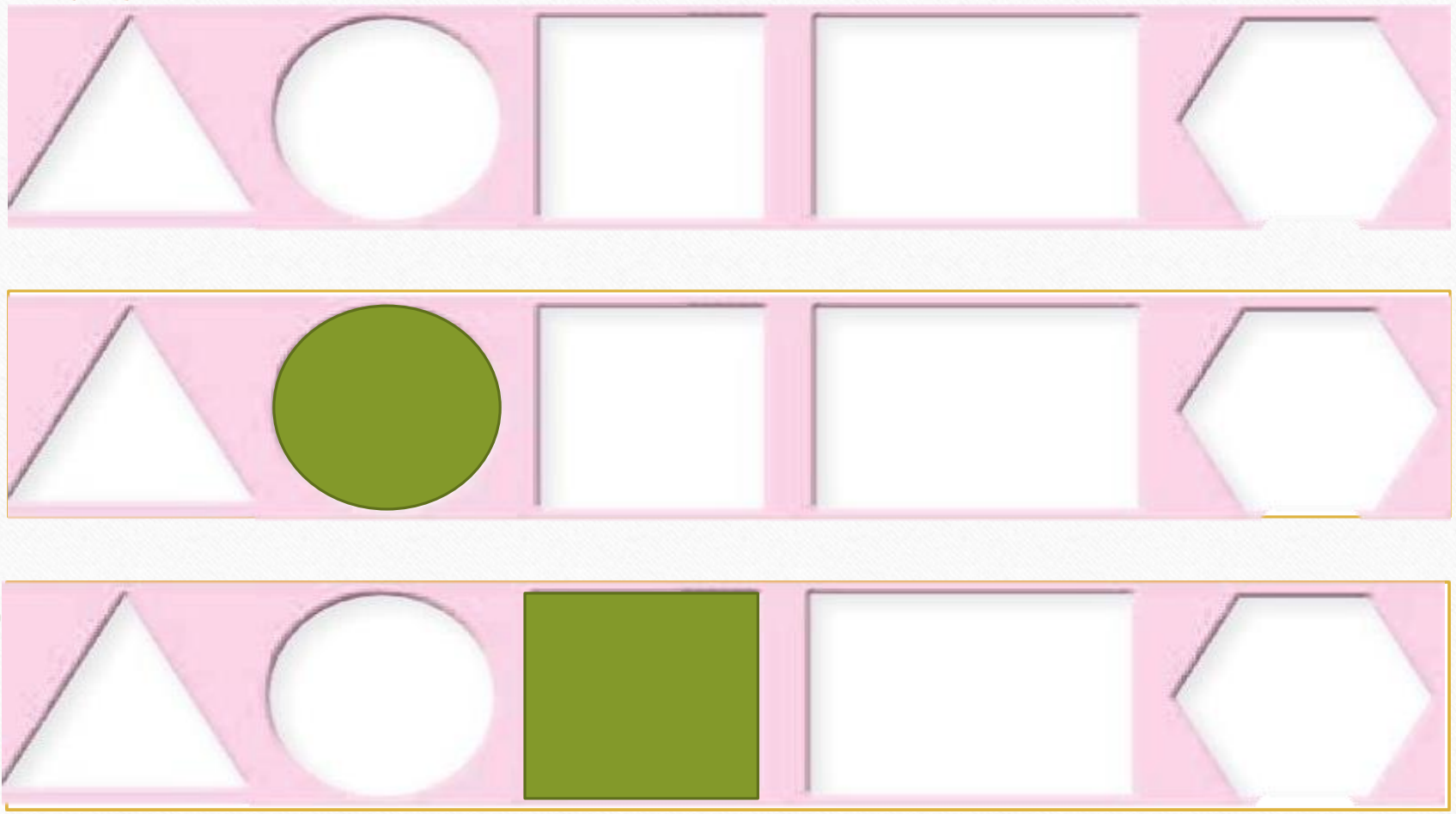

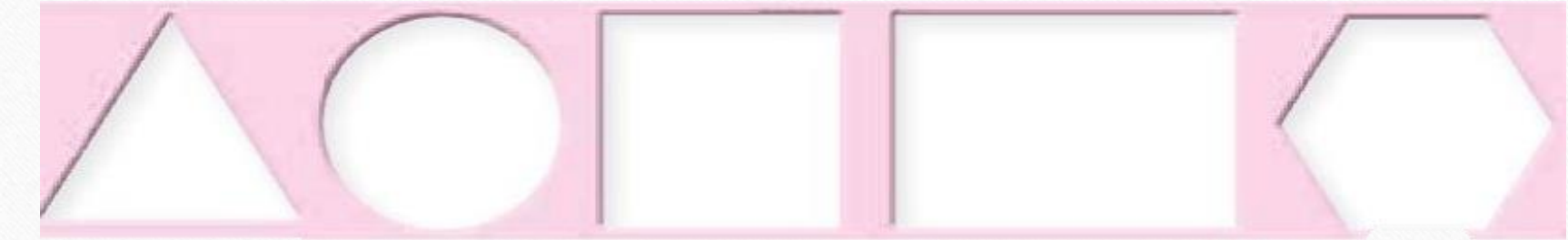

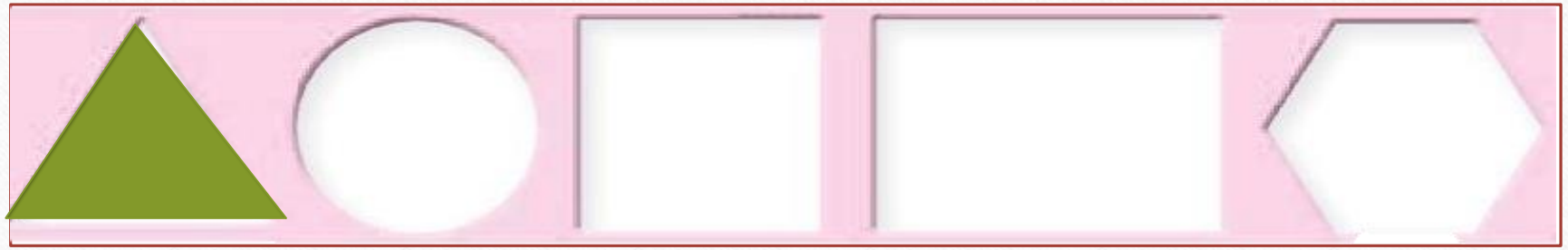

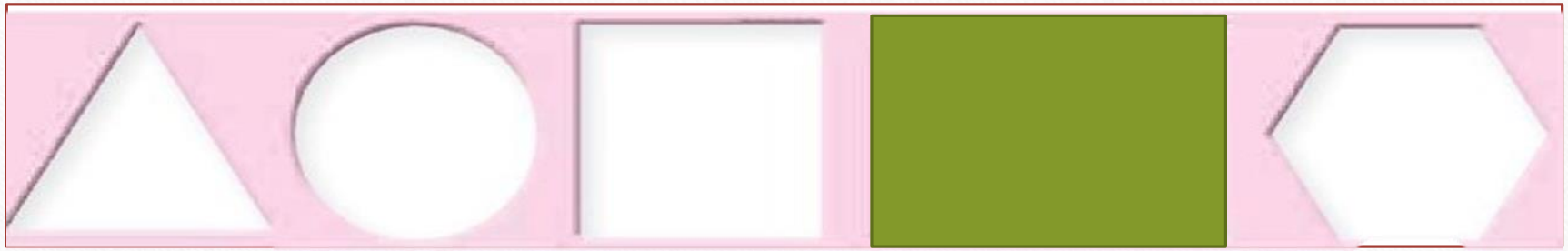

علوی
مدارس هزاره سوم

علوی
مدارس هزاره سوم

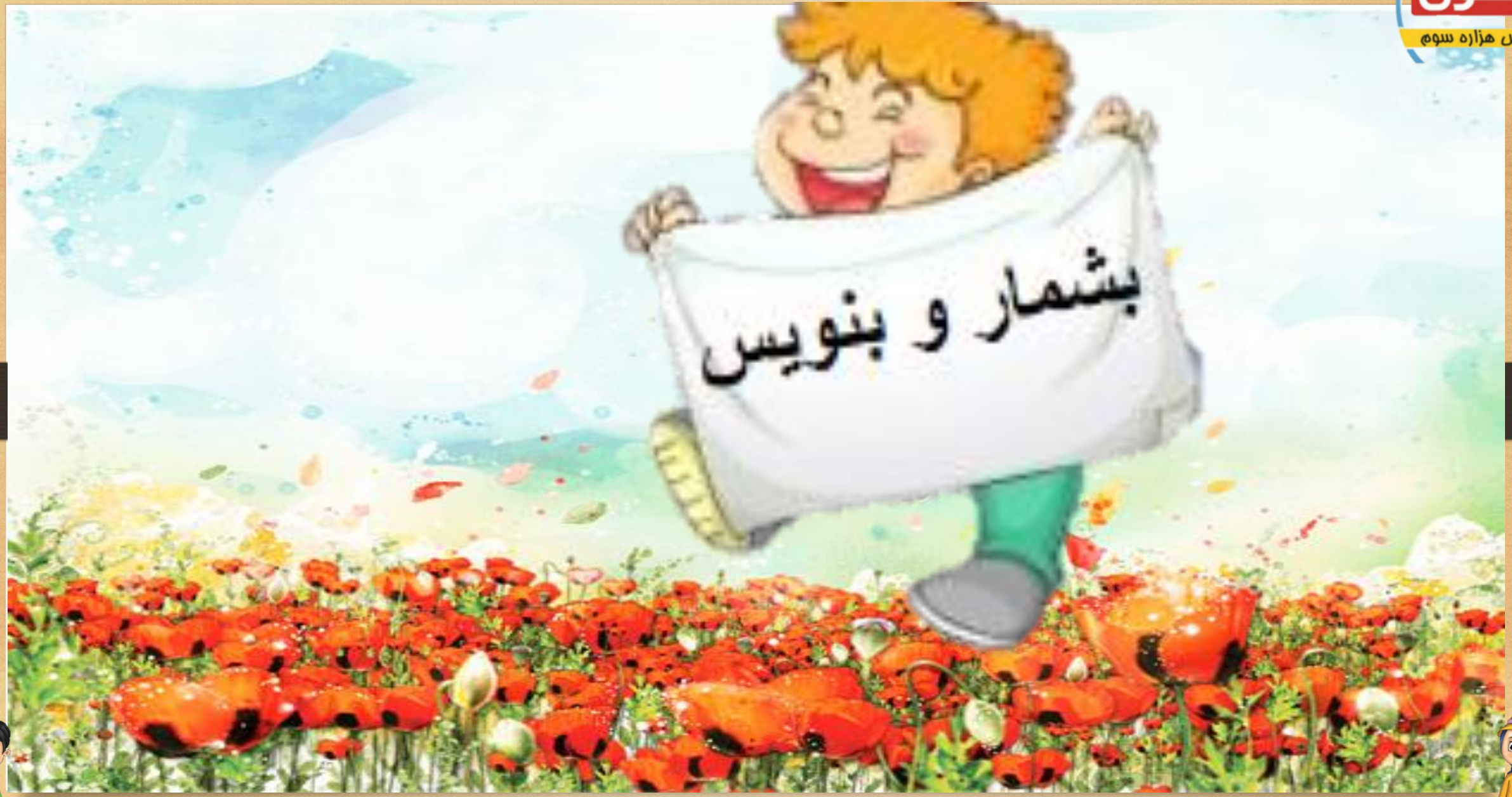

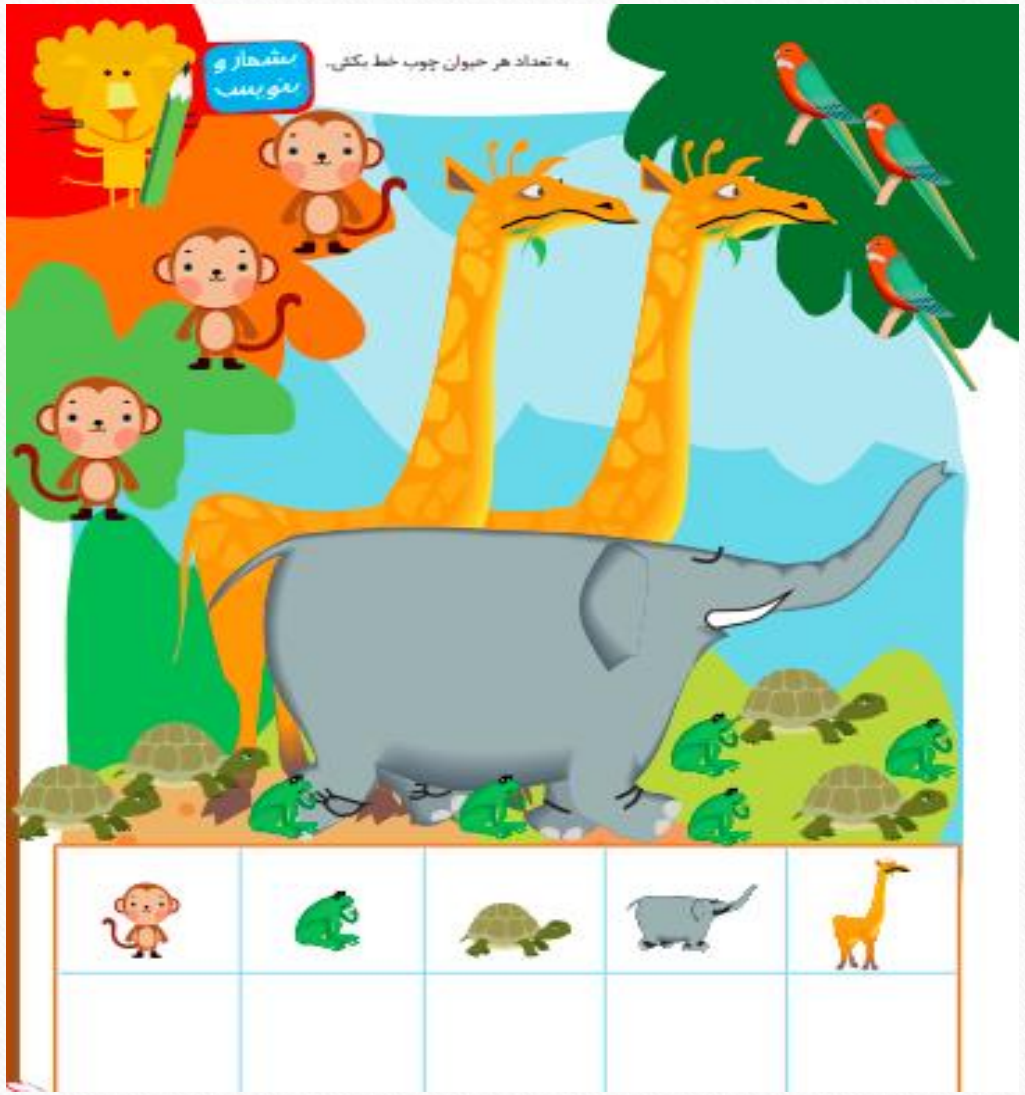

به تعداد هر حیوان چوب خط بکش

علـــوی
مدارس هزاره سوم

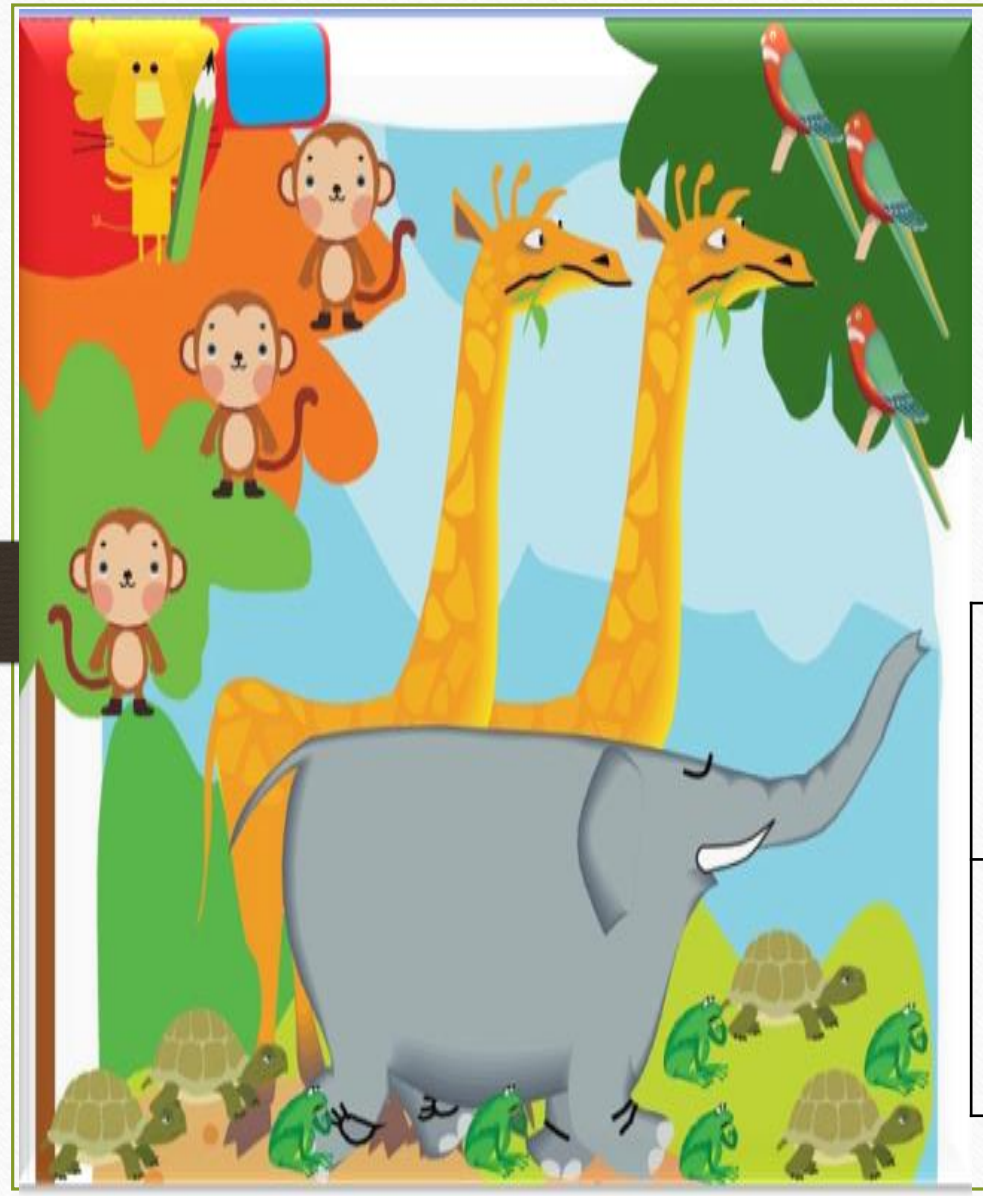

به تعداد هر حیوان چوب خط بکش

علوی
مدارس هزاره سوم

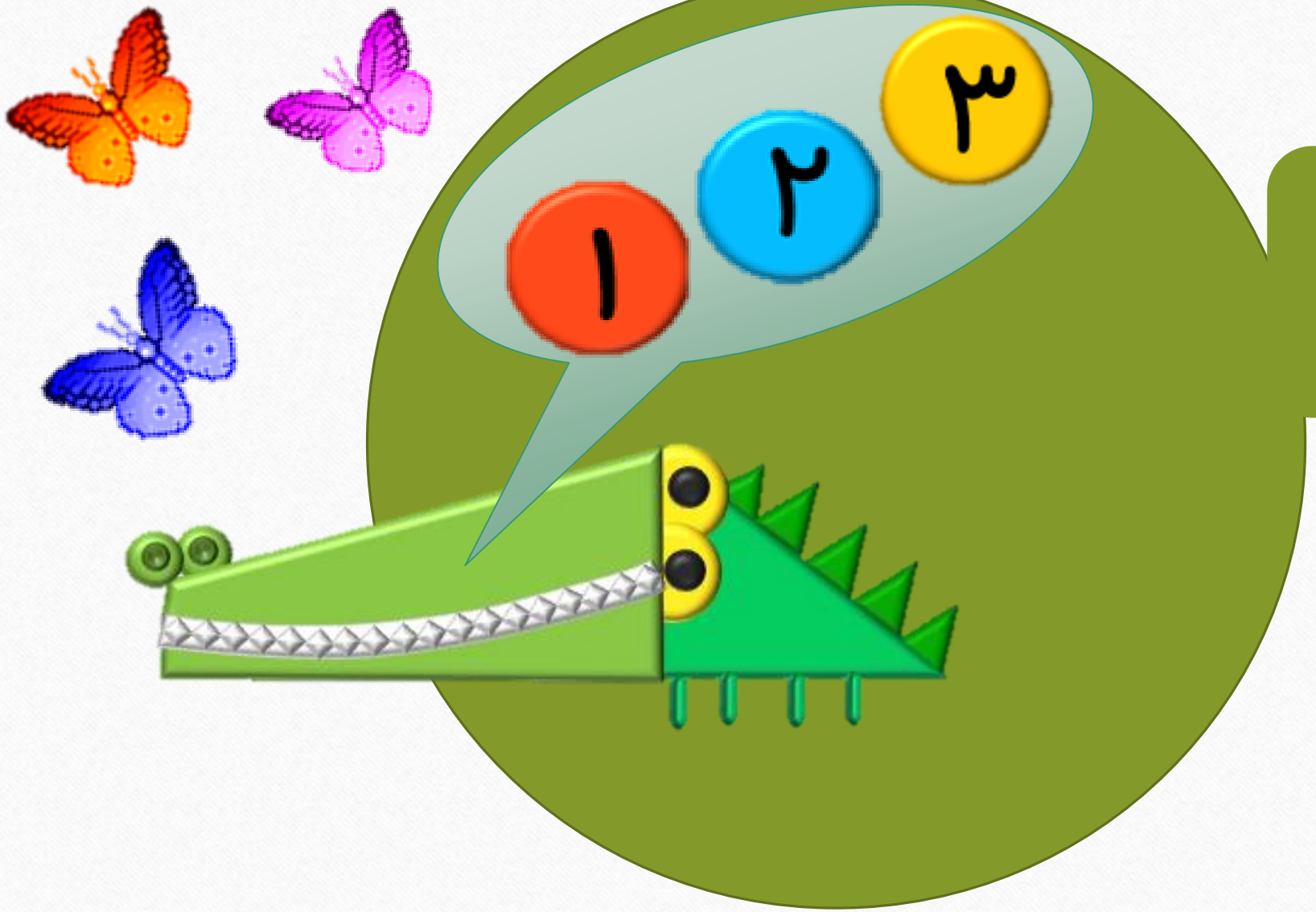

بشمار و بگو

هر شکل از چند،،تا 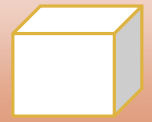 ساخته شده است؟چند تا زرد،چند تا سبز ؟

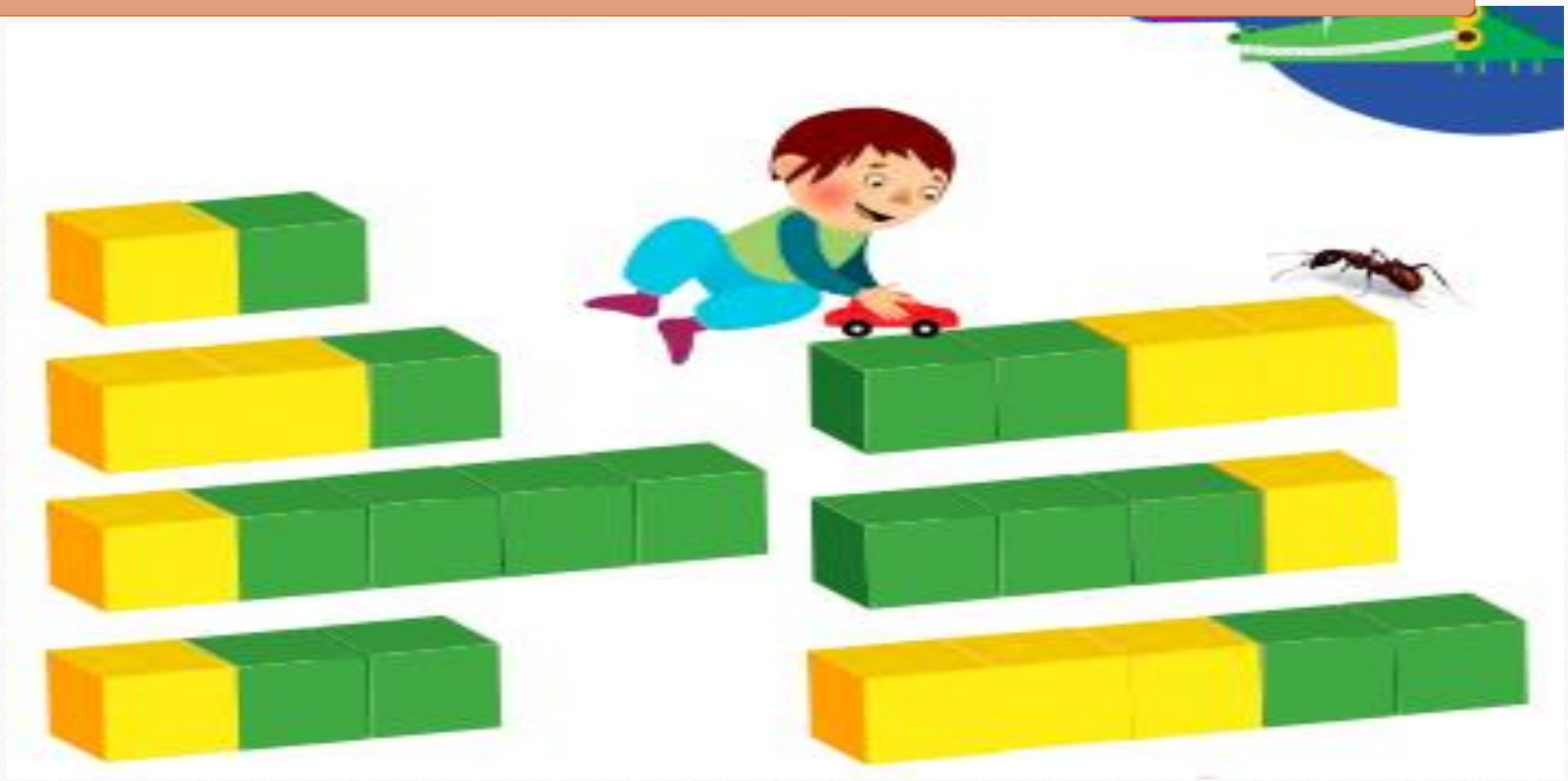

علوی
مدارس هزاره سوم

هر شکل از چند،،تا 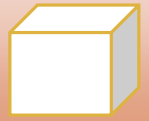 ساخته شده است؟چند تا زرد،چند تا سبز ؟

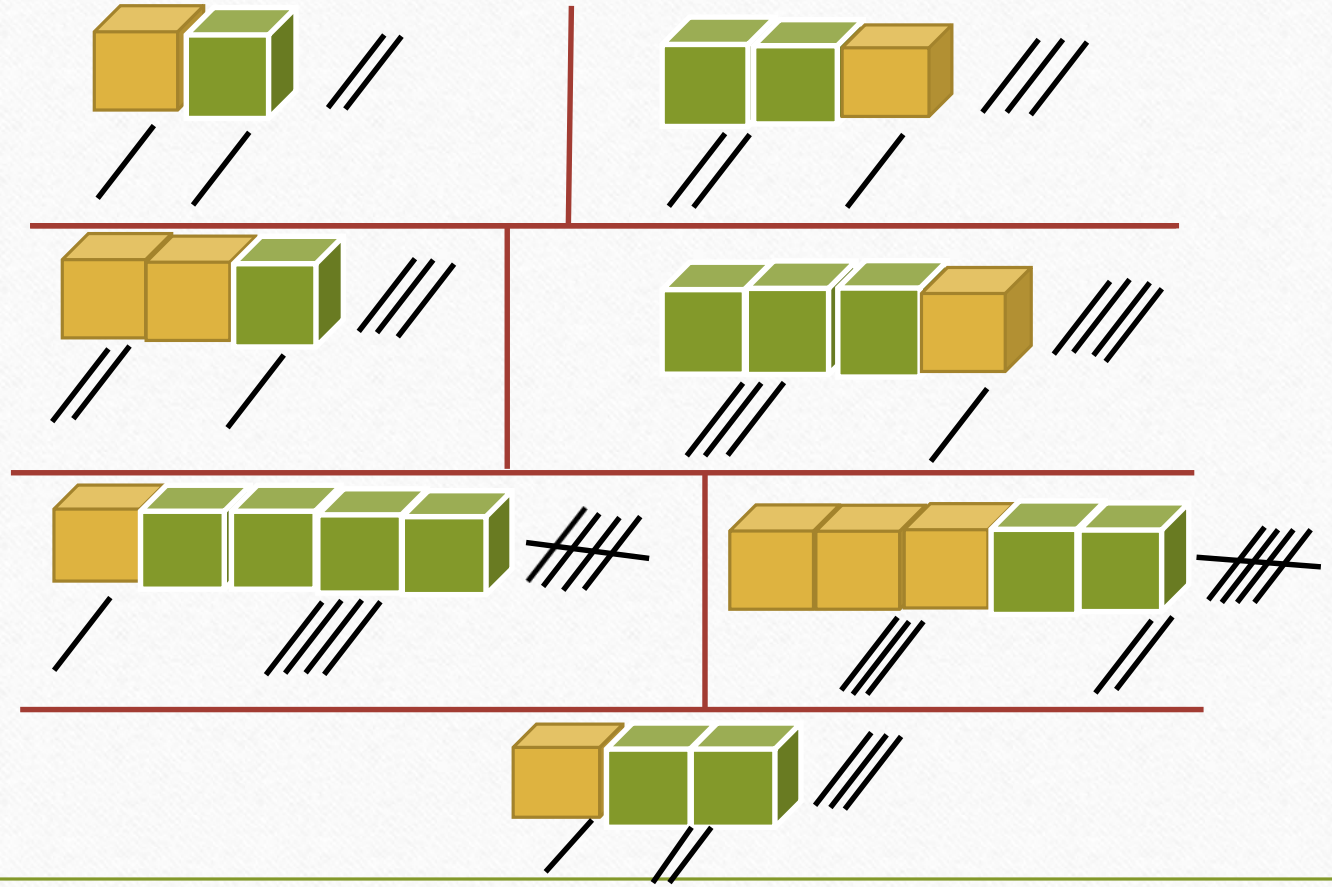

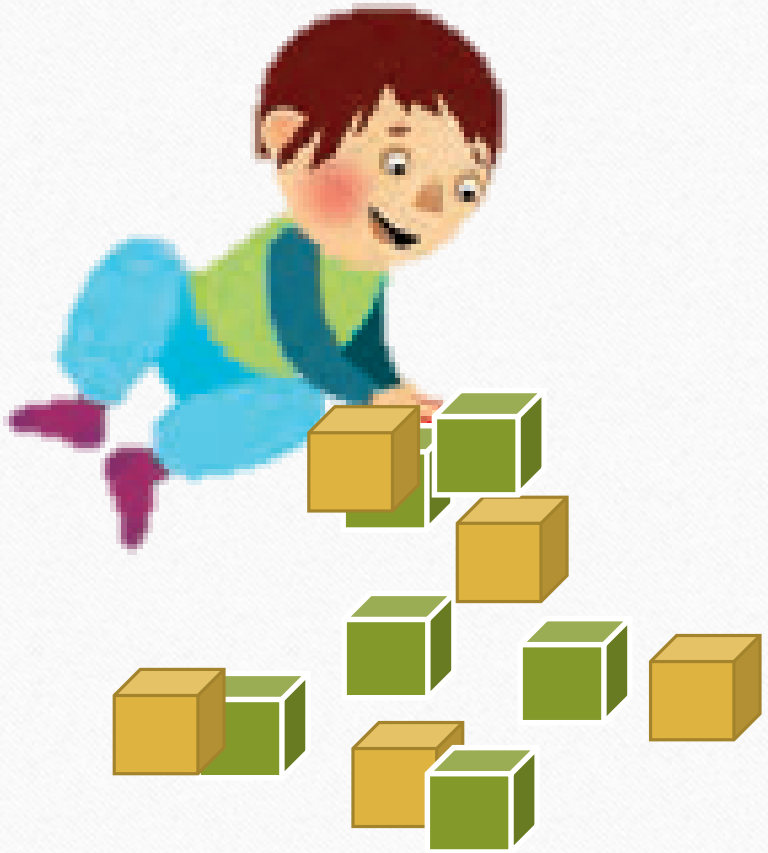

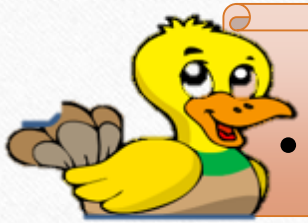

مربع های شگفت انگیز را با شکل مناسب کامل کن .

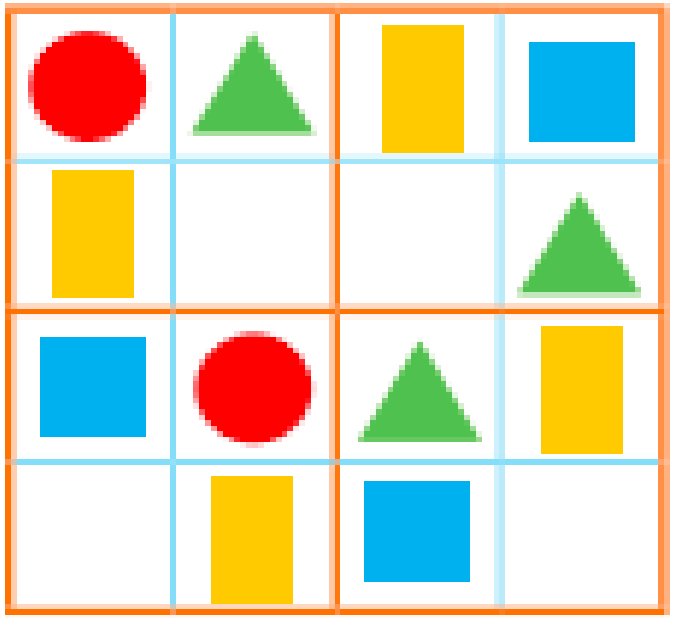

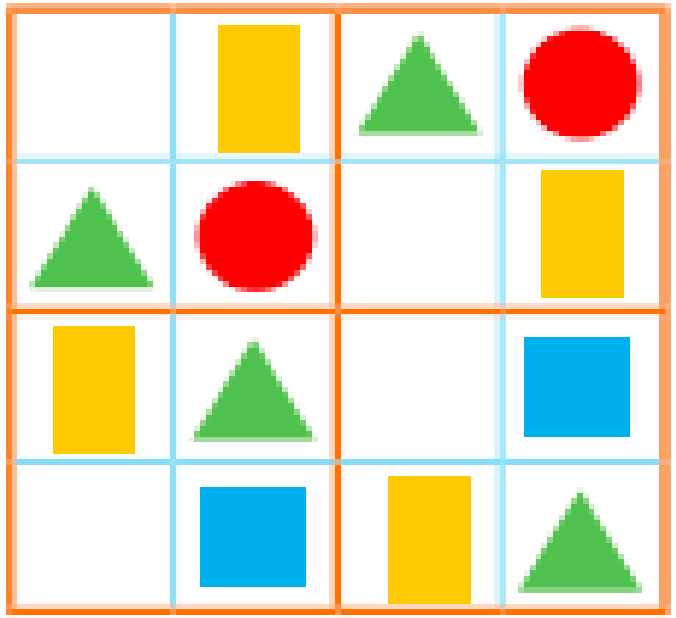

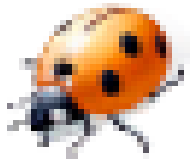

علوی
مدارس هزاره سوم

مربع های شگفت انگیز را با شکل مناسب کامل کن .

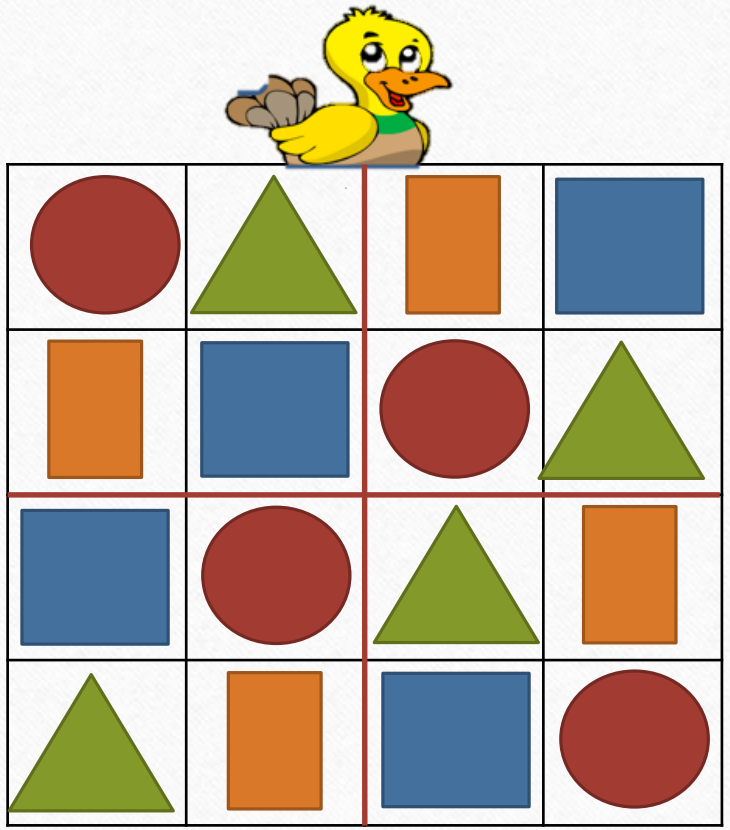

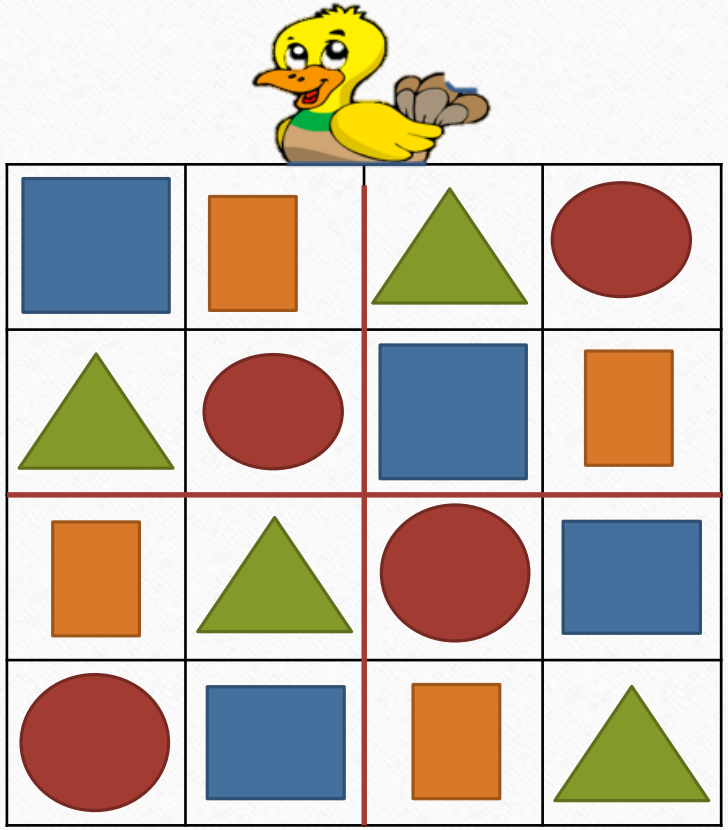

علوی
مدارس هزاره سوم

فرزند نازنینم

عالی انجام دادی

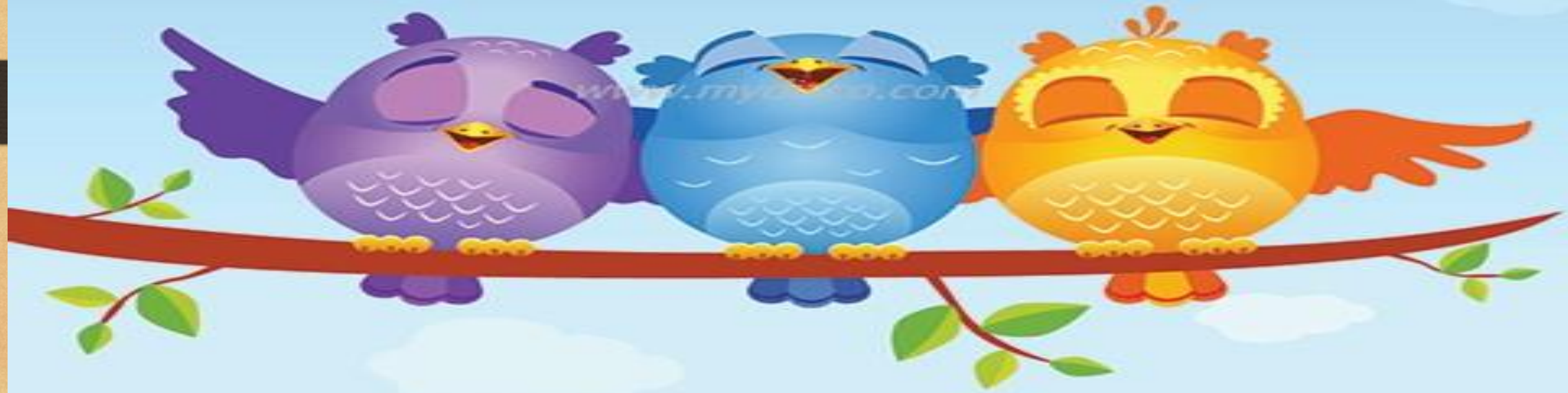