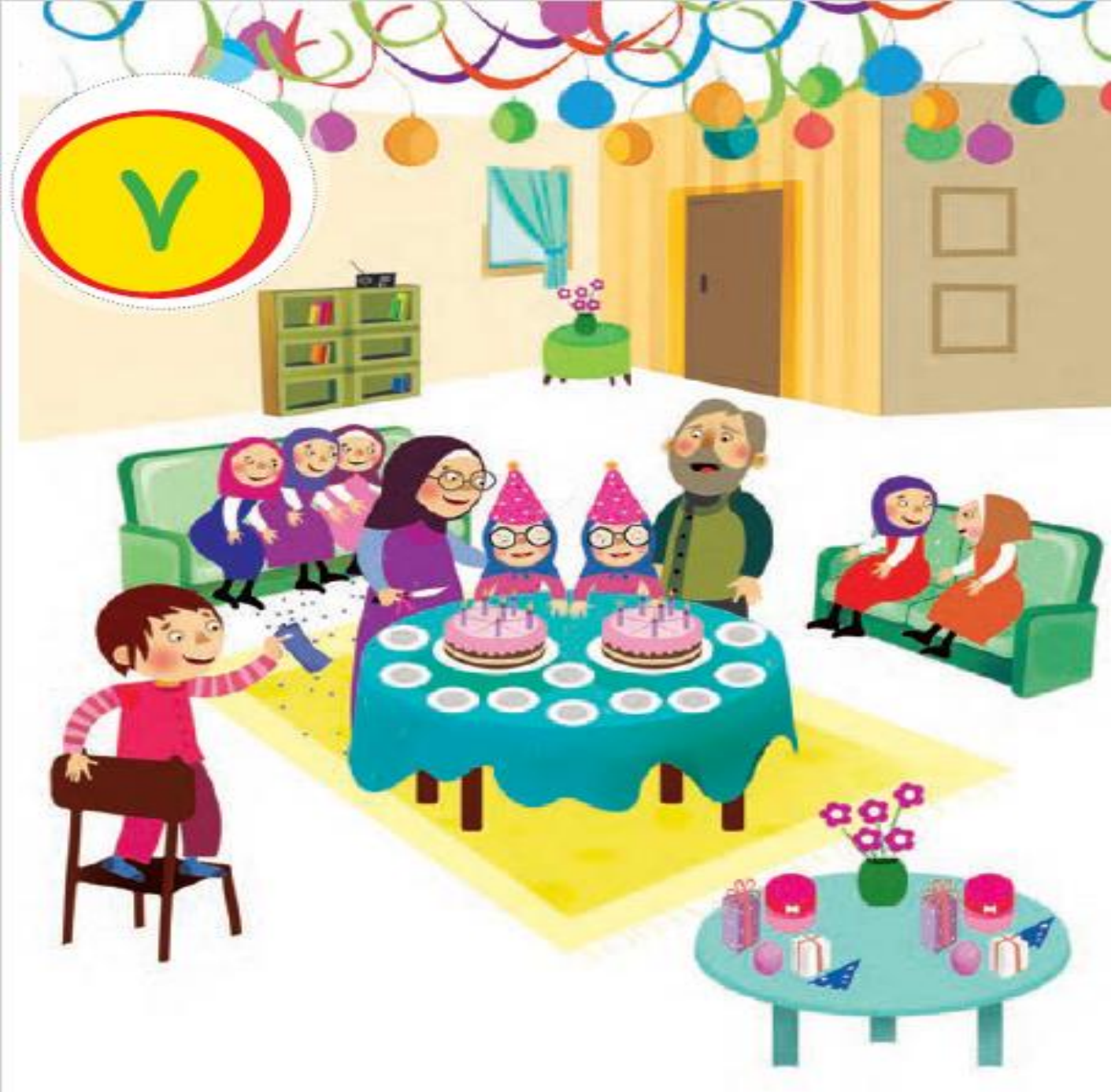

به نام خدا

تم 7

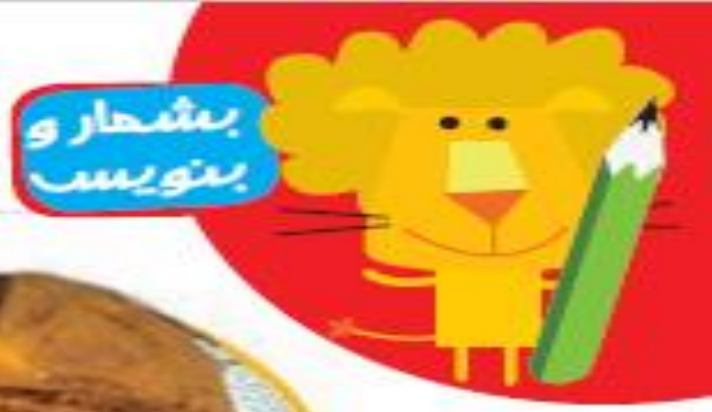

از هر کیک چند تکه برداشته شده است؟ از هر کیک چند تکه باقی مانده است؟ روی هم چند تکه کیک مانده است؟ با چوب خط نشان بده.

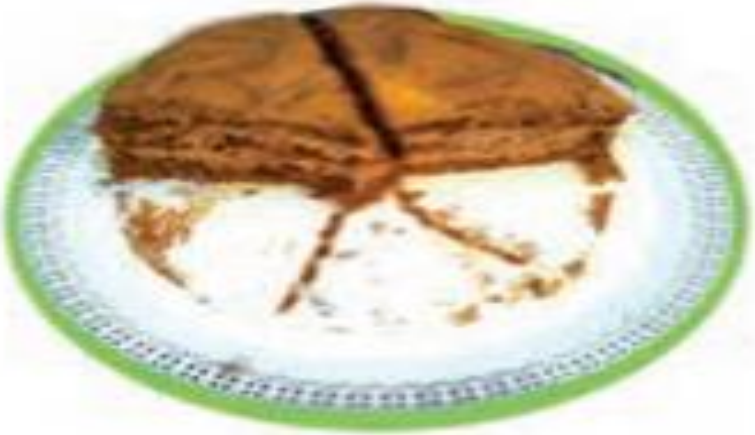

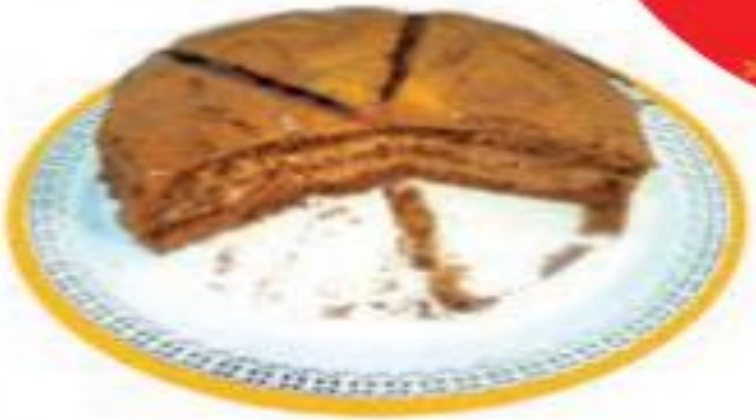

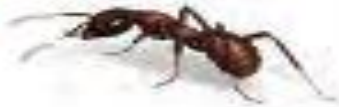

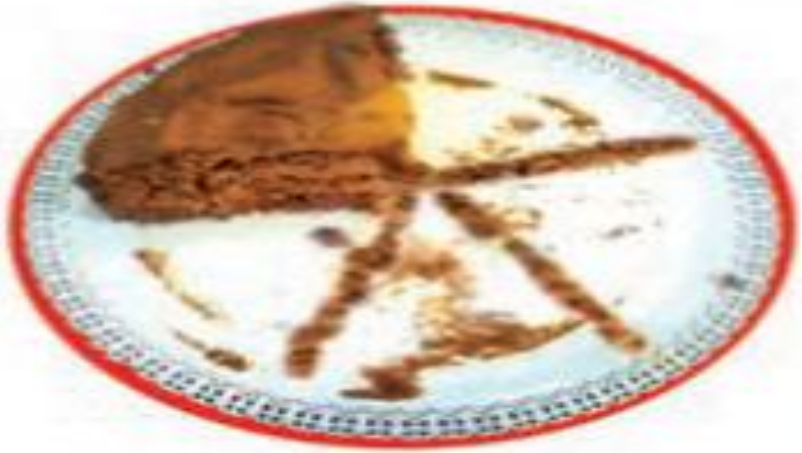

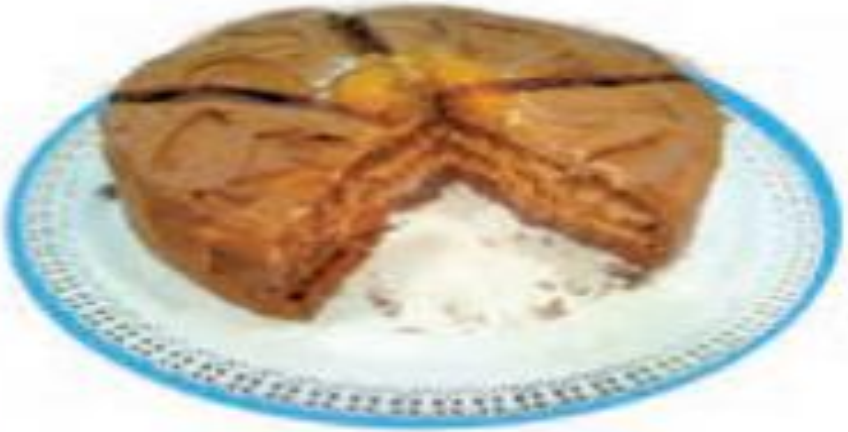

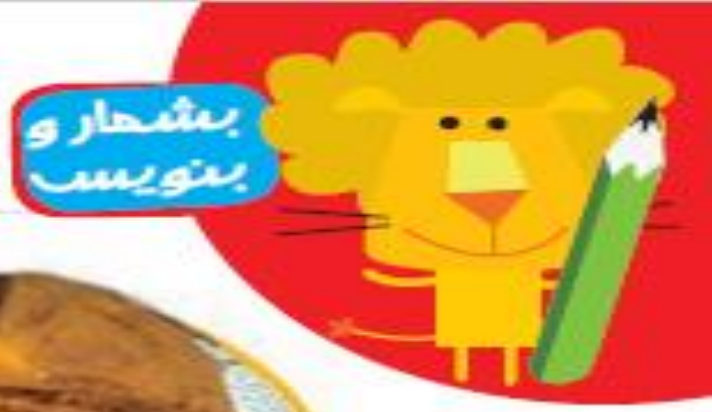

مربع‌های شگفت‌انگیز را با رنگ مناسب کامل کن.

از هر کیک چند تکه برداشته شده است؟ از هر کیک چند تکه باقی مانده است؟ روی هم چند تکه کیک مانده است؟ با چوب خط نشان بده.

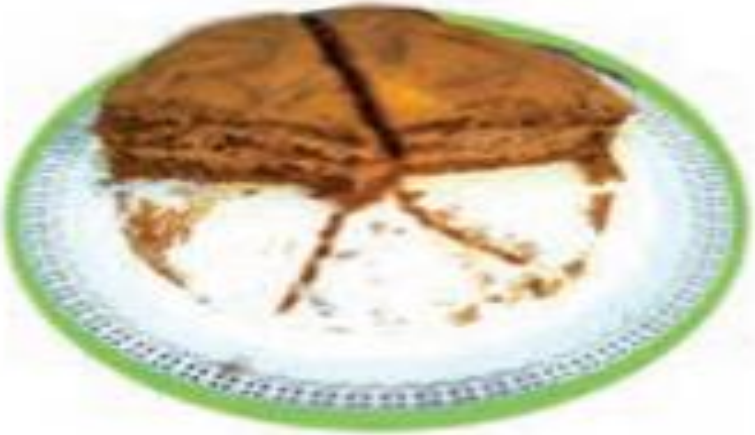

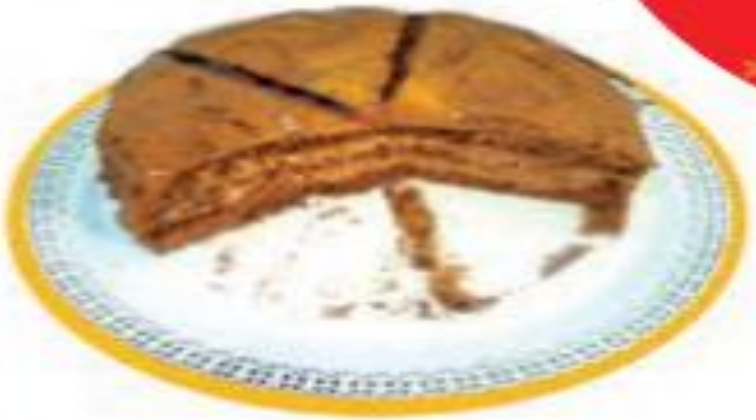

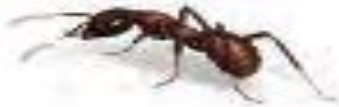

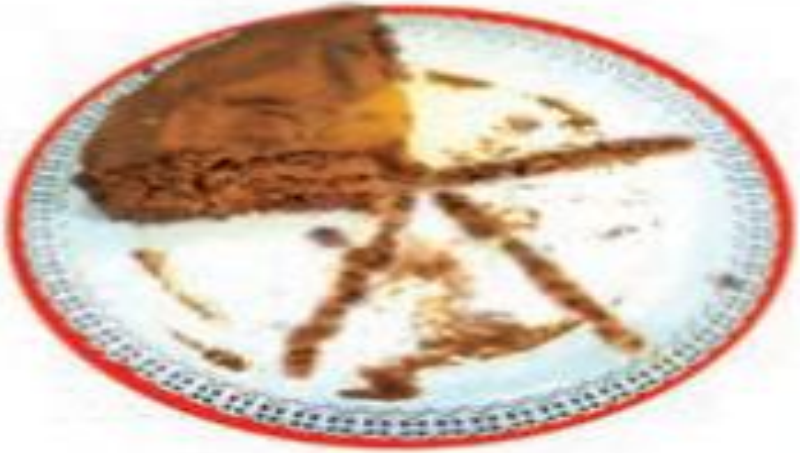

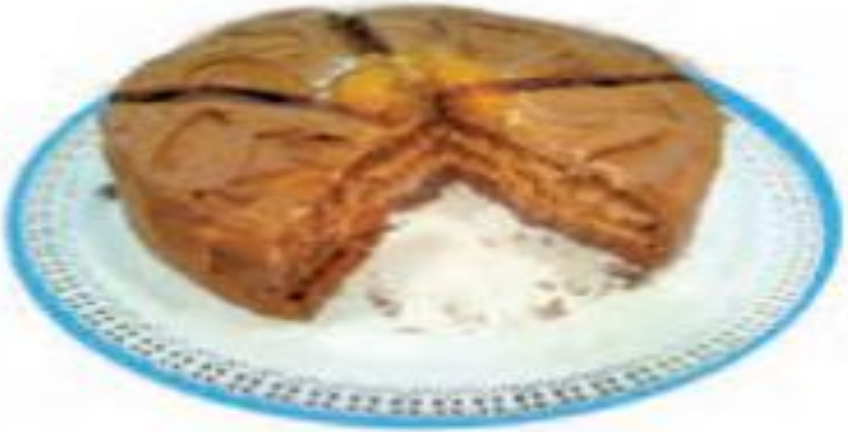

مربع‌های شگفت‌انگیز را با رنگ مناسب کامل کن.

جدول شگفت انگیز

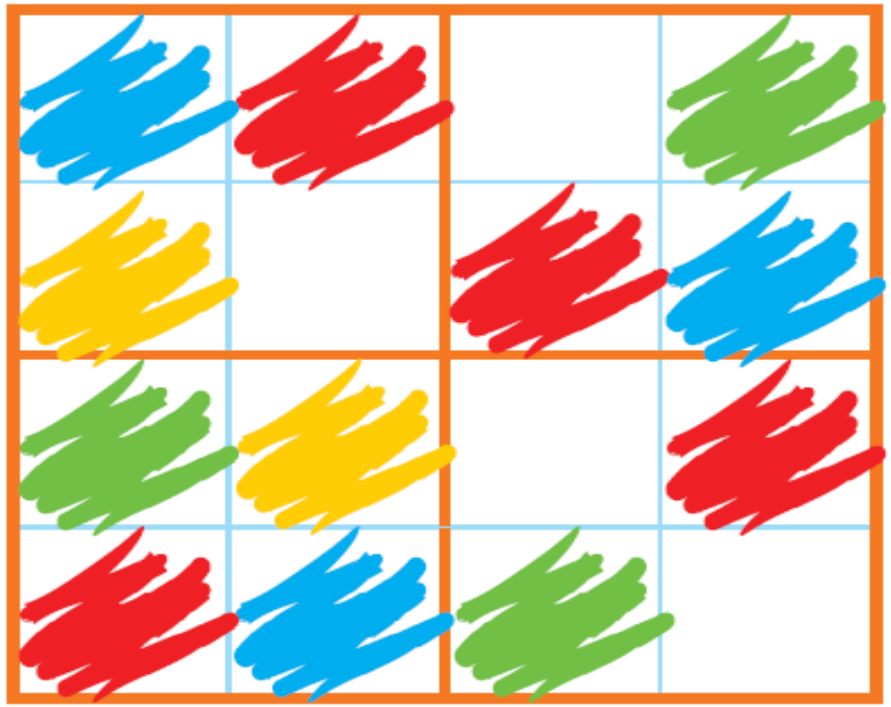

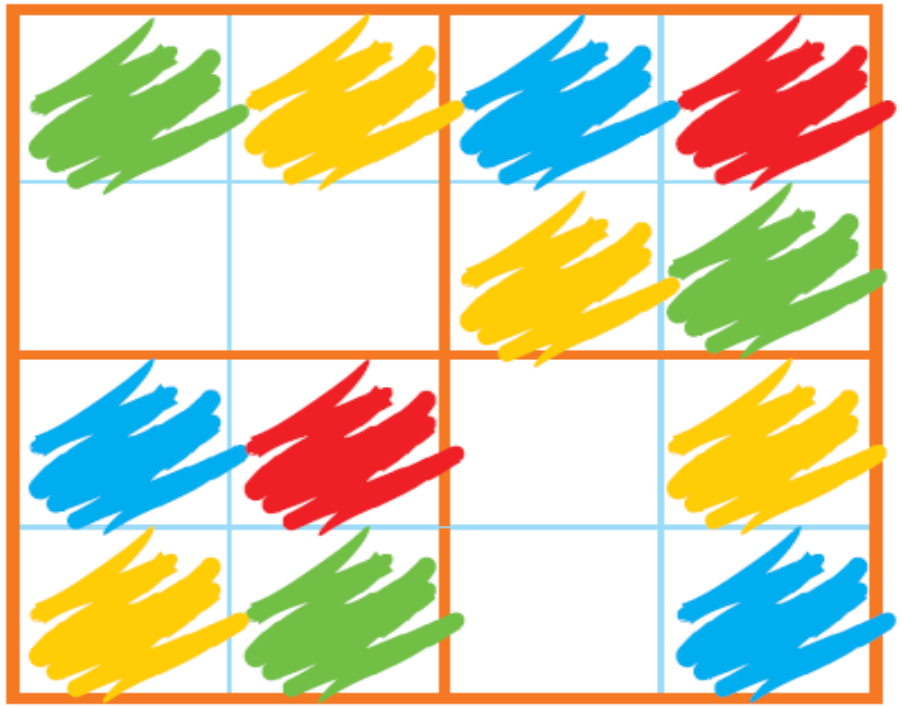

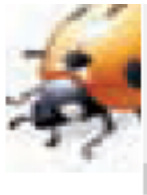

جدول شگفت انگیز

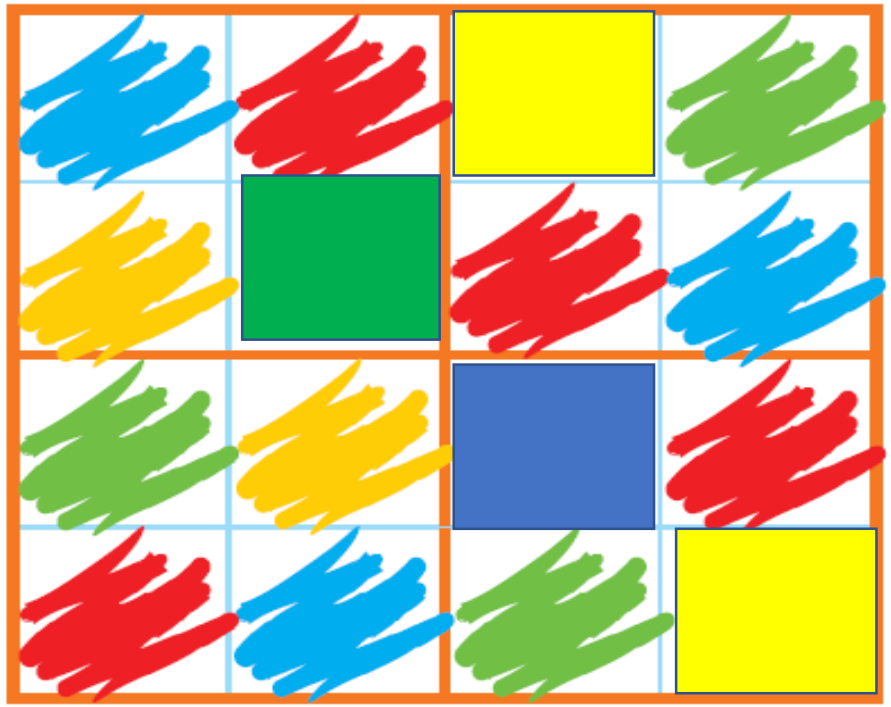

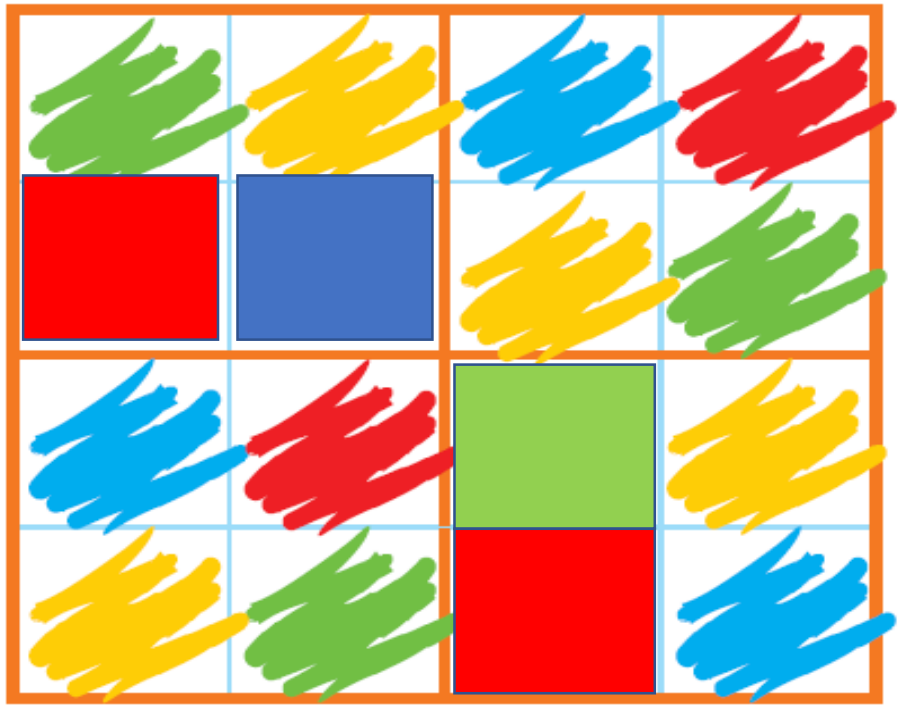

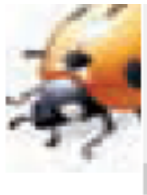

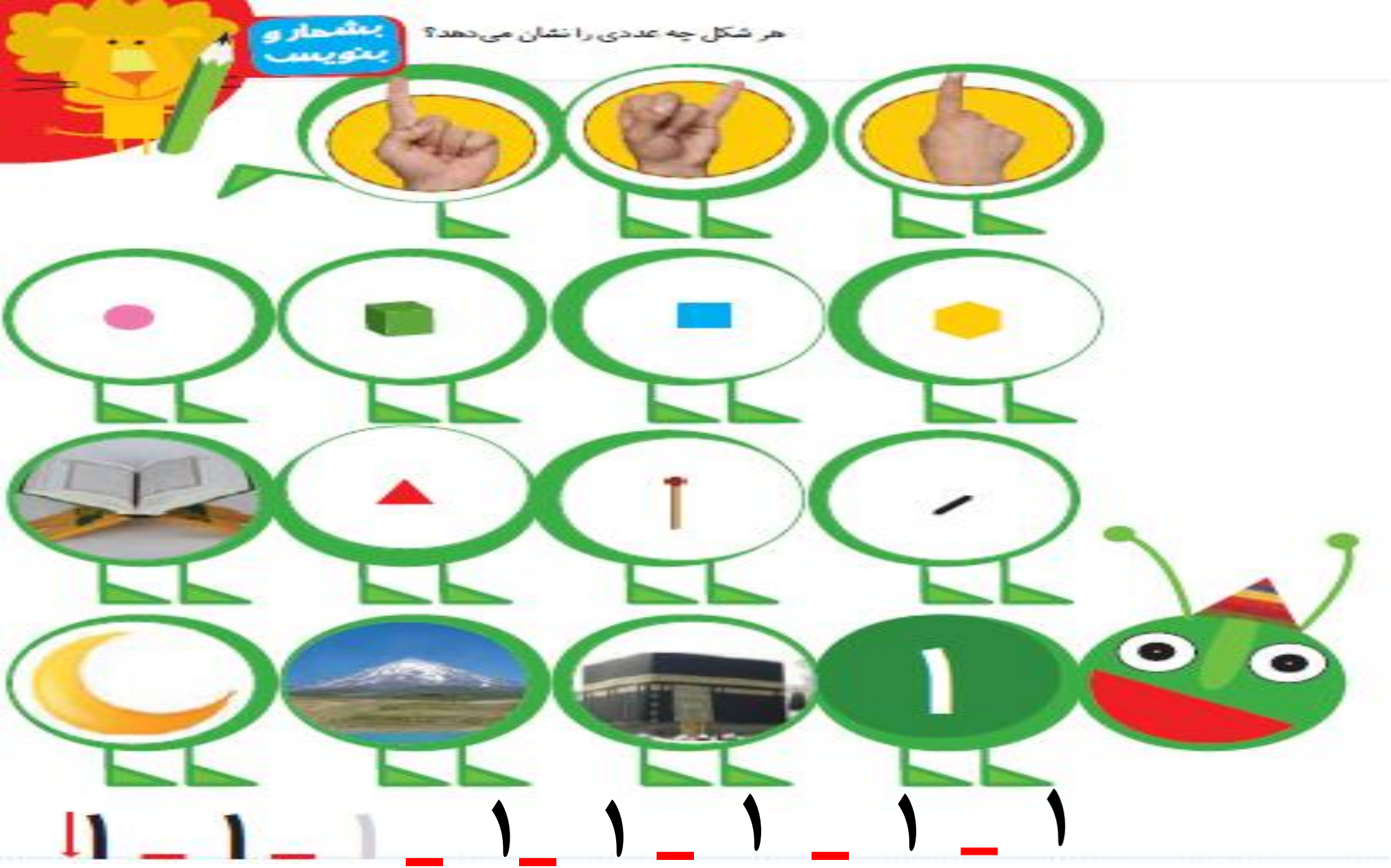

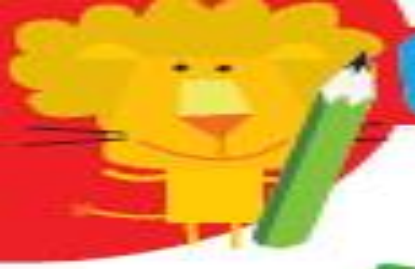

بشمار و بنویس
هر شکل چه عددی را نشان می‌دهد؟
۱ _ ۱ _ ۱ _ ۱ _ ۱ _ ۱ _ ۱

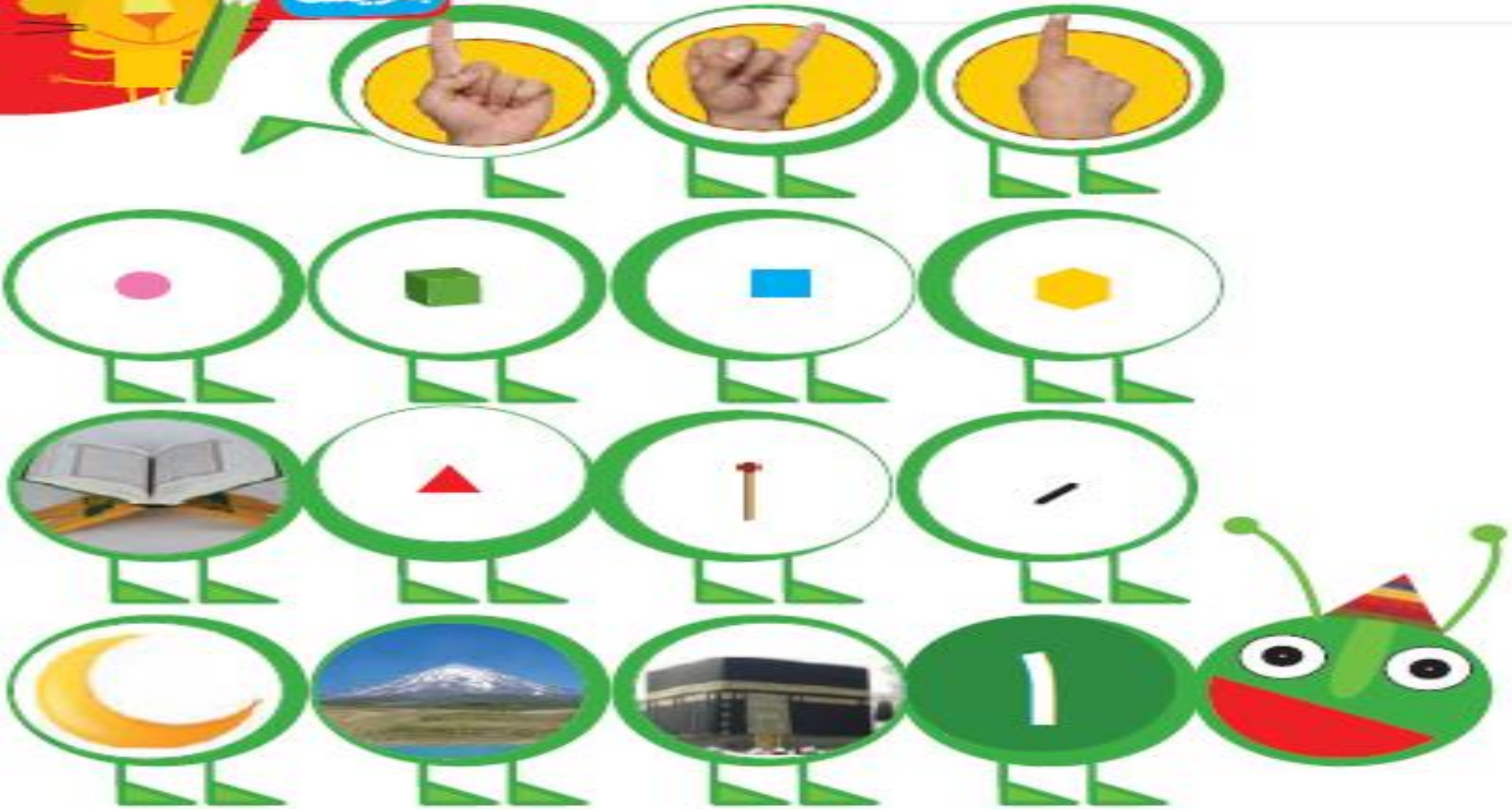

بشمار و بنویس

هر شکل چه عددی را نشان می‌دهد؟