مرور تم ۱ تا ۵

تهیه وتنظیم:هانیه میرجهان

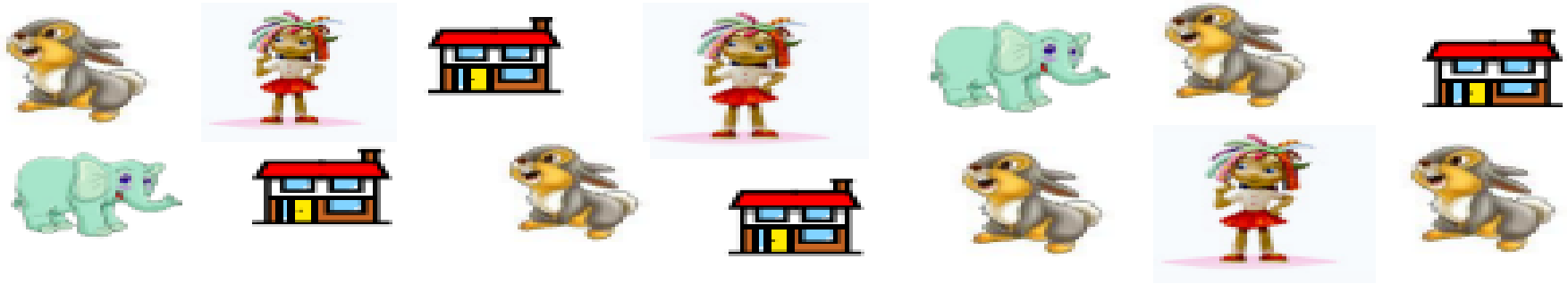

به تعداد هر شکل خانه مقابل آن را رنگ کن .

به تعداد هر شکل خانه مقابل آن را رنگ کن .

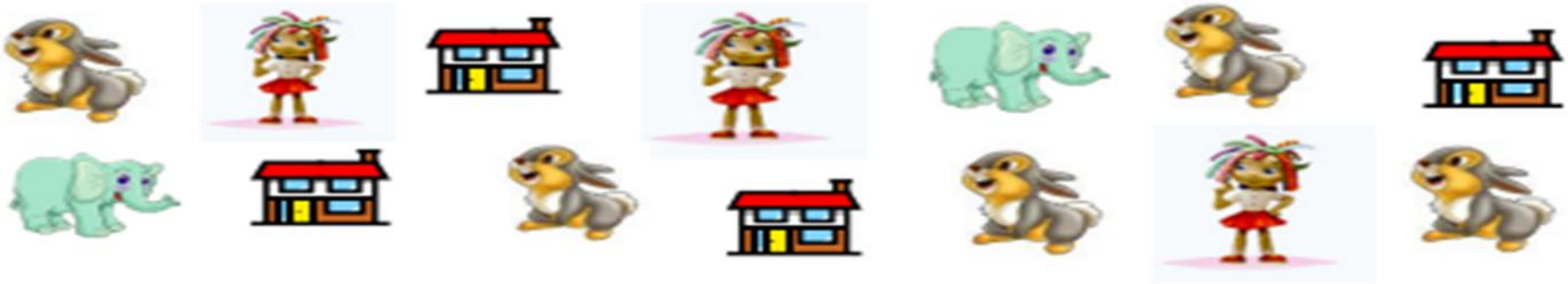

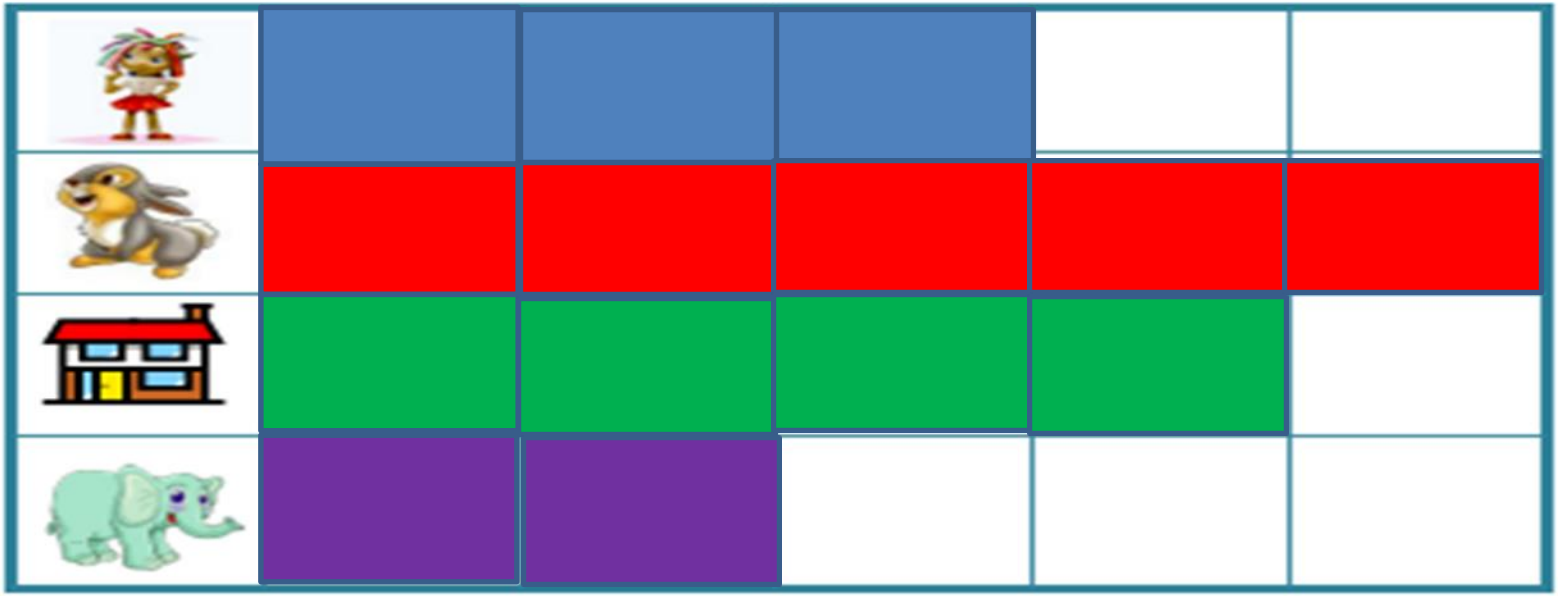

الگوی شکل ها را با رنگ زدن خانه ها نشان بده .

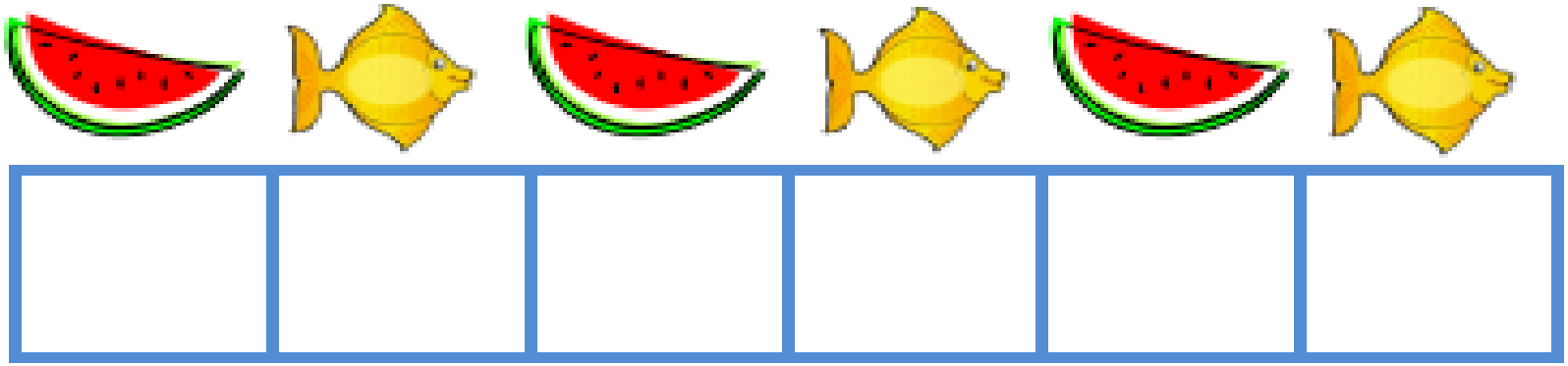

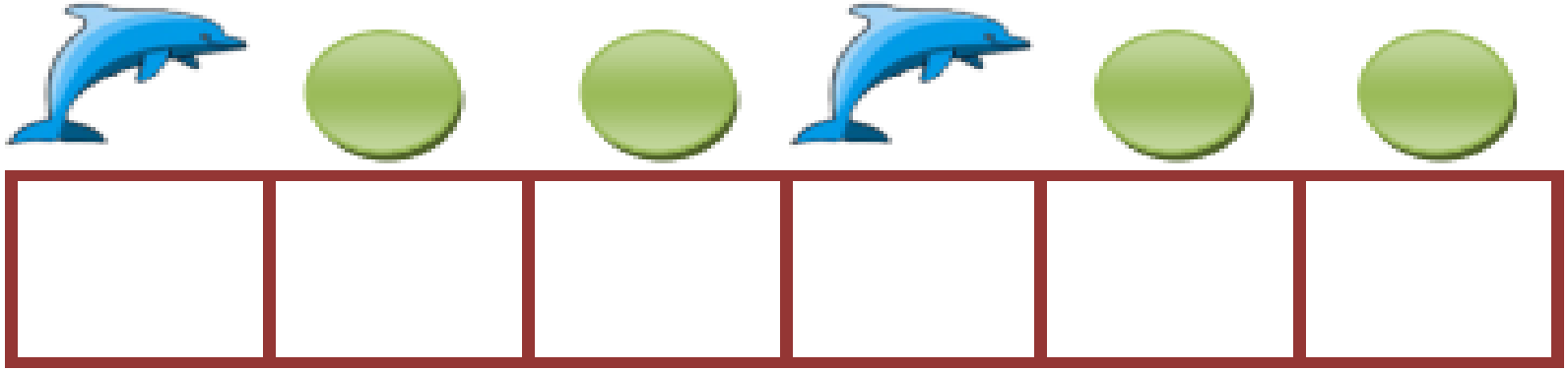

الگوی شکل ها را با رنگ زدن خانه ها نشان بده .

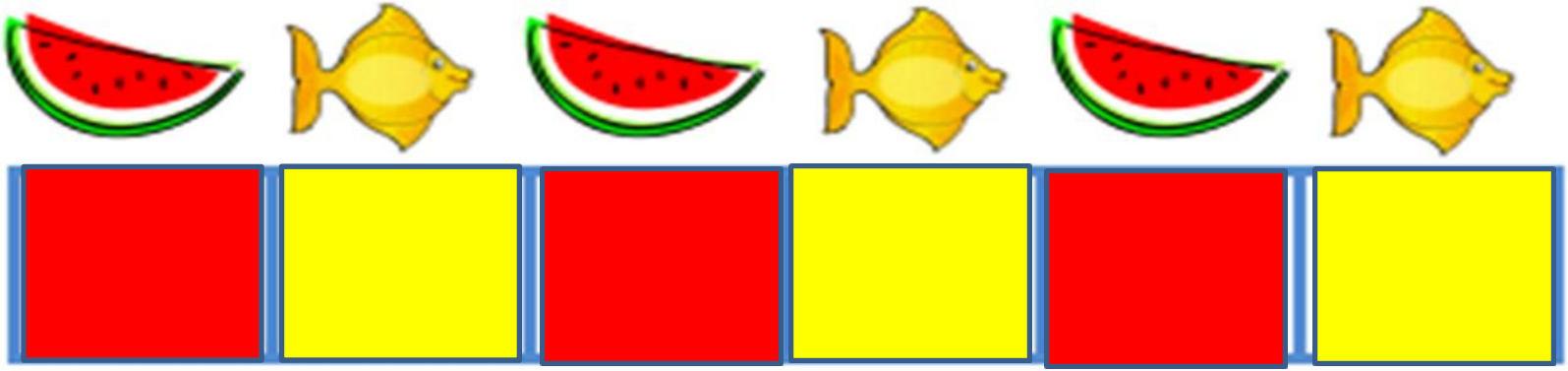

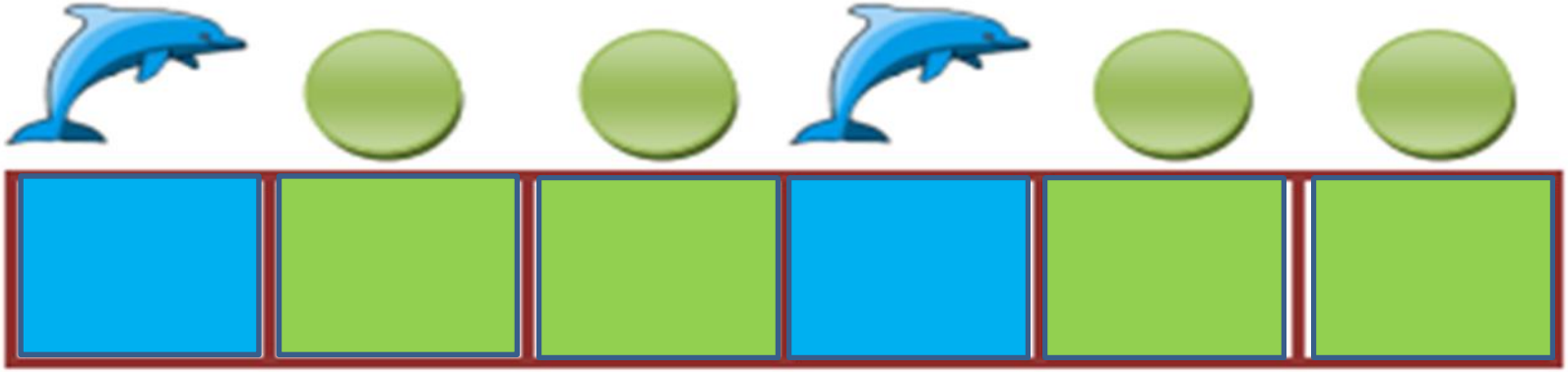

دور دسته ای که یک الگوی مشخص دارد خط بکش و به همان ترتیب خانه هارا رنگ کن.

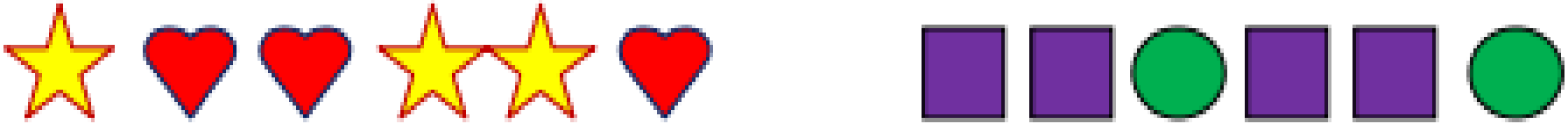

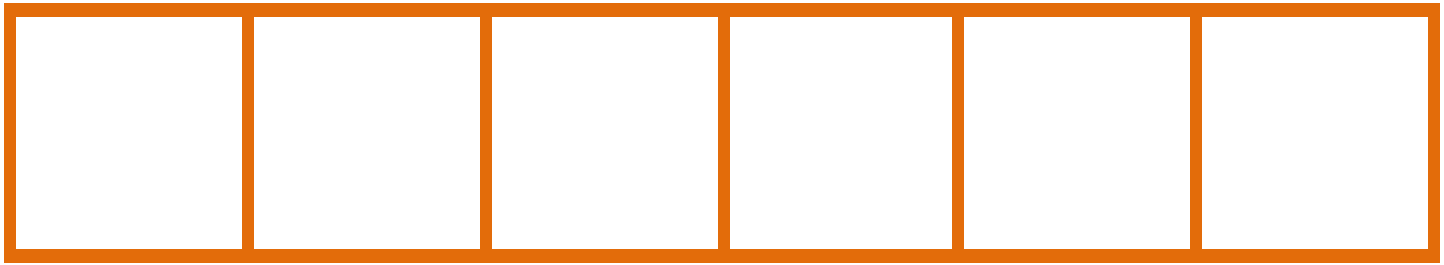

دور دسته ای که یک الگوی مشخص دارد خط بکش و به همان ترتیب خانه هارا رنگ کن.

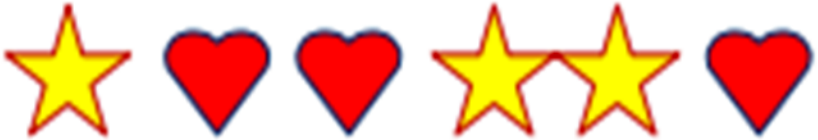

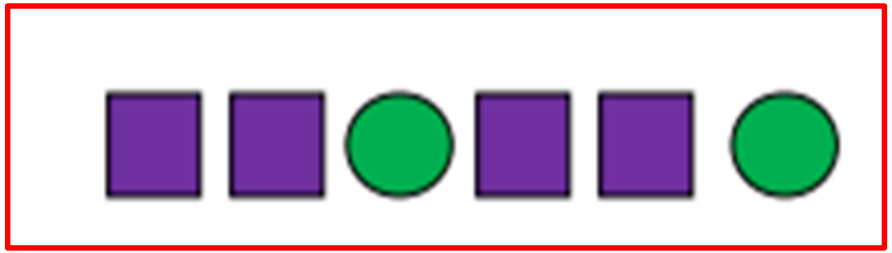

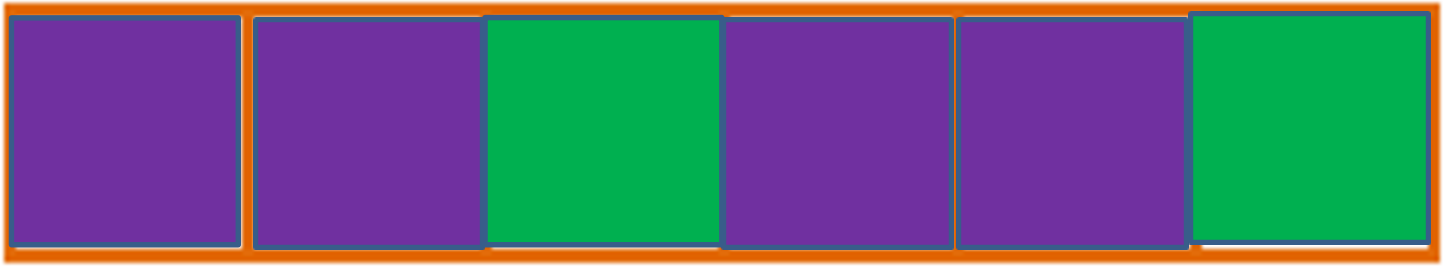

به تعداد شکل های سمت راست از شکل های سمت چپ رنگ بزن .

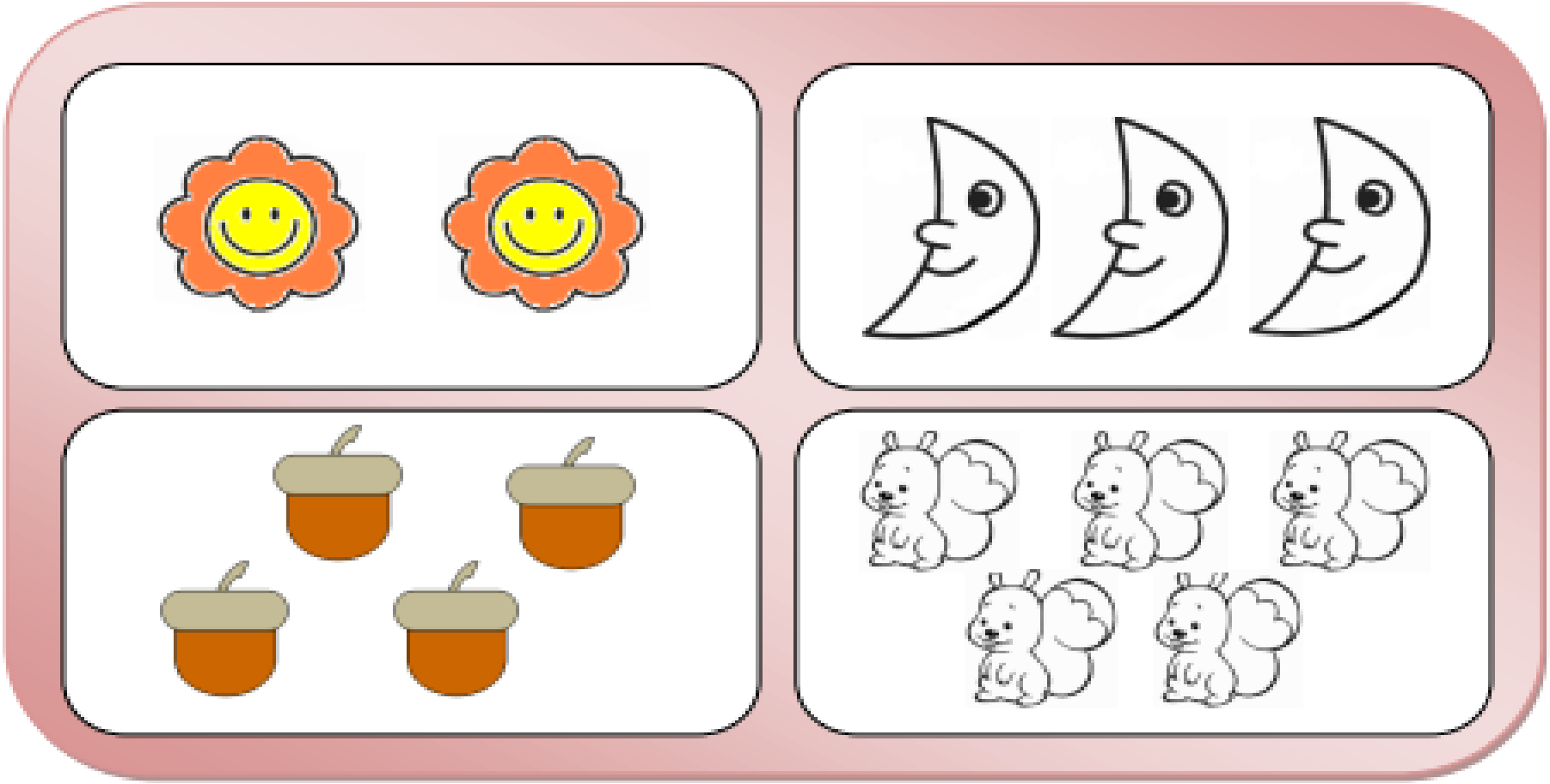

به تعداد شکل های سمت راست از شکل های سمت چپ رنگ بزن .

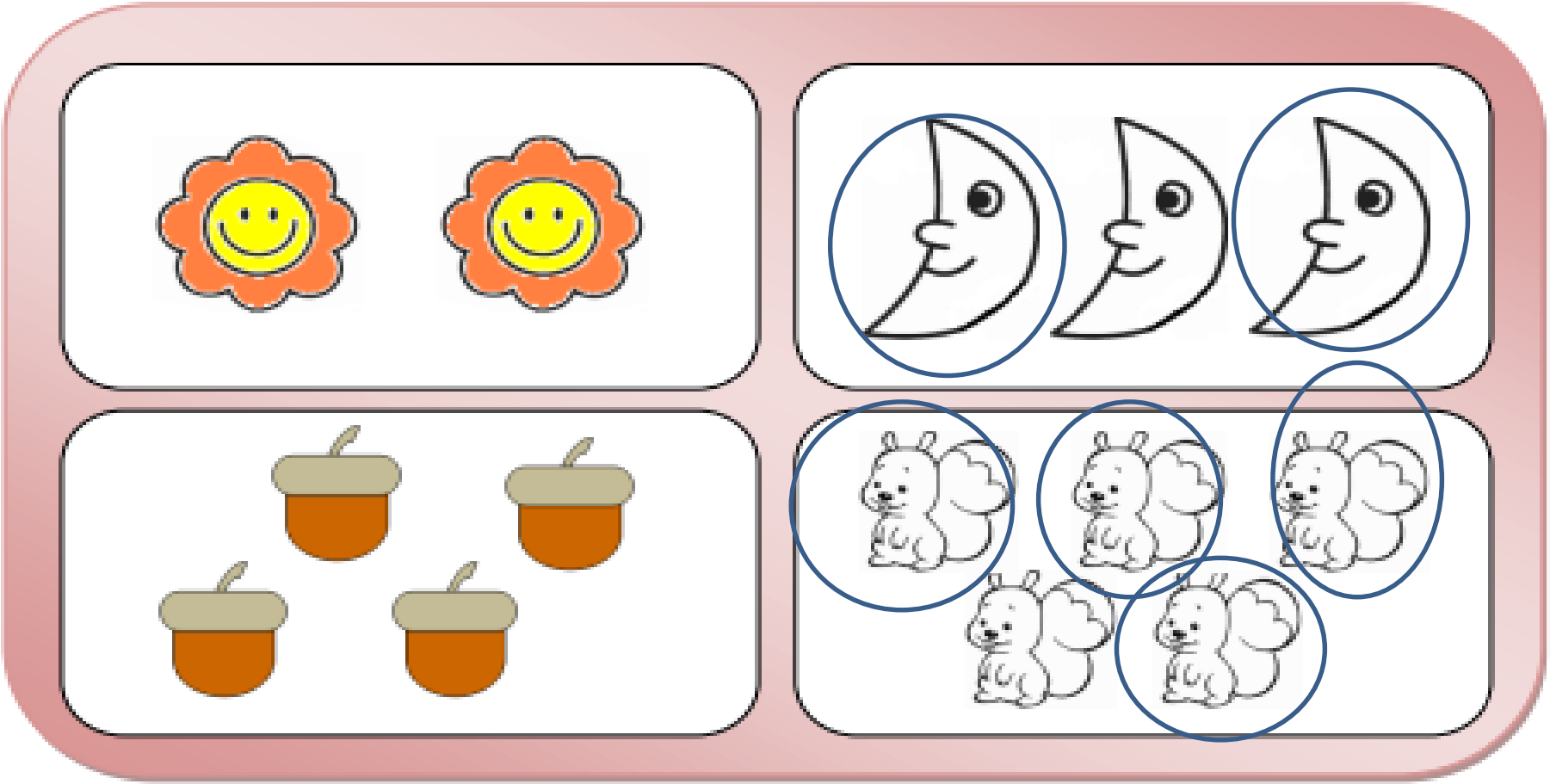

فرزندم در هرقسمت پیین کدام یک ازا ین سه رنگ زیروجود ندارد آنها راکامل کن .

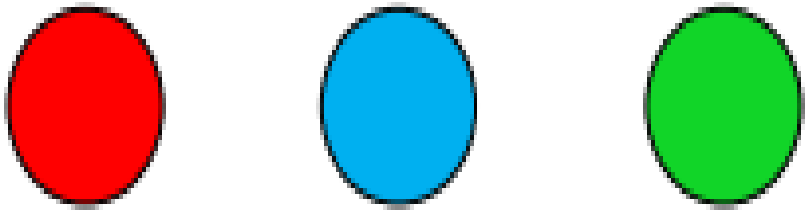

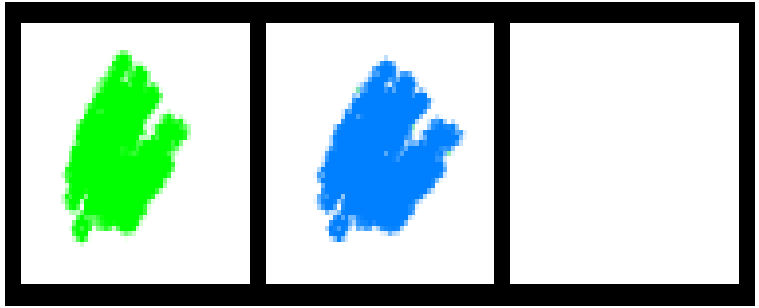

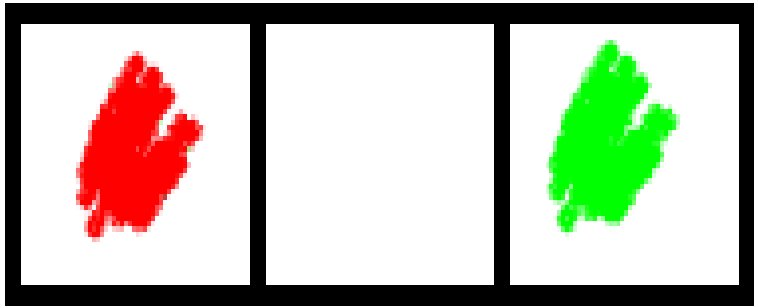

فرزندم در هرقسمت ببین کدام یک ازا ین سه رنگ زیروجود ندارد آنها راکامل کن .

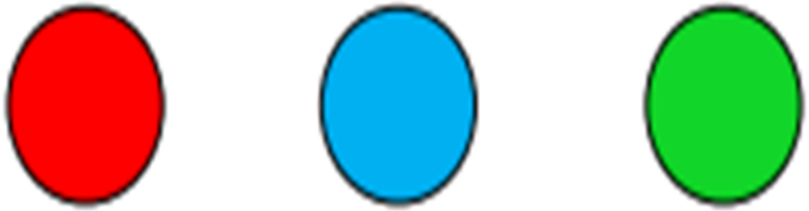

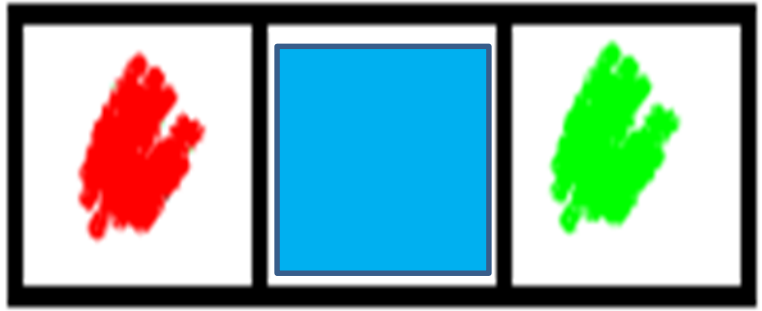

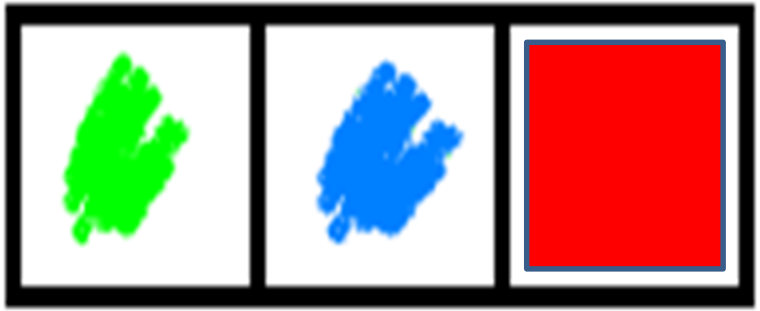

جدول های زیر را با رنگ های مناسب کامل کن .

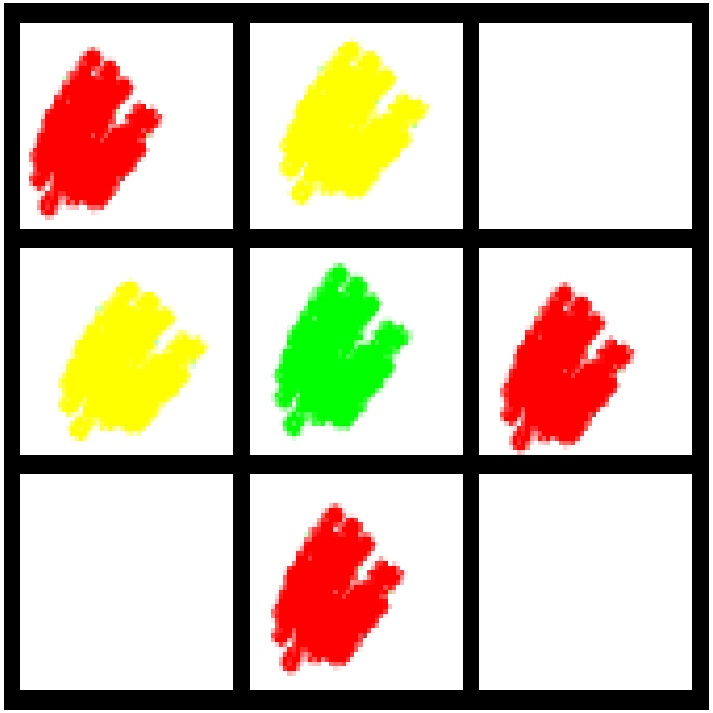

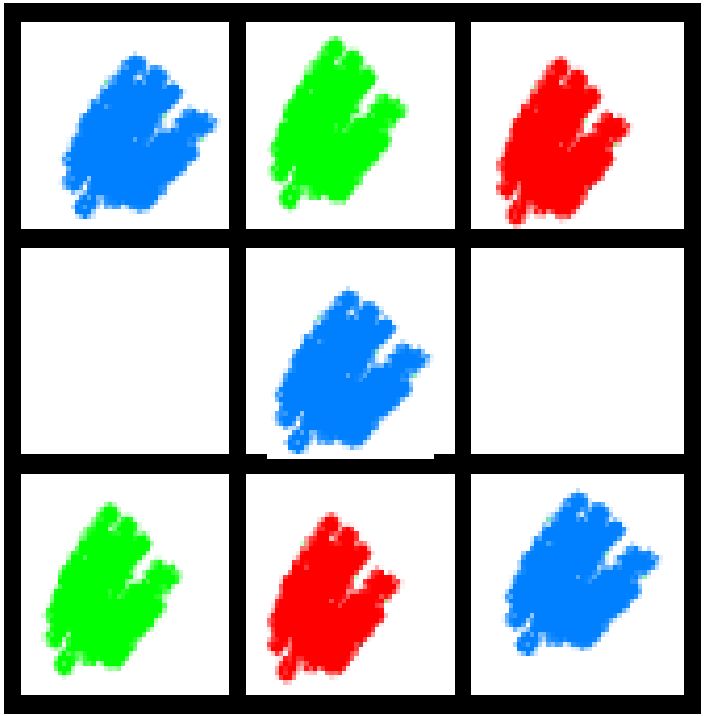

جدول های زیر را با رنگ های مناسب کامل کن .

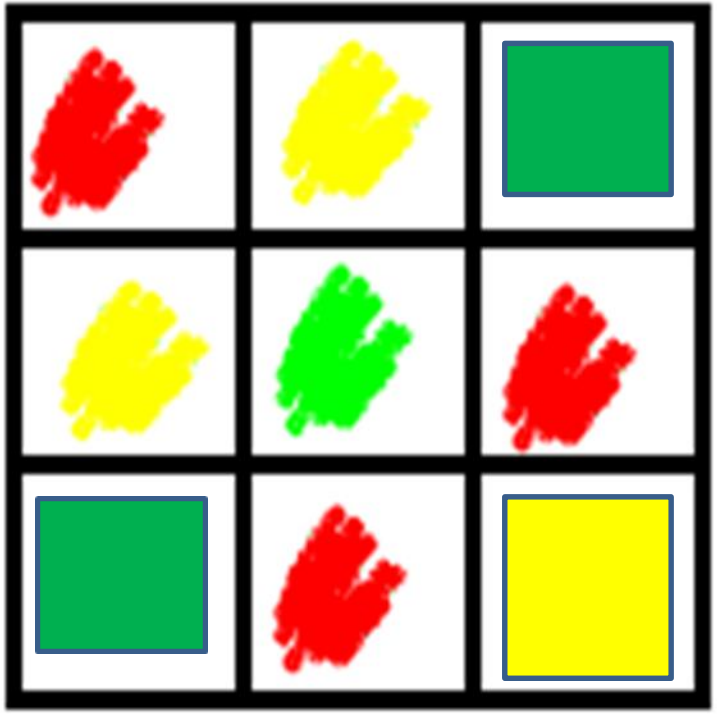

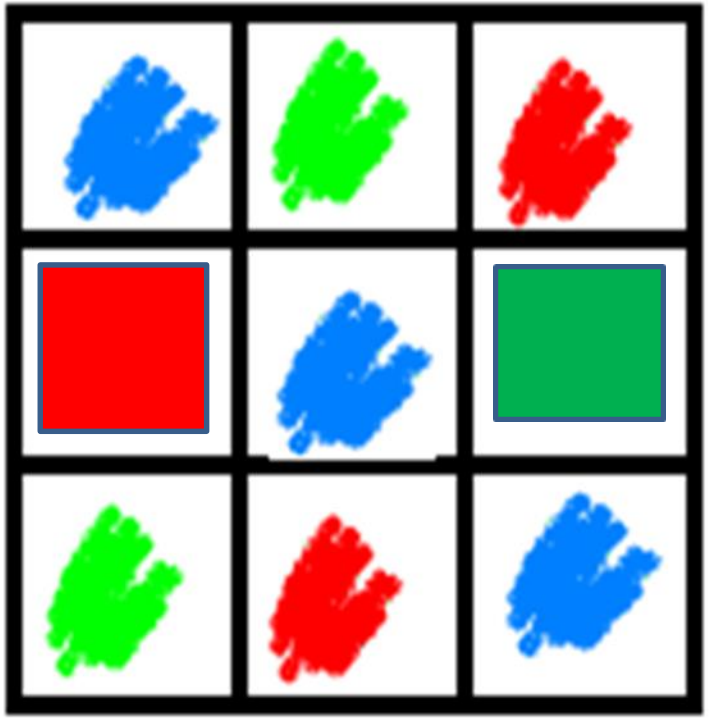

به تعداد شکل ها در هر دسته دایره بکش .

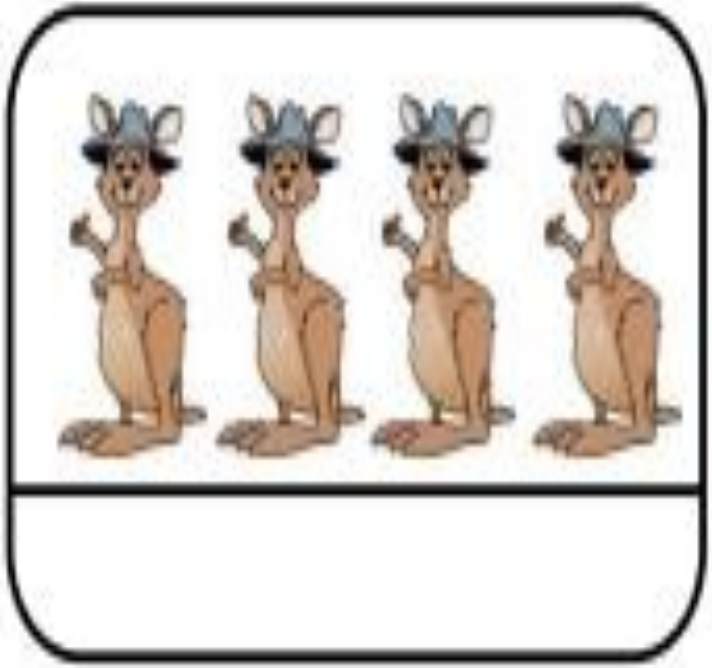

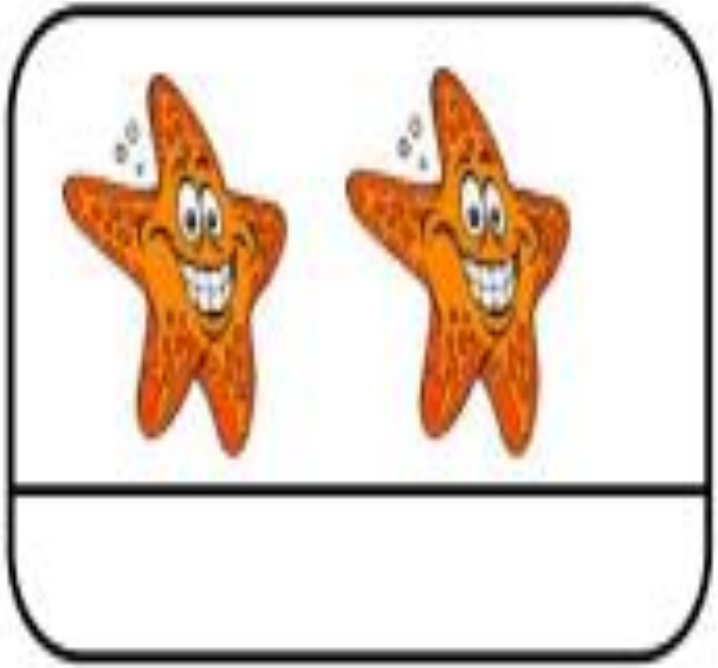

به تعداد شکل ها در هر دسته دایره بکش .

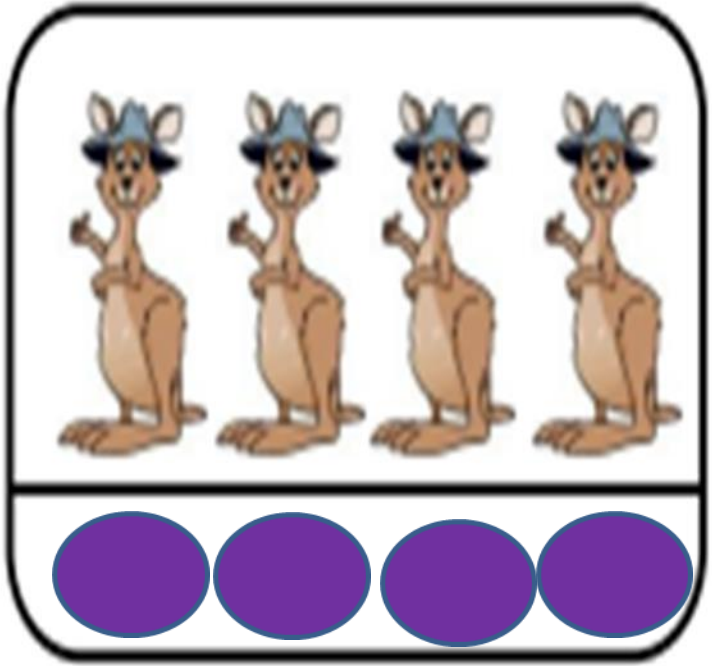

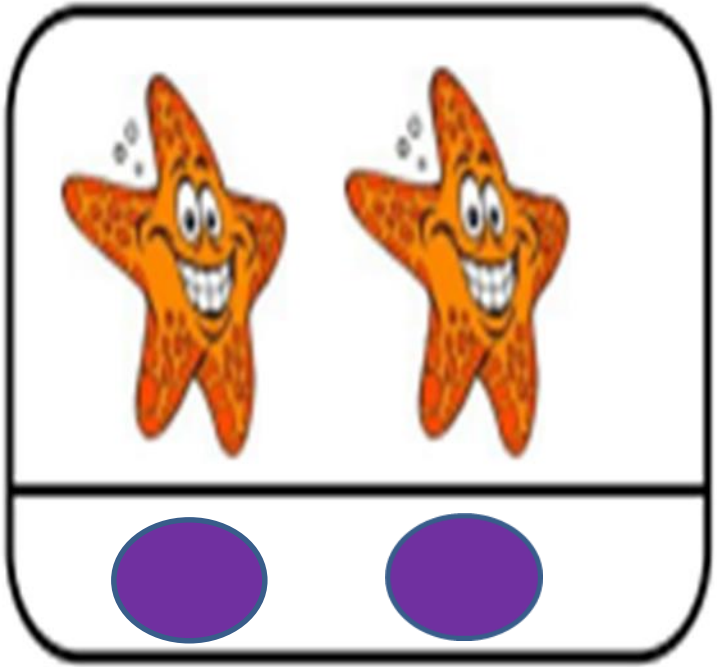

هردسته را با خط کش به تعداد انگشت مناسبش وصل کن .

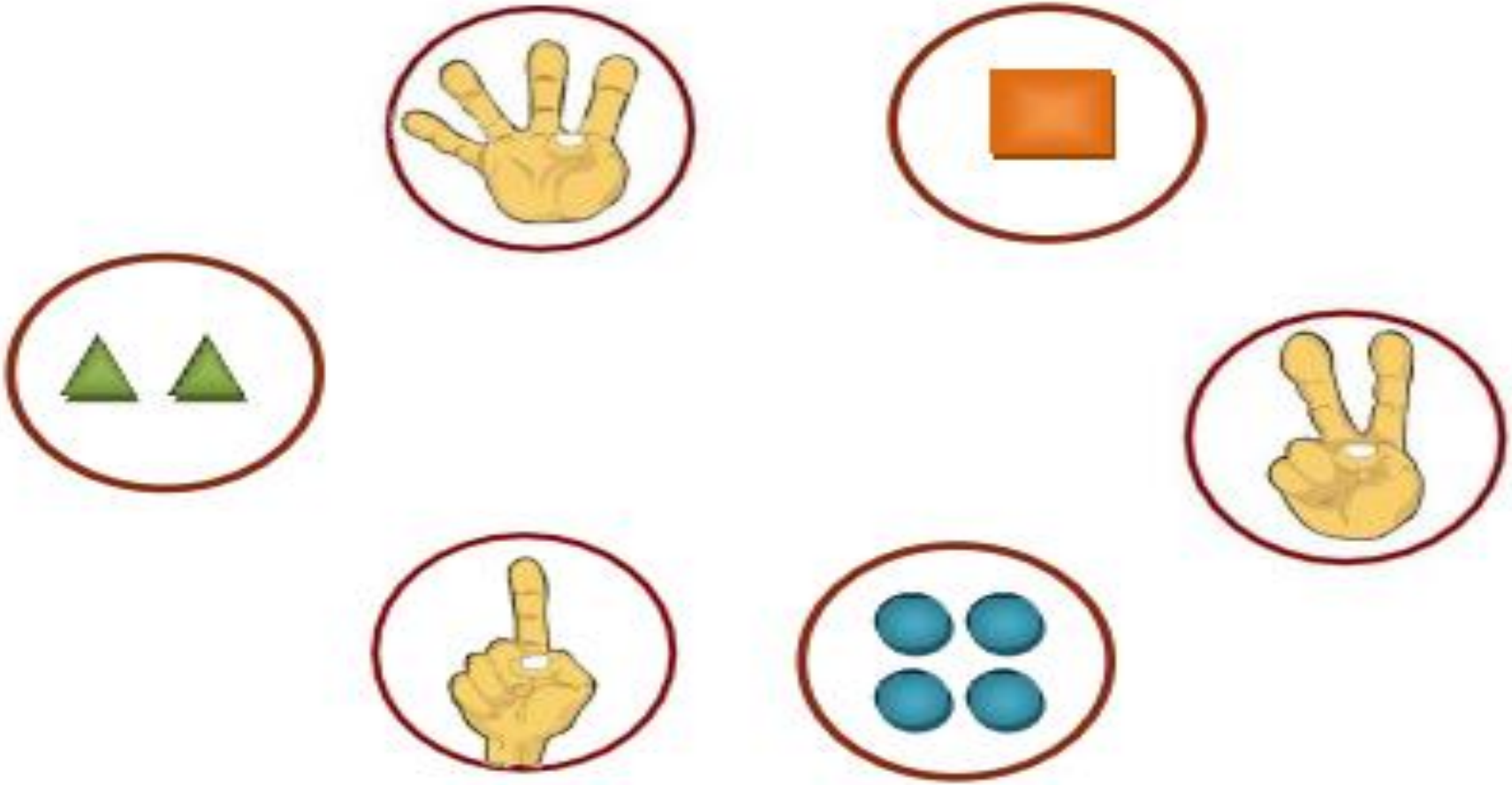

هردسته را با خط کش به تعداد انگشت مناسبش وصل کن .

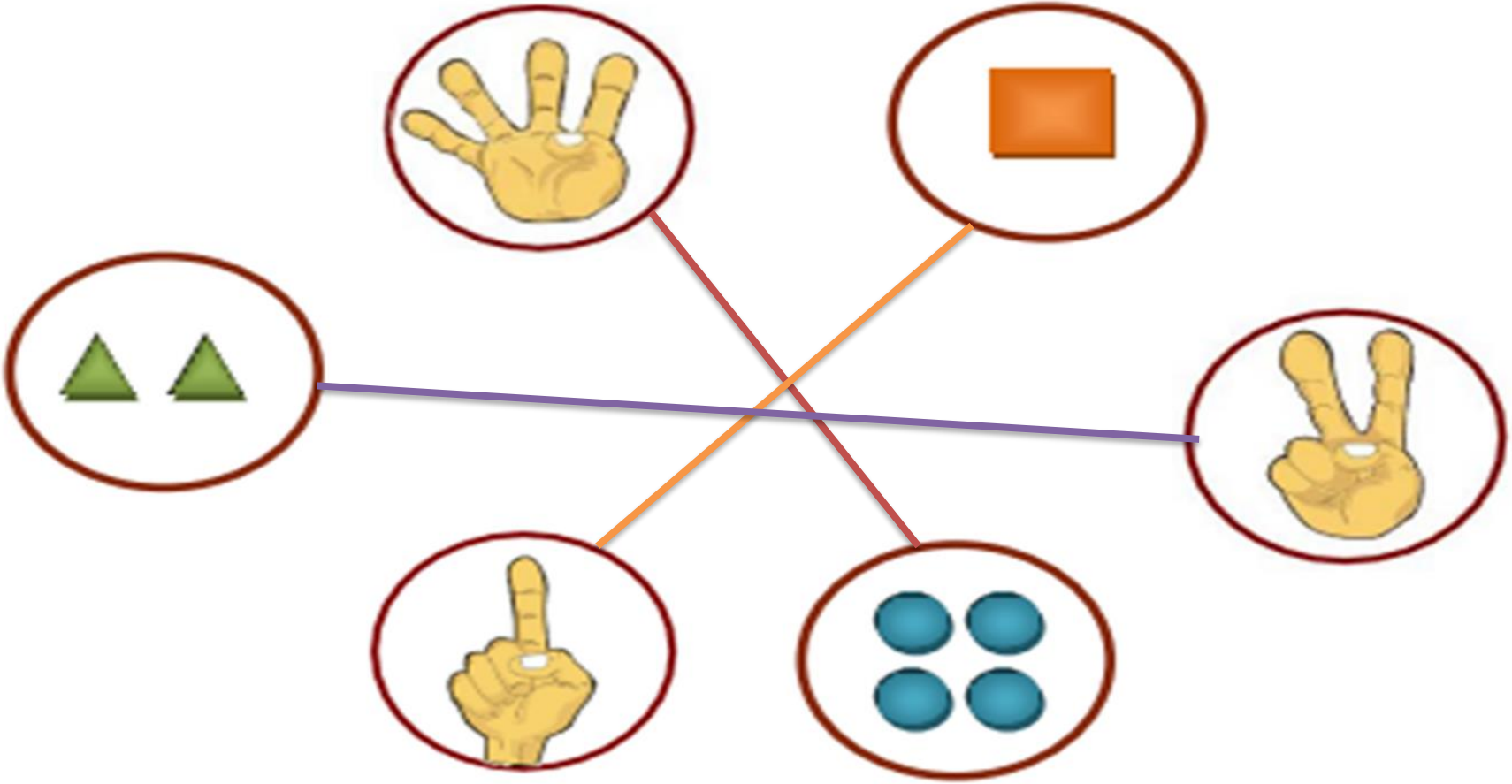

به هر دسته ۲ شکل اضافه کن و بگو چند تا می شود .

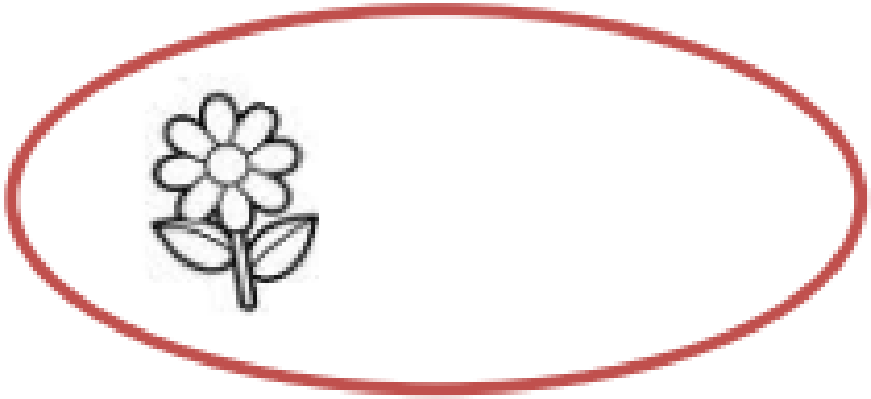

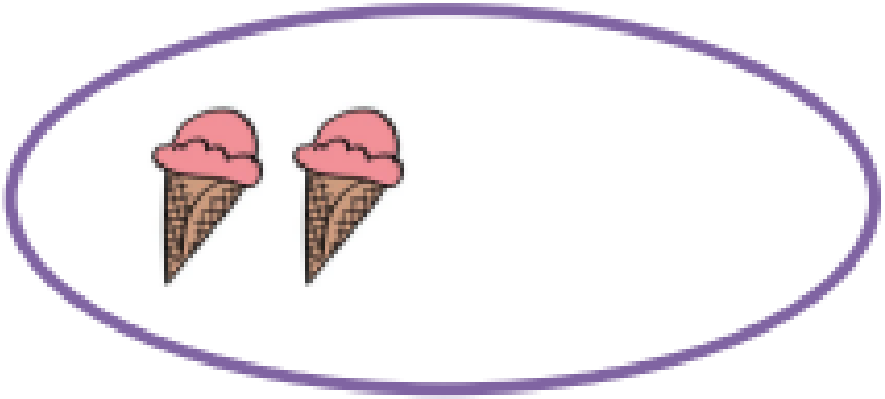

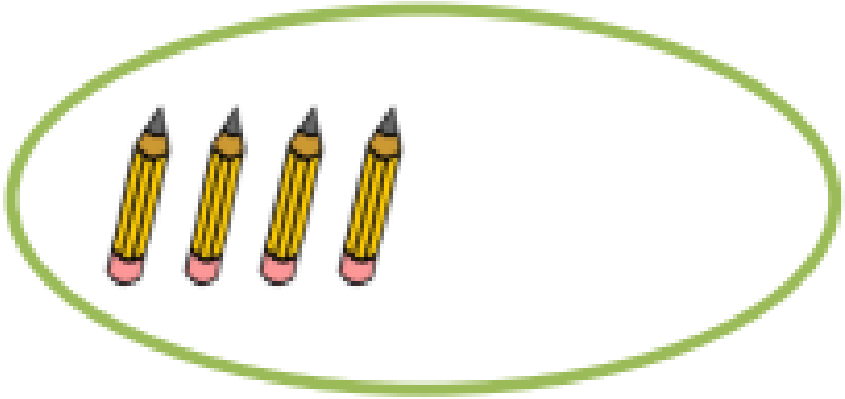

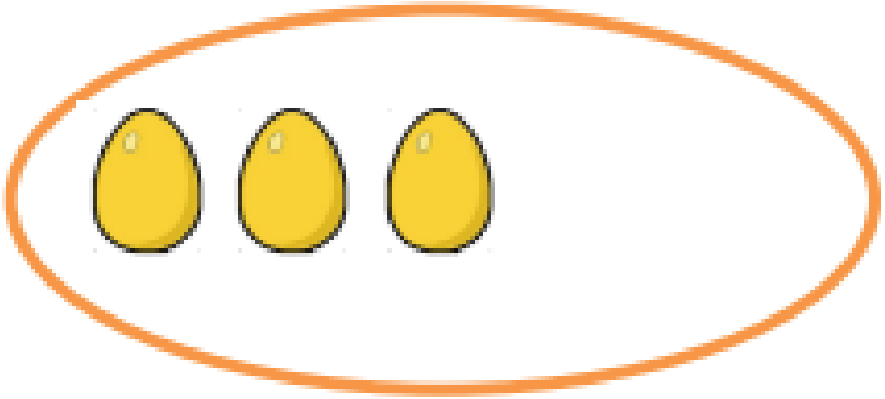

به هر دسته ۲ شکل اضافه کن و بگو چند تا می شود .

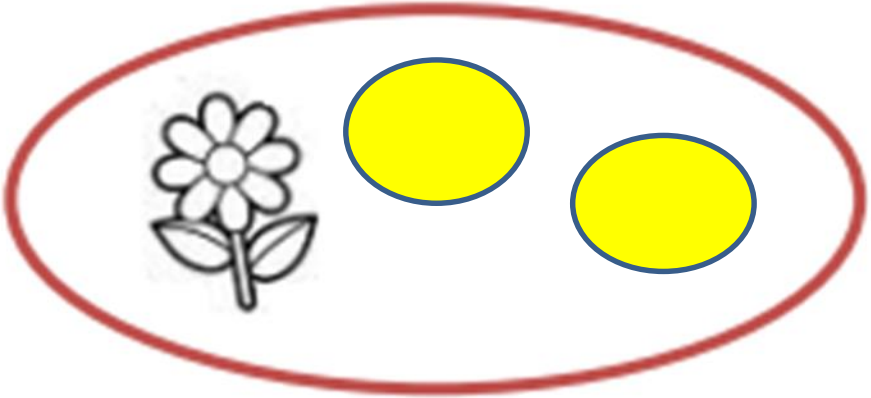

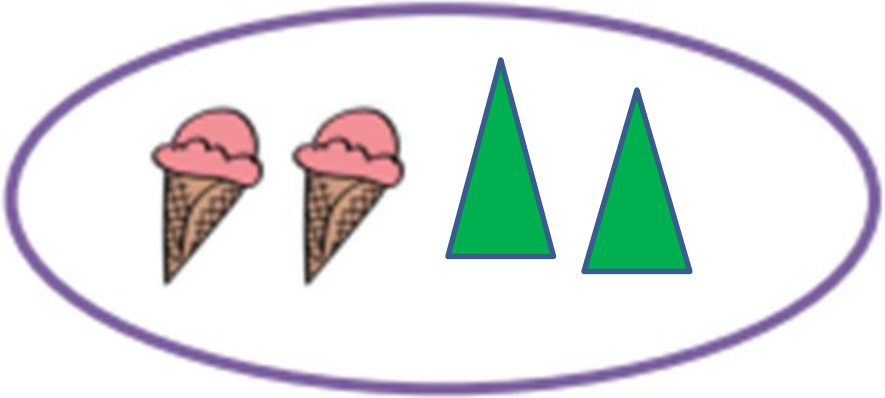

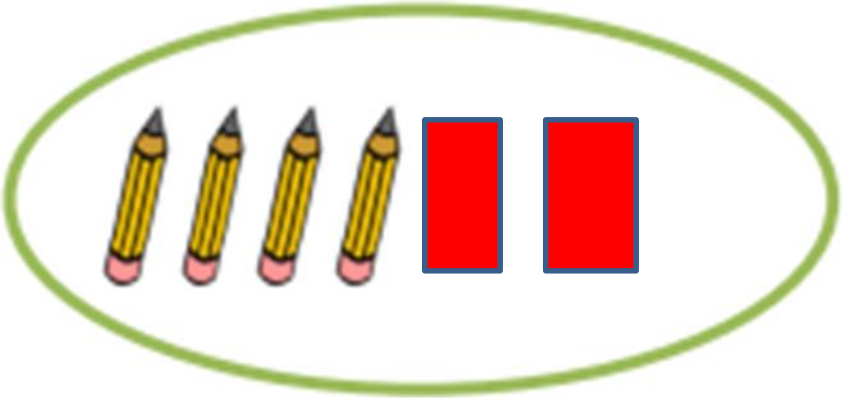

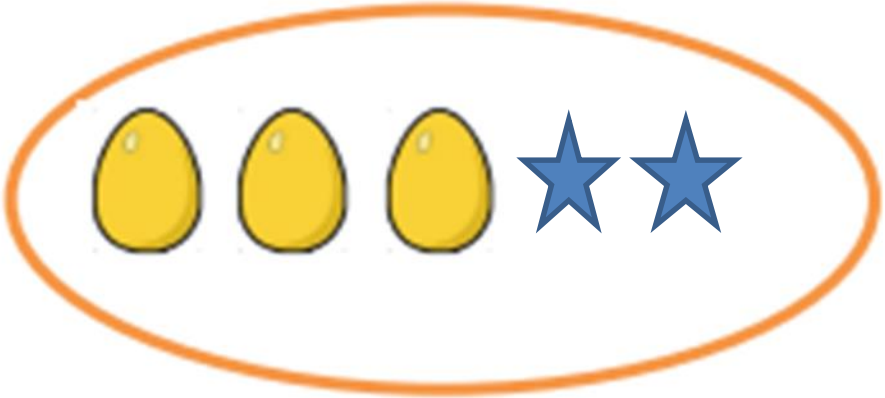

شکل های دو دسته را در یک دسته قراربده . حالا بگو روی هم چند تا می شود .

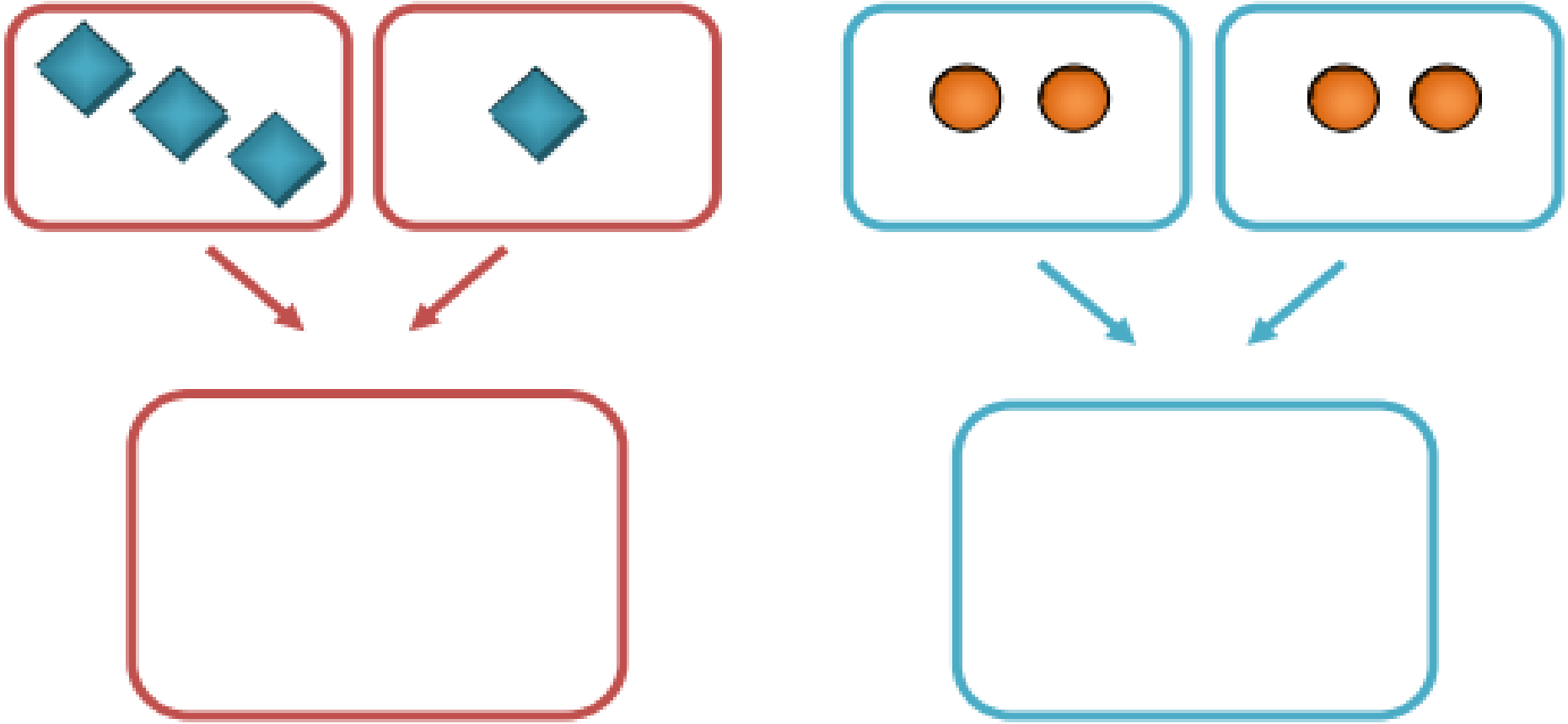

شکل های دو دسته را در یک دسته قرارپده . حالا بگو روی هم چند تا می شود .

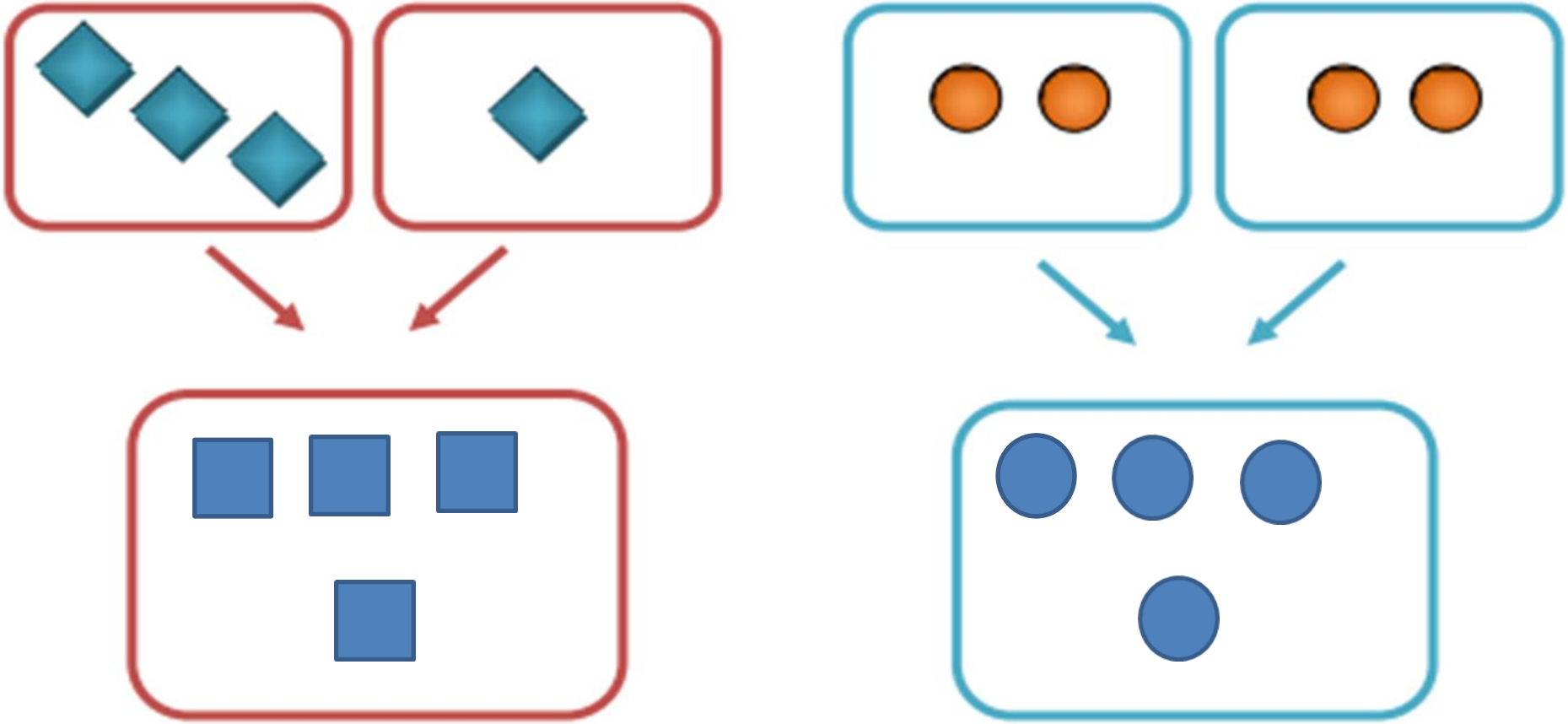

الگو را ادامه بده.

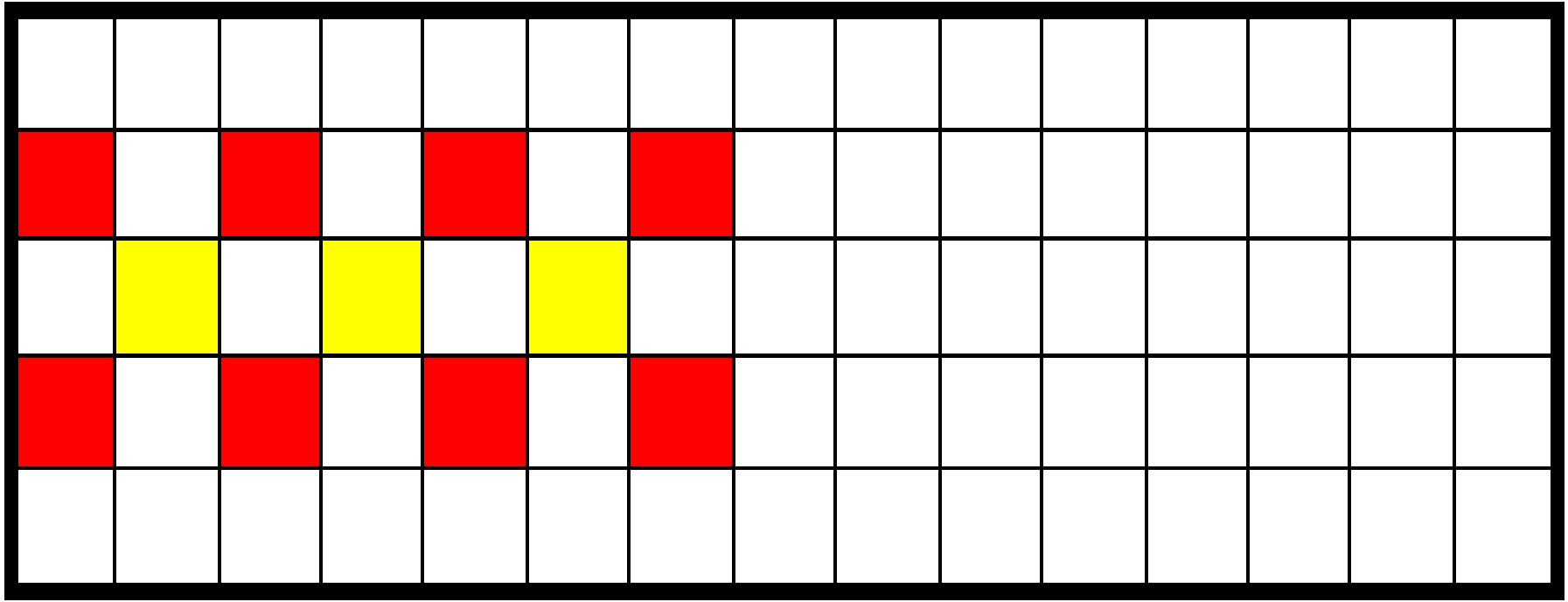

الگو را ادامه بده.

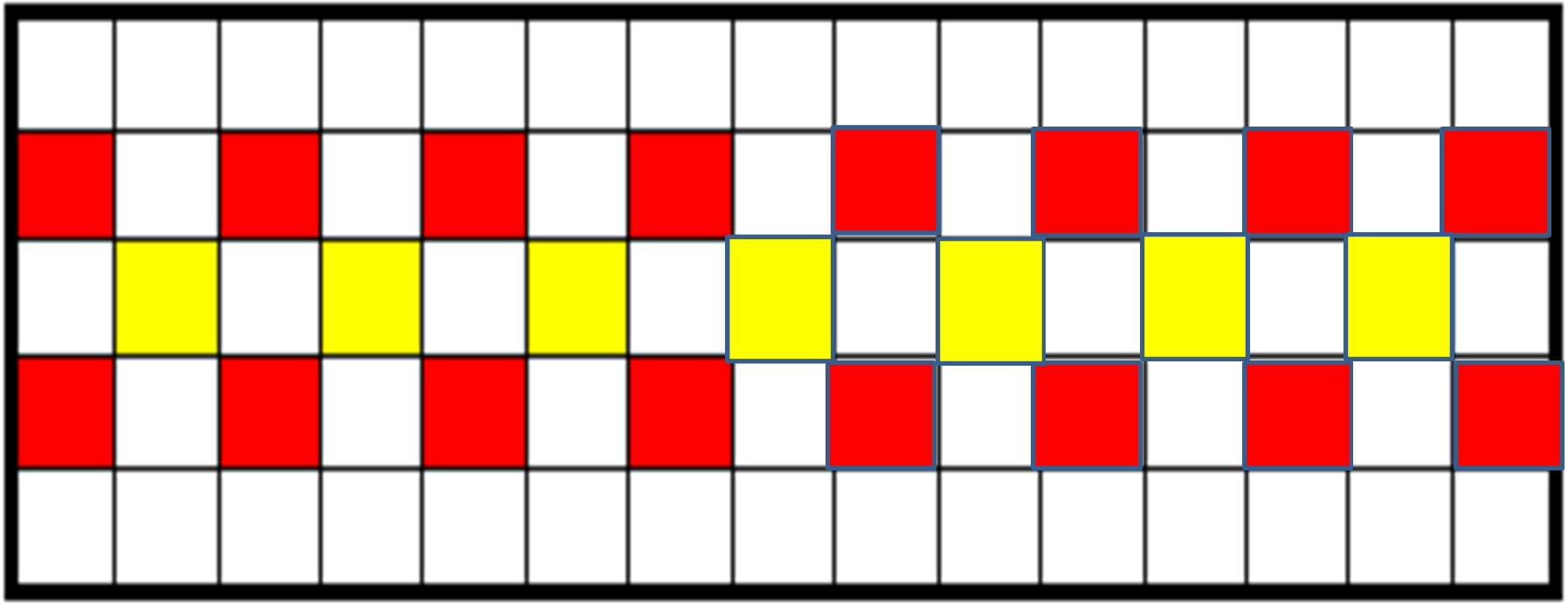

به تعداد گوشه های هر شکل داخل آن ها دایره بکش .

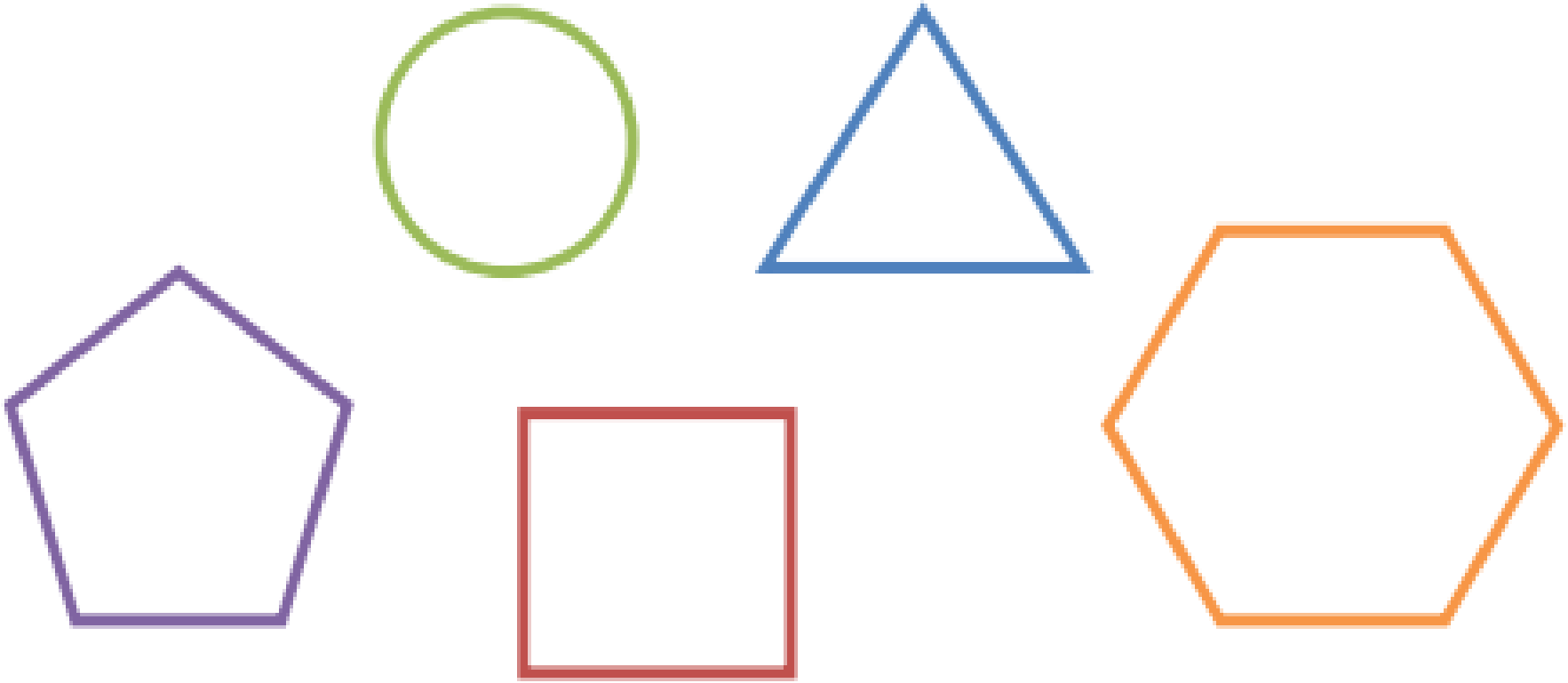

به تعداد گوشه های هر شکل داخل آن ها دایره بکش .

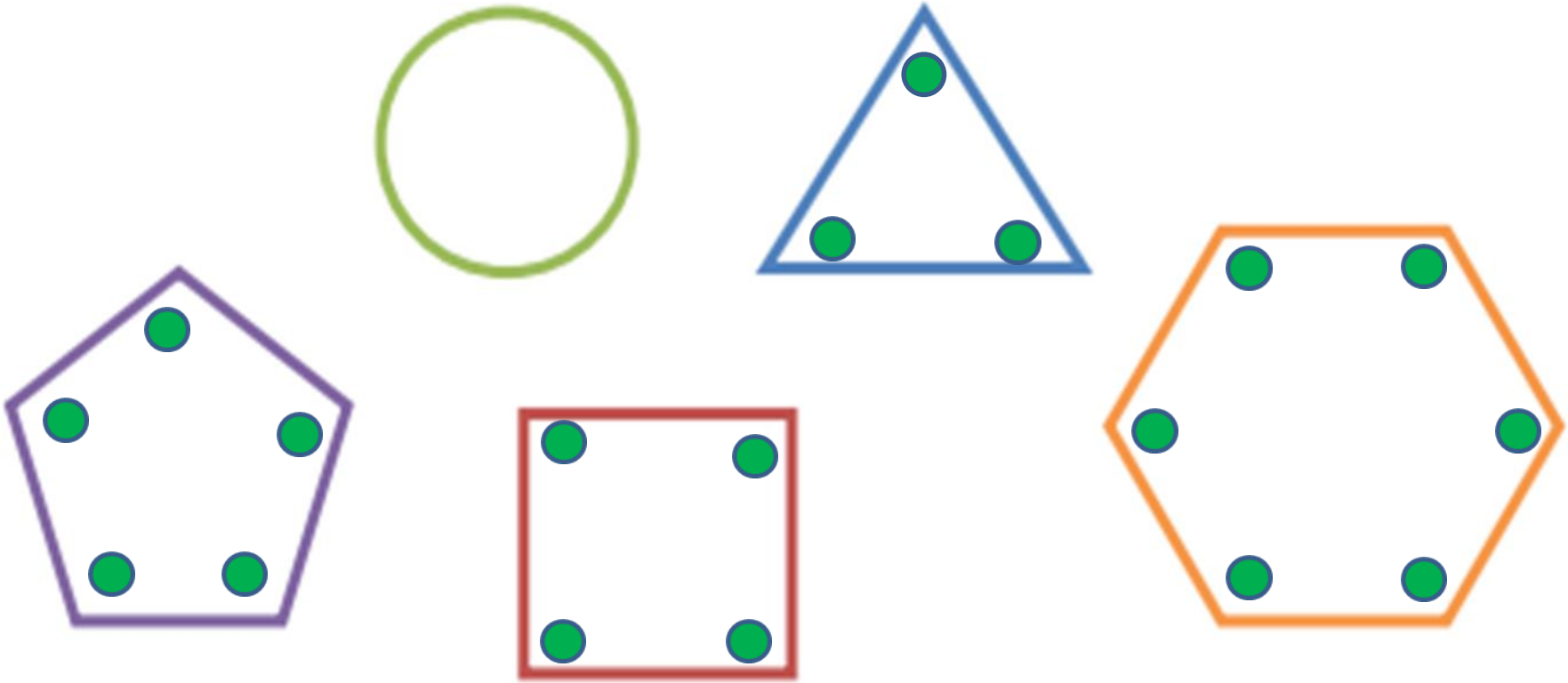

مانند نمونه به تعداد هر شکل چوب خط بگذار و خانه ها را رنگ کن .

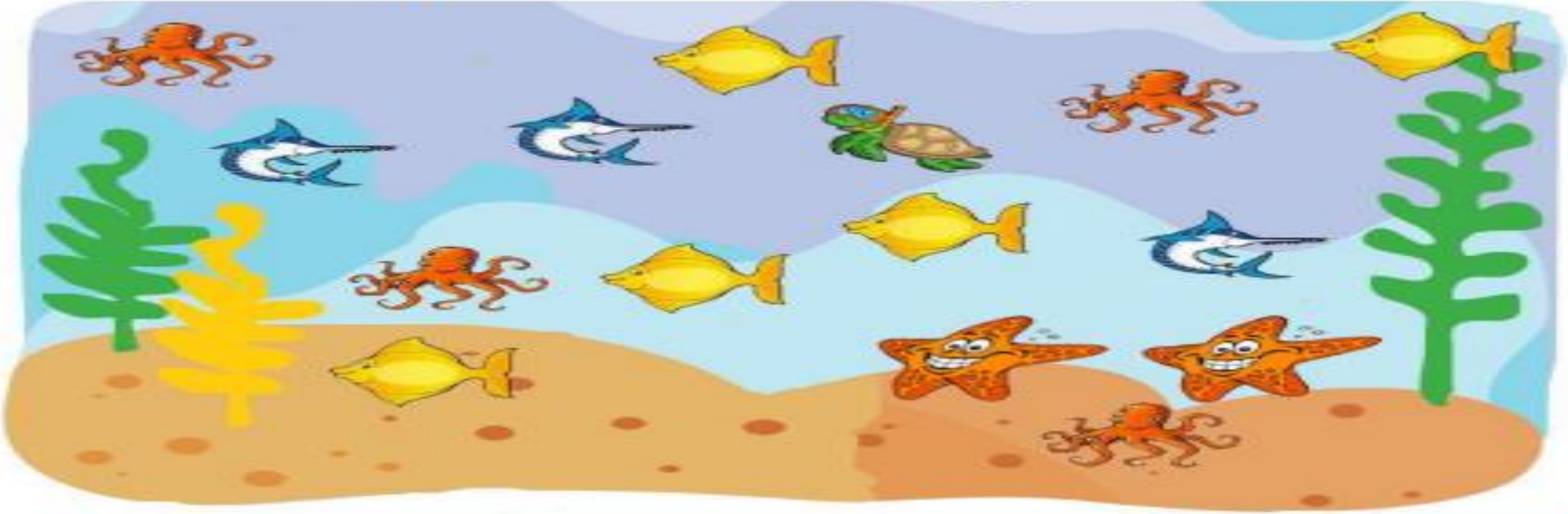

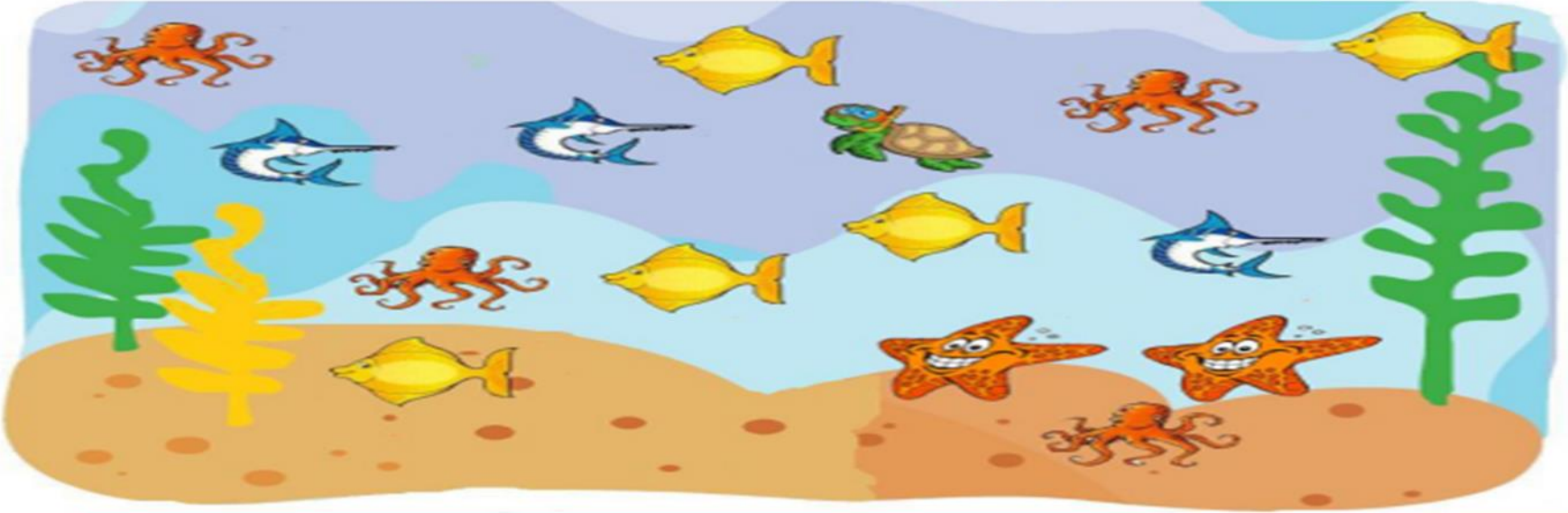

مانند نمونه به تعداد هر شکل چوب خط بگذار و خانه ها را رنگ کن .

///
/ /
/
////
////

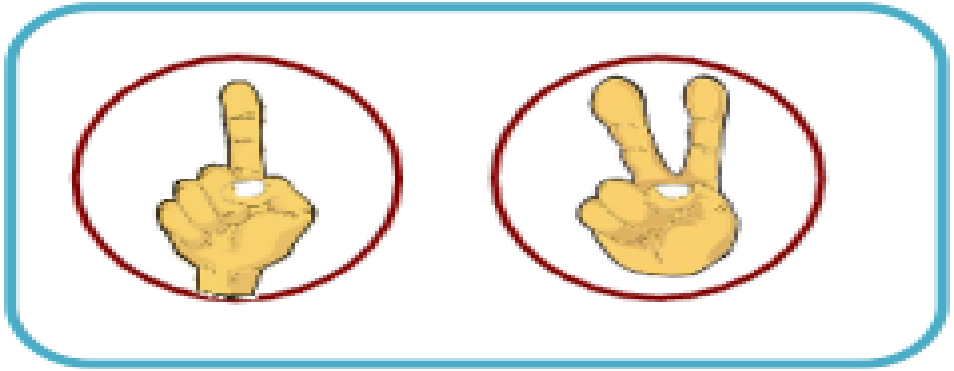

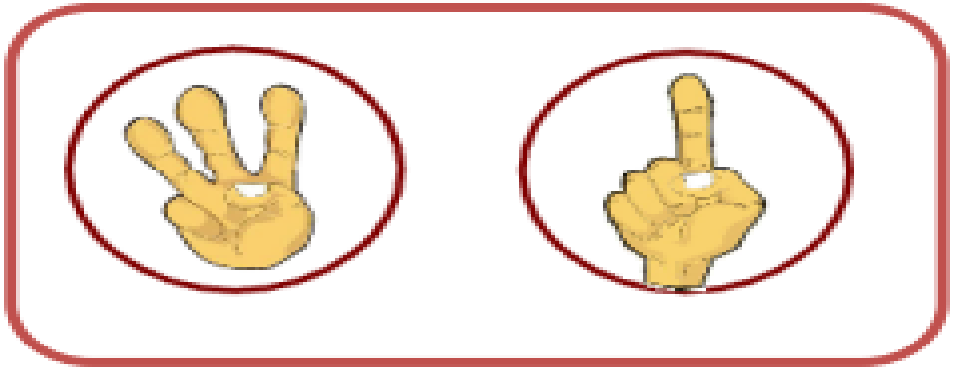

ابتدا عددی که هر دست نشان می دهد را با هر دو دست خود نشان بده . سپس انگشتان باز سمت چپ را یکی یکی بسته و به جای آن انگشتان دست راست را باز کن .

حالا به تعداد کل انگشتان باز شده چوب خط بکش .

ابتدا عددی که هر دست نشان می دهد را با هر دو دست خود نشان بده . سپس انگشتان باز سمت چپ را یکی یکی بسته و به جای آن انگشتان دست راست را باز کن . حالا به تعداد کل انگشتان باز شده چوب خط بکش .

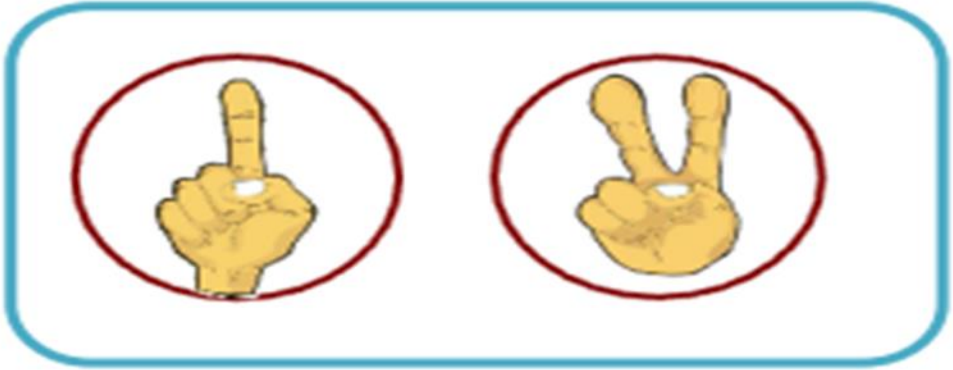

///

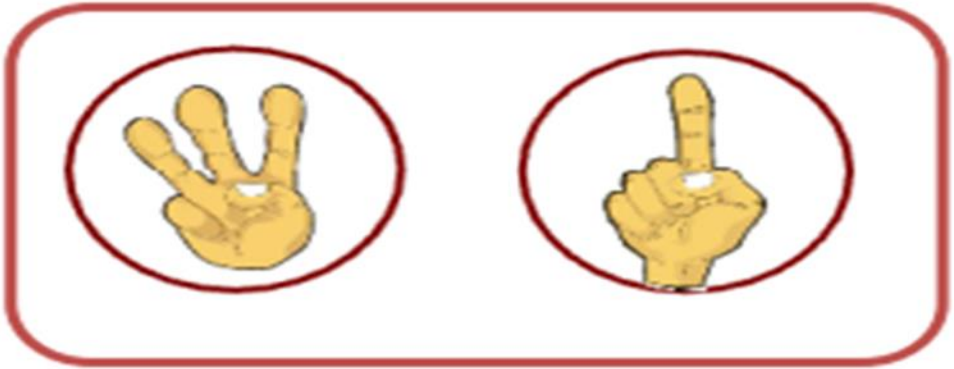

////

با کشیدن چوب خط حساب کن شکل های سمت راست و چپ با هم چند تا هستند .

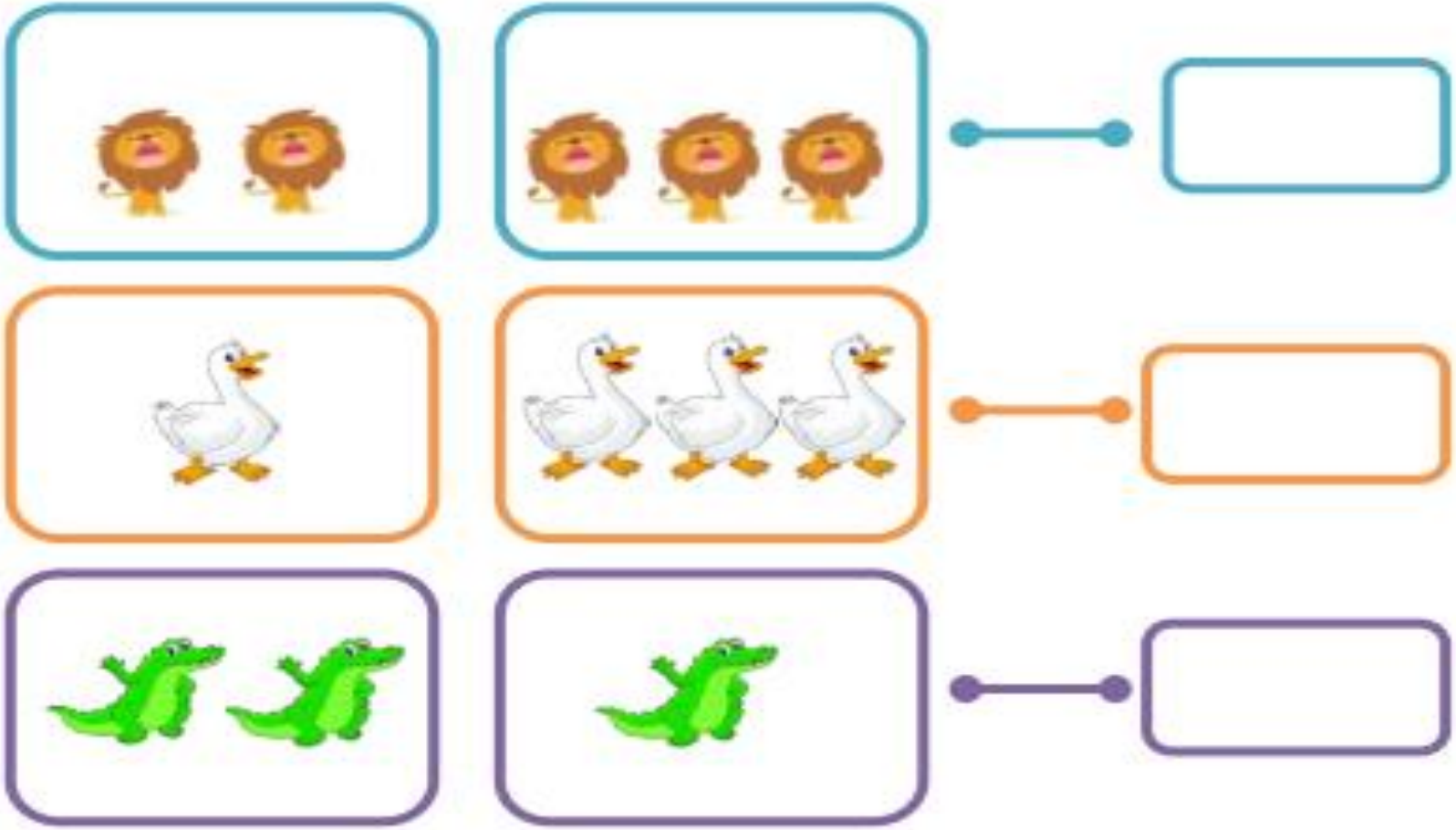

با کشیدن چوب خط حساب کن شکل های سمت راست و چپ با هم چند تا هستند .

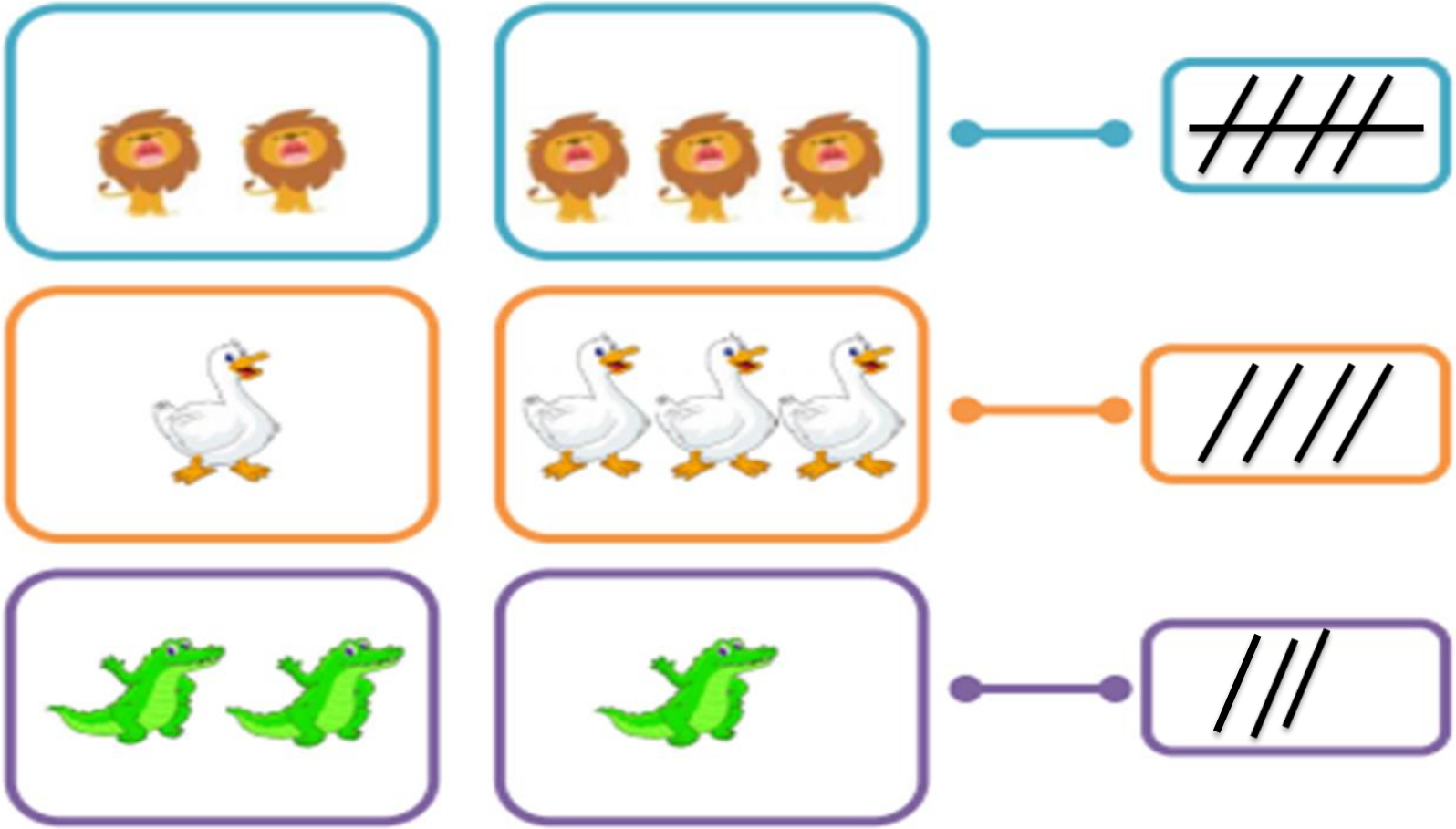

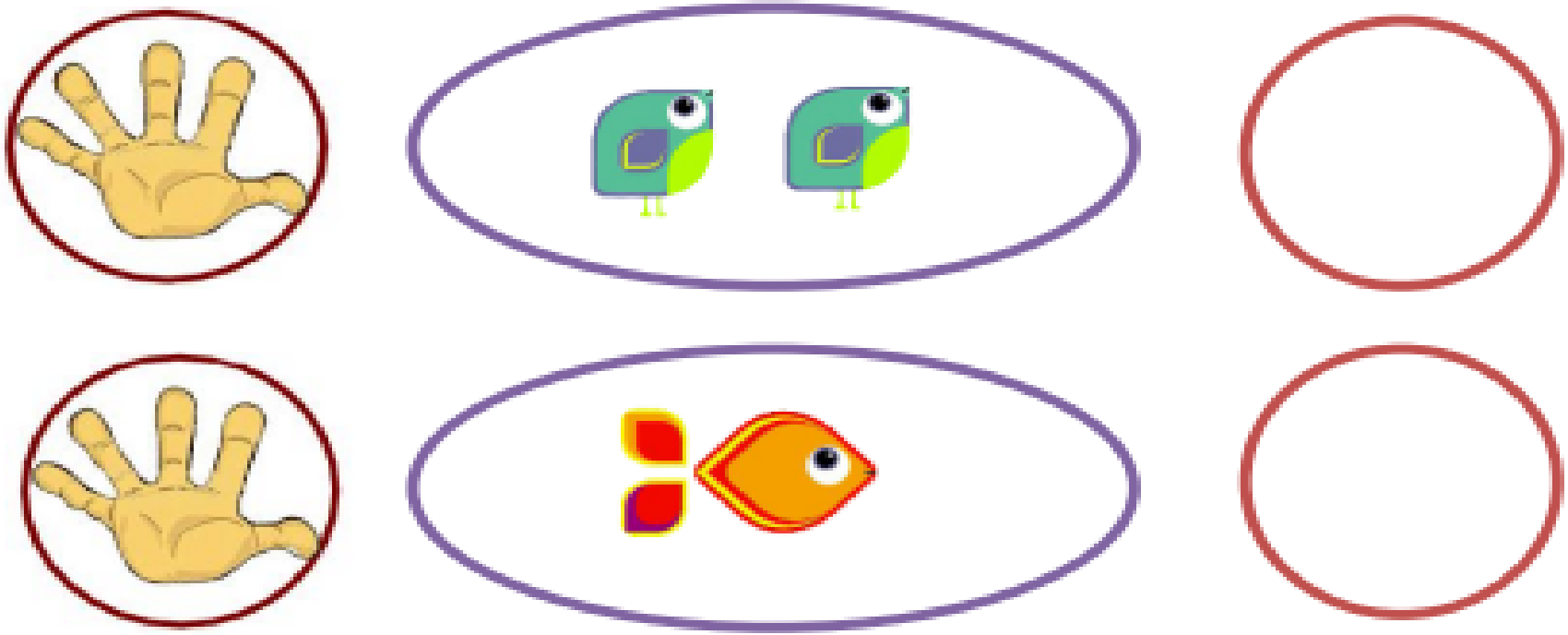

انگشتان یک دست را باز کن .به تعداد شکل ها انگشتان خود را ببند و به تعداد انگشتان باقی مانده چوب خط بکش .

انگشتان یک دست را باز کن .به تعداد شکل ها انگشتان خود را ببند و به تعداد انگشتان باقی مانده چوب خط بکش .

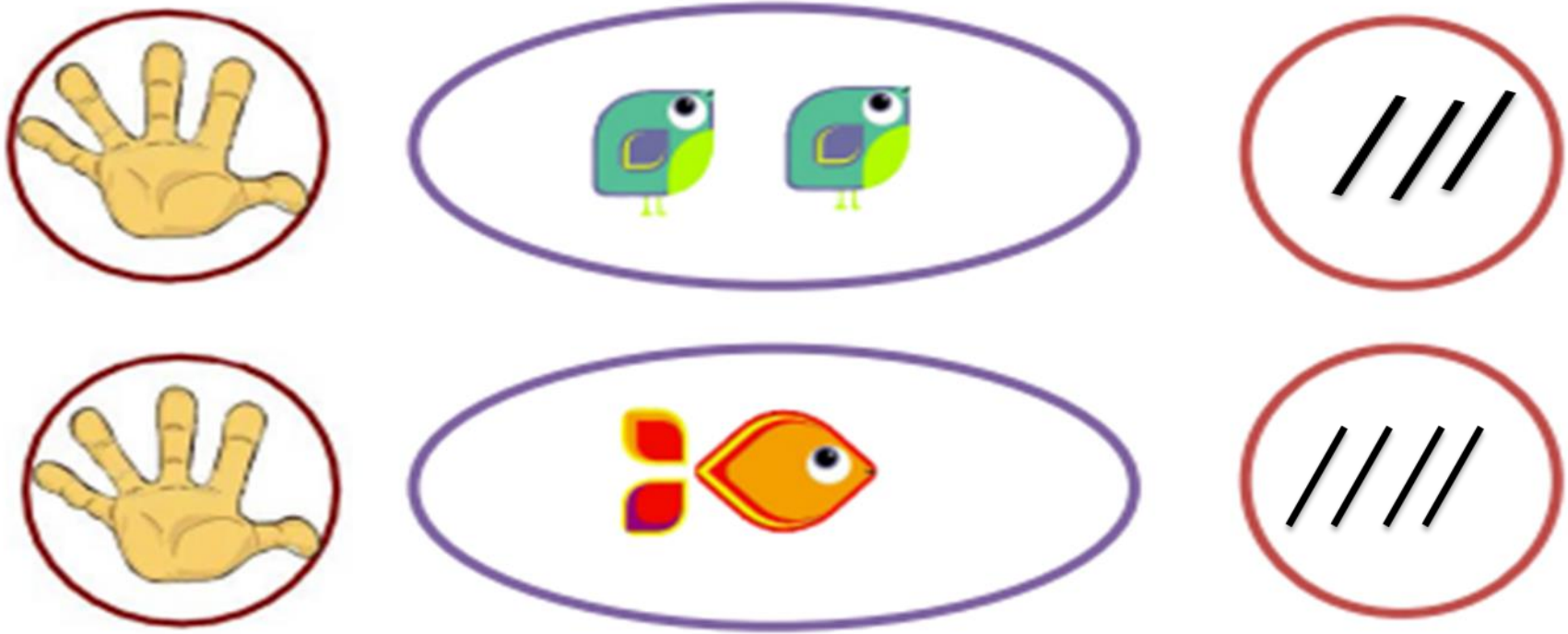

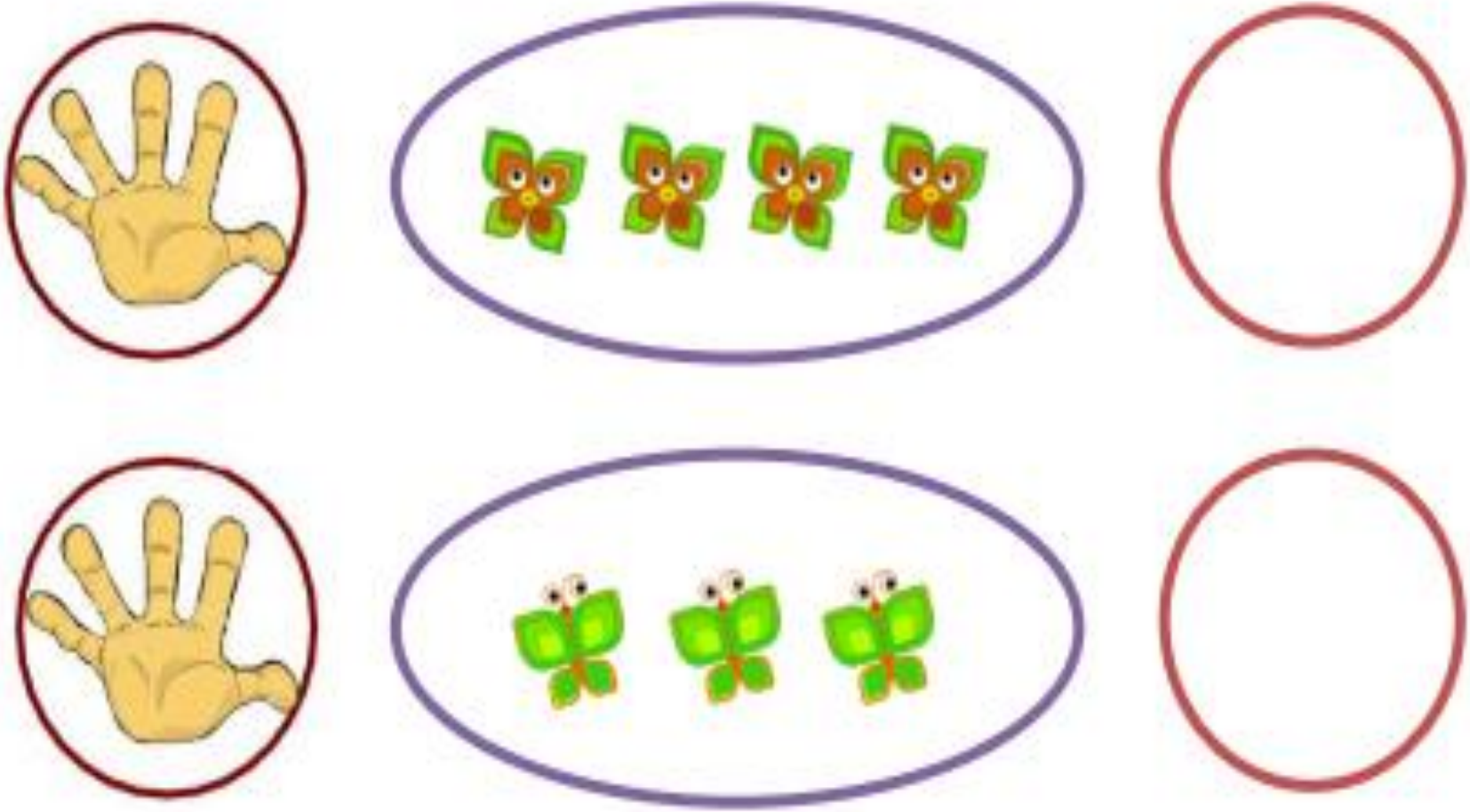

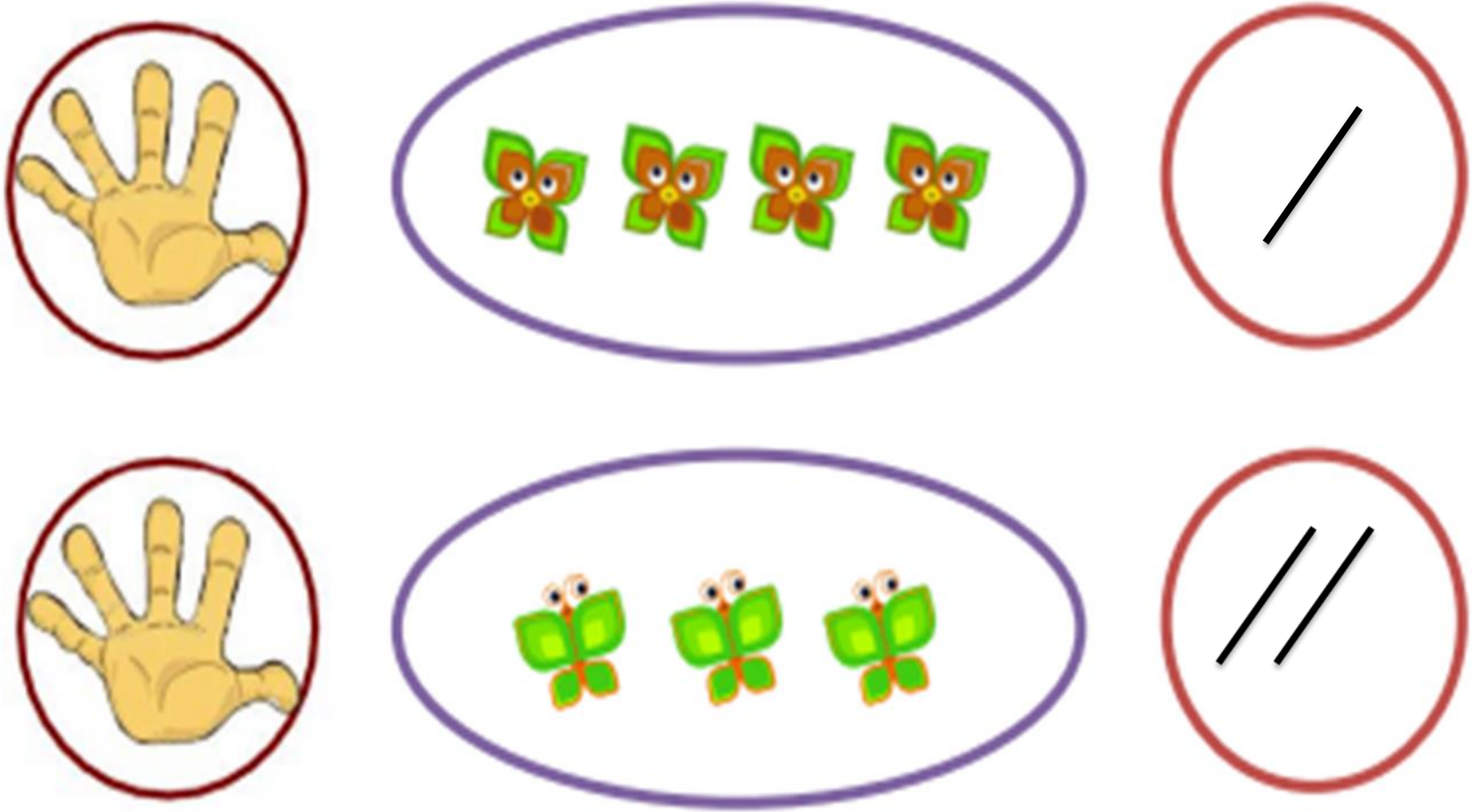

فرزندم حباب های هر ماهی را با توجه به الگو رنگ بزن .

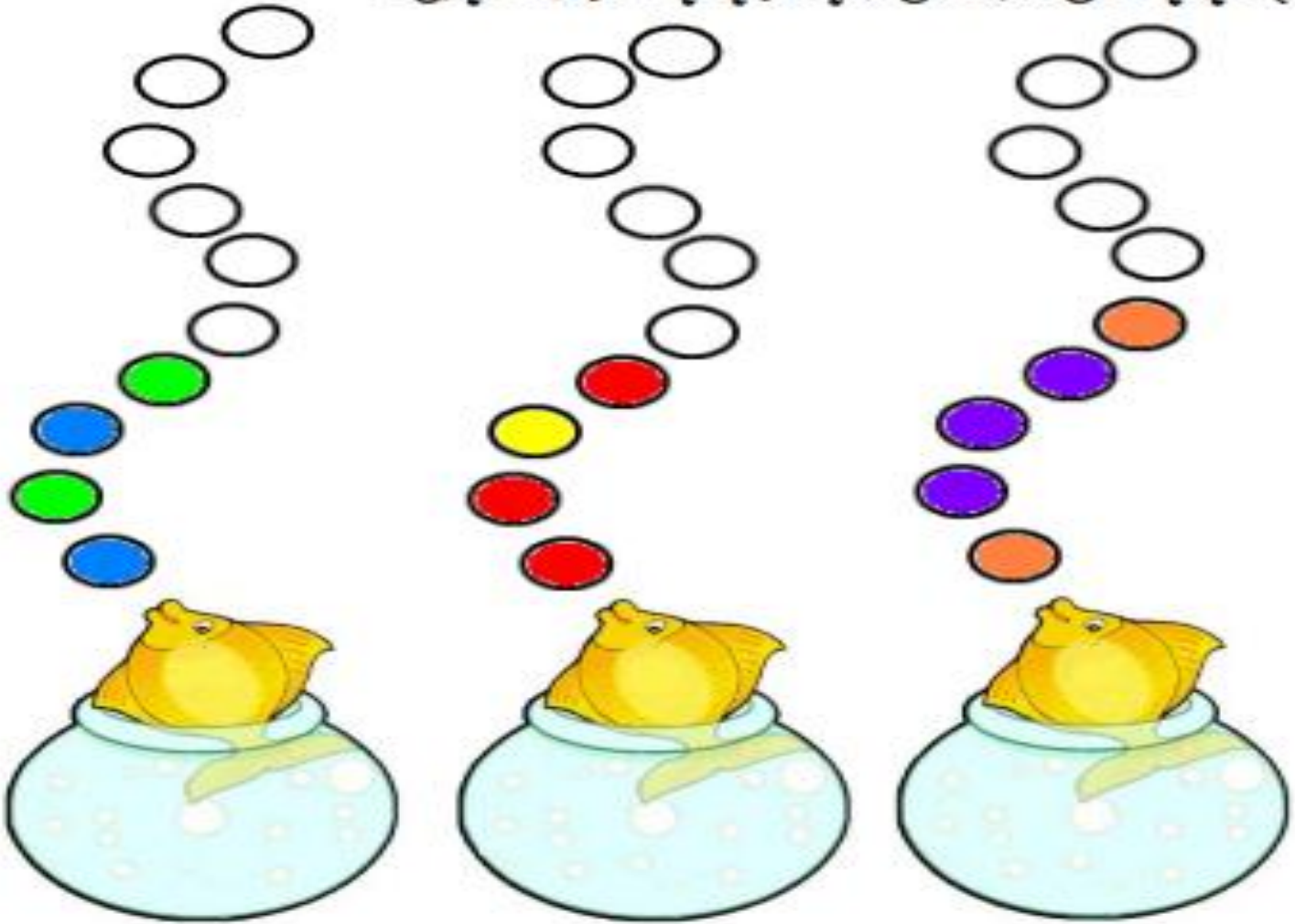

فرزندم حباب های هر ماهی را با توجه به الگو رنگ بزن .

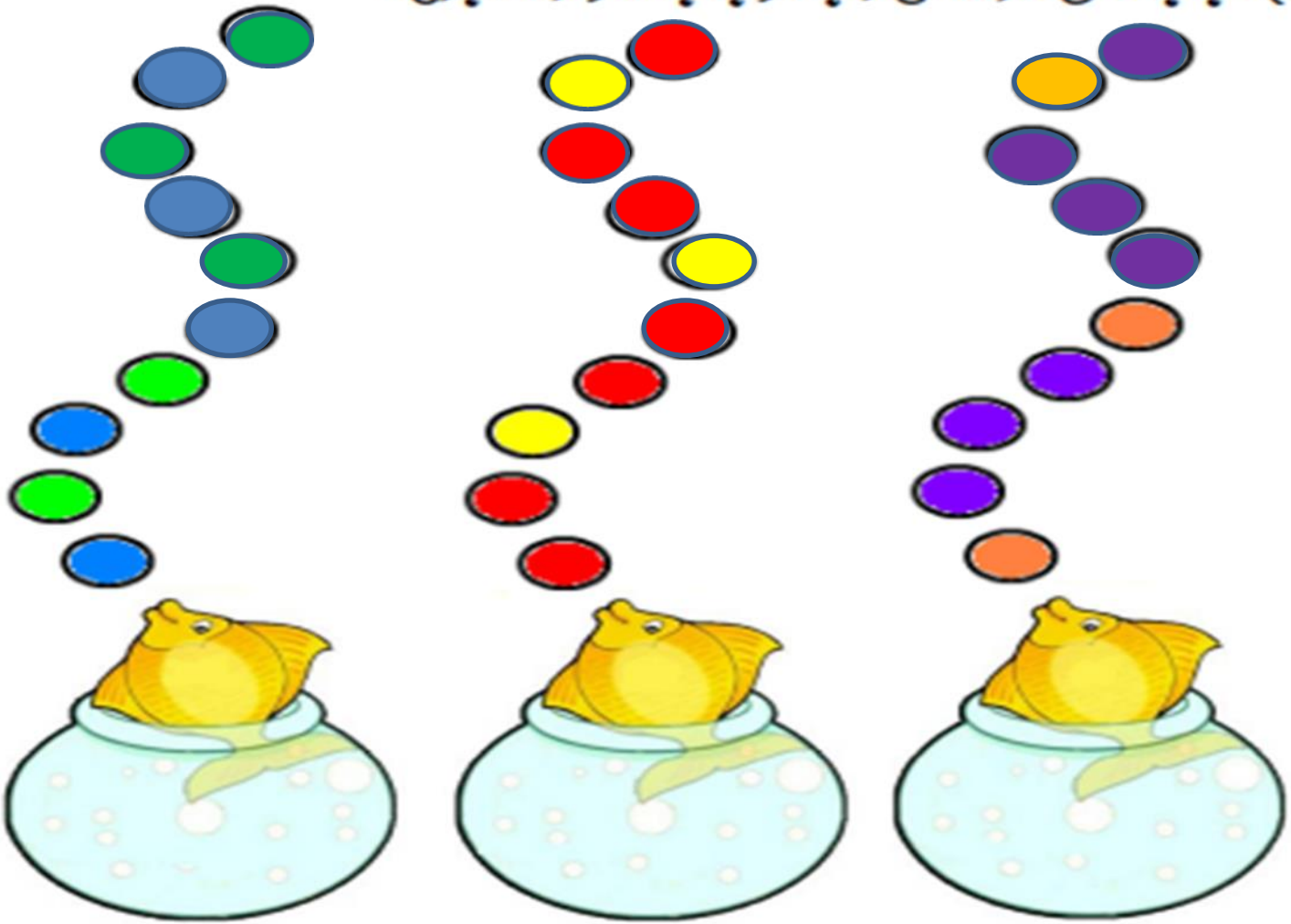

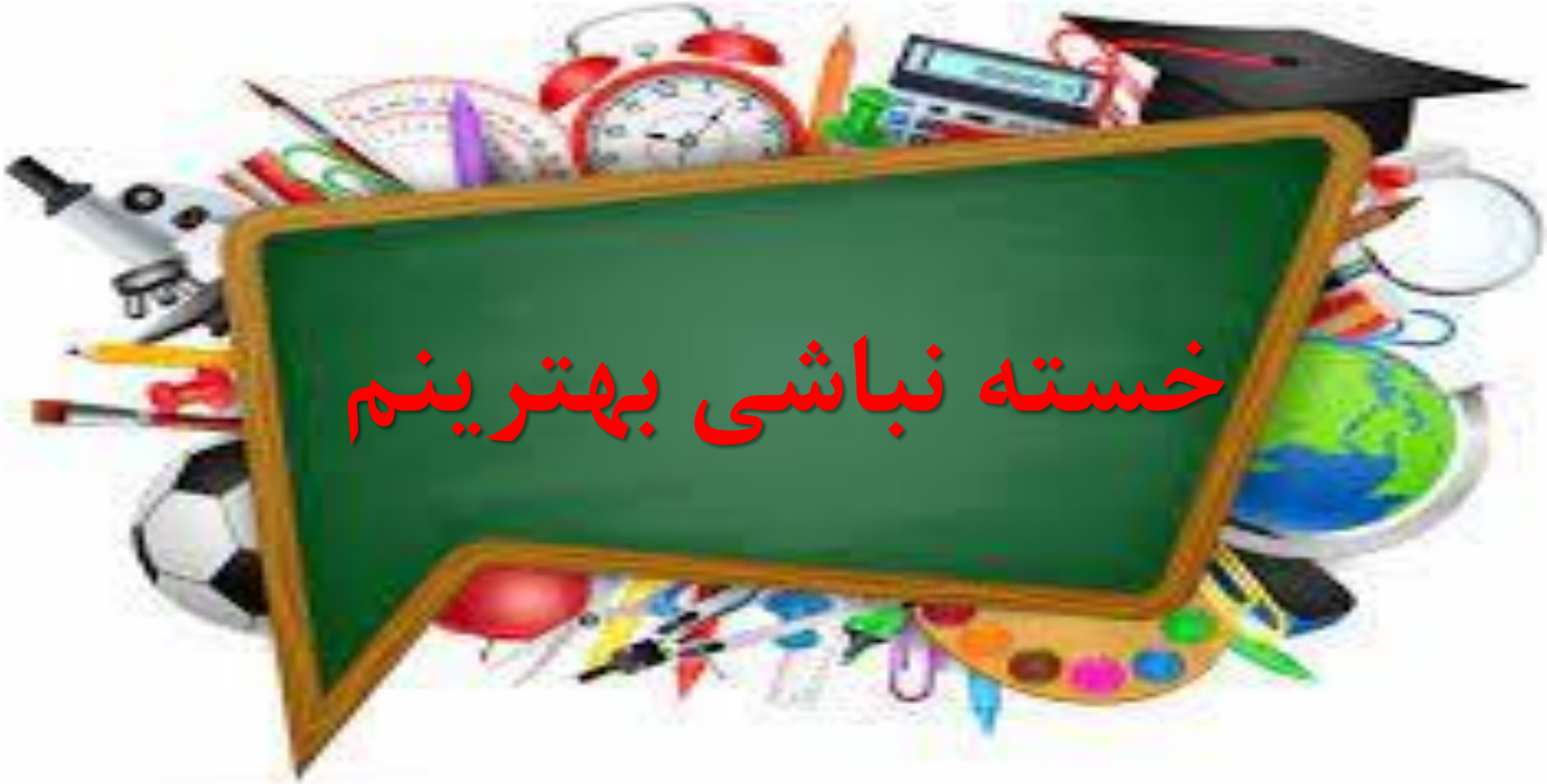
خسته نباشی بهترینم