علوی
مدارس هزاره سوم

به نام خداوند جان آفرین

حکیم سخن در زبان آفرین

درس ریاضی

تم 9

علـــوی
مدارس هزاره سوم

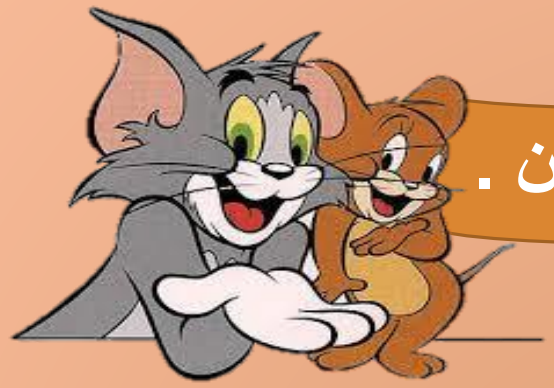

دو نیمه ی مثل هم را به هم وصل کن .

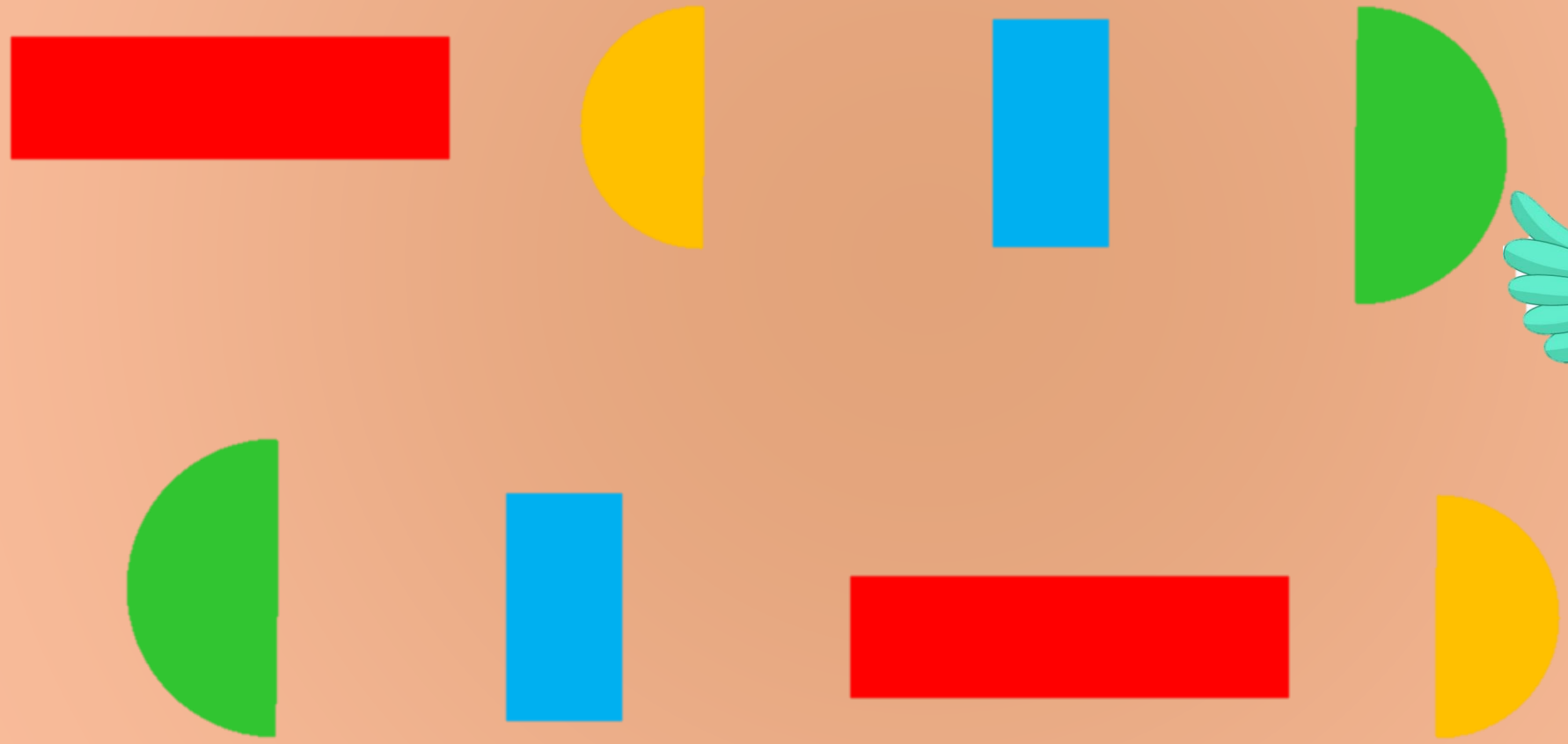

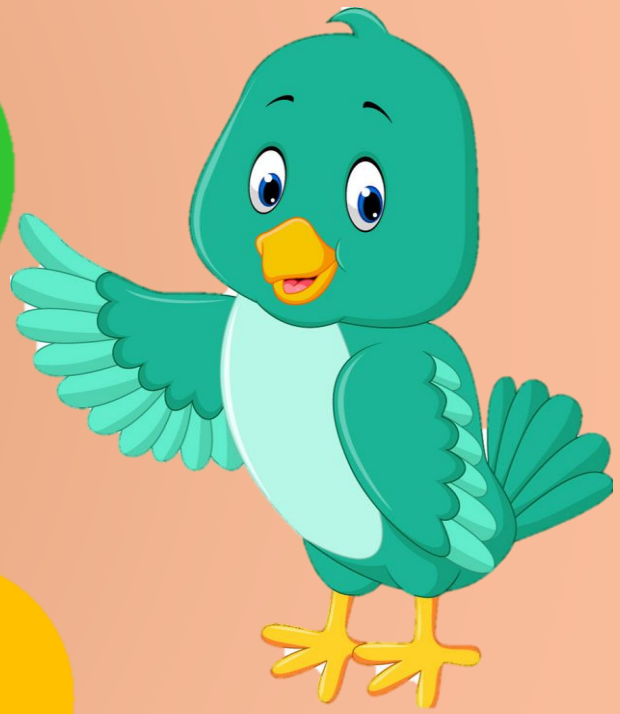

علوی
مدارس هزاره سوم

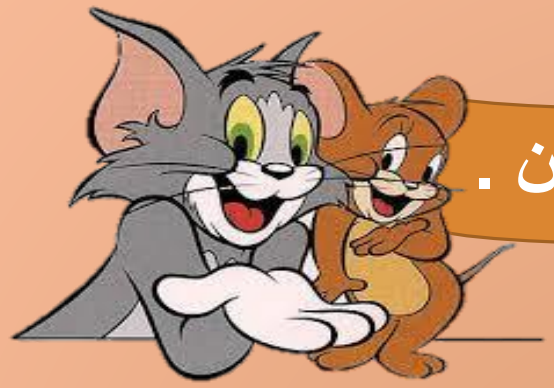

دو نیمه ی مثل هم را به هم وصل کن .

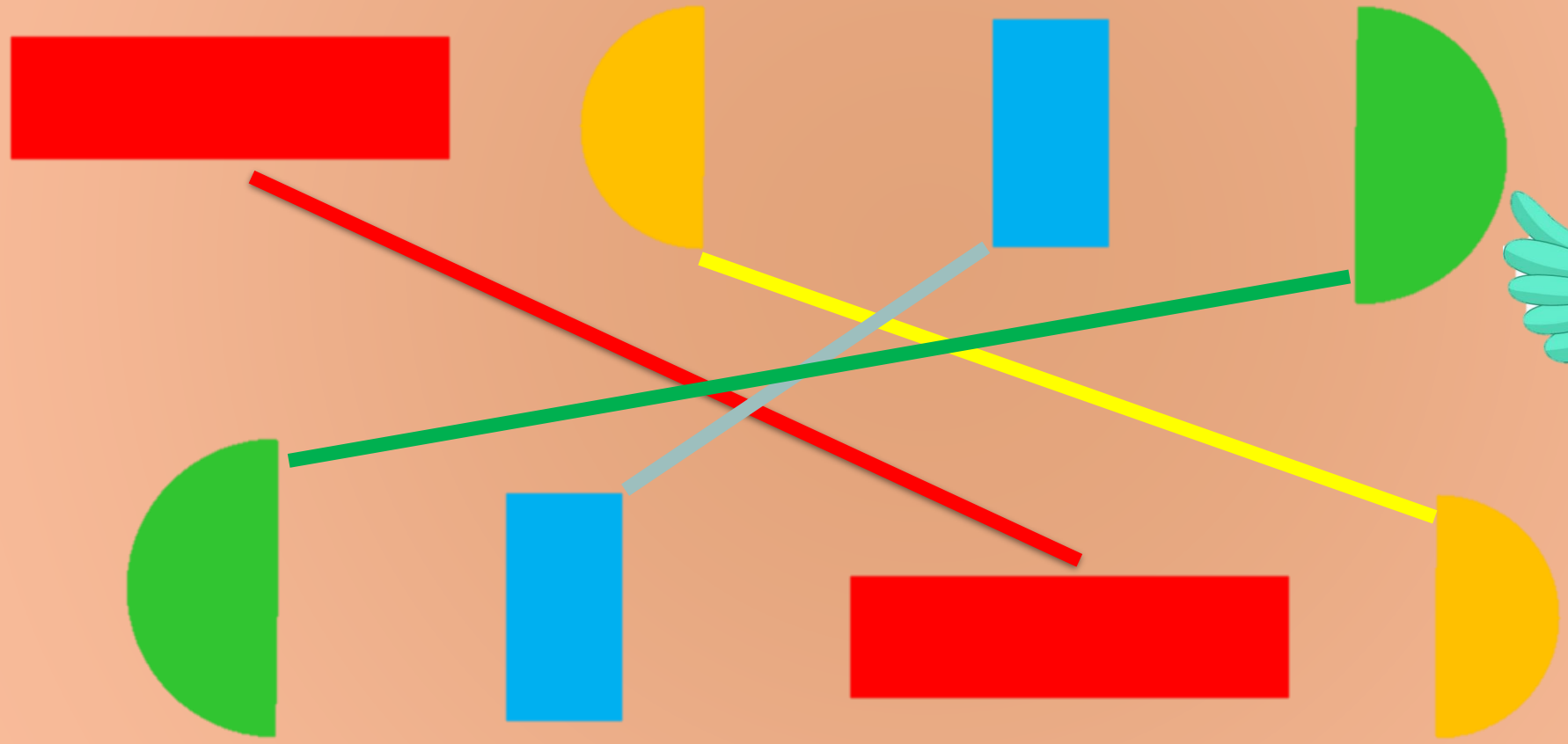

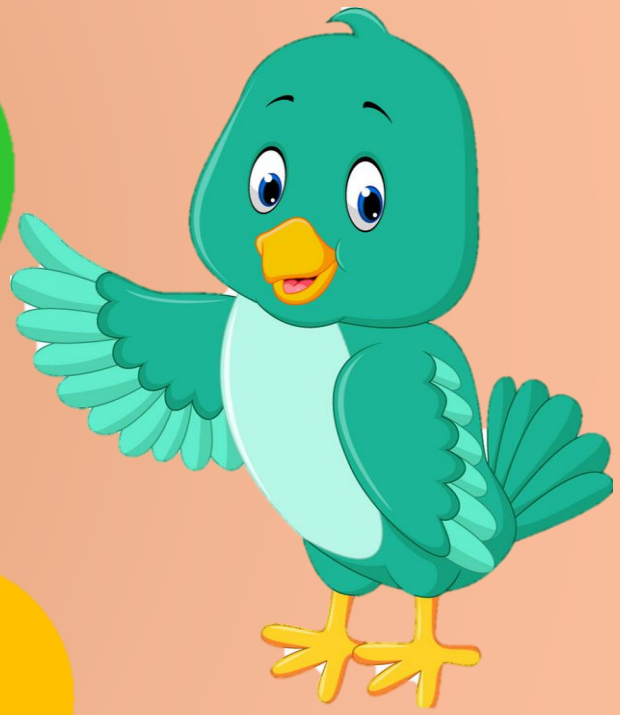

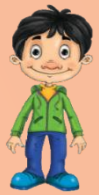

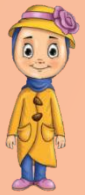

علوی
مدارس هزاره سوم

نیمه دیگر هر شکل را مثل نیمه ی رنگ شده رنگ کن .

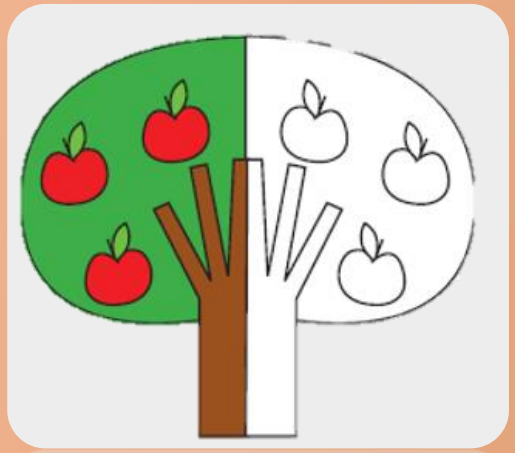

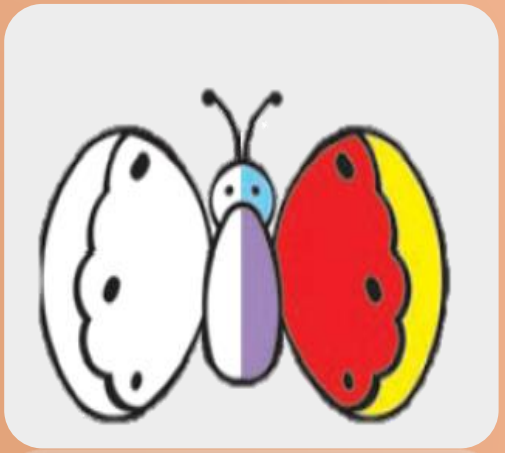

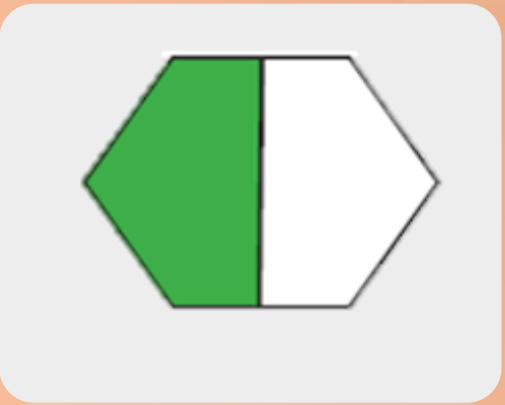

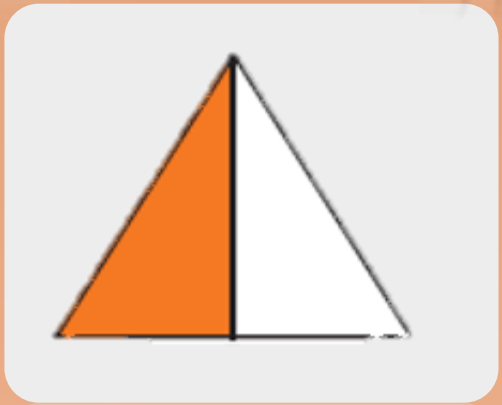

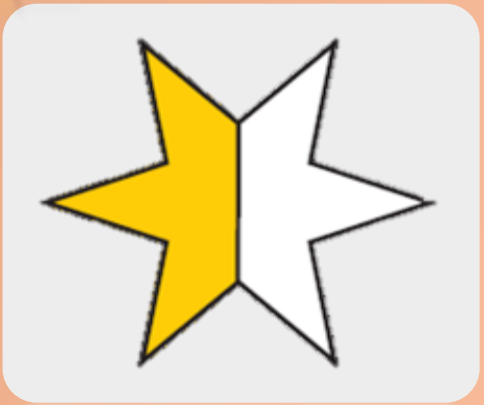

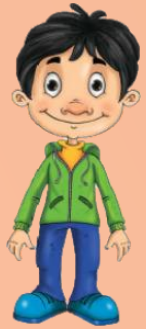

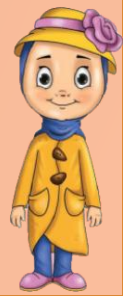

علوی
مدارس هزاره سوم

نیمه دیگر هر شکل را مثل نیمه ی رنگ شده رنگ کن .

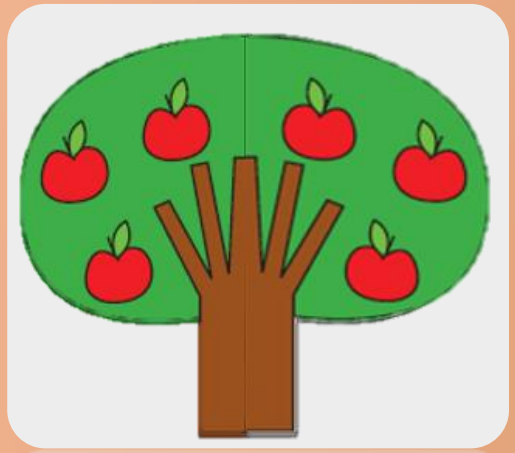

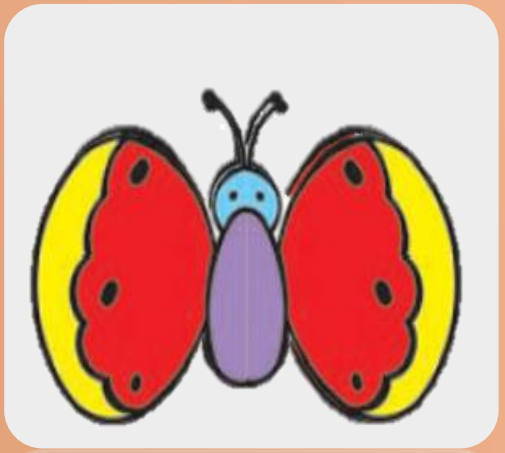

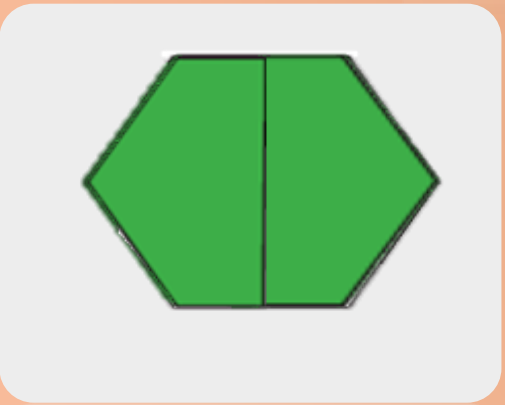

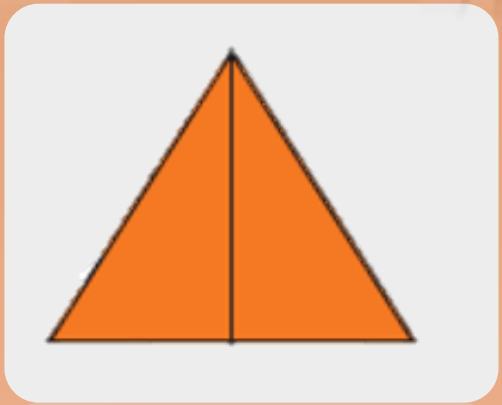

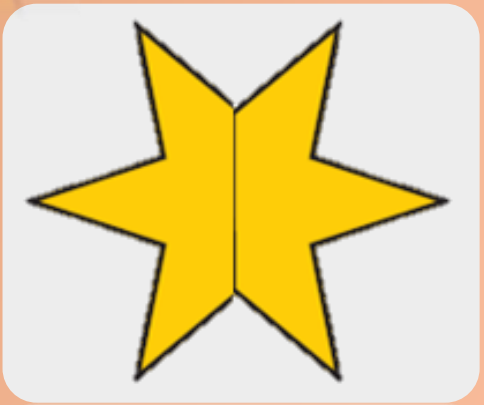

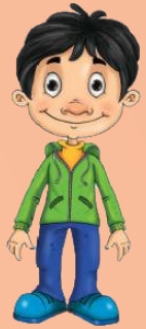

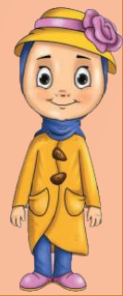

علوی
مدارس هزاره سوم

الگو را مانند نمونه ادامه بده .

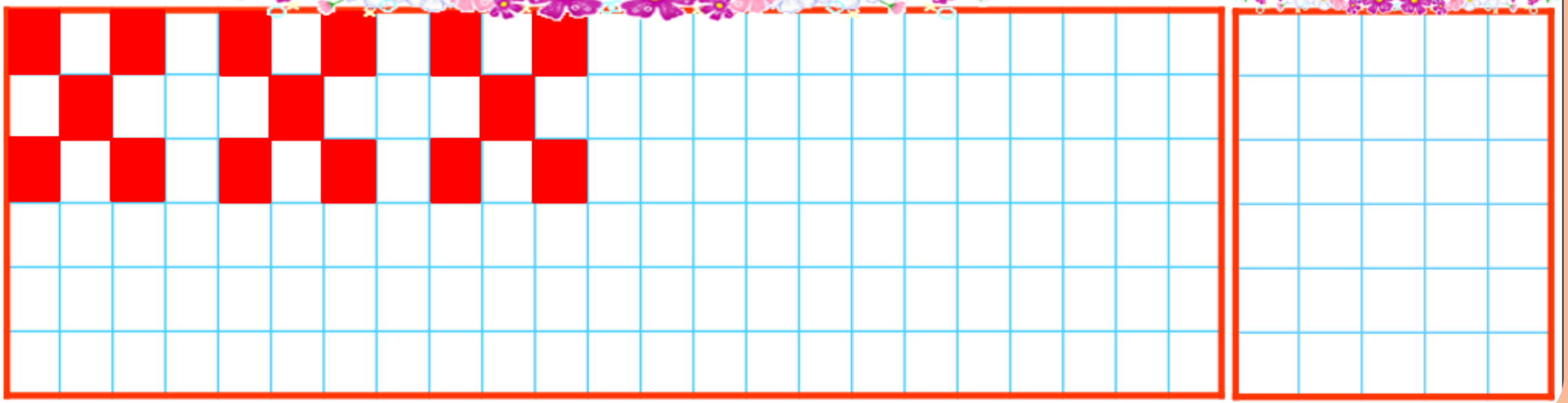

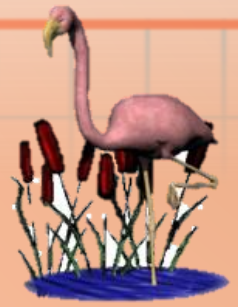

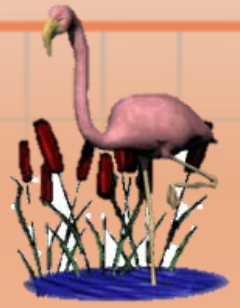

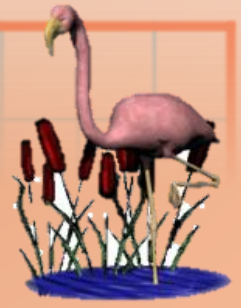

علوی
مدارس هزاره سوم

الگو را مانند نمونه ادامه بده .

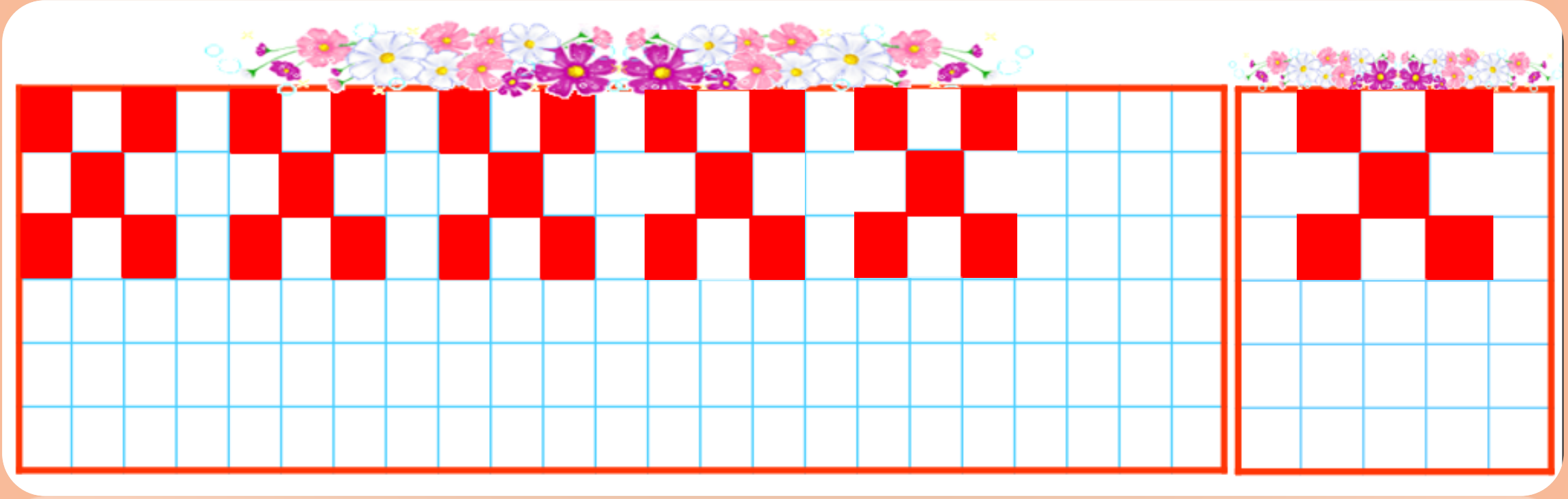

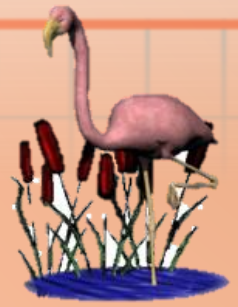

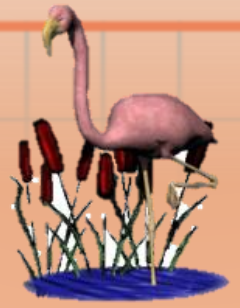

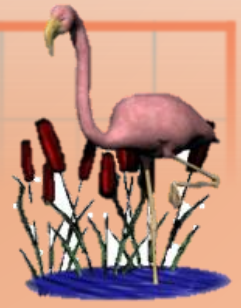

علوی
مدارس هزاره سوم

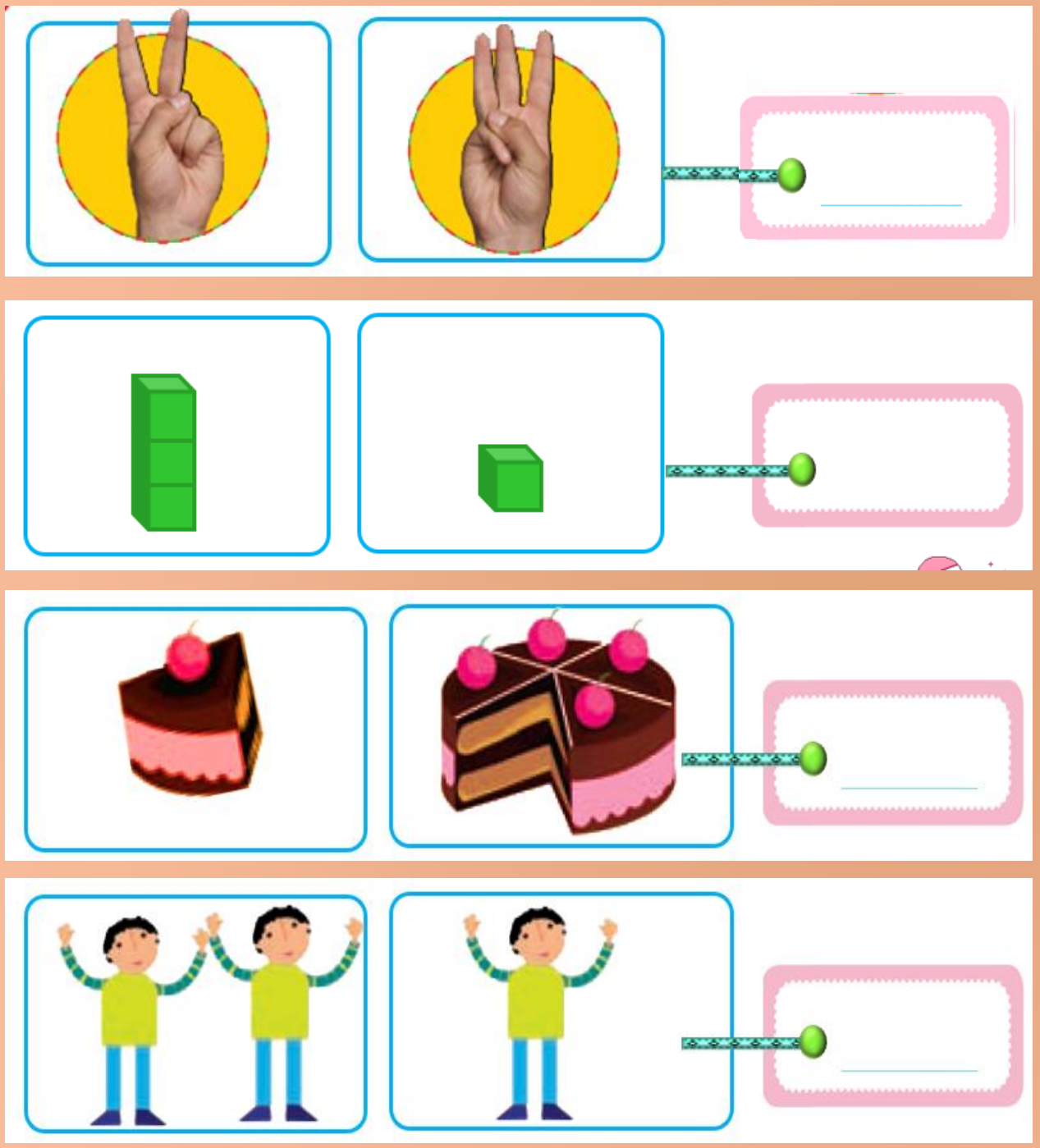

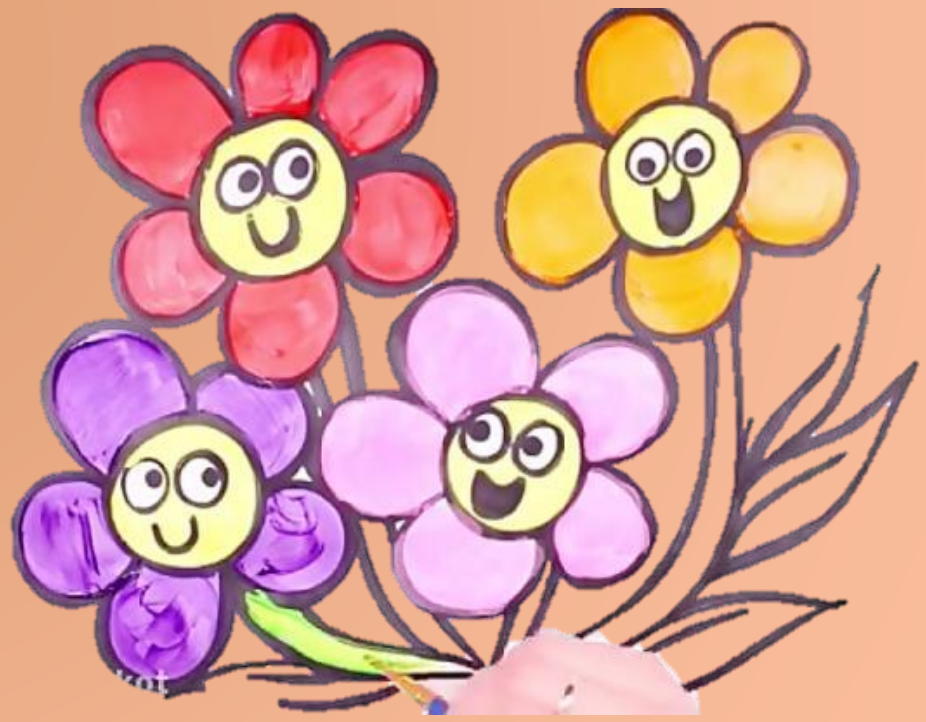

شکل های سمت چپ و راست روی
هم چند تا است ؟ با عدد نشان بده .

علوی
مدارس هزاره سوم

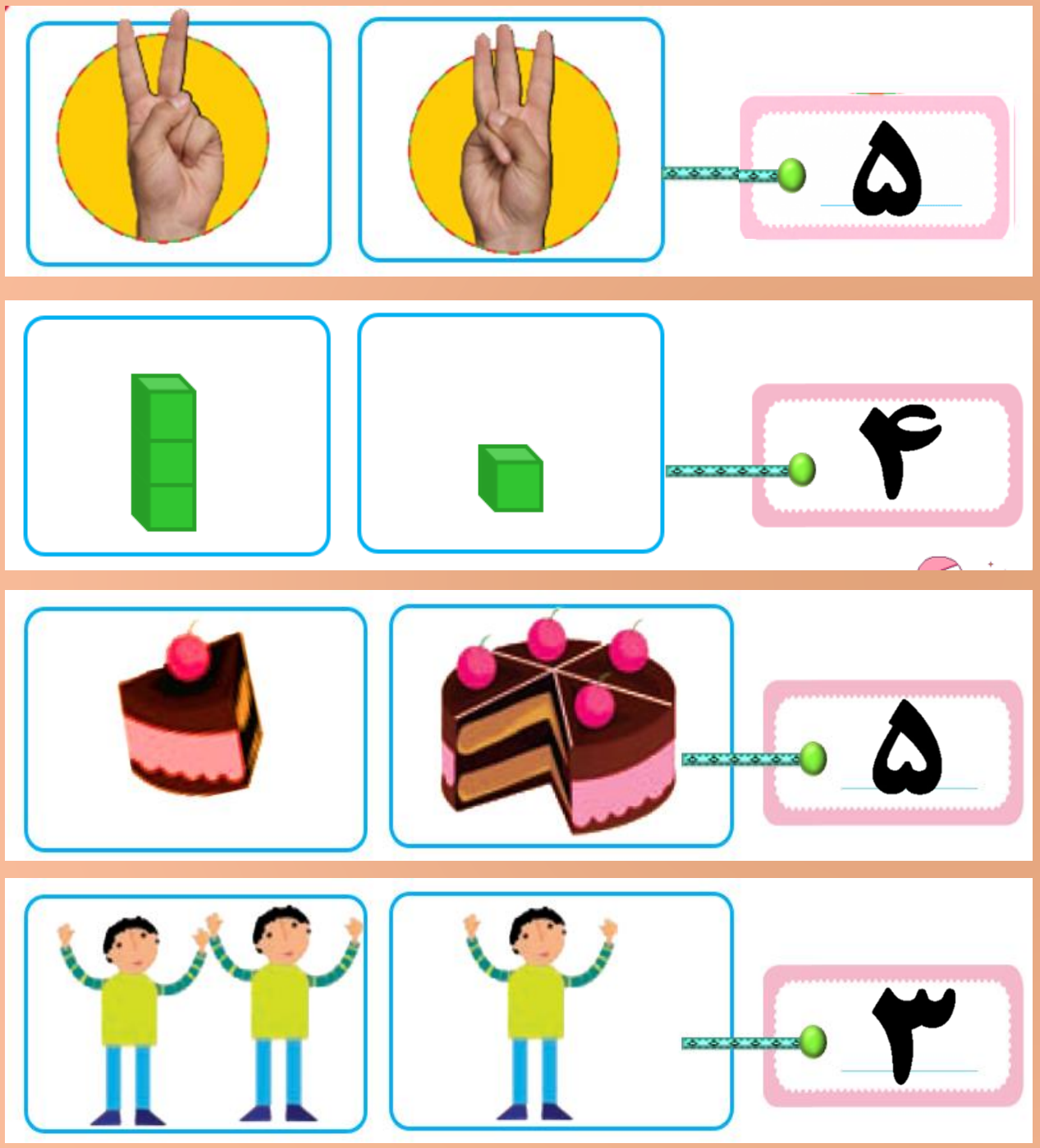

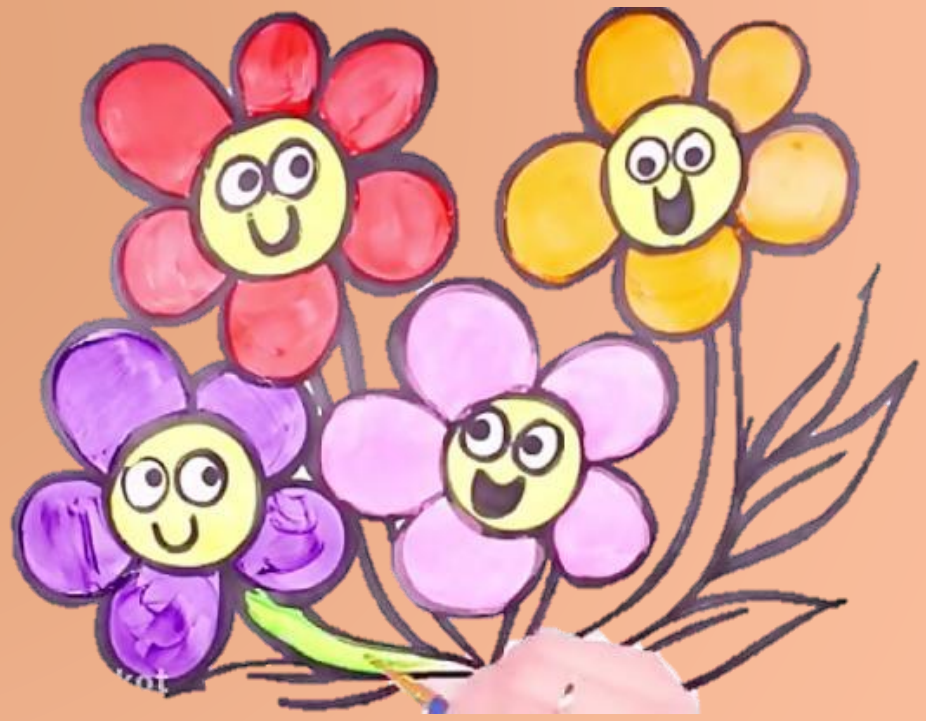

شکل های سمت چپ و راست روی هم چند تا است ؟ با عدد نشان بده .

علوی
مدارس هزاره سوم

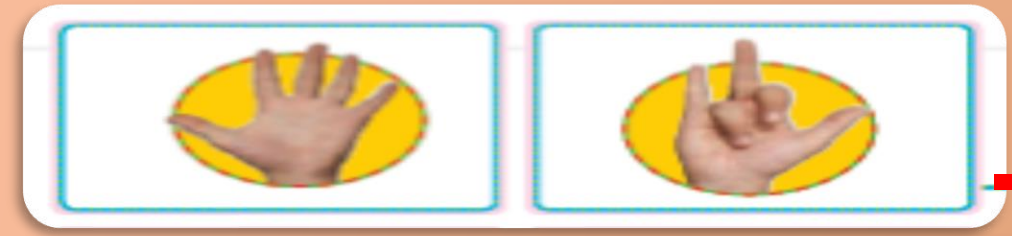

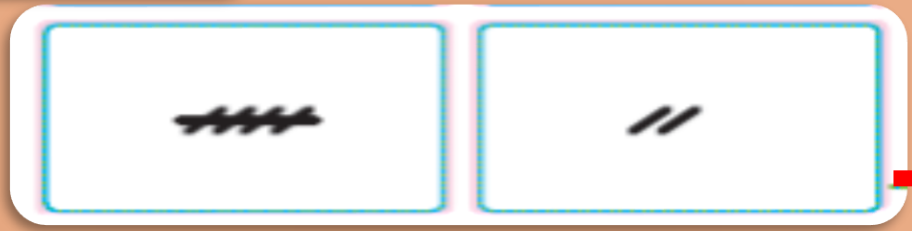

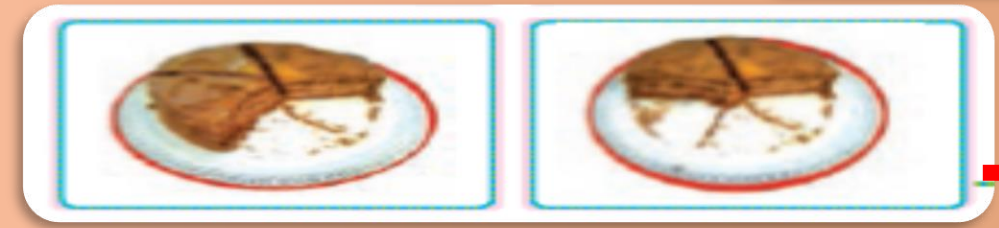

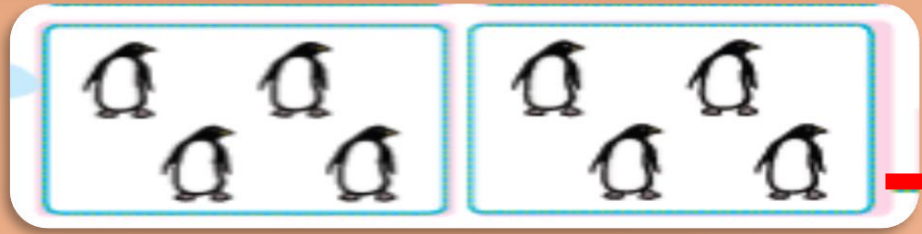

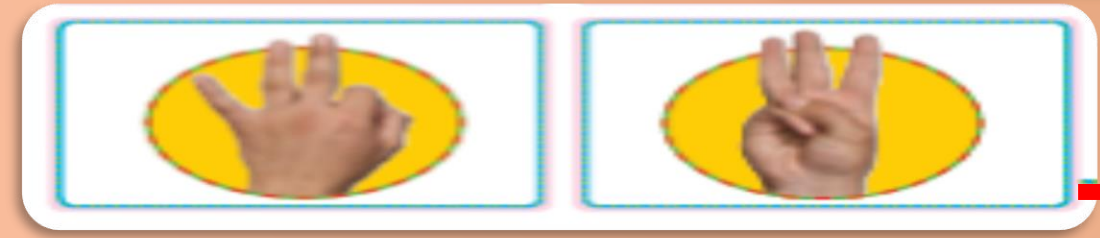

اگر به تعداد شکل های سمت راست از شکل های سمت چپ برداریم چند تا می ماند ؟ عدد آن را بنویس ؟

علوی
مدارس هزاره سوم

اگر به تعداد شکل های سمت راست از شکل های سمت چپ برداریم چند تا می ماند ؟ عدد آن را بنویس ؟

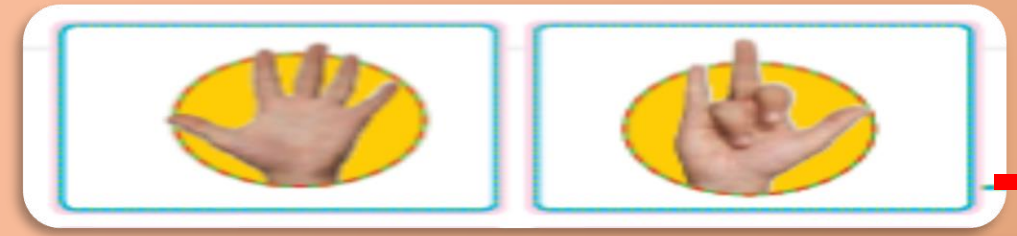

۲

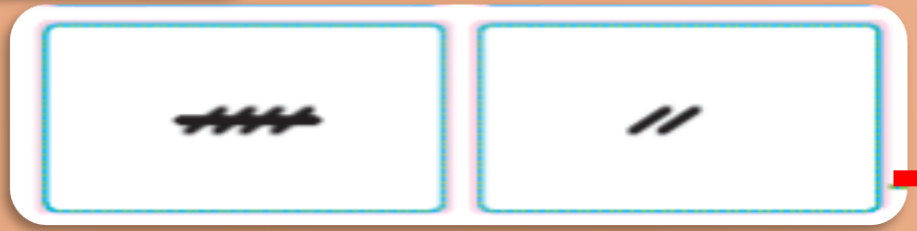

۳

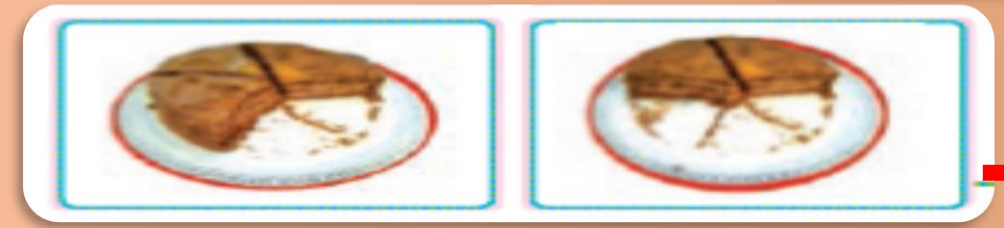

۱

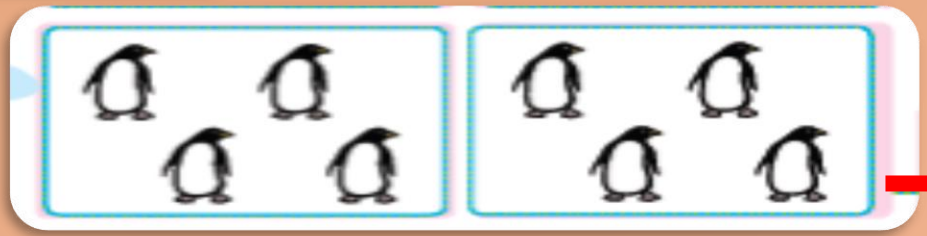

۰

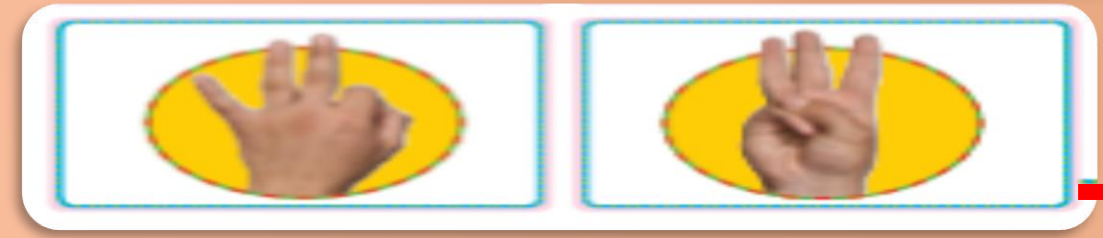

۰

علوی
مدارس هزاره سوم

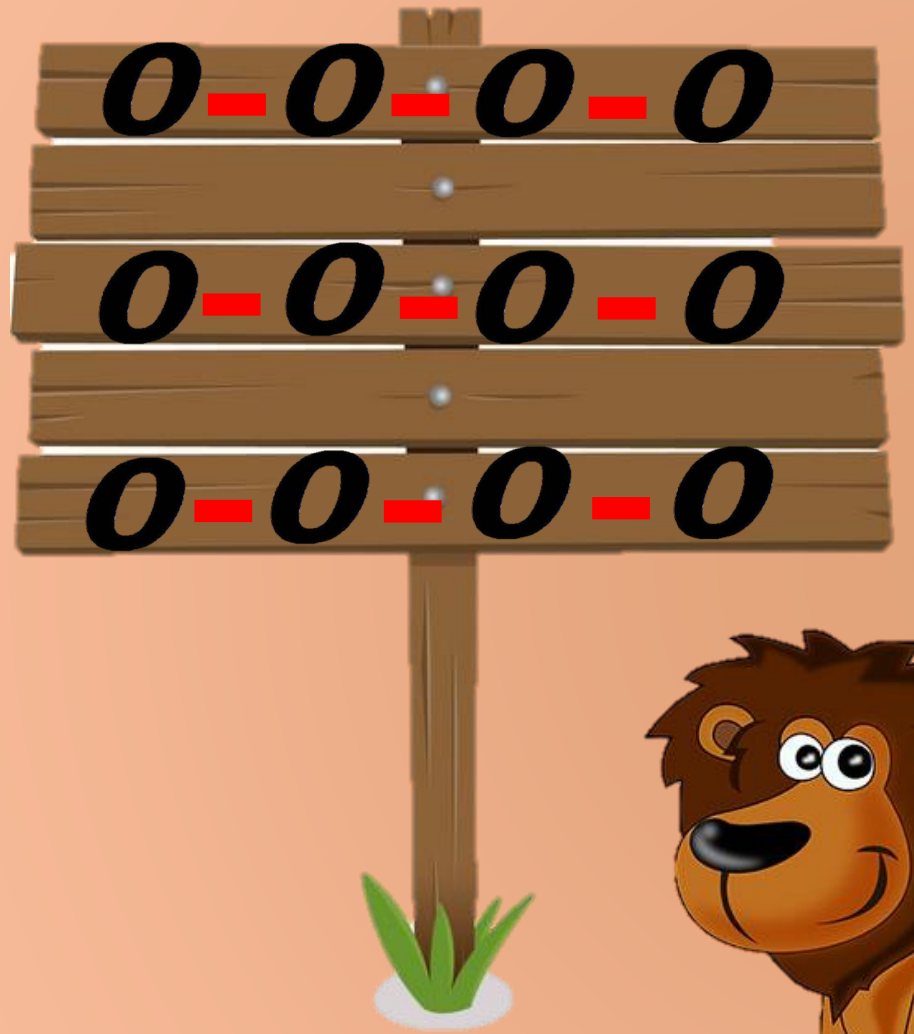

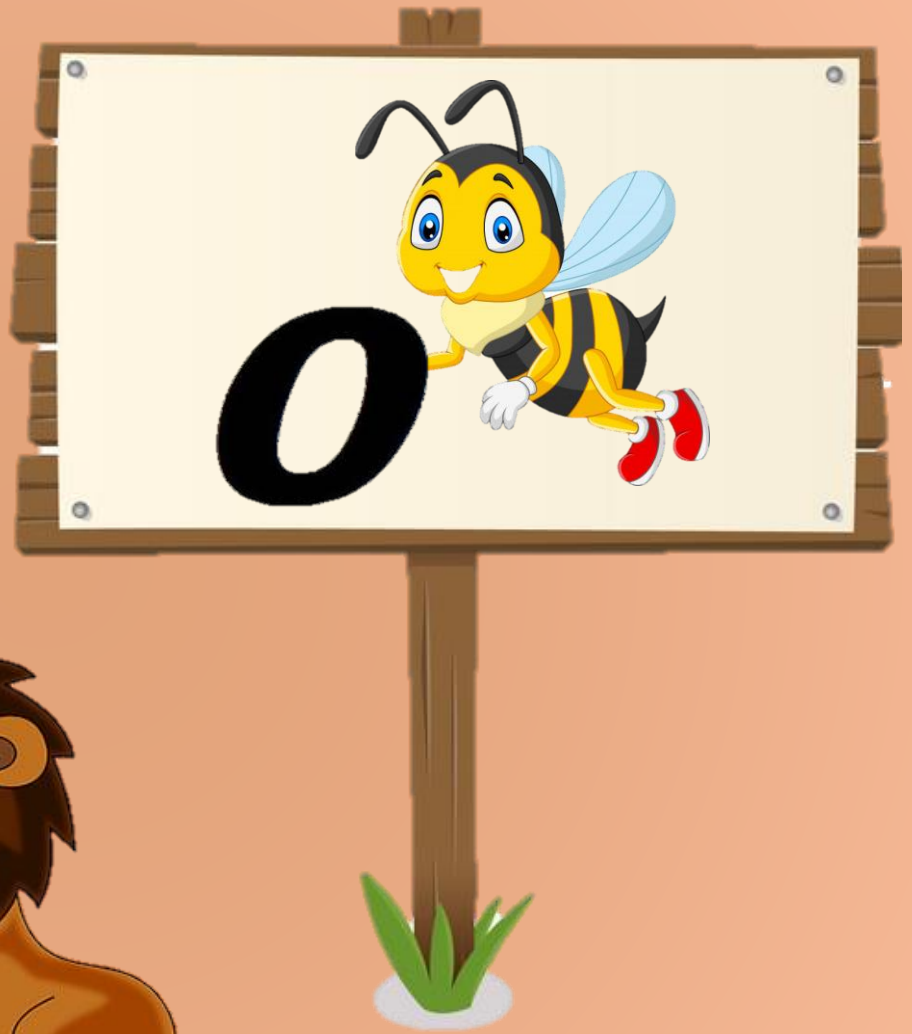

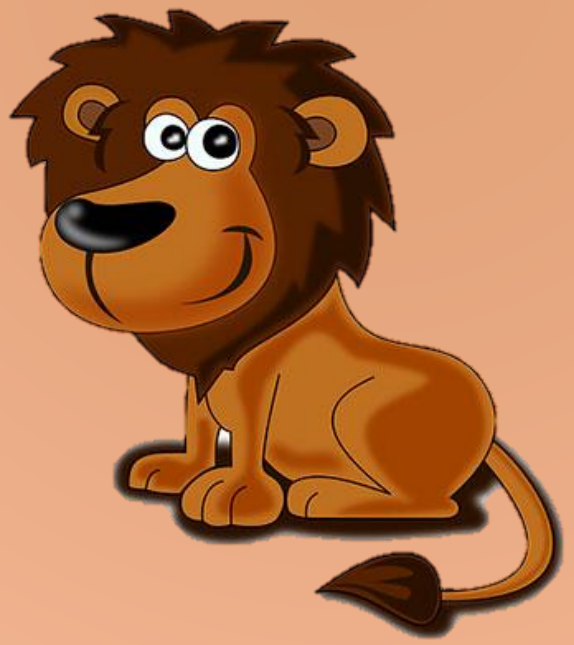

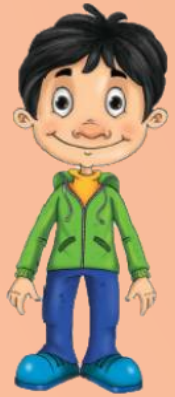

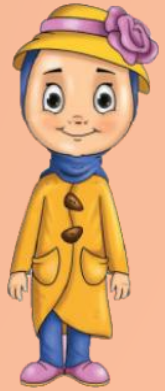

علوی
مدارس هزاره سوم

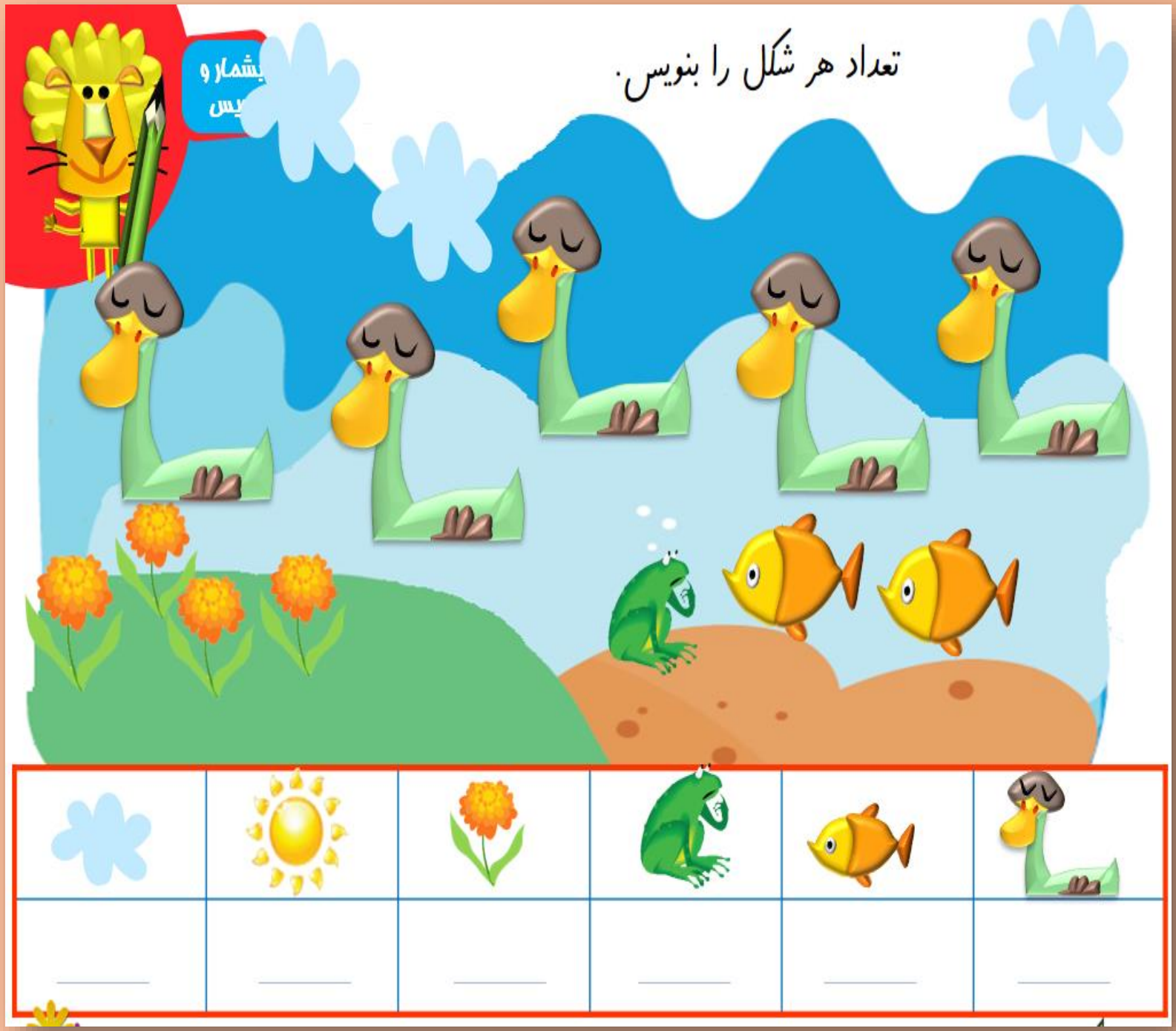

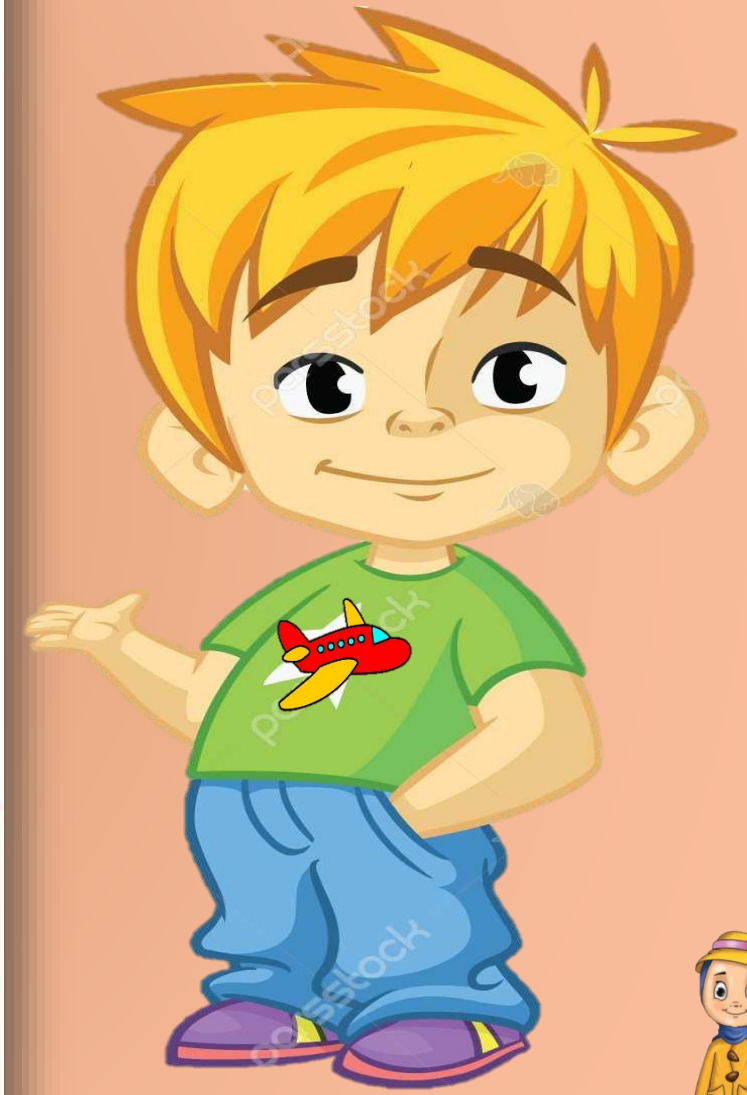

علوی
مدارس هزاره سوم

شمار و
یس

تعداد هر شکل را بنویس.

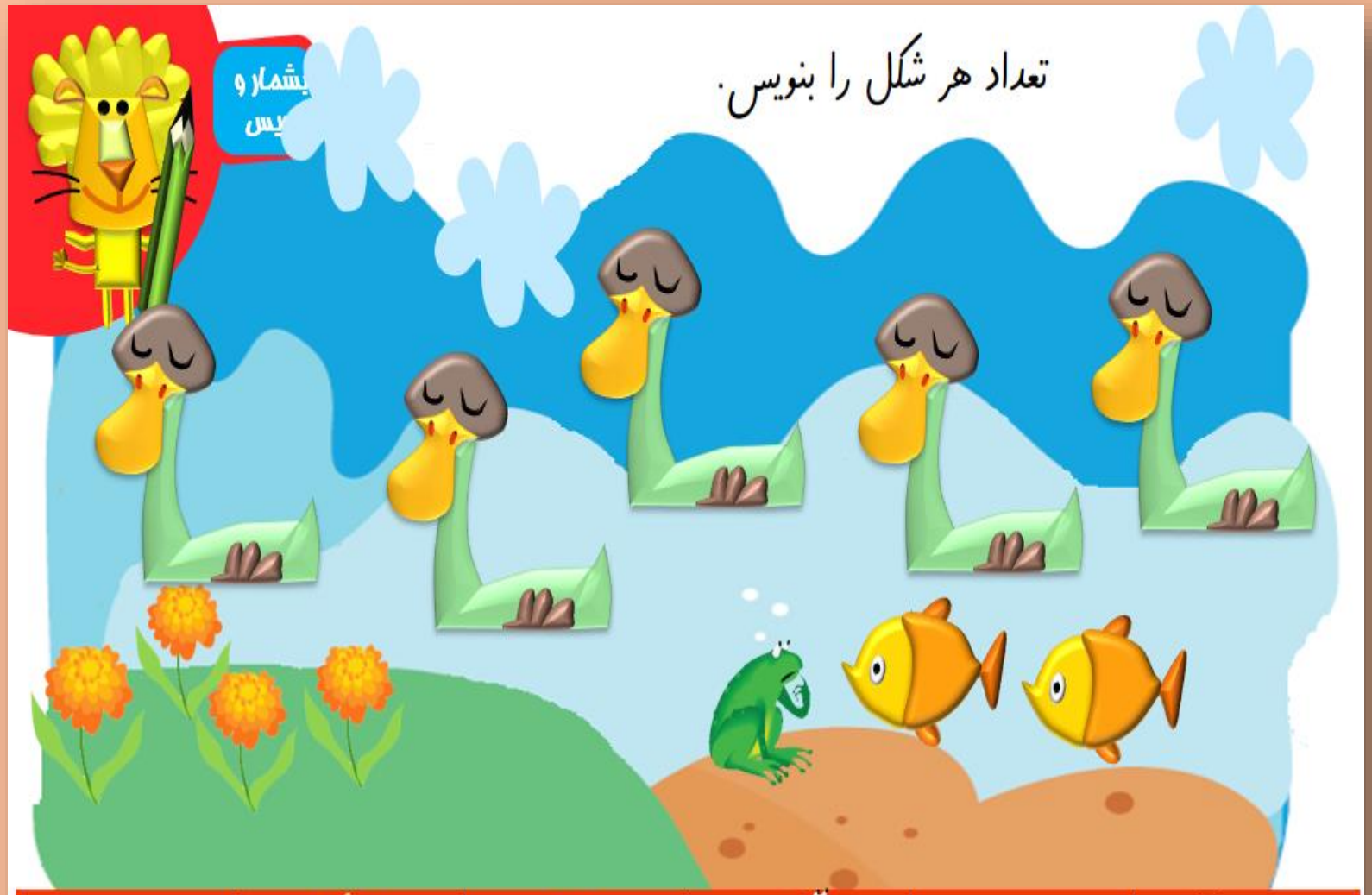

۳	۵	۴	۱	۲	۵

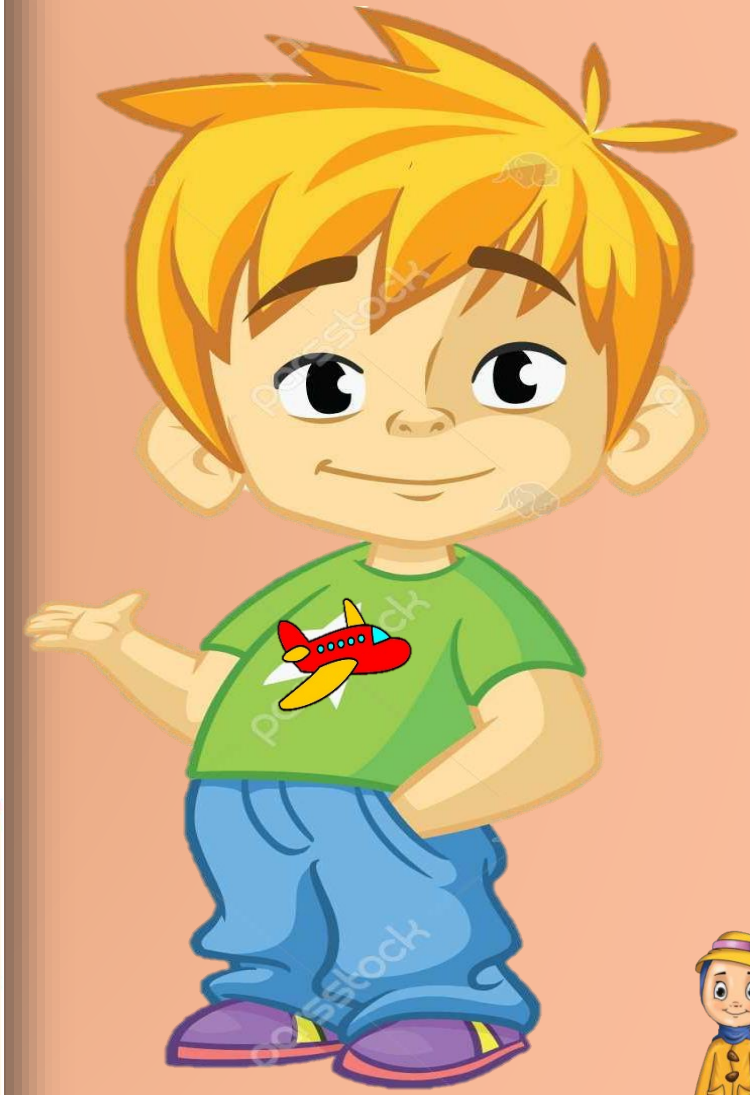

علوی
مدارس هزاره سوم

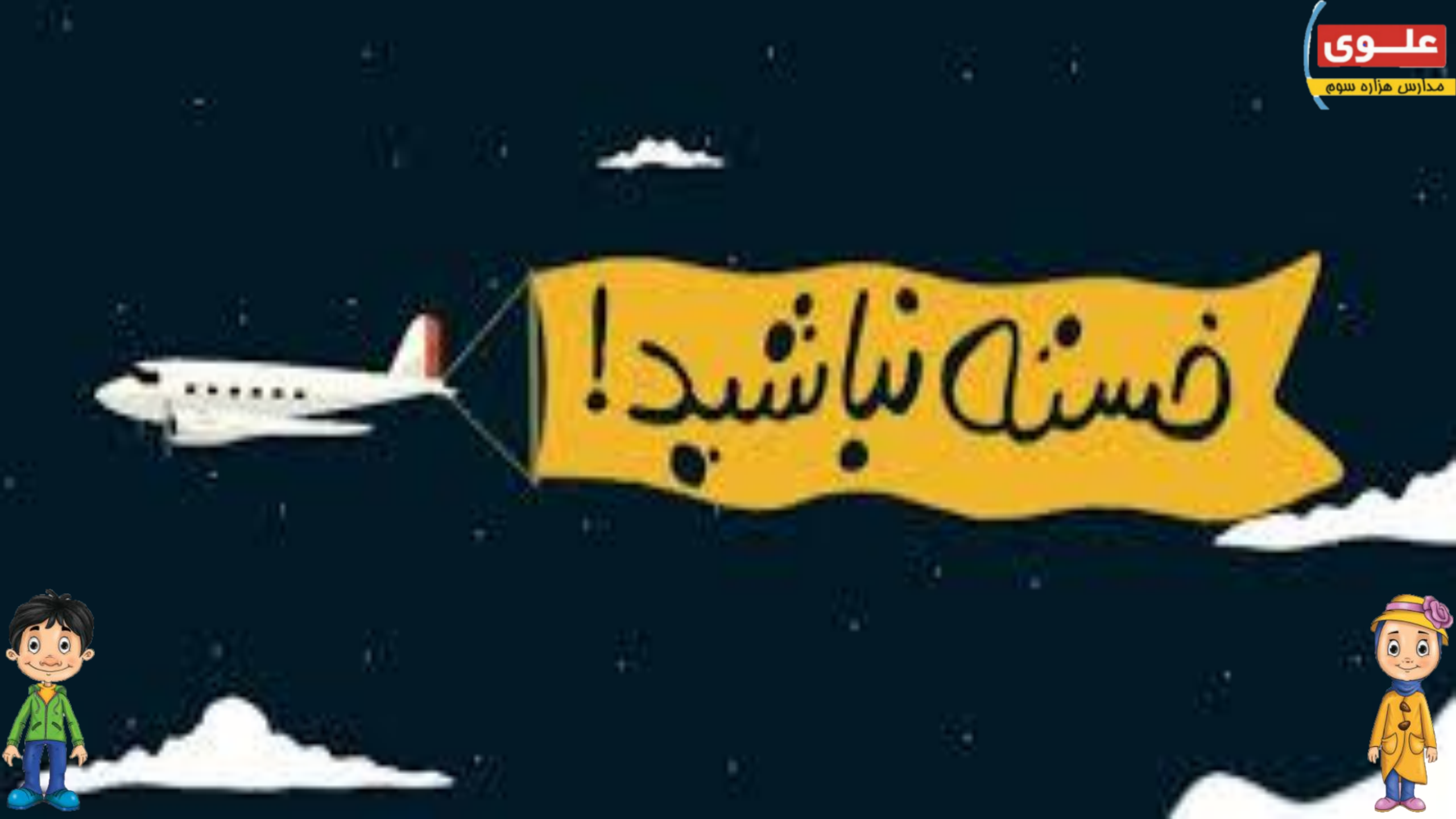