علوی
مدارس هزاره سوم

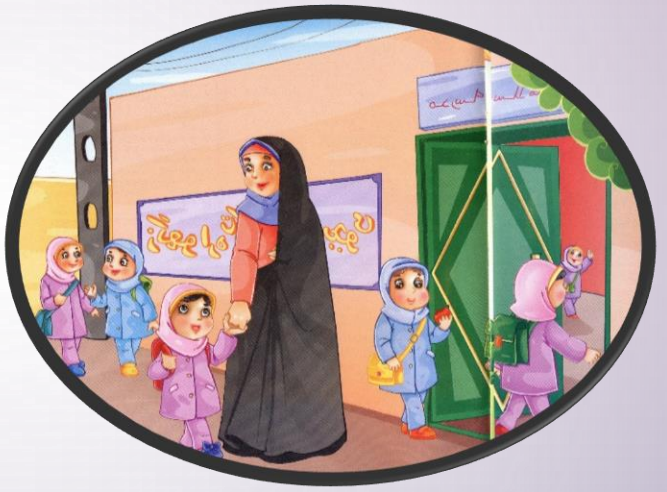

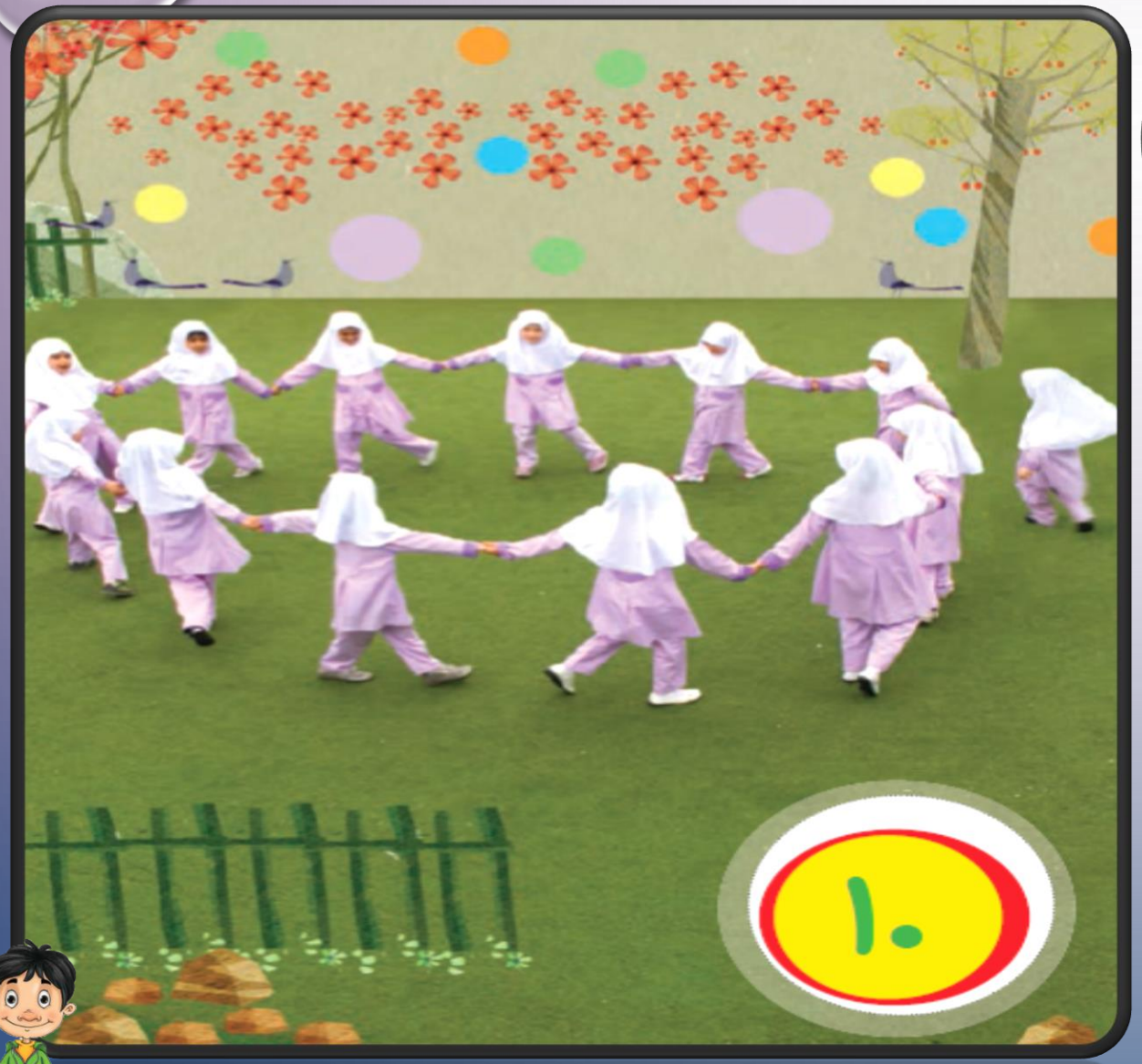

حیاط مدرسه

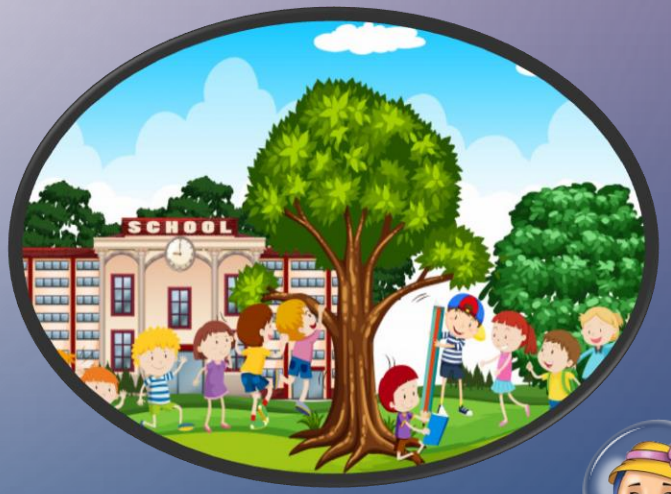

صفحه64 تا67

علوی
مدارس هزاره سوم

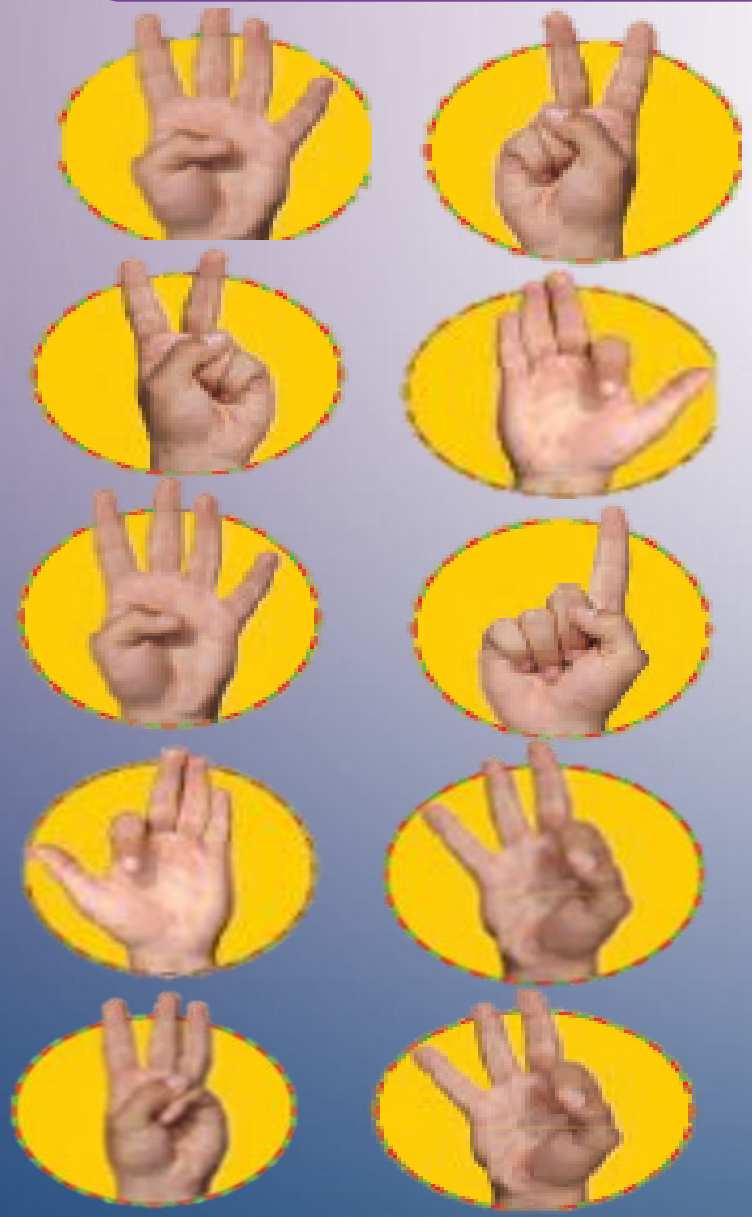

انگشتان یک دست را مانند نمونه تا جایی که امکان دارد به دست دیگر منتقل کن و بعد با چوب خط نشان بده .

//////	/

علوی
مدارس هزاره سوم

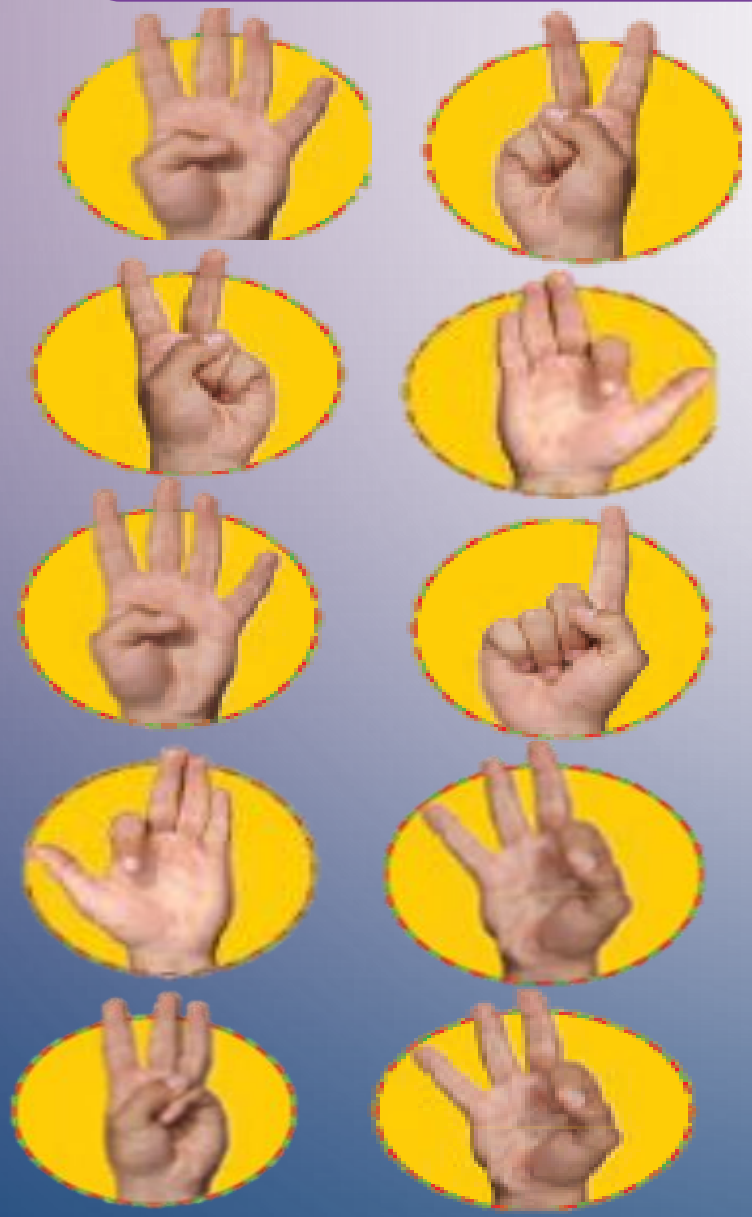

انگشتان یک دست را مانند نمونه تا جایی که امکان دارد به دست دیگر منتقل کن و بعد با چوب خط نشان بده .

//////	/
//////	/
//////	
//////	//
//////	/

علوی
مدارس هزاره سوم

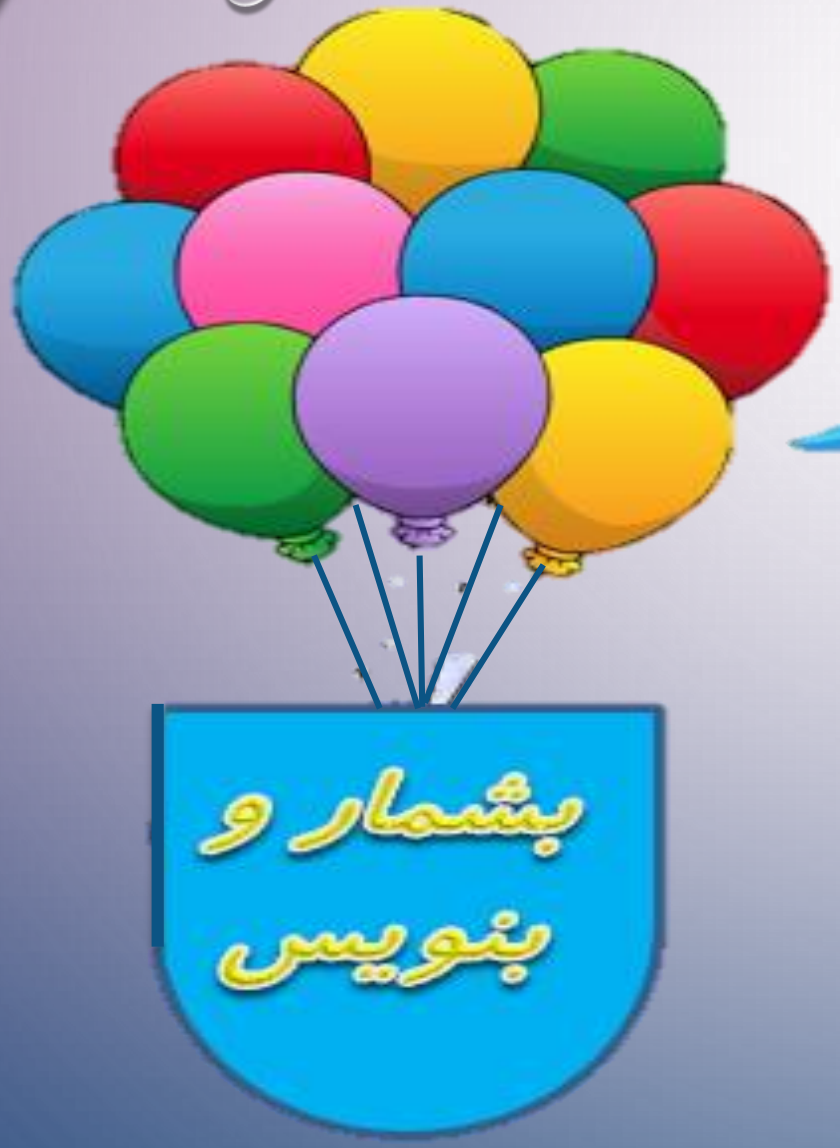

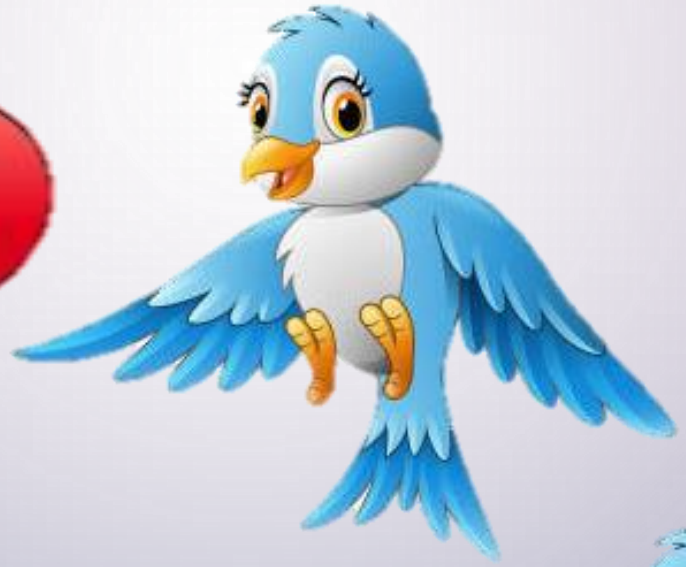

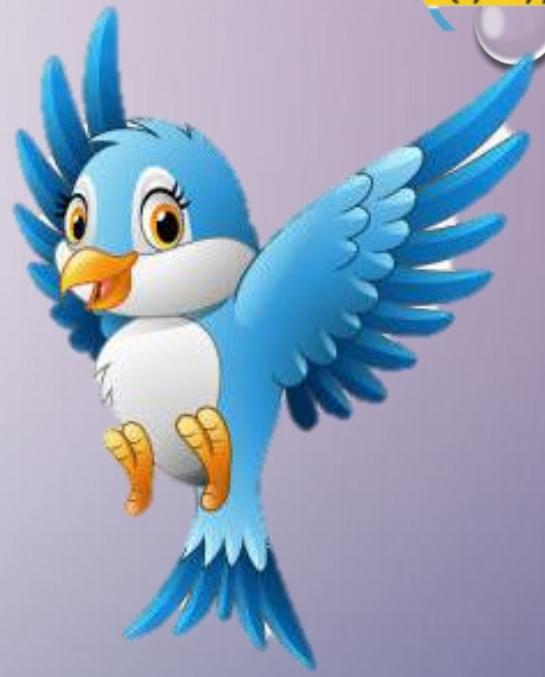

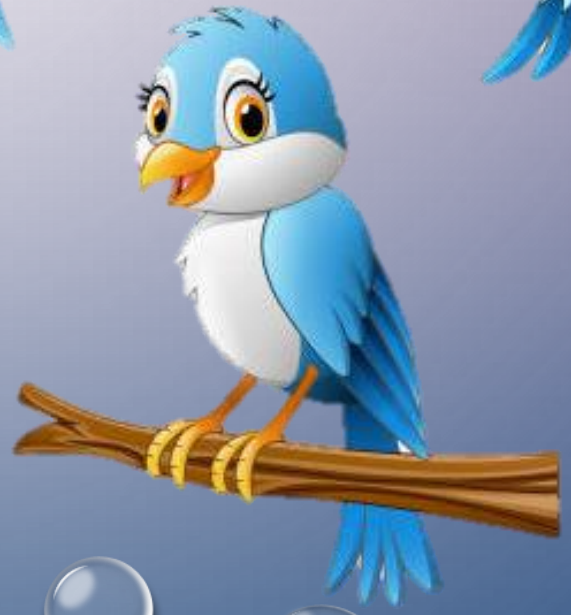

علوی
مدارس هزاره سوم

شکل های هر دو دسته روی هم چند تا می شود؟ جواب را با چوب خط نشان بده

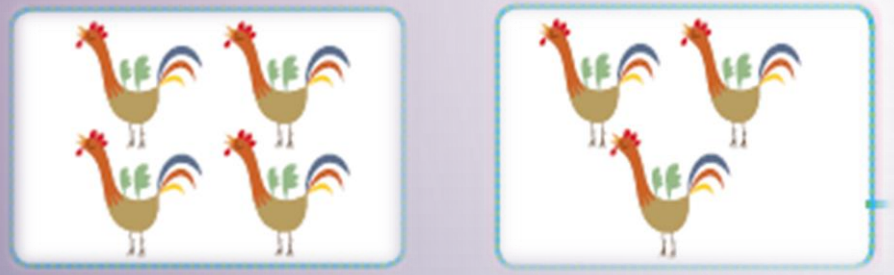

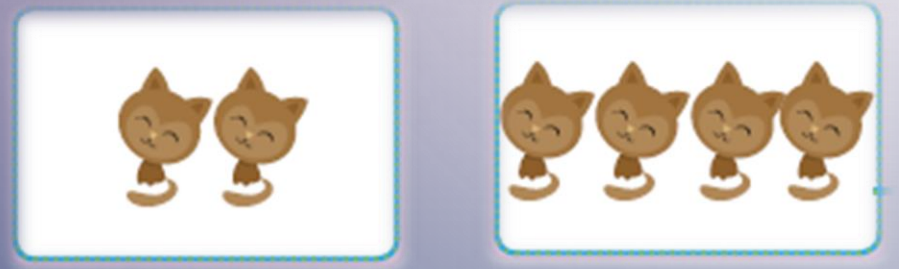

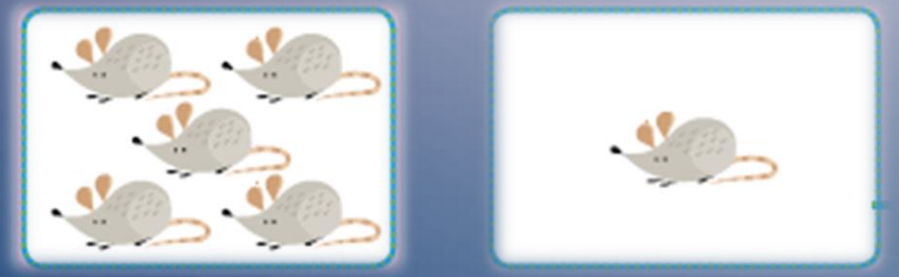

علوی
مدارس هزاره سوم

شکل های هر دو دسته روی هم چند تا می شود؟ جواب را با چوب خط نشان بده

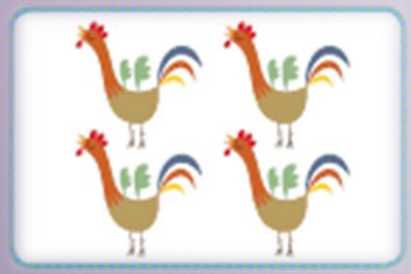
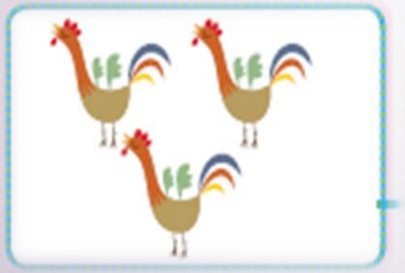

→ 𝍸 //

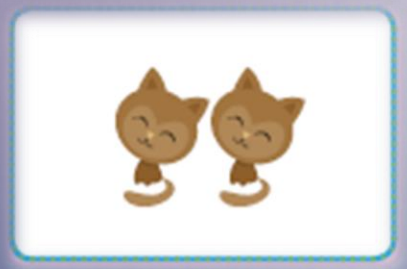
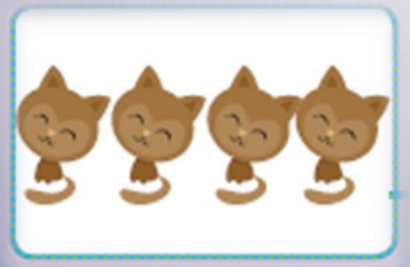

→ 𝍸 /

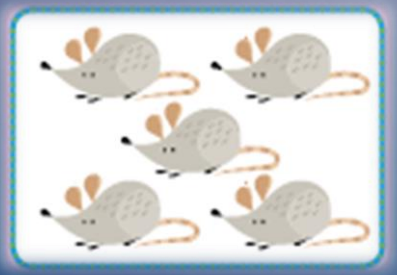
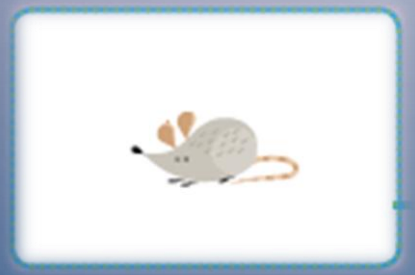

→ 𝍸 /

علوی
مدارس هزاره سوم

با چوب خط نشان بده اندازه ی مداد چند تا چینه است .

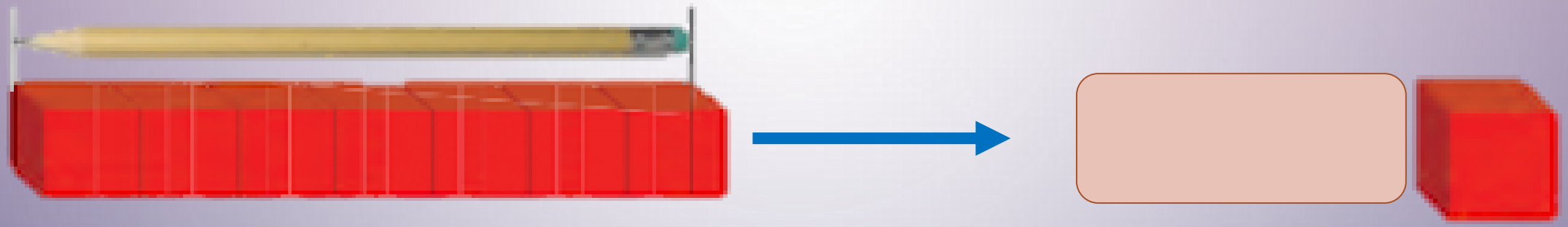

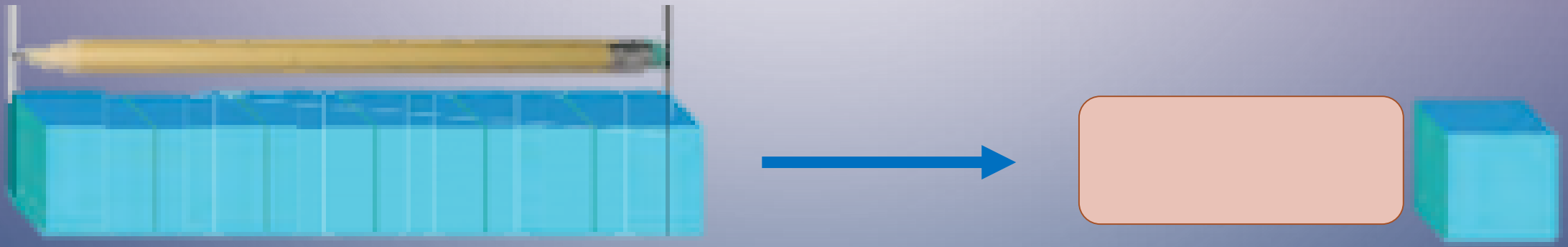

علوی
مدارس هزاره سوم

با چوب خط نشان بده اندازه ی مداد چند تا چینه است .

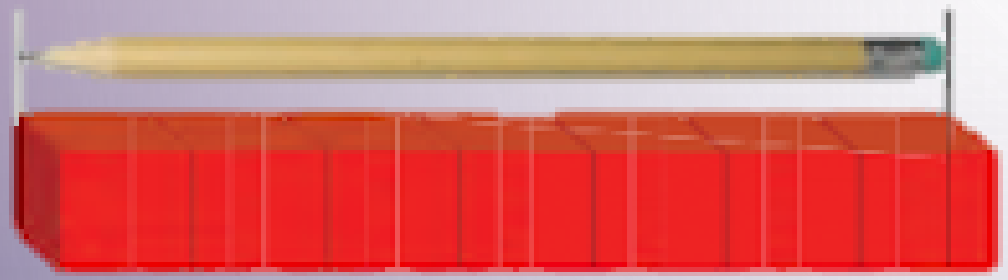

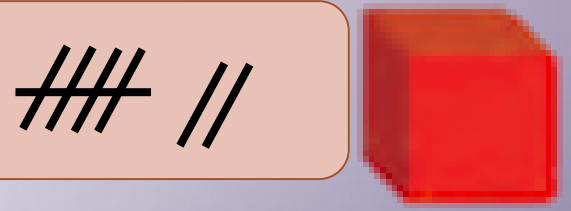

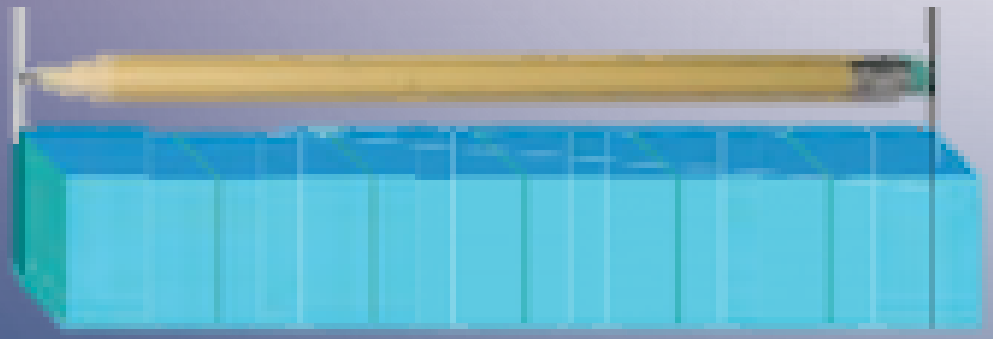

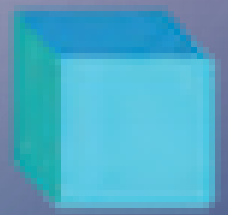

علوی
مدارس هزاره سوم

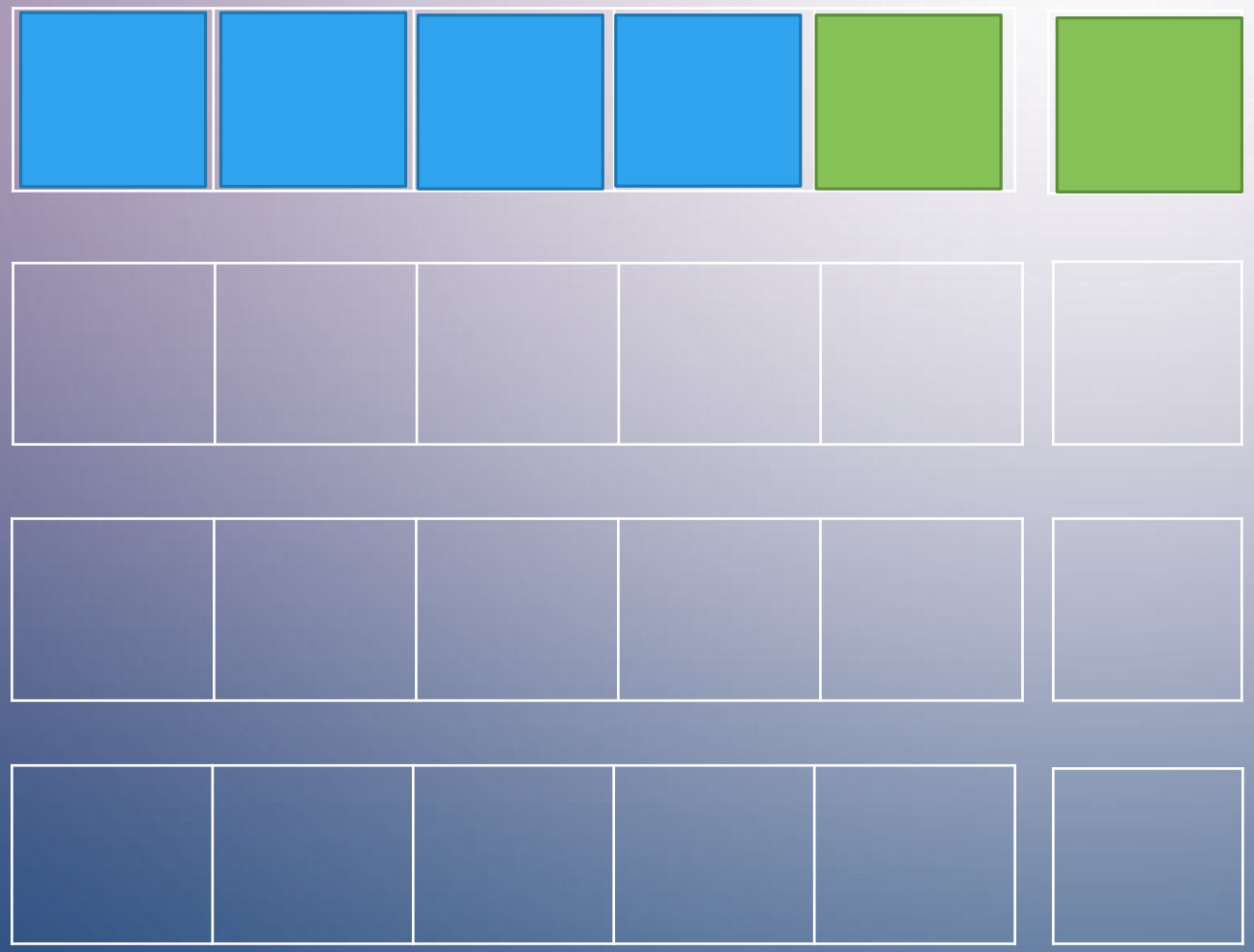

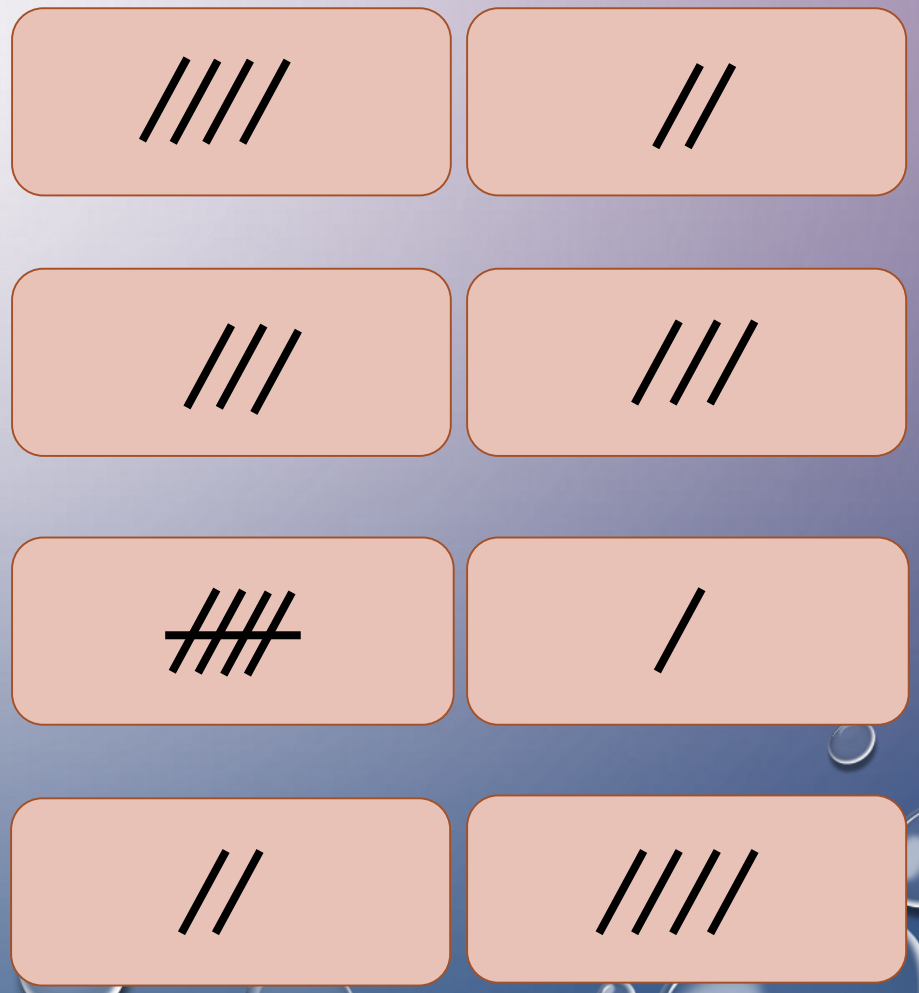

به تعداد چوب خط های سمت چپ ، رنگ آبی وبه تعداد چوب خط های سمت راست ، رنگ سبز بزن.

علوی
مدارس هزاره سوم

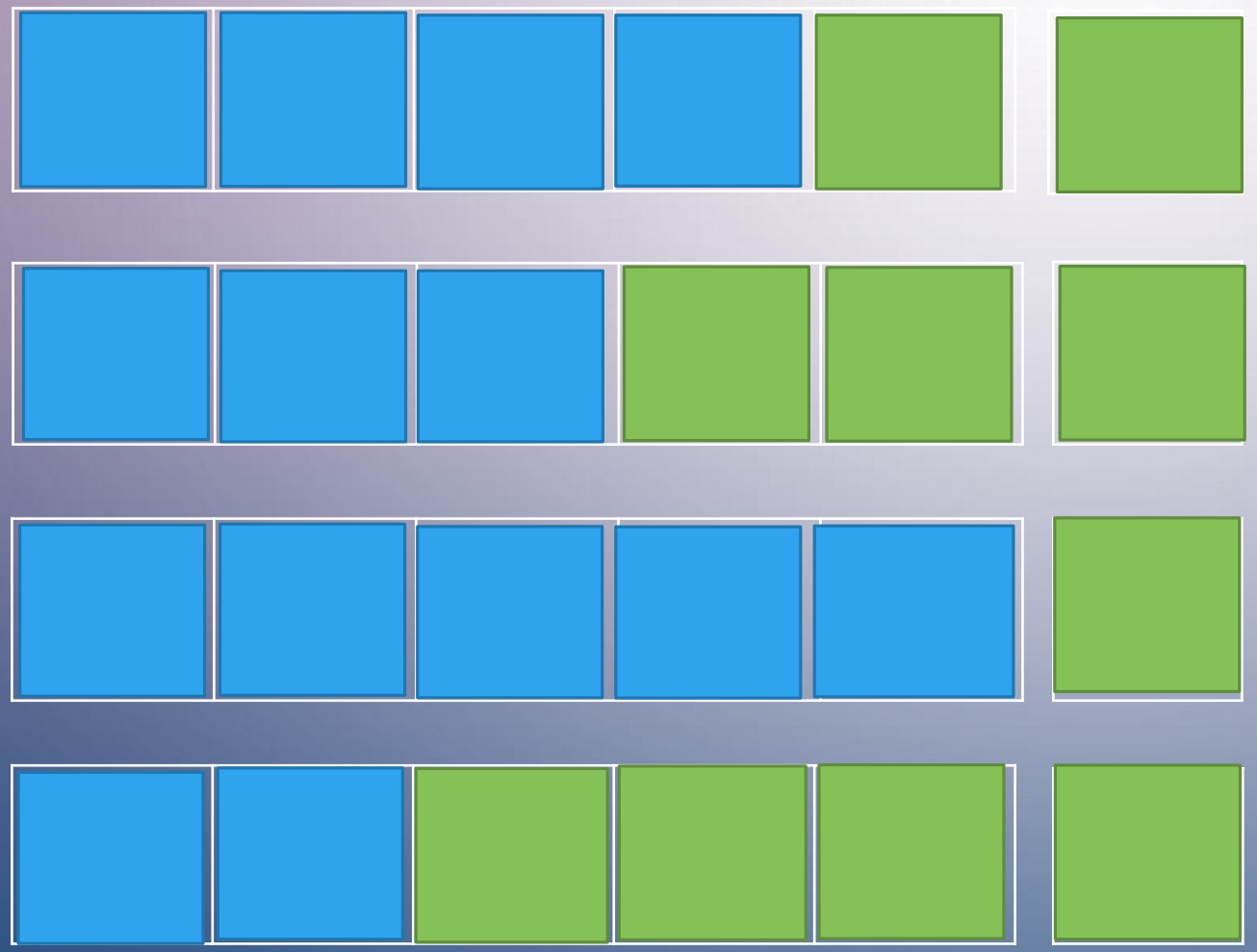

به تعداد چوب خط های سمت چپ ، رنگ آبی وبه تعداد چوب خط های سمت راست ، رنگ سبز بزن.

//	////
///	///
/	////
////	//

علوی
مدارس هزاره سوم

۶_۶_۶

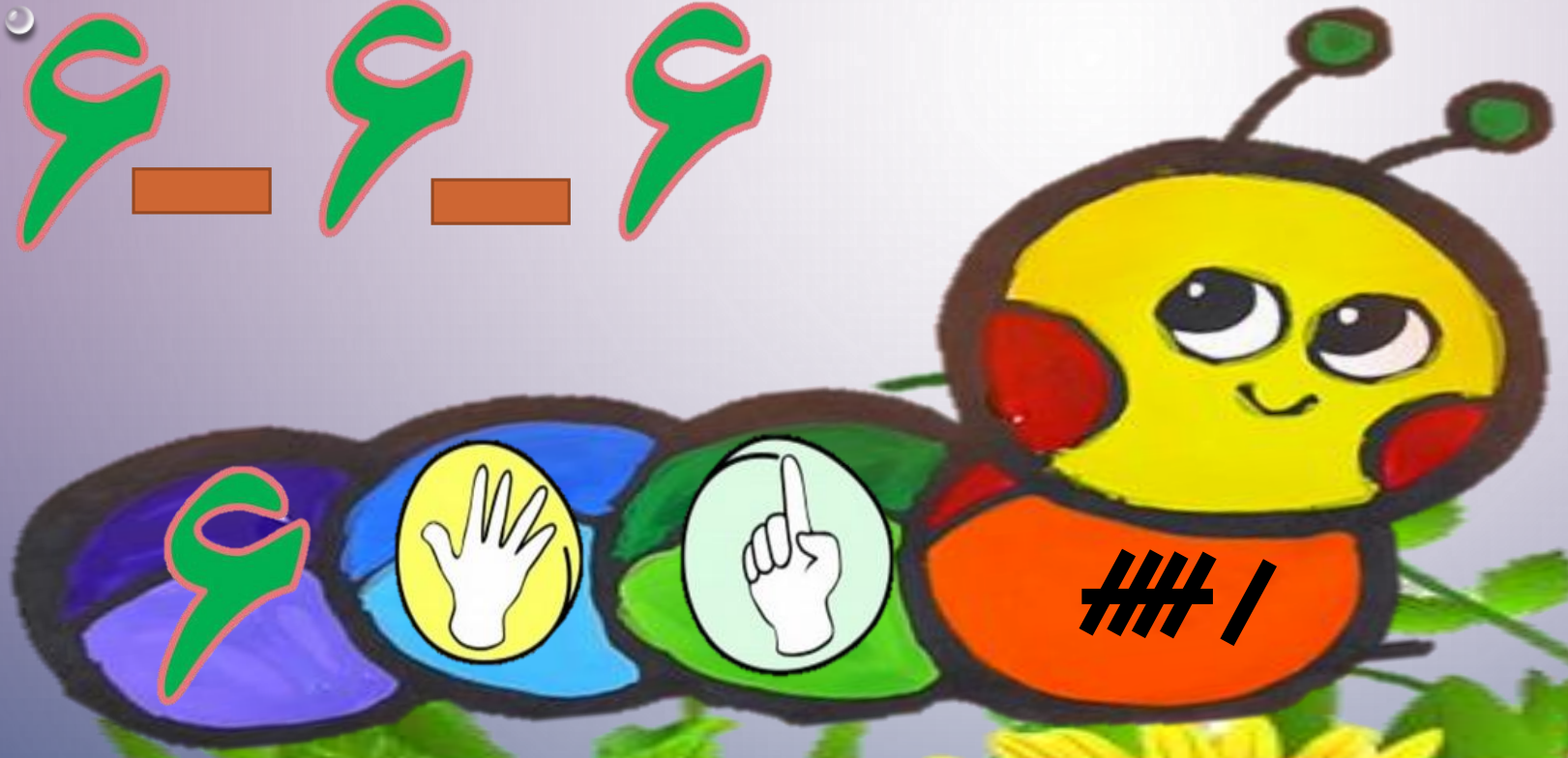

/

علوی
مدارس هزاره سوم

۶_۶_۶

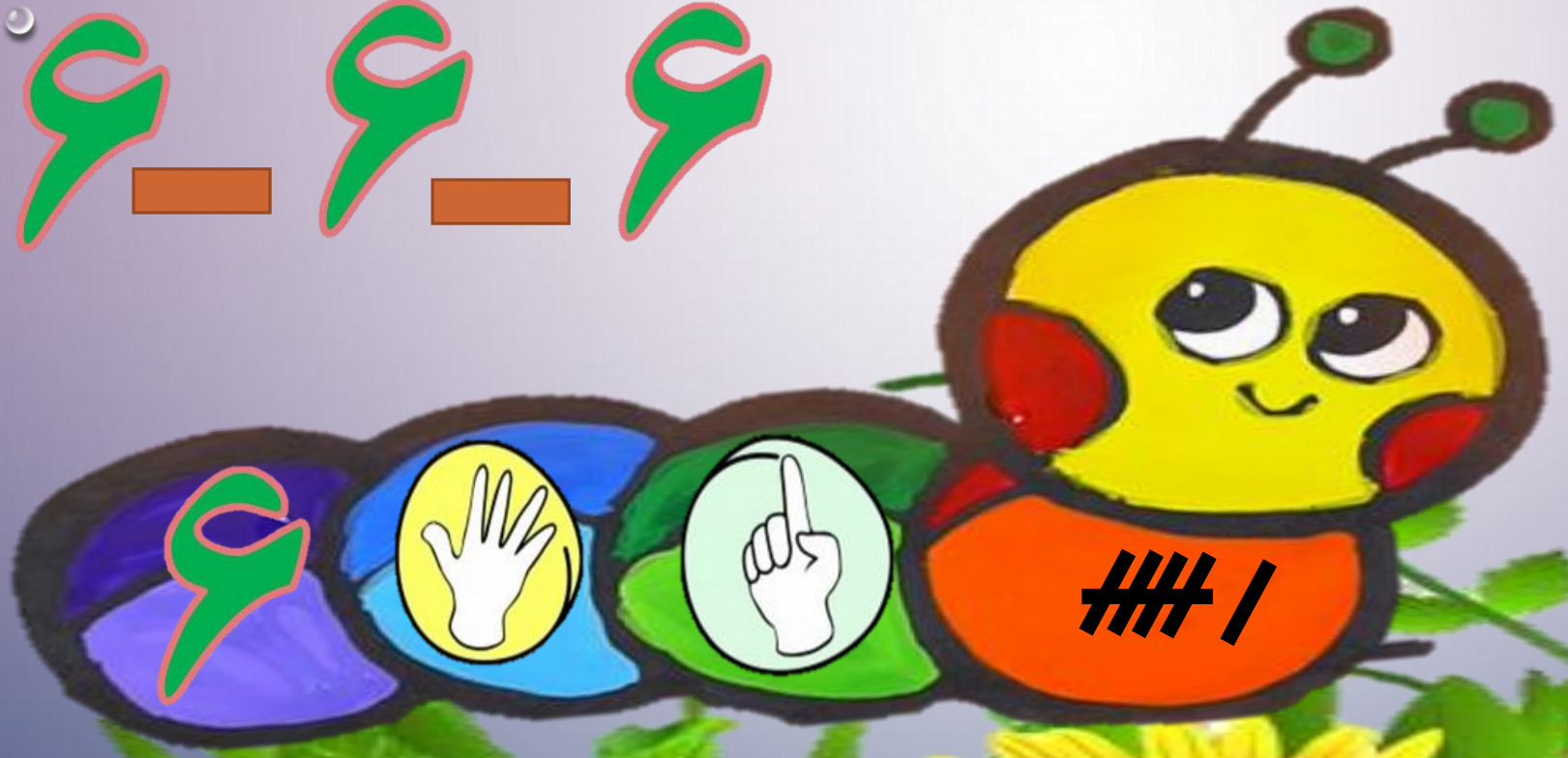

/

علوی
مدارس هزاره سوم

با آرزوی موفقیت

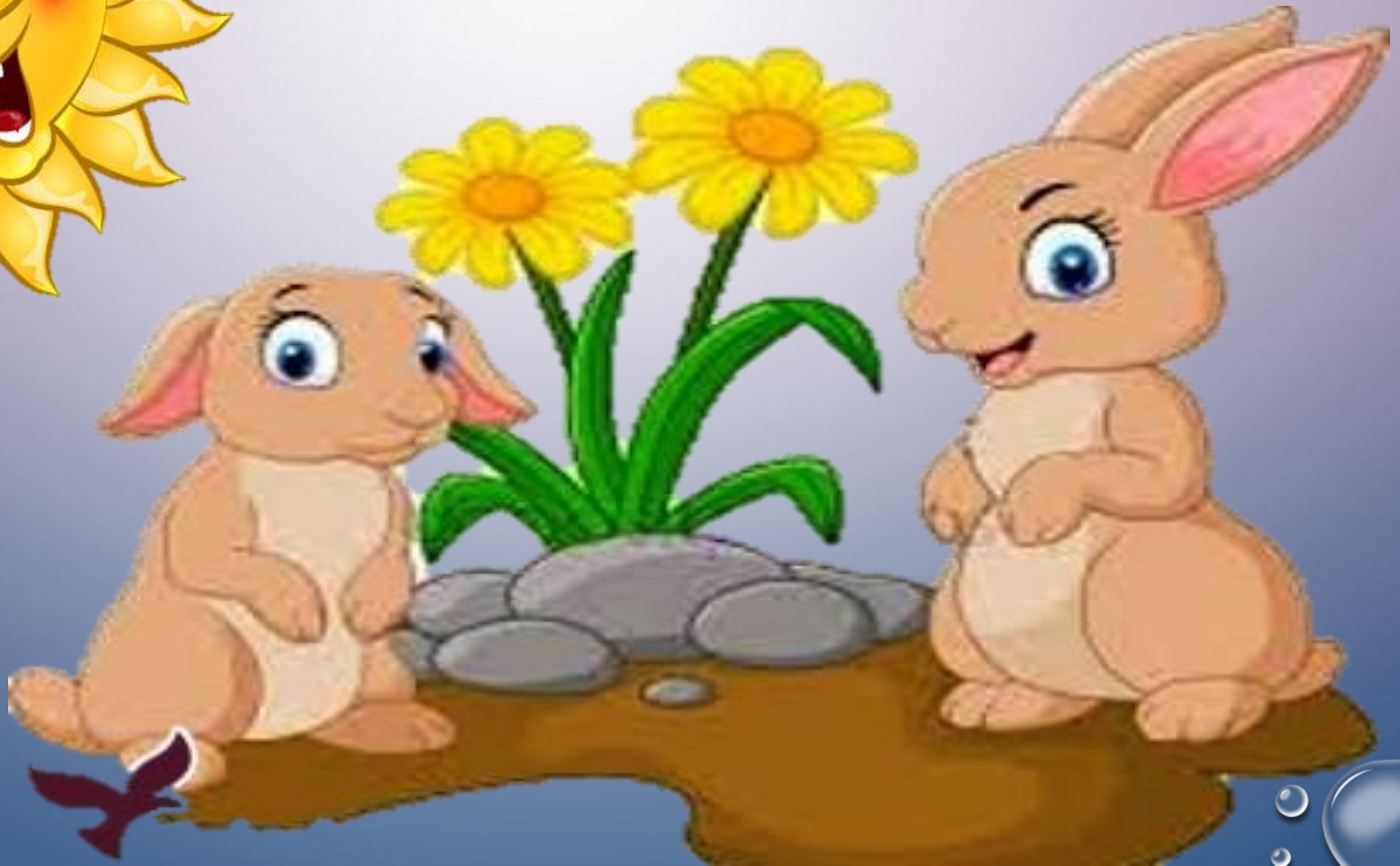