علوی
مدارس هزاره سوم

درس ریاضی

تم 12

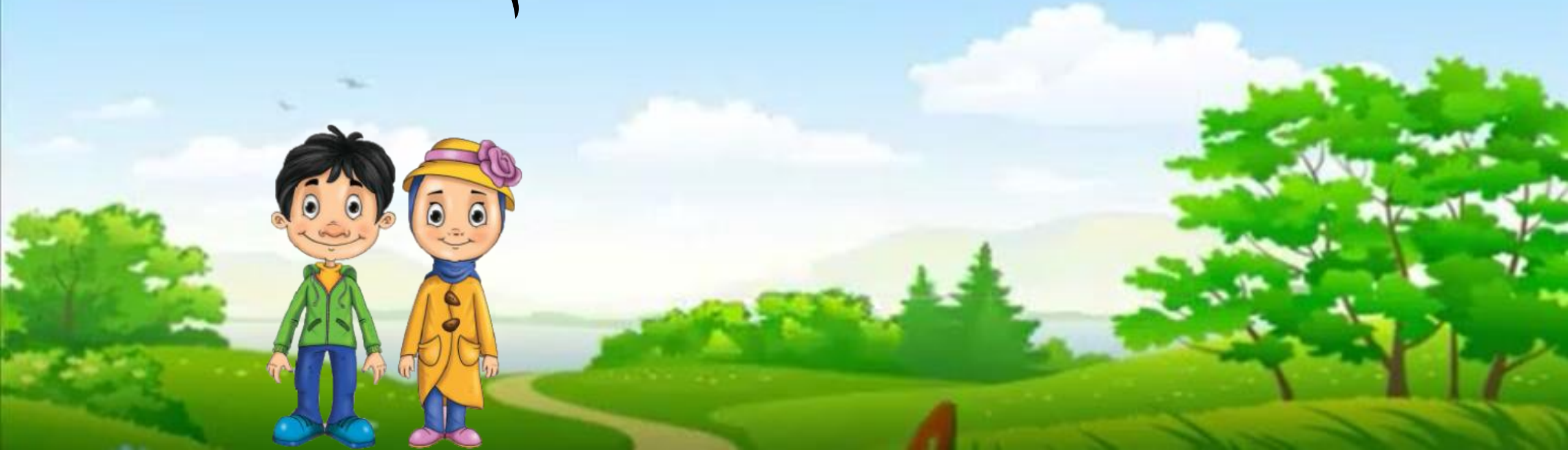

علوی
مدارس هزاره سوم

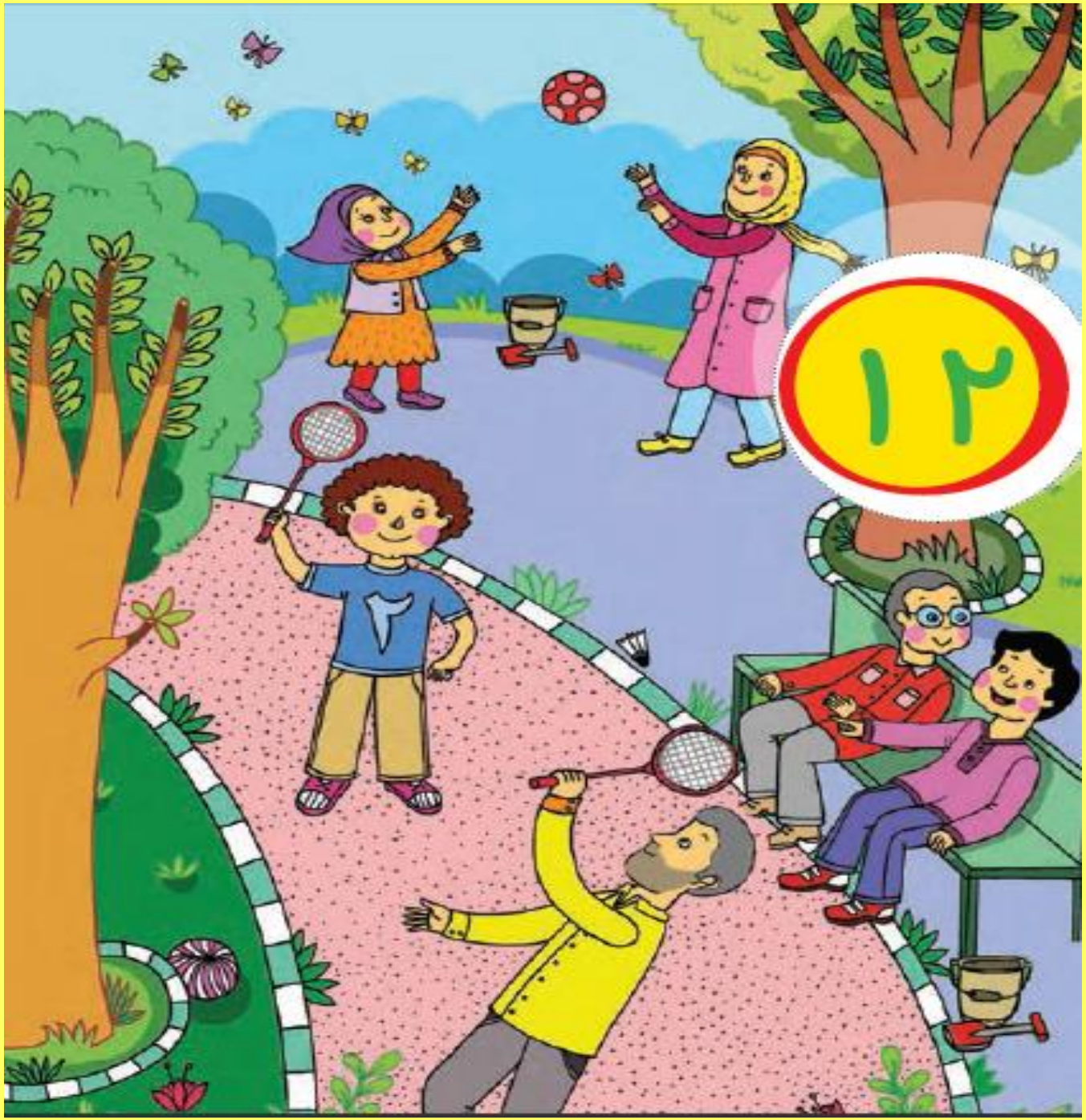

رفتن به بوستان

علوی
مدارس هزاره سوم

عدد هر دسته را بنویس . دور شکل های دسته کمتر خط بکش .

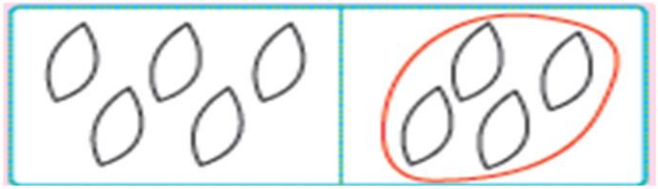

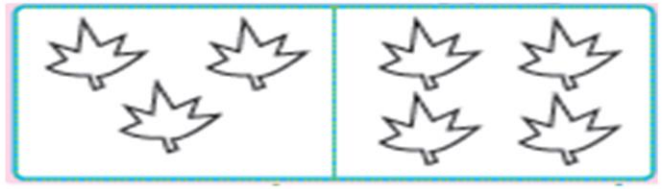

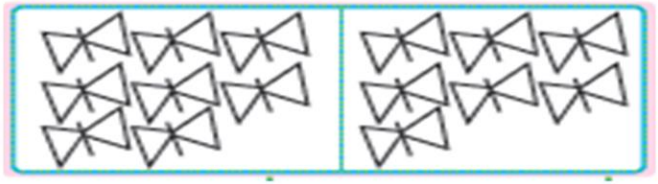

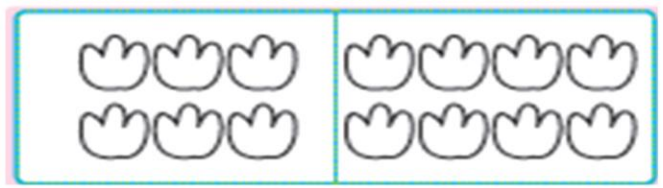

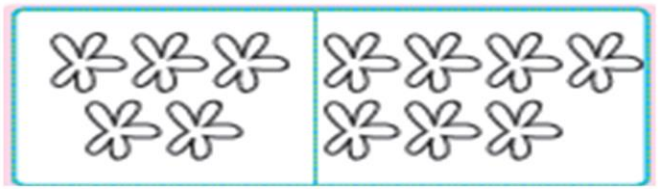

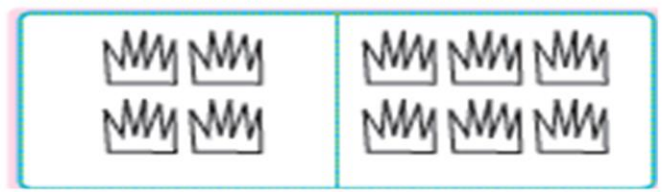

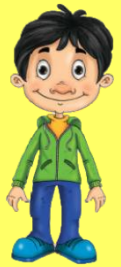

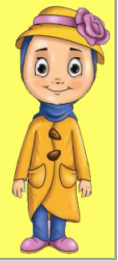

علوی
مدارس هزاره سوم

عدد هر دسته را بنویس . دور شکل های دسته کمتر خط بکش .

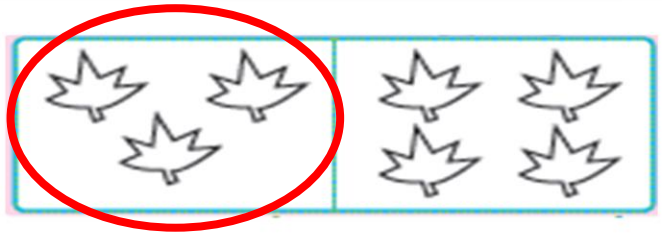

۴ ۳

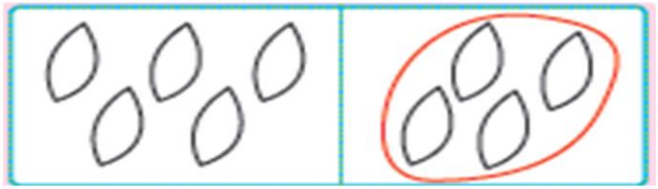

۴ ۵

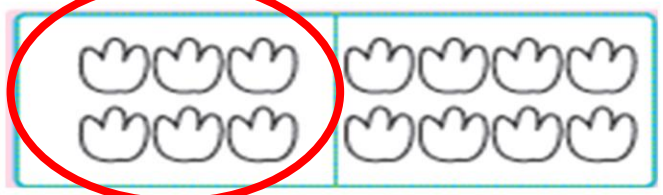

۸ ۶

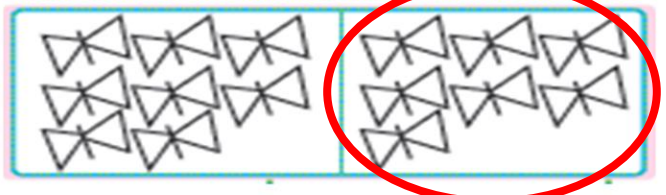

۷ ۸

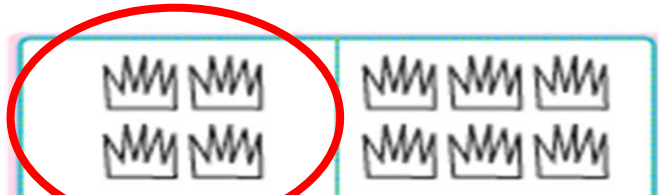

۶ ۴

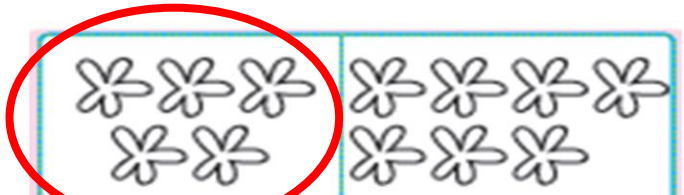

۷ ۵

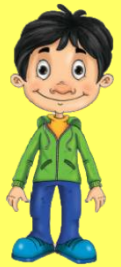

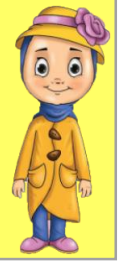

علوی
مدارس هزاره سوم

مثل نمونه از علامت کمتر ، بیشتر یا مساوی استفاده کن .

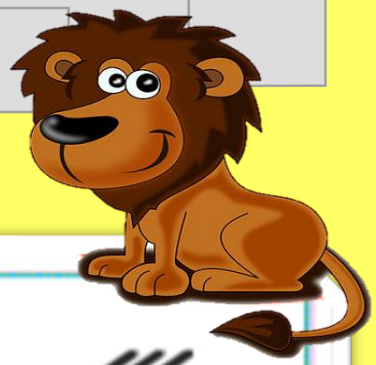

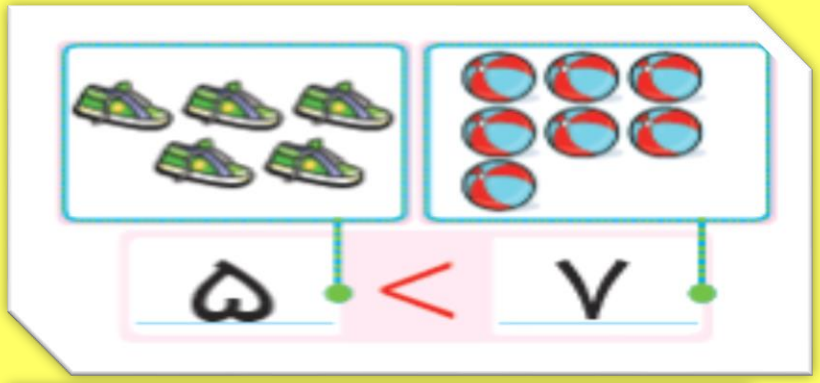

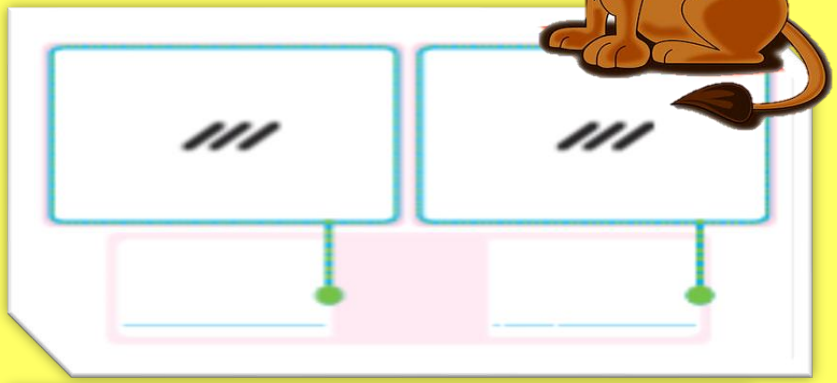

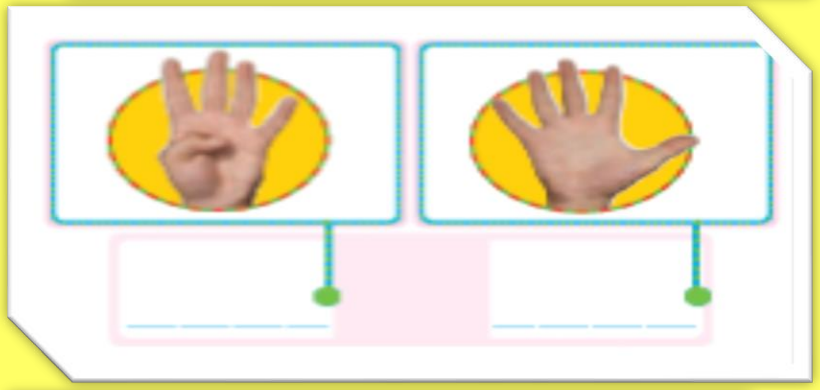

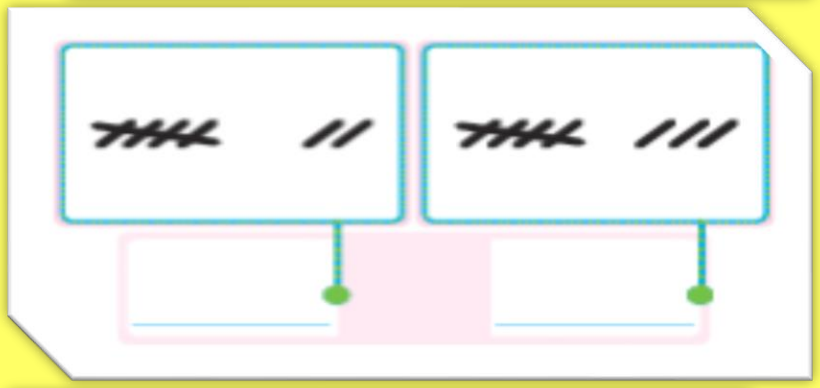

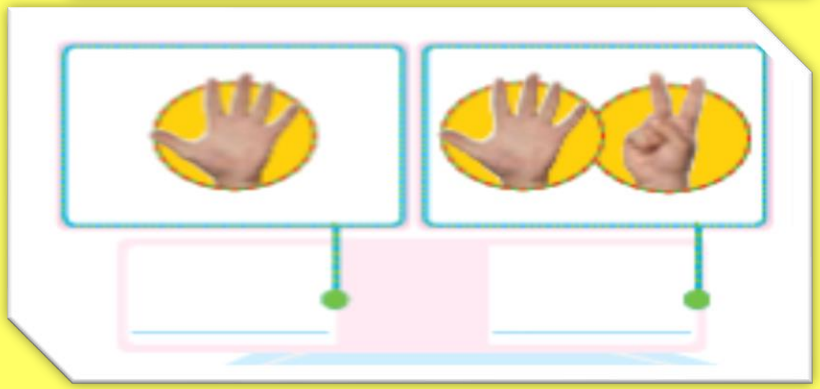

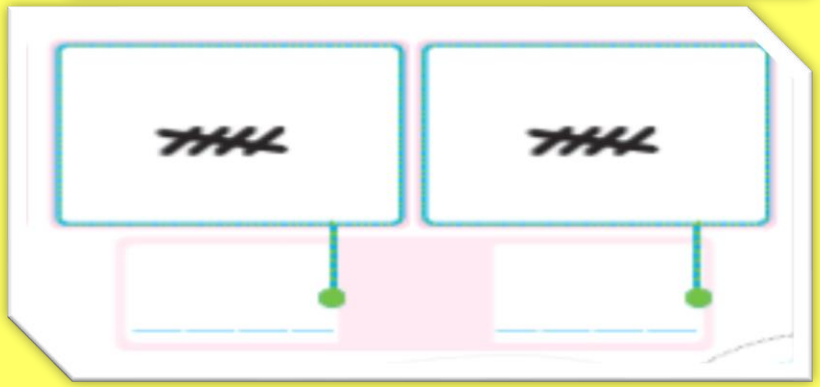

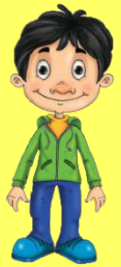

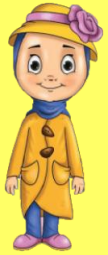

علوی
مدارس هزاره سوم

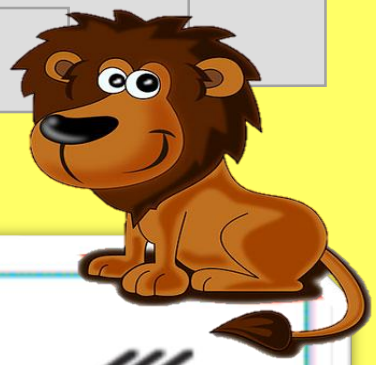

مثل نمونه از علامت کمتر ، بیشتر یا مساوی استفاده کن .

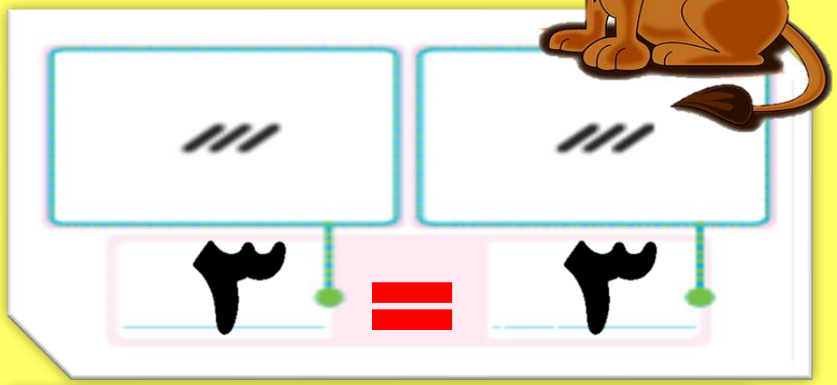

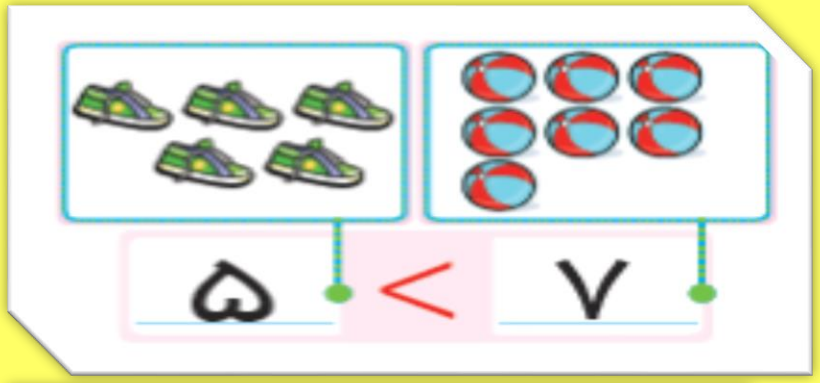

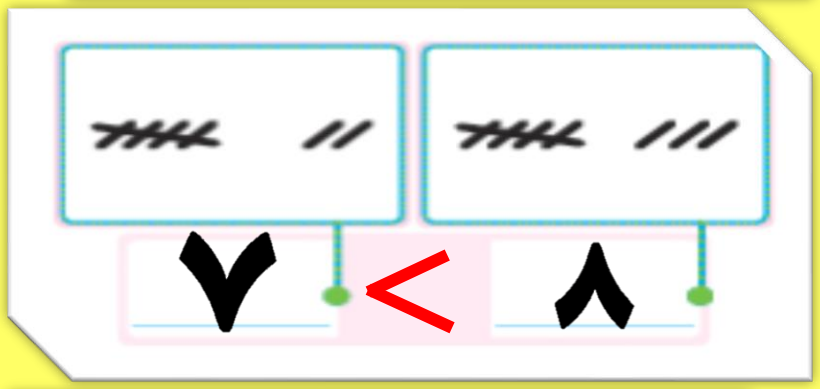

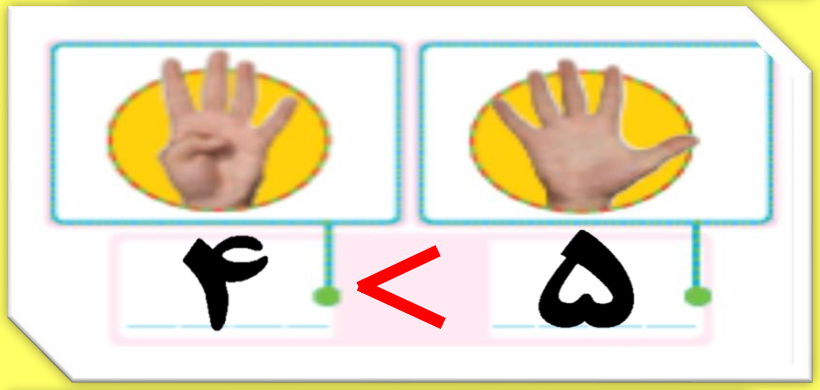

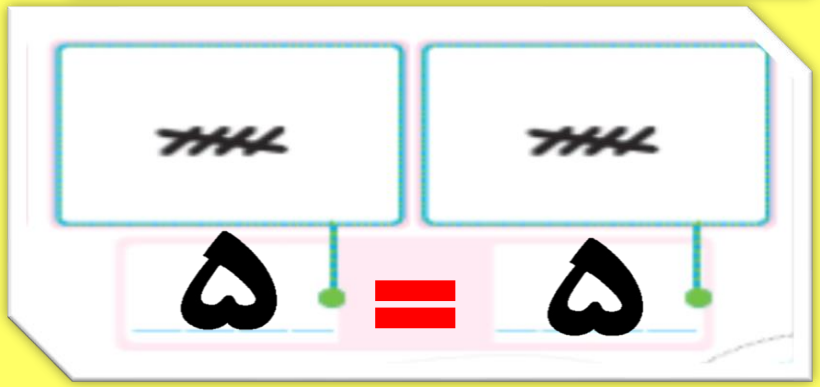

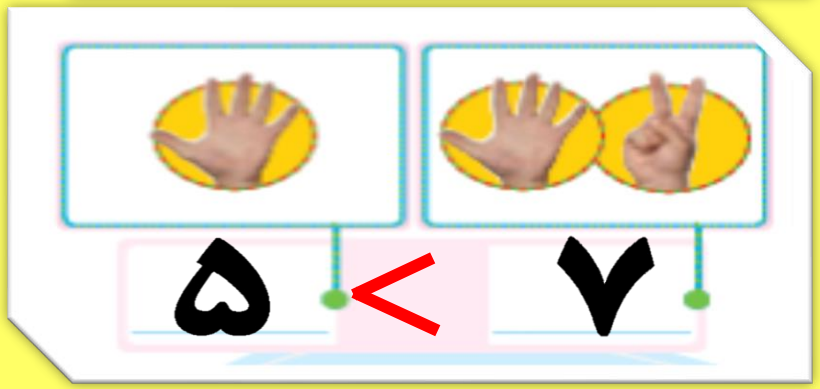

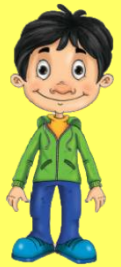

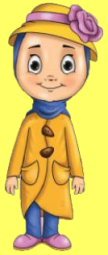

علوی
مدارس هزاره سوم

خداحافظ

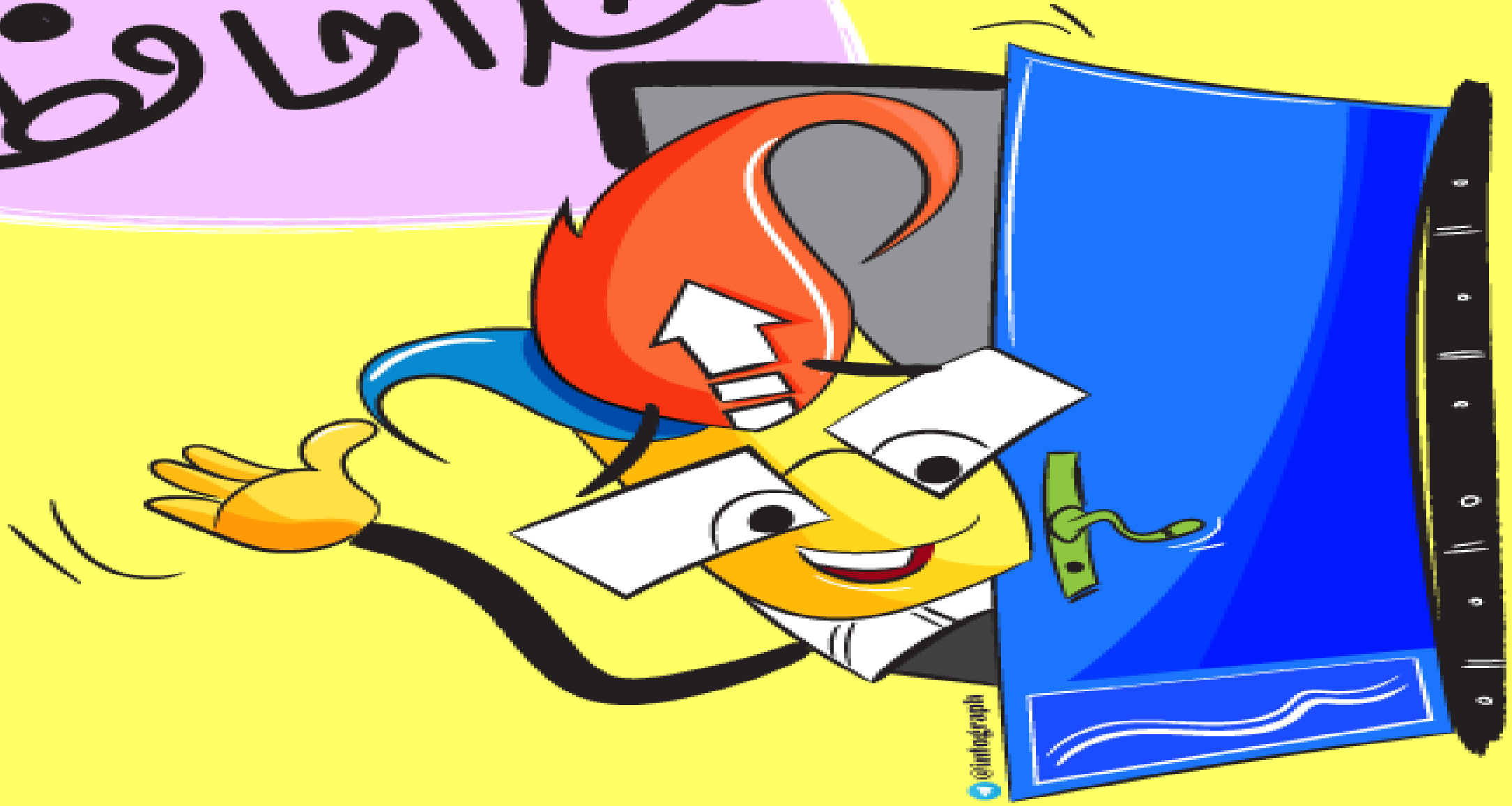

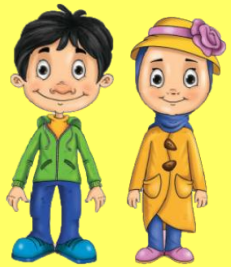