علوی
مدارس هزاره سوم

به نام خدا

درس ریاضی تم 13

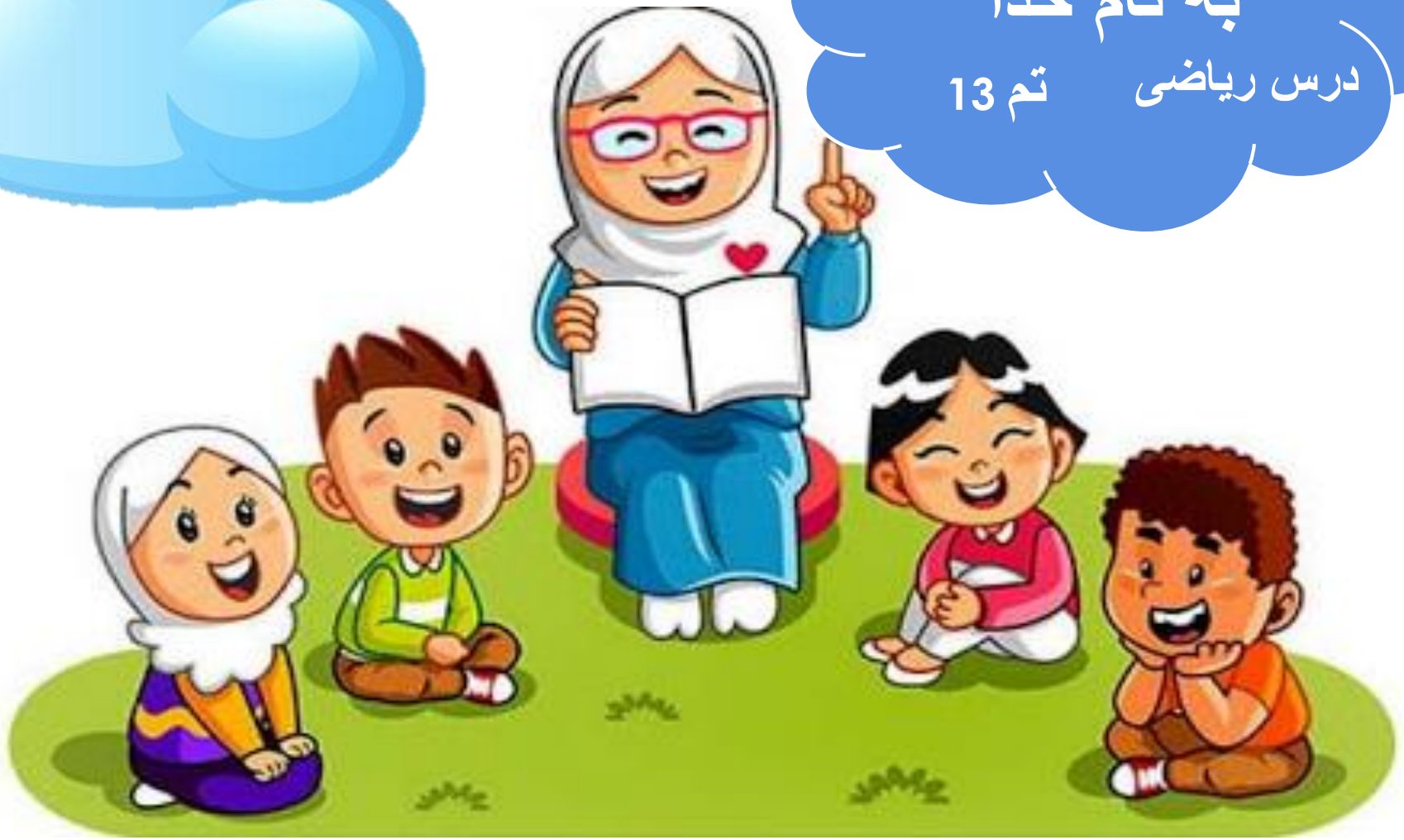

علوی
مدارس هزاره سوم

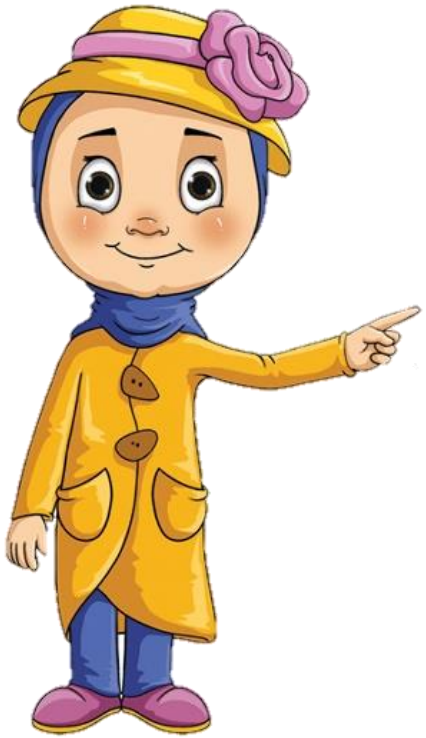

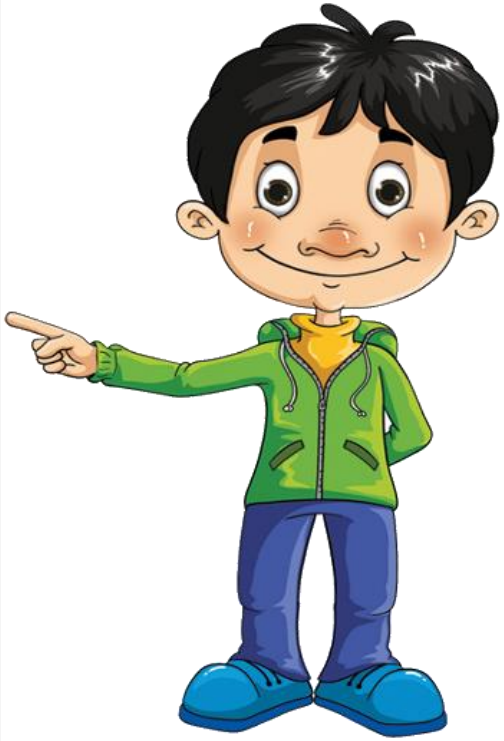

دو عدد پیدا کن که جمع آن ها برابر با عددی باشد که بالای آن ستون نوشته شده است .

۱۰	
۱۰	۰
۹	۱
۸	۲
۷	۳
۶	۴
۵	۵
۴	۶
۳	۷
۲	۸
۱	۹
۰	۱۰

۹	
۹	۰
۸	۱
۷	۲
۶	۳
۵	۴
۴	۵
۳	۶
۲	۷
۱	۸
۰	۹

۸	
۸	۰
۷	۱
۶	۲
۵	۳
۴	۴
۳	۵
۲	۶
۱	۷
۰	۸

۷	
۷	۰
۶	۱
۵	۲
۴	۳
۳	۴
۲	۵
۱	۶
۰	۷

علوی
مدارس هزاره سوم

بچه ها الگو

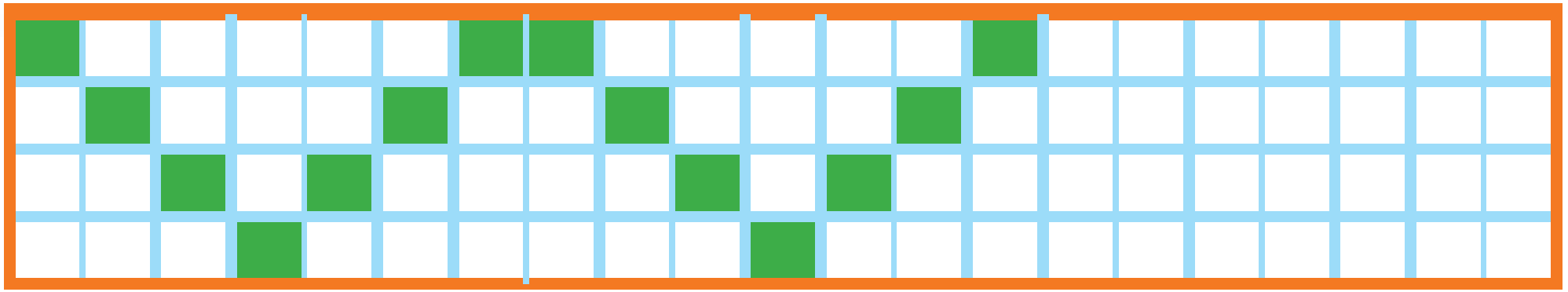

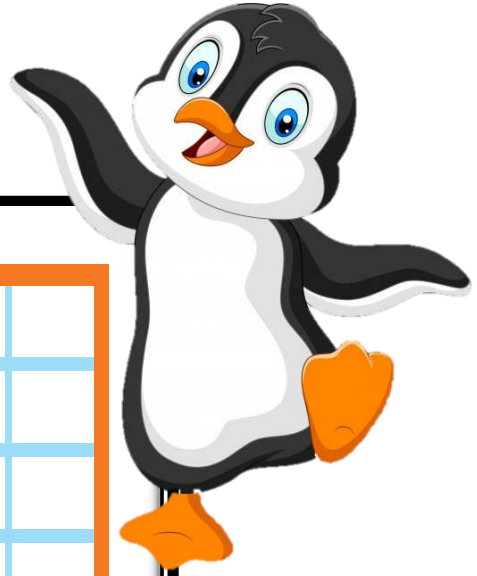

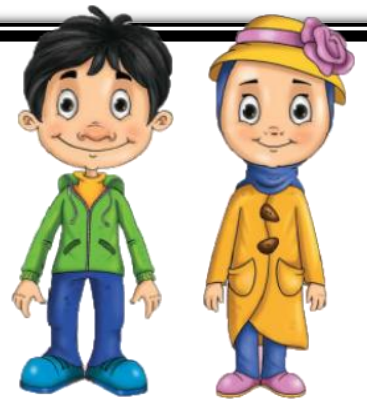

علوی
مدارس هزاره سوم

بچه ها الگو

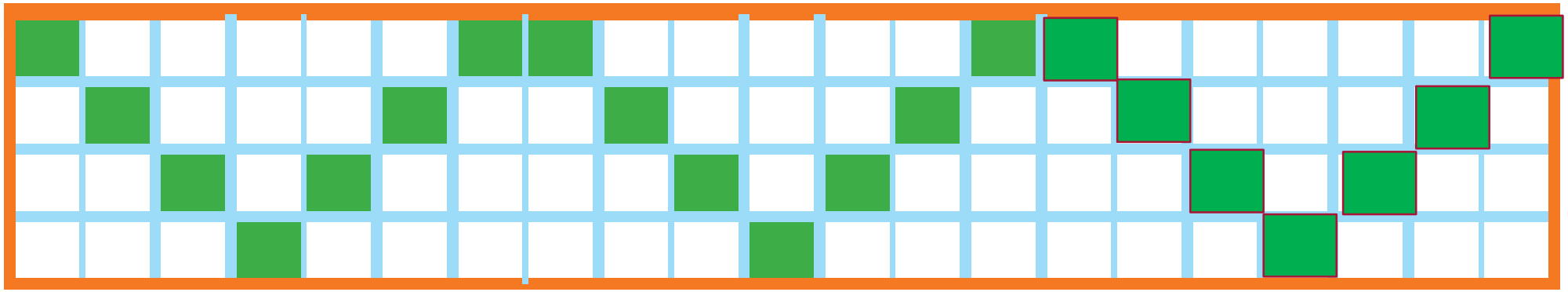

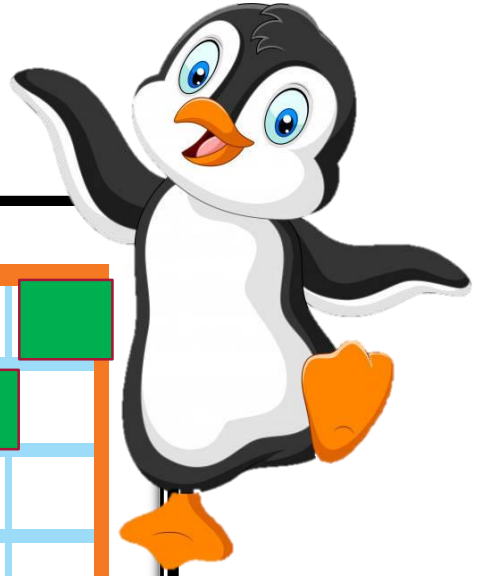

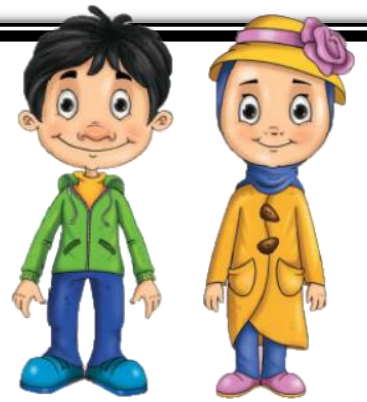

علوی
مدارس هزاره سوم

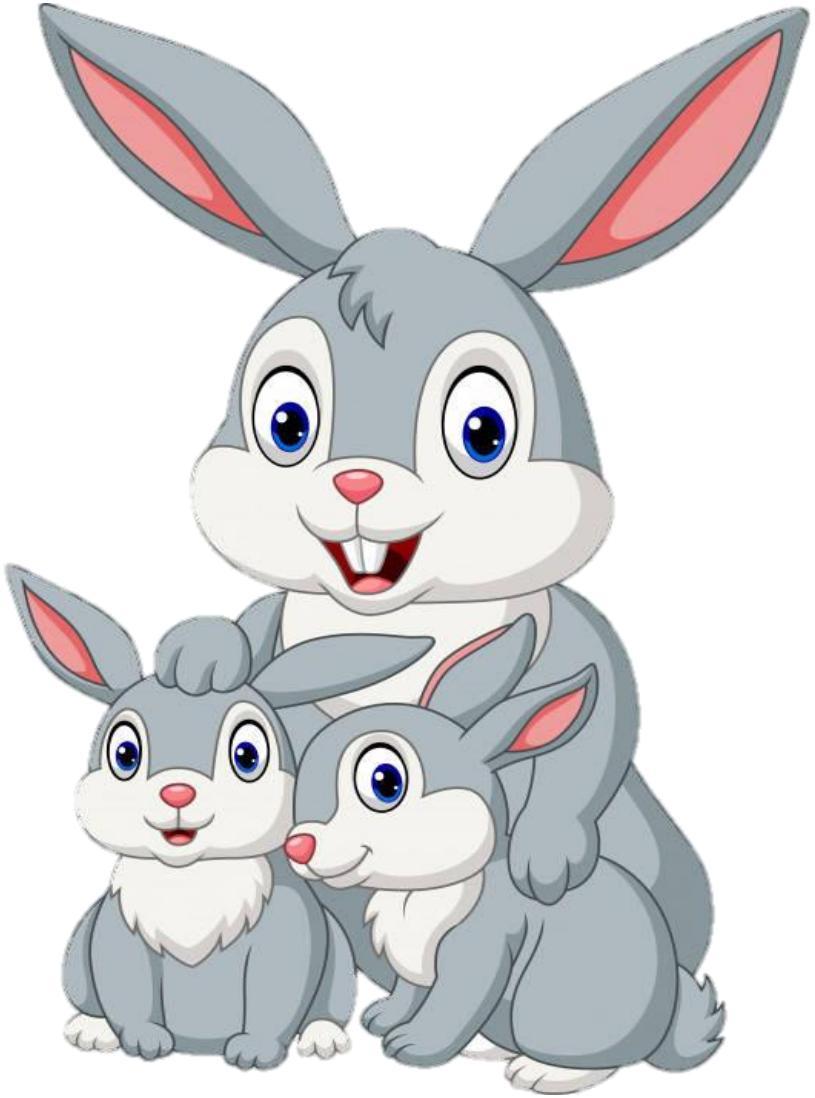

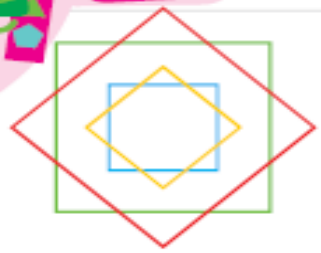

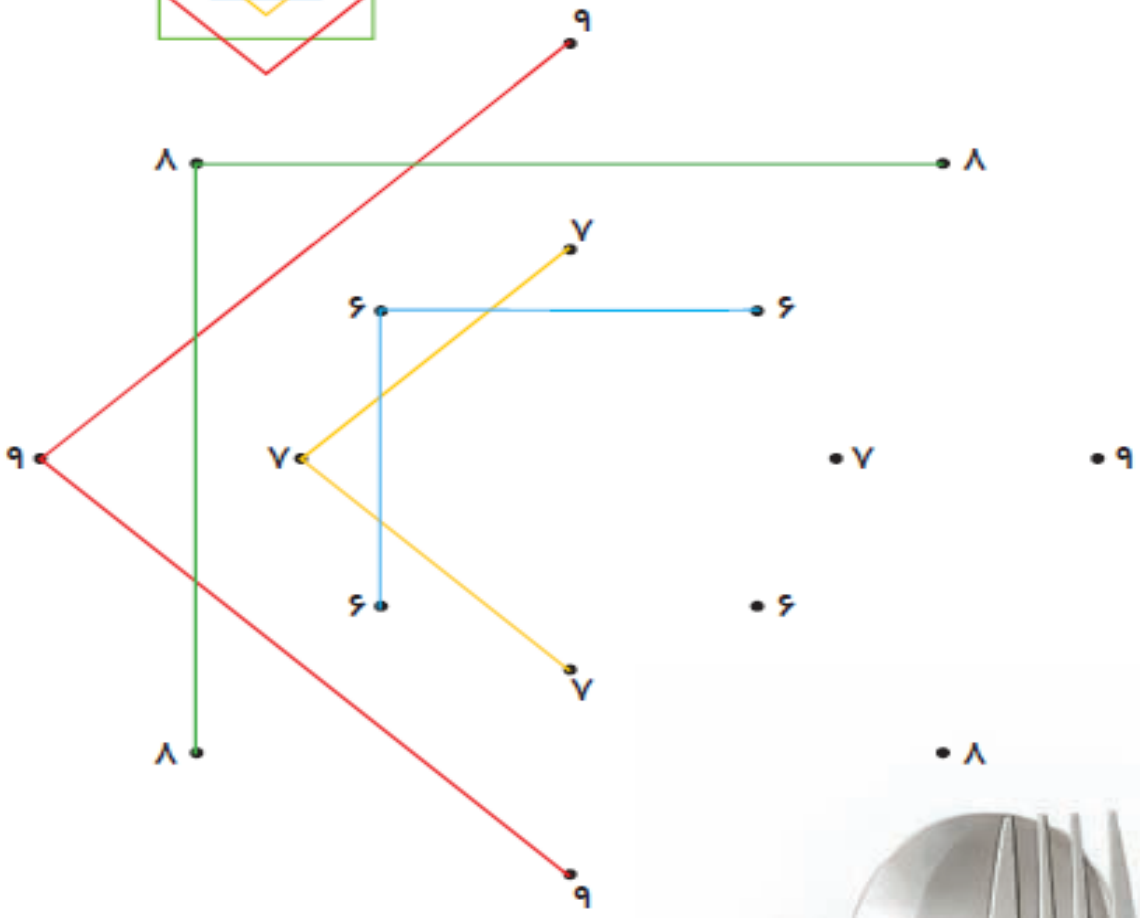

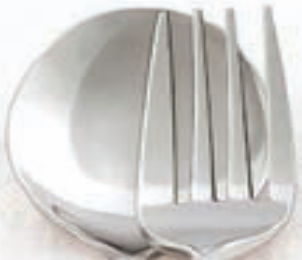

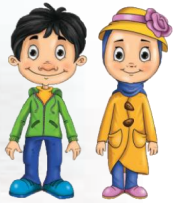

با ابزار کار کن

عددهای مثل هم را با خط کش به هم وصل کن تا شکل سمت چپ به‌دست آید.

علوی
مدارس هزاره سوم

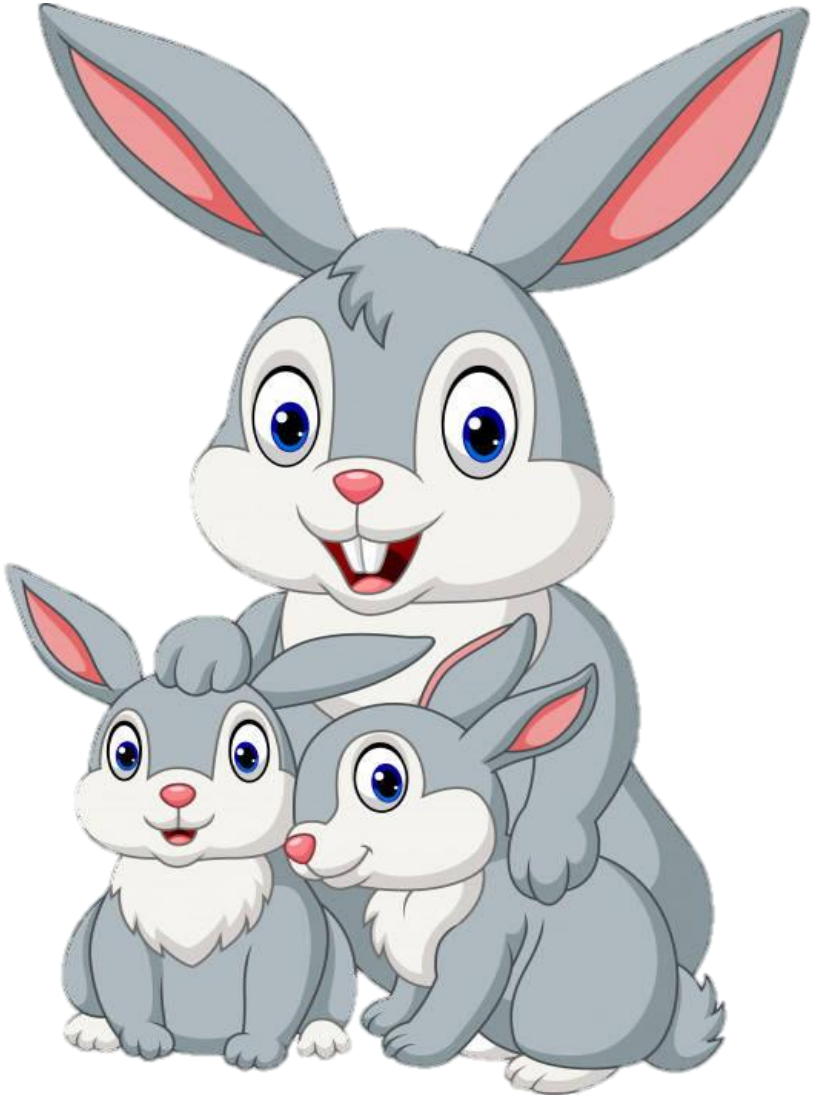

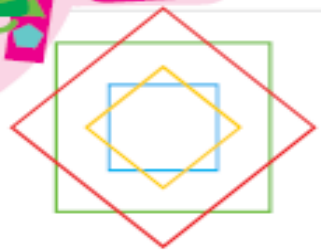

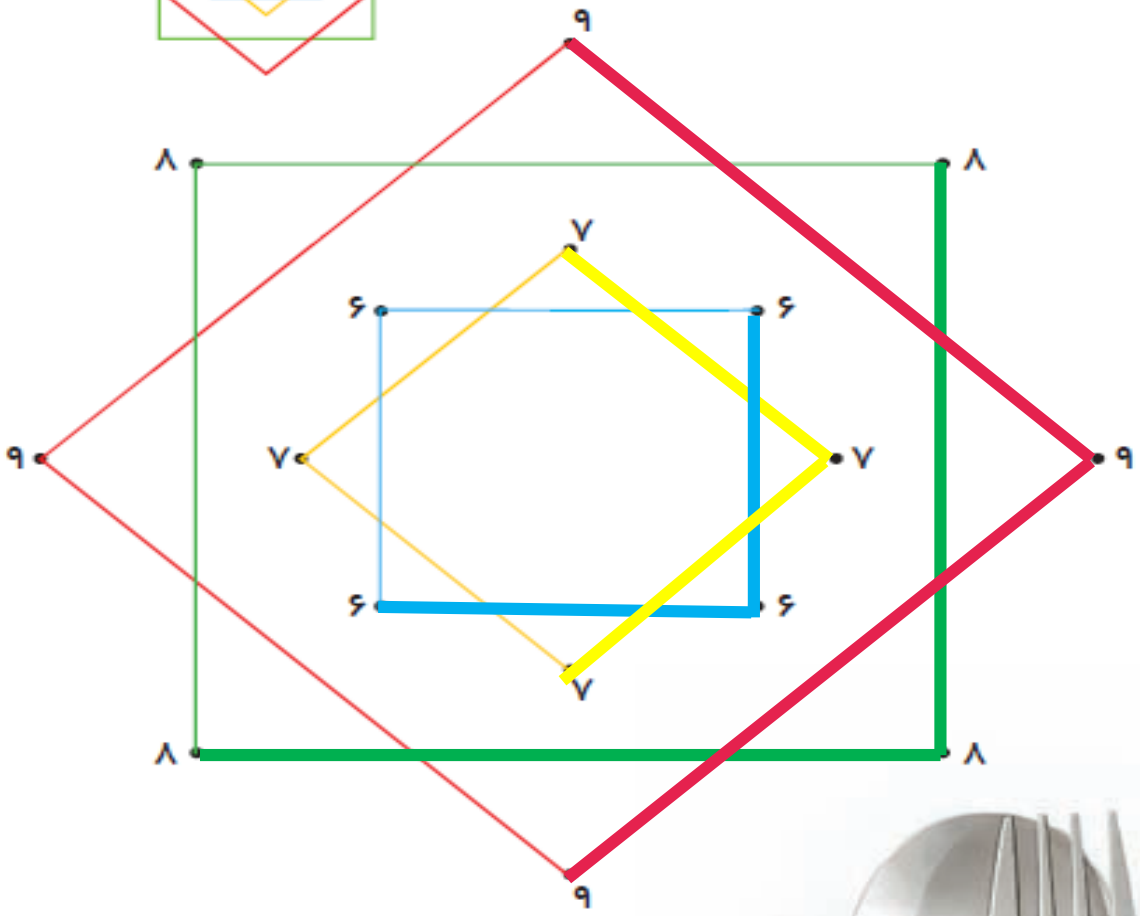

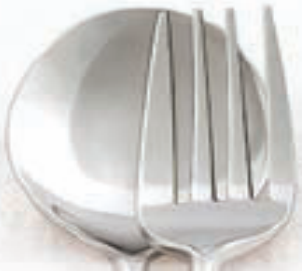

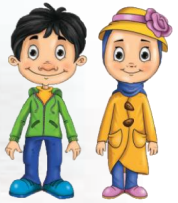

با ابزار کار کن

عددهای مثل هم را با خط کش به هم وصل کن تا شکل سمت چپ به‌دست آید.

علوی
مدارس هزاره سوم

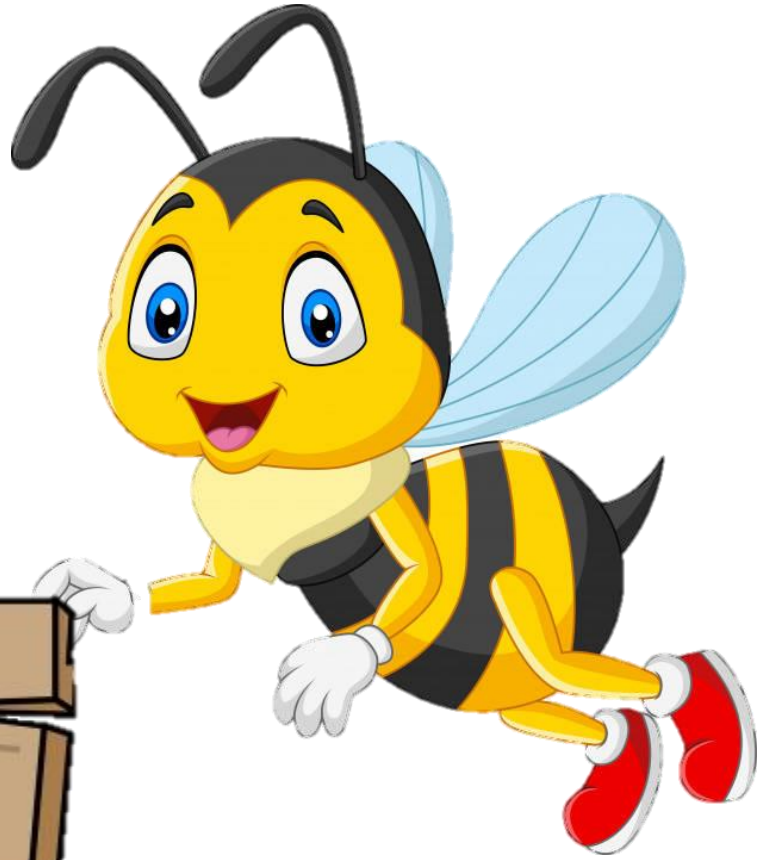

سربلند و سرافراز باشی

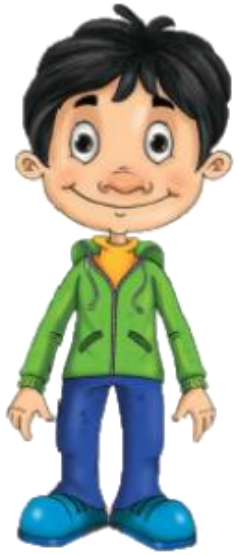

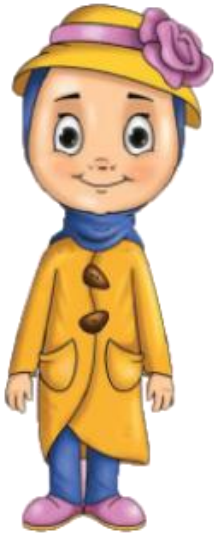