علوی
مدارس هزاره سوم

به نام ایزد توانا

درس ریاضی

تم 16

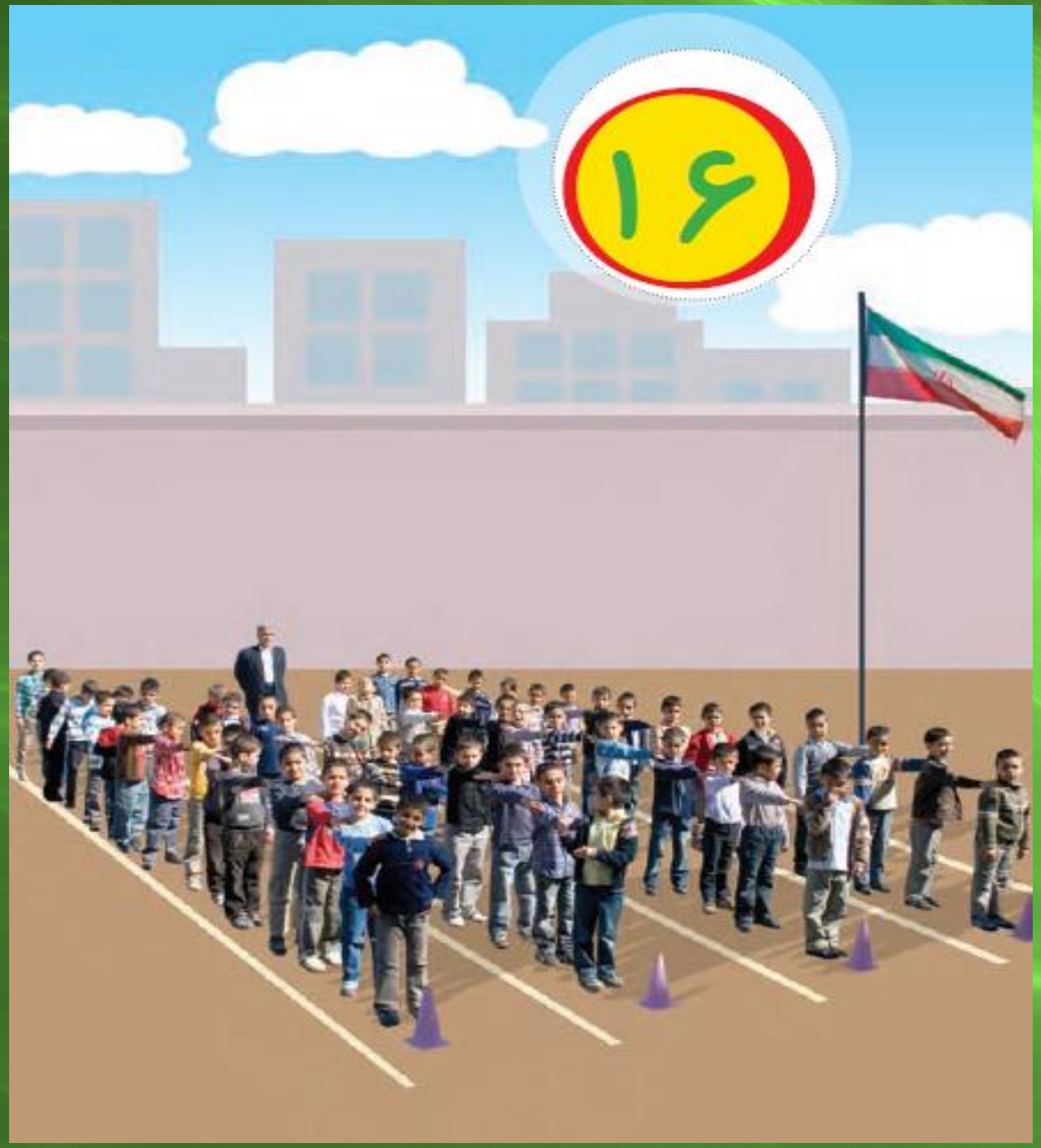

حیاط مدرسه

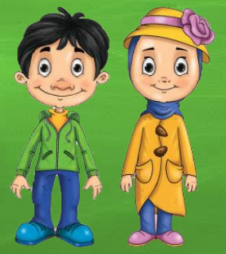

علوی
مدارس هزاره سوم

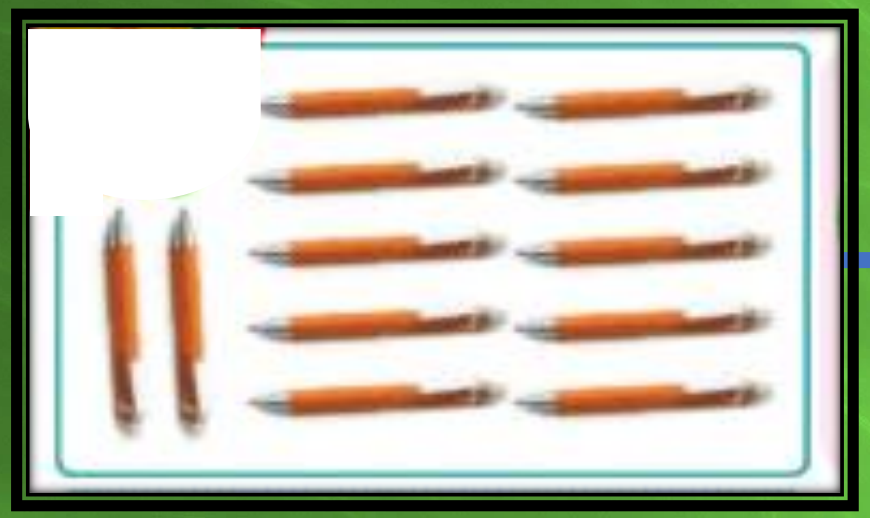

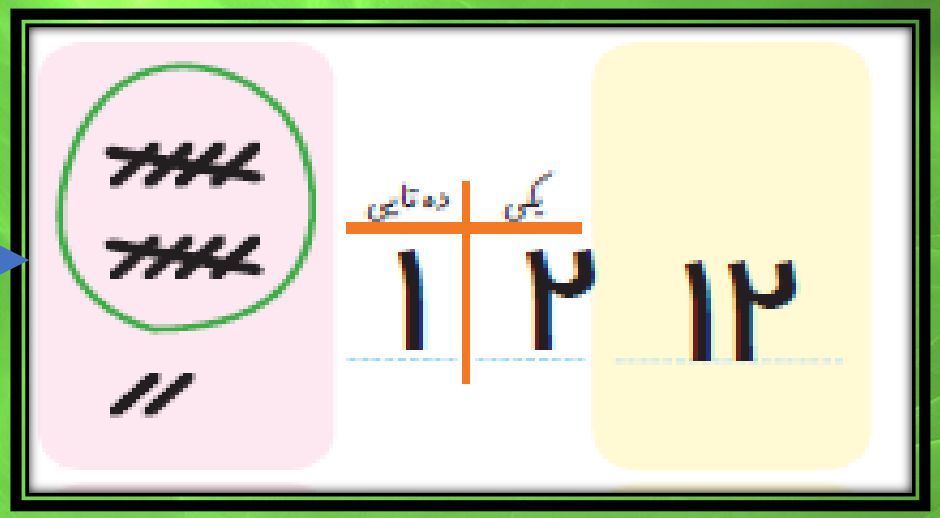

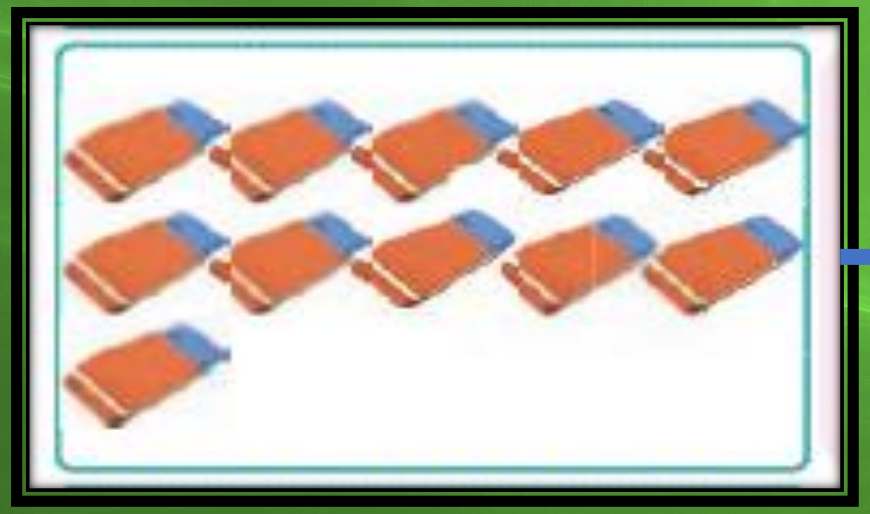

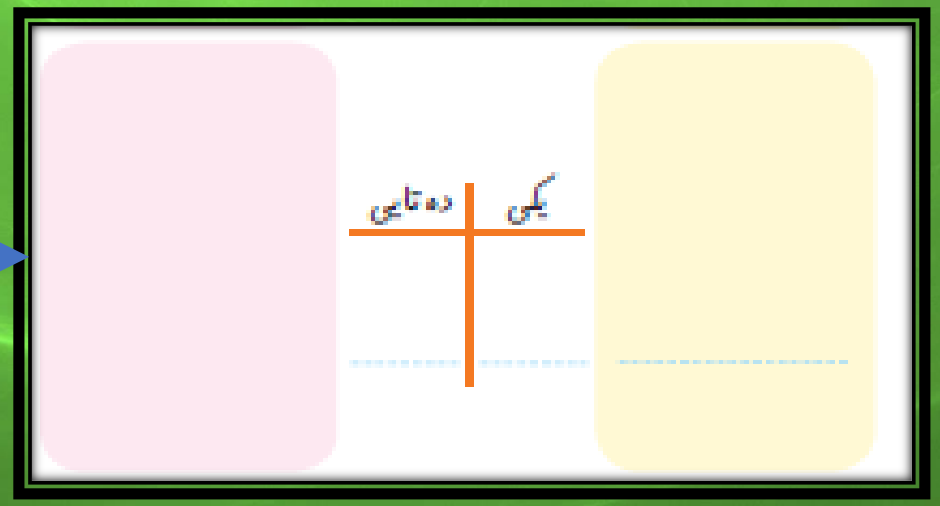

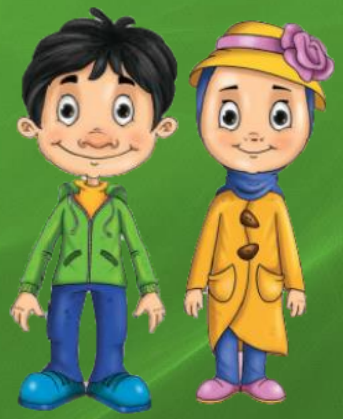

تعداد شکل های هر دسته را با چوب خط بشمار .با شکل ها دسته های ده تایی درست کن .
جدول را کامل کن و عدد مربوط به هر دسته را بنویس .

علوی
مدارس هزاره سوم

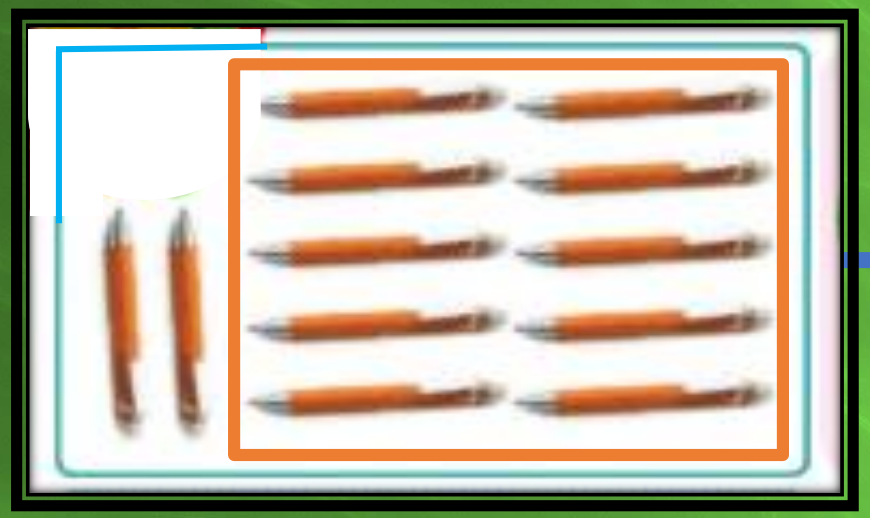

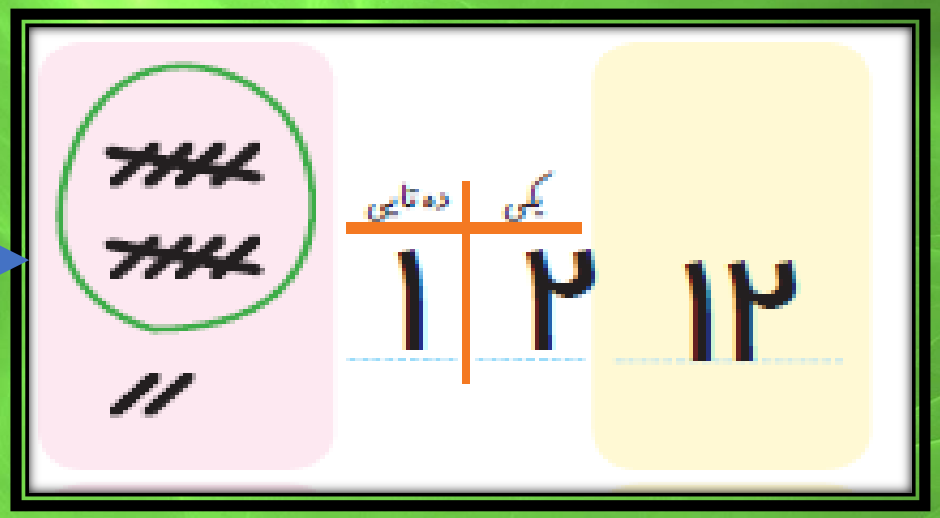

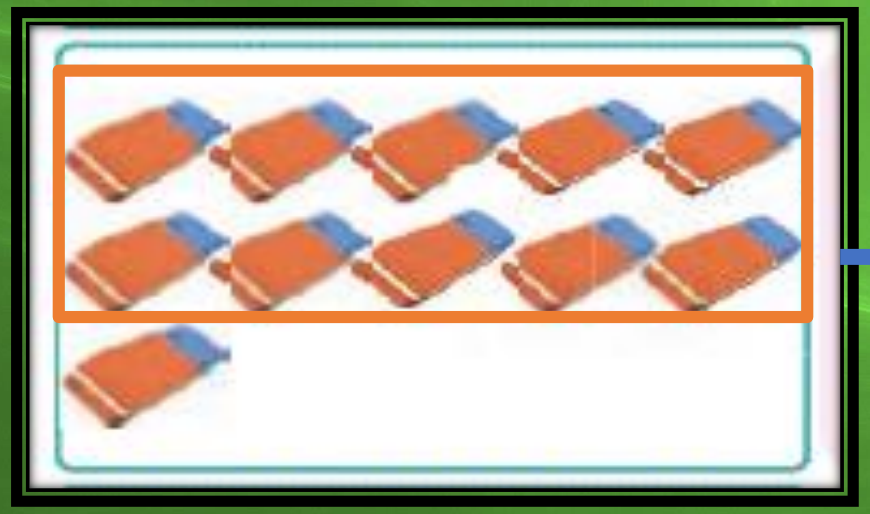

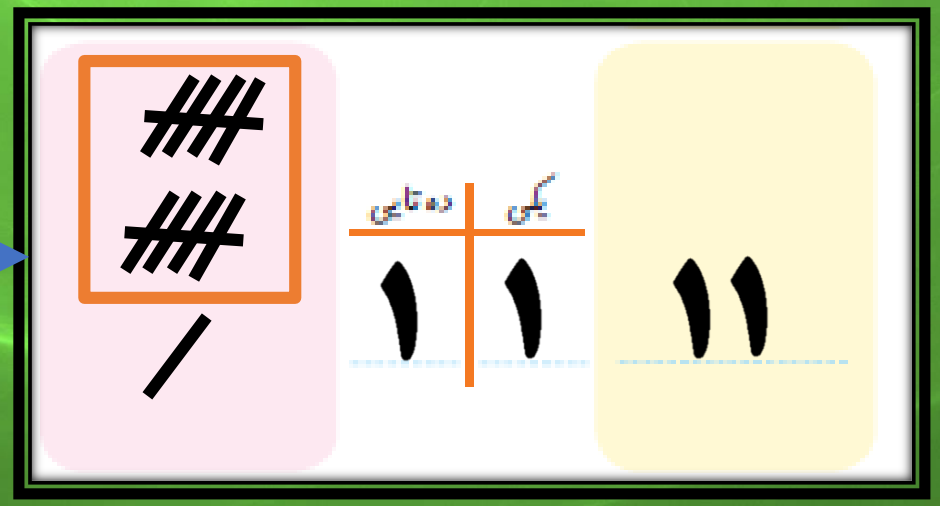

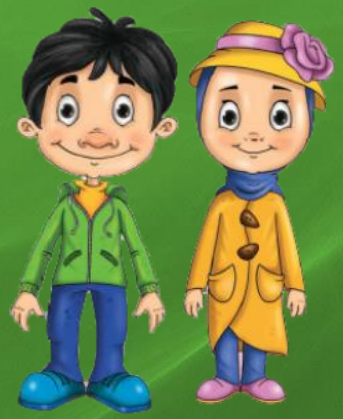

تعداد شکل های هر دسته را با چوب خط بشمار .با شکل ها دسته های ده تایی درست کن .
جدول را کامل کن و عدد مربوط به هر دسته را بنویس .

علوی
مدارس هزاره سوم

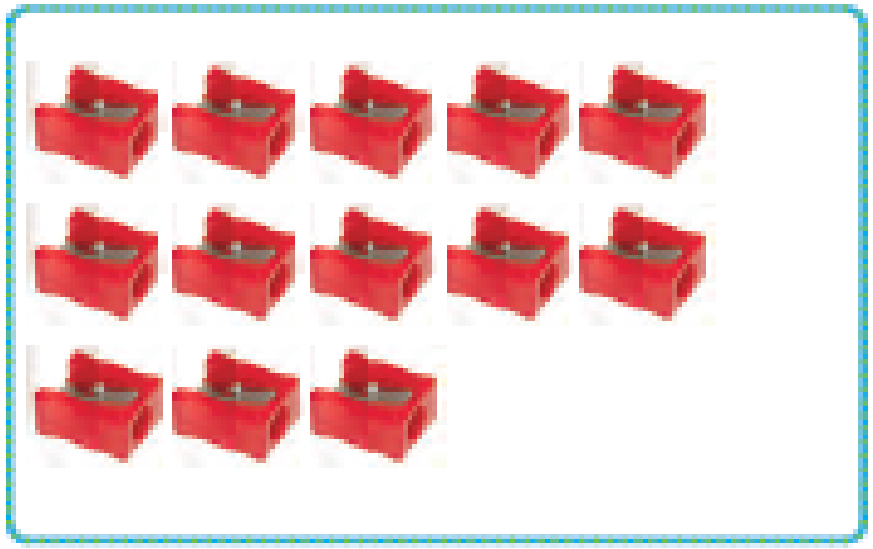

یکی	ده تایی

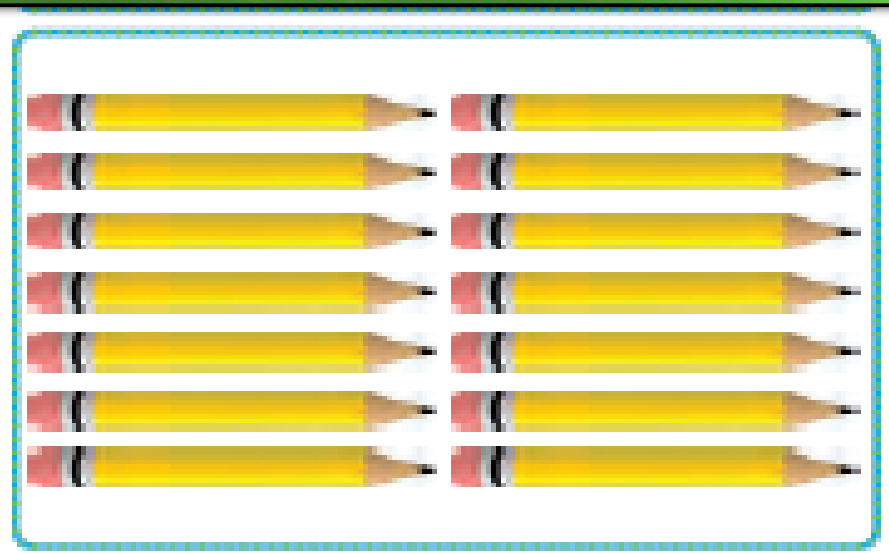

یکی	ده تایی

علوی
مدارس هزاره سوم

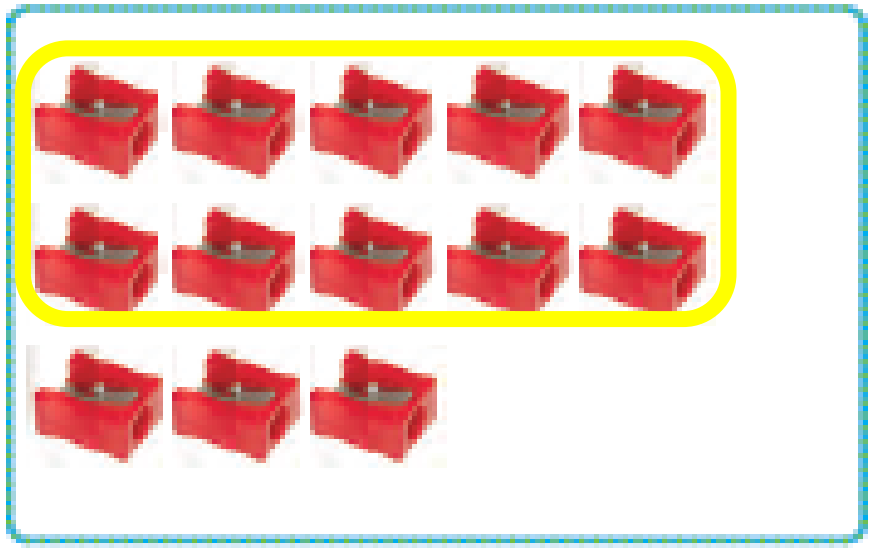

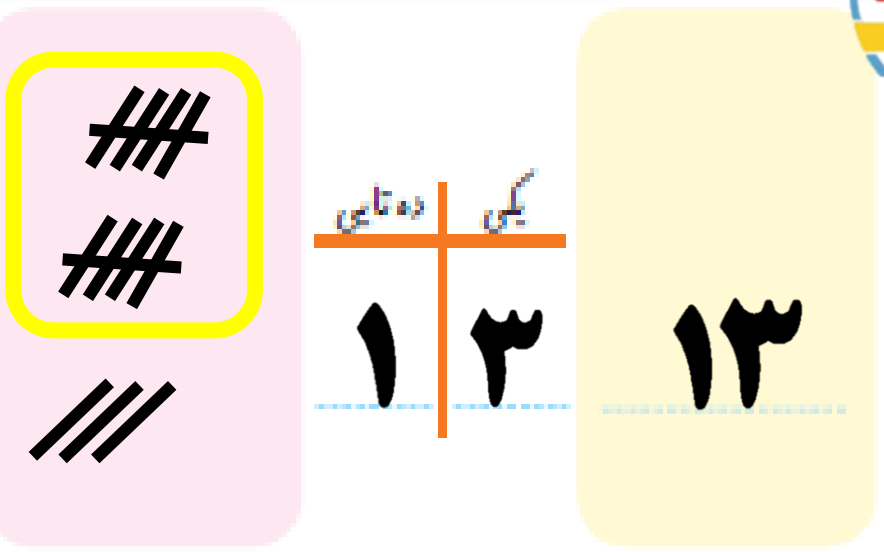

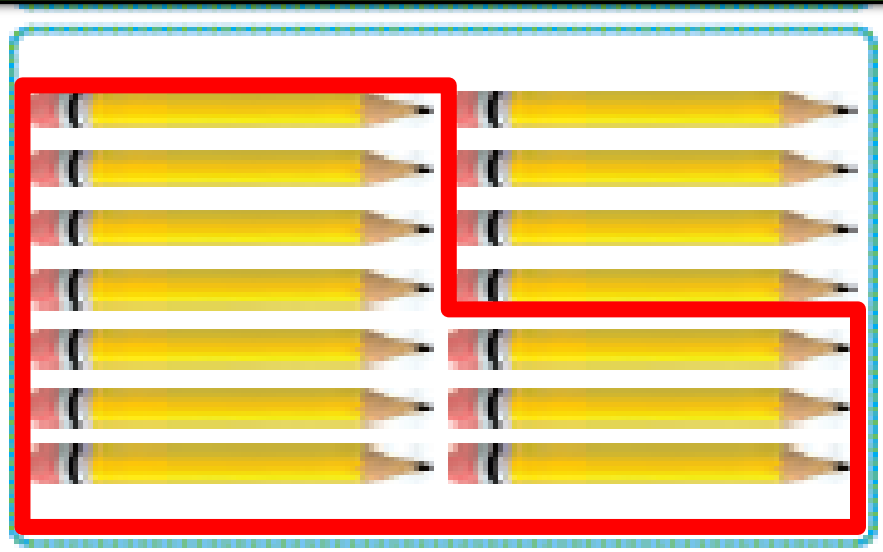

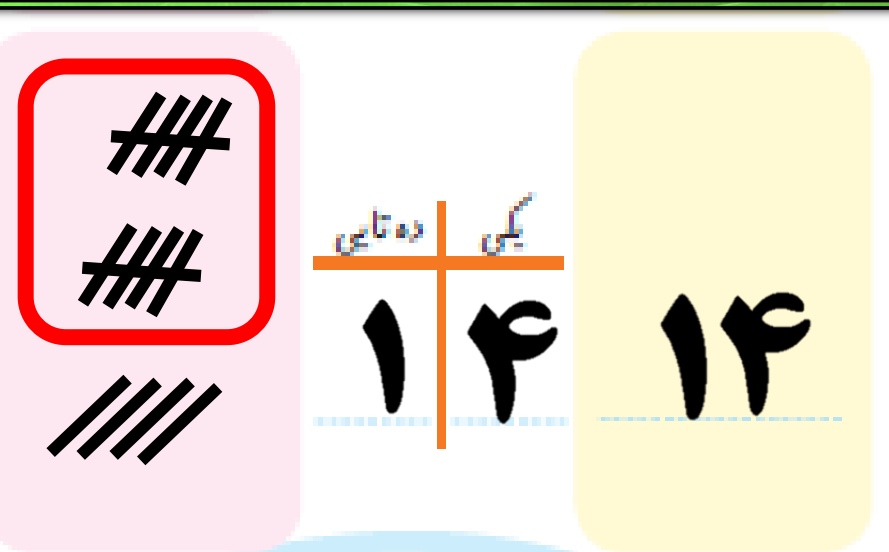

هر دسته چند شکل دارد ؟ با چوب خط بشمار و عدد هر دسته را بنویس .

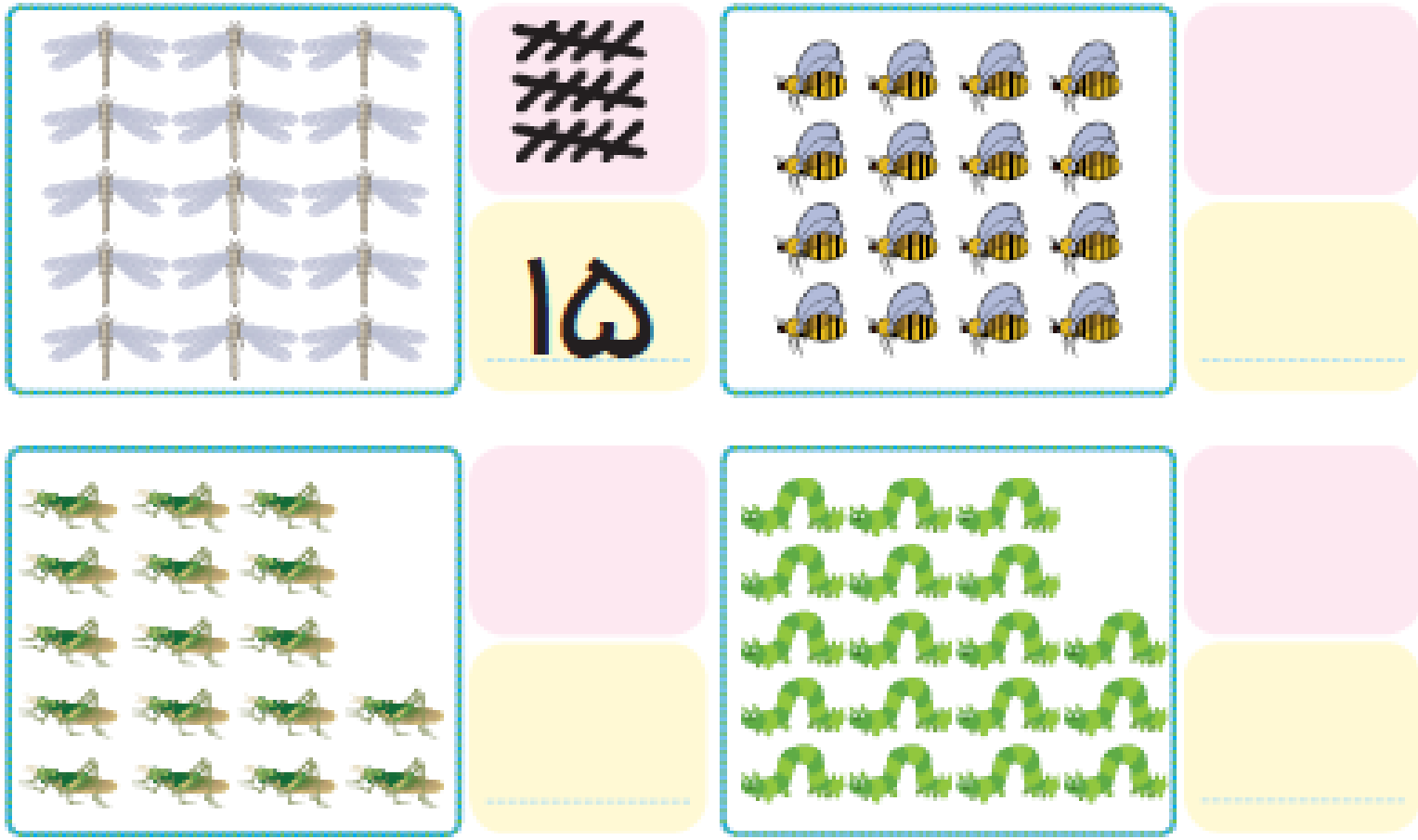

هر دسته چند شکل دارد ؟ با چوب خط بشمار و عدد هر دسته را بنویس .

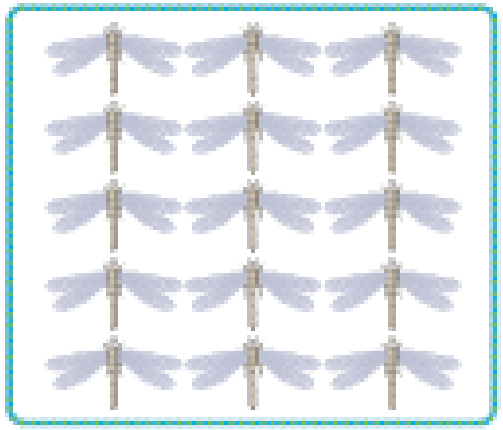

۱۵

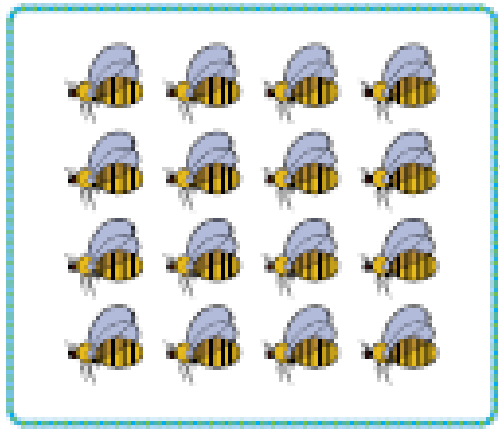

۱۶

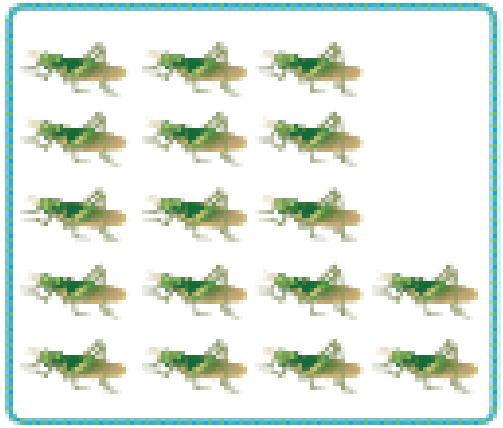

۱۷

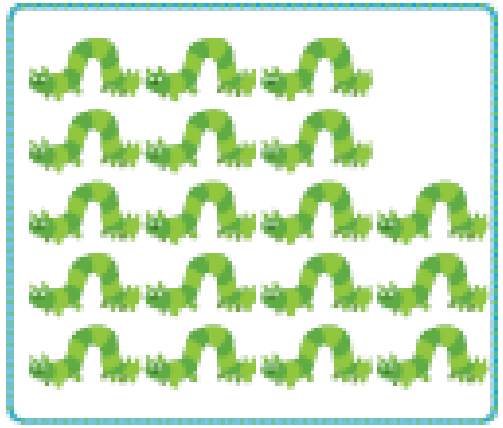

۱۸

علوی
مدارس هزاره سوم

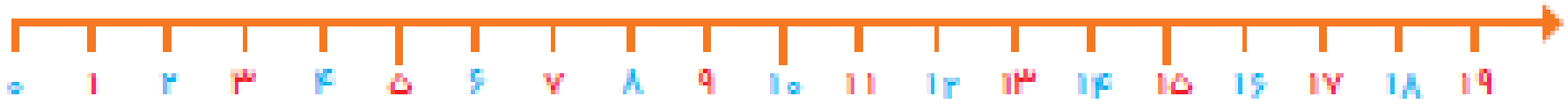

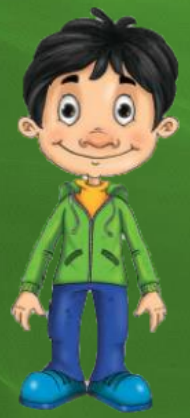

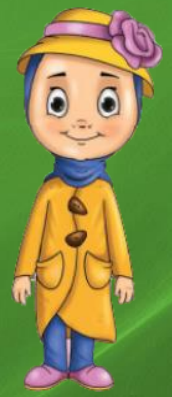

دلبندم اعداد را به ترتیب ادامه بده .

۱۱_ ۱۲_ ۱۳

علوی
مدارس هزاره سوم

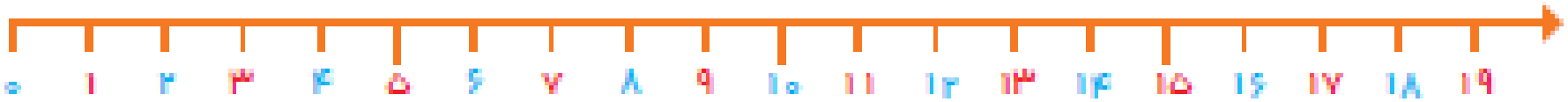

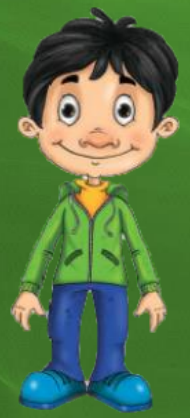

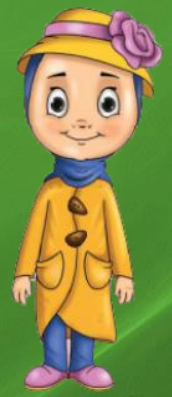

دلبندم اعداد را به ترتیب ادامه بده .

۱۱ _ ۱۲ _ ۱۳ _ ۱۴ _ ۱۵ _ ۱۶ _ ۱۷ _ ۱۸ _ ۱۹ _

علوی
مدارس هزاره سوم

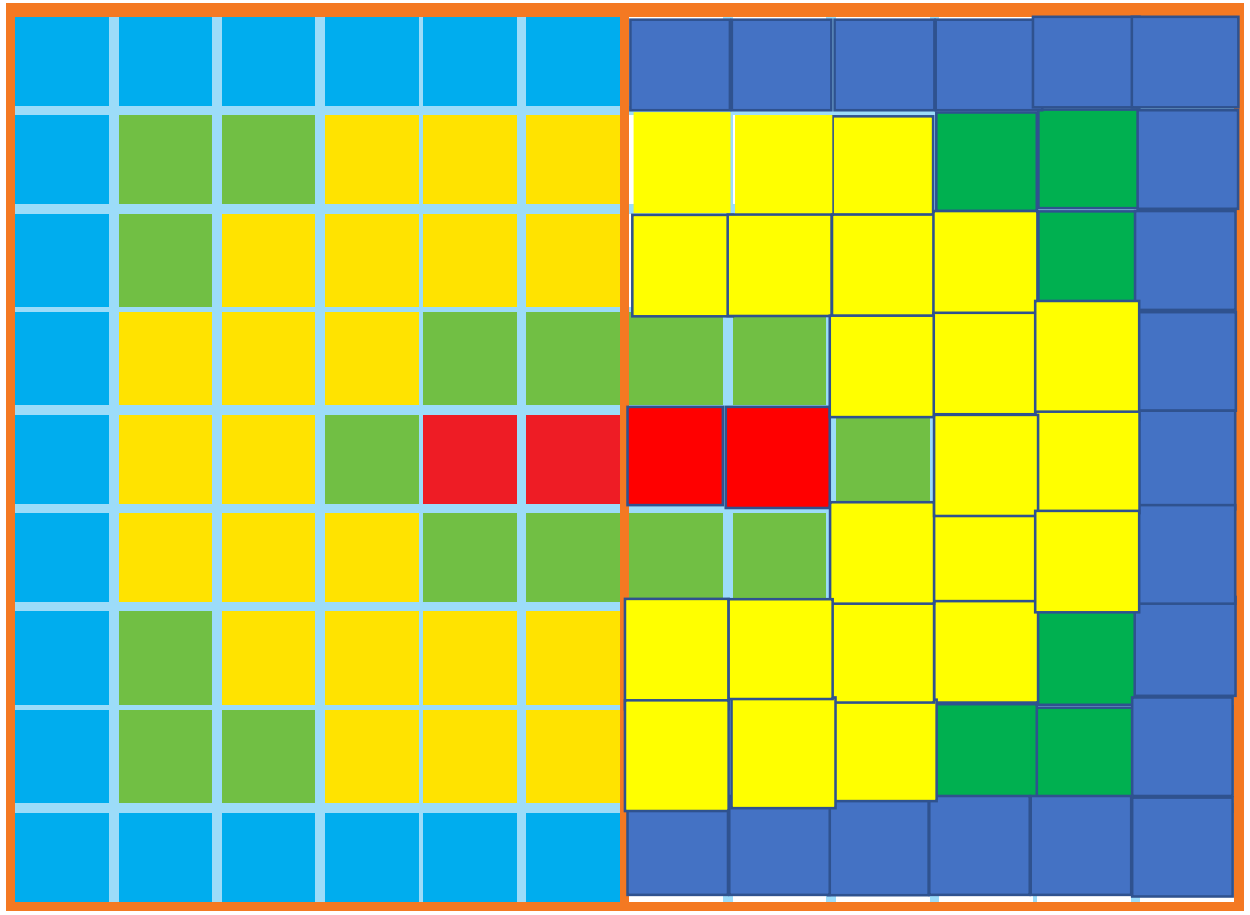

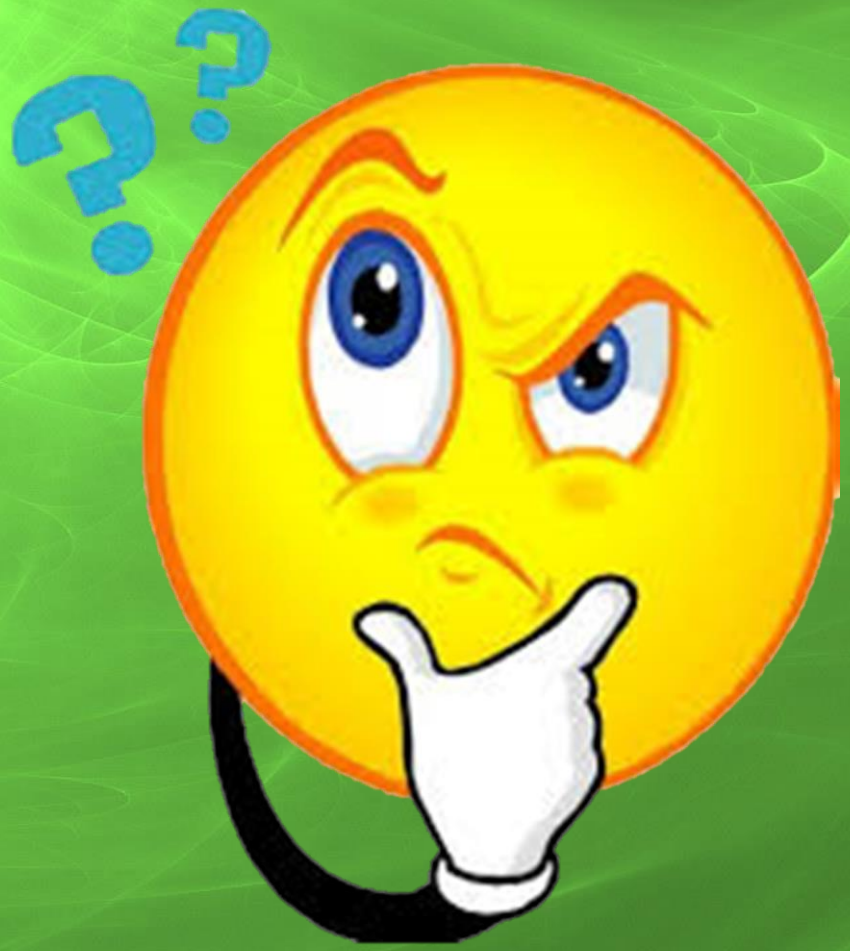

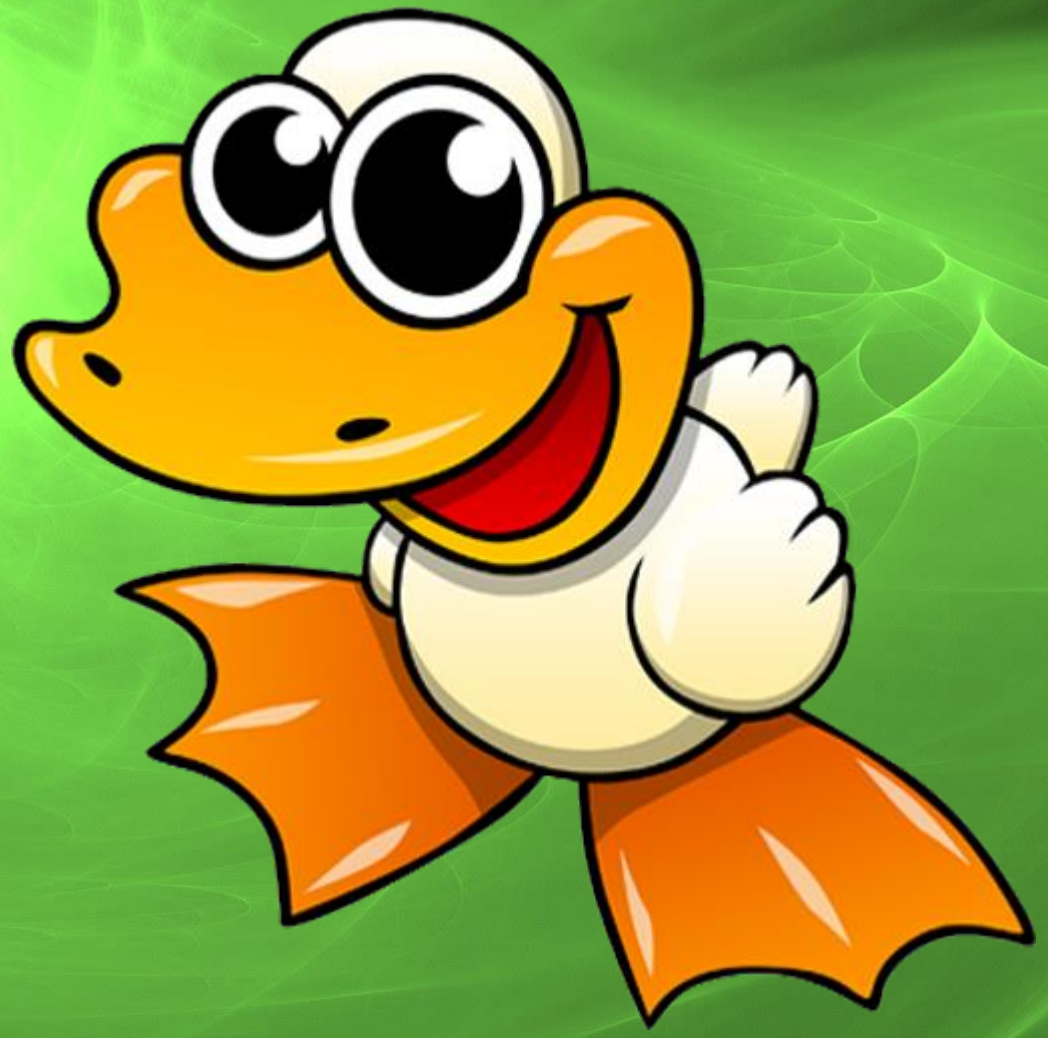

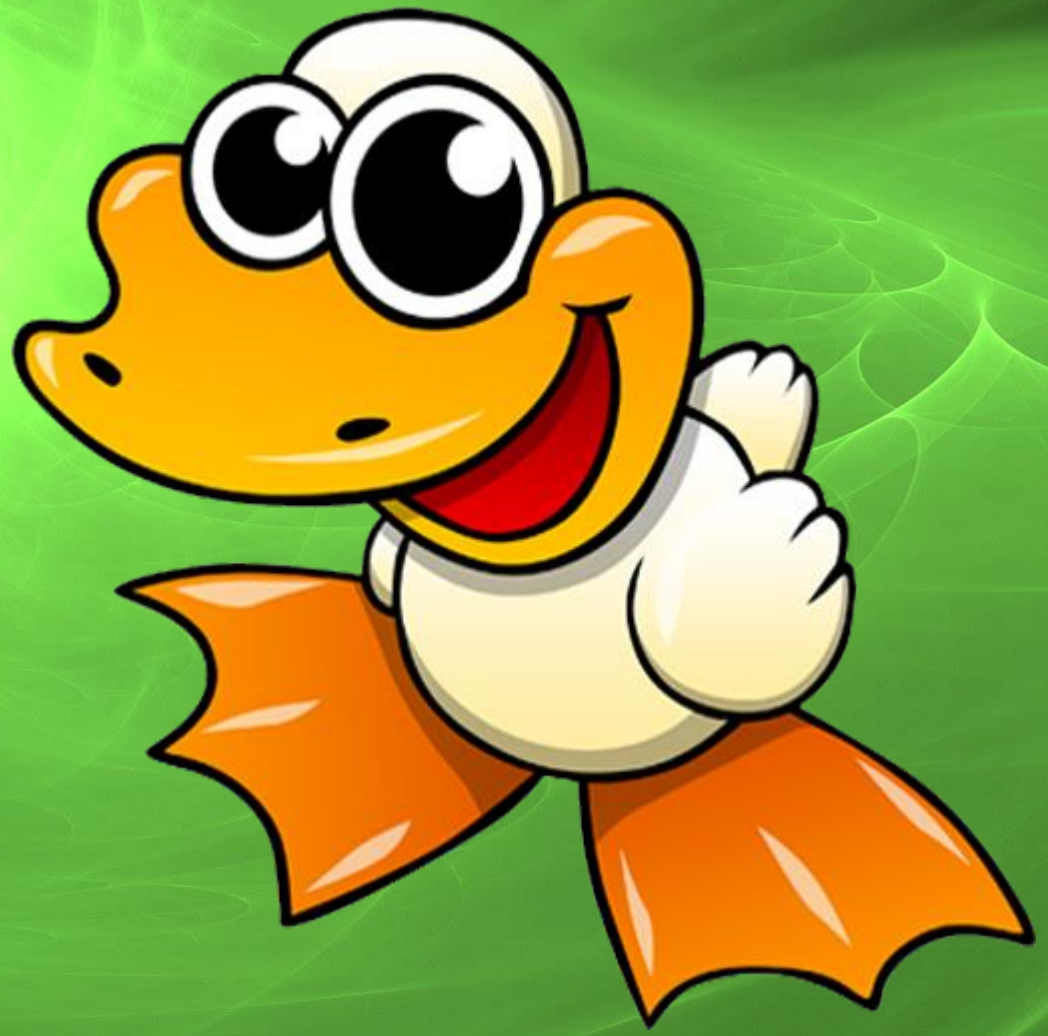

نیمه ی سمت راست شکل را مثل سمت چپ کامل ورنگ کن .

	۱	۵	۲	۶	۷	۹	۸	۳
۲		۶	۵	۸	۳	۷	۴	۱
۷	۳		۱	۹	۴	۲	۵	۶
۱	۲	۹		۴	۶	۵	۳	۷
۵	۸	۳	۷		۹	۱	۶	۴
۶	۷	۴	۳	۱		۸	۹	۲
۸	۵		۴	۳	۱		۲	۹
۳		۱	۹	۵	۲	۴		۸
	۴	۲	۶	۷	۸	۳	۱	

۴	۱	۵	۲	۶	۷	۹	۸	۳
۲	۹	۶	۵	۸	۳	۷	۴	۱
۷	۳	۸	۱	۹	۴	۲	۵	۶
۱	۲	۹	۸	۴	۶	۵	۳	۷
۵	۸	۳	۷	۲	۹	۱	۶	۴
۶	۷	۴	۳	۱	۵	۸	۹	۲
۸	۵	۷	۴	۳	۱	۶	۲	۹
۳	۶	۱	۹	۵	۲	۴	۷	۸
۹	۴	۲	۶	۷	۸	۳	۱	۵

علوی
مدارس هزاره سوم

پروانه ای رنگارنگ
خسته نباشی قشنگ

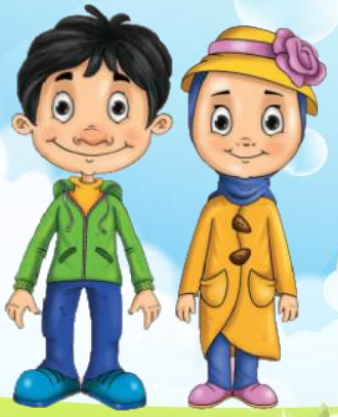