به نام خدای مهربان

ریاضیدان کوچک

آموزش مفهوم شمارش

بازی پیروی از دستورات

شناخت ستون و ردیف

آموزگار شما :خردمند

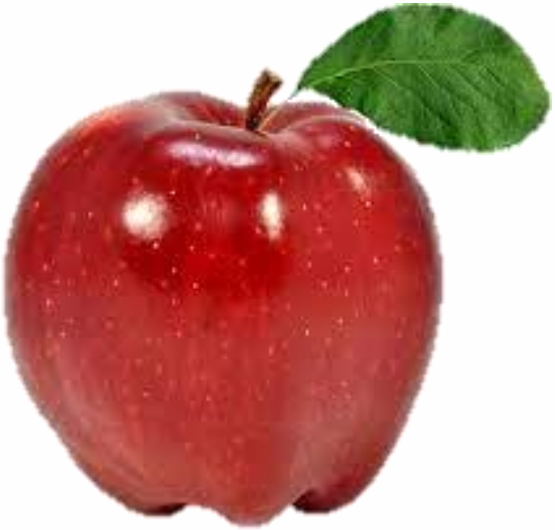

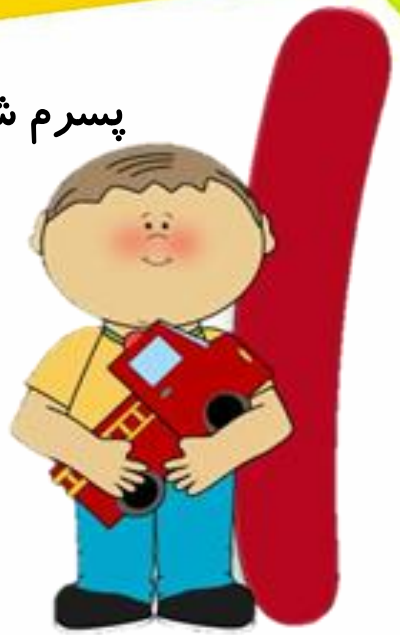

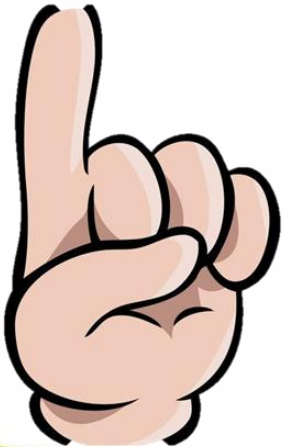

پسرم شکل ها را بشمار و به تعداد آن شکلات یا مداد بچین .

خردمند

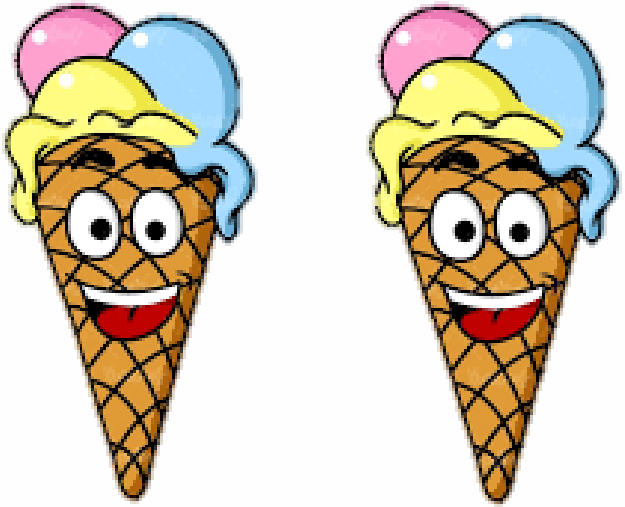

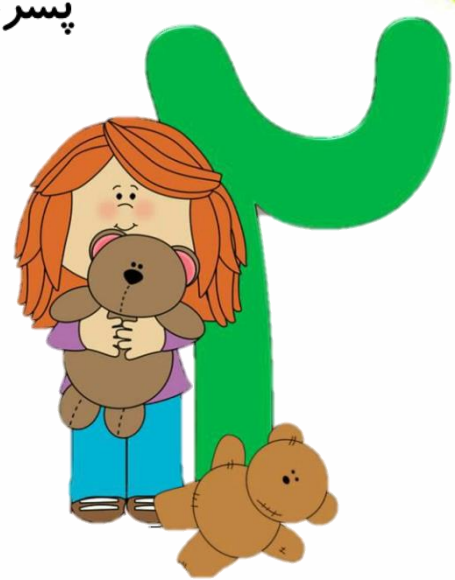

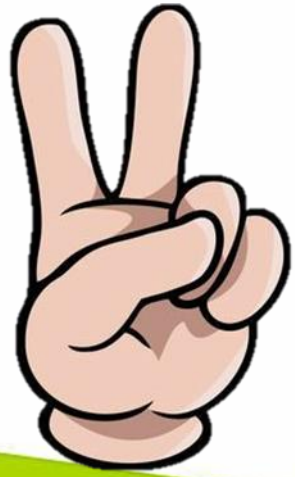

پسرم شکل ها را بشمار و به تعداد آن شکلات یا مداد بچین .

خردمند

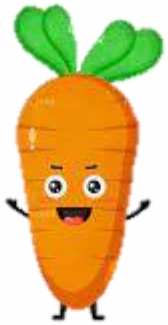

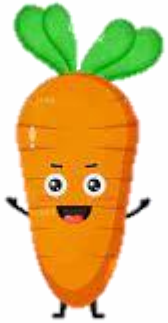

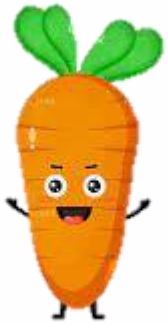

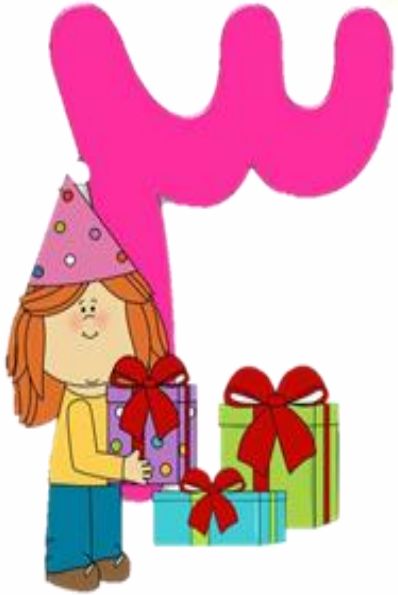

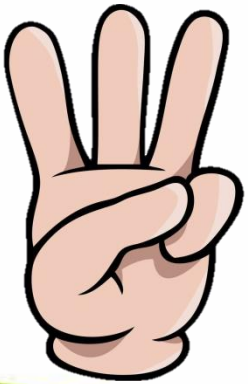

پسرم شکل ها را بشمار و به تعداد آن شکلات یا مداد بچین .

خردمند

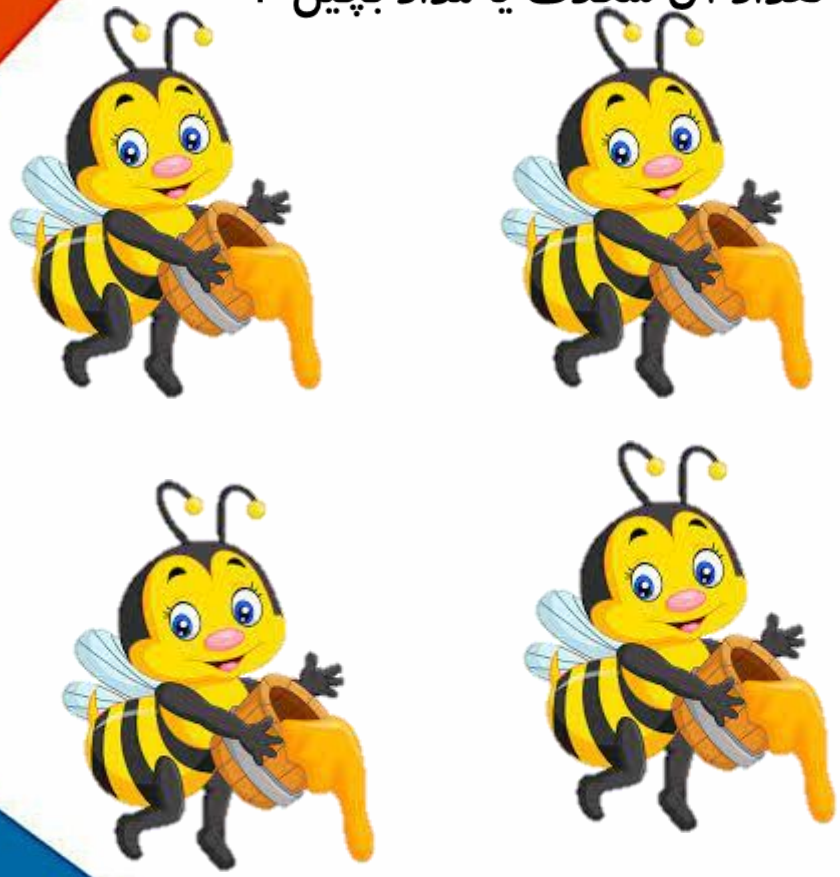

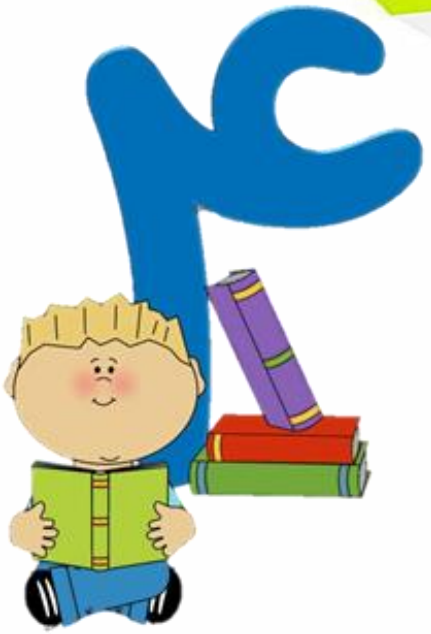

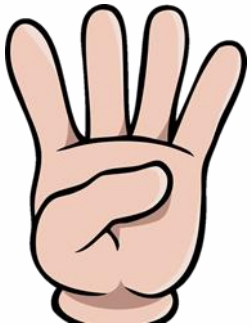

پسرم شکل ها را بشمار و به تعداد آن شکلات یا مداد بچین .

خردمند

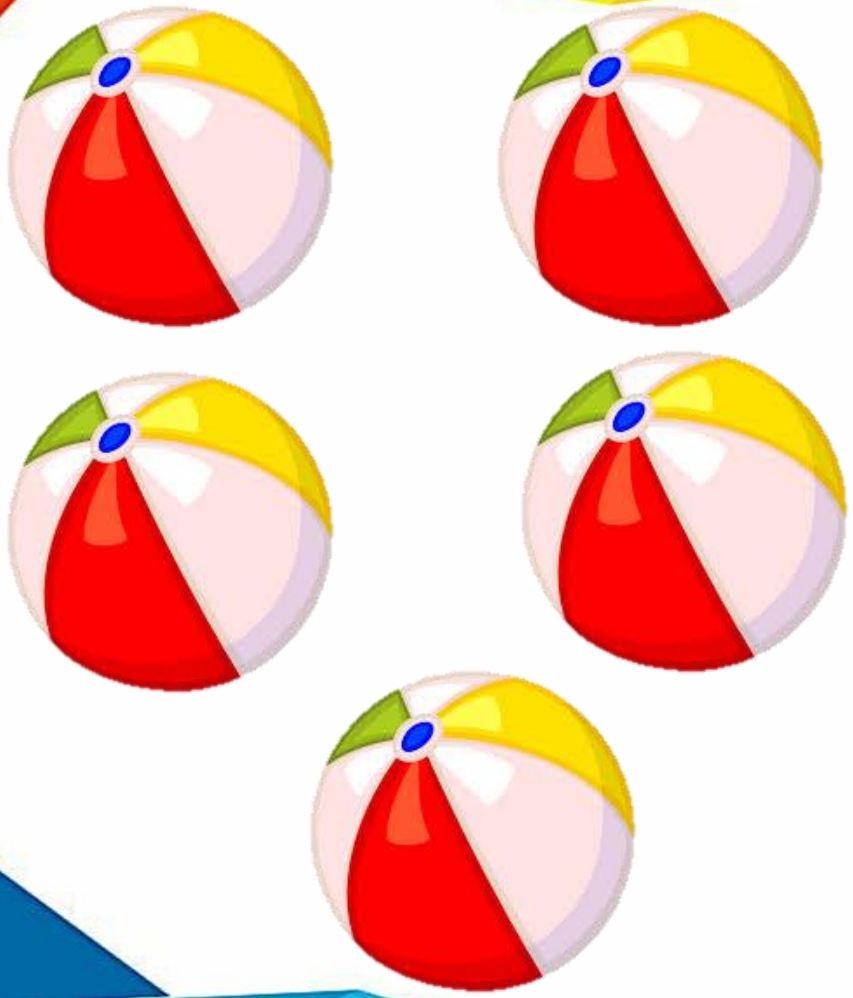

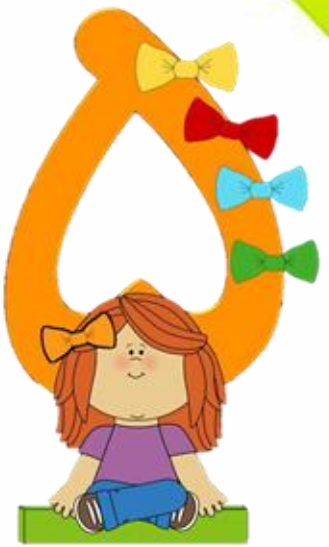

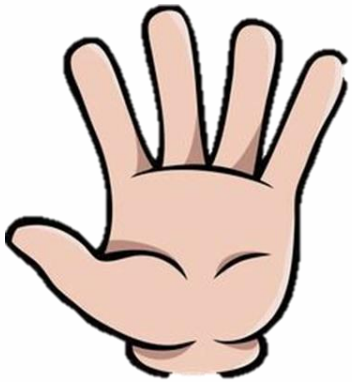

پسرم شکل ها را بشمار و به تعداد آن شکلات یا مداد بچین .

خردمند

پسرم شکل ها را بشمار و به تعداد آن شکلات یا مداد بچین .

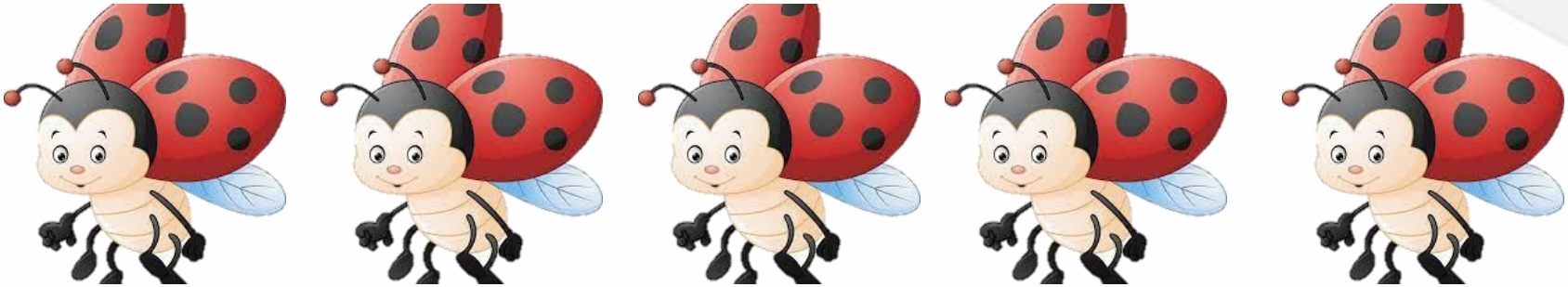

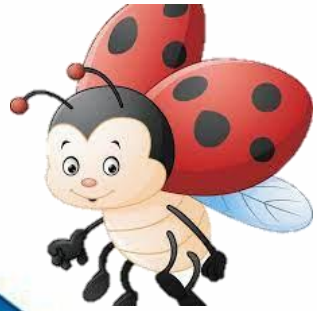

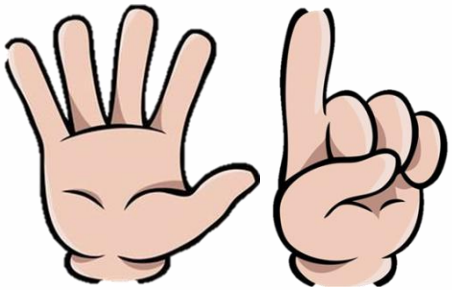

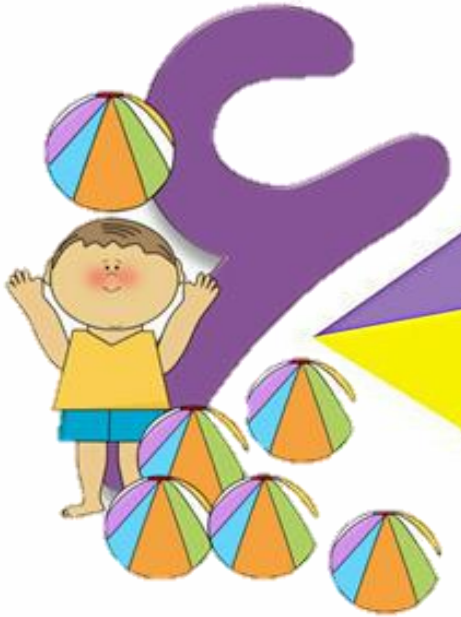

پسرم شکل ها را بشمار و به تعداد آن شکلات یا مداد بچین .

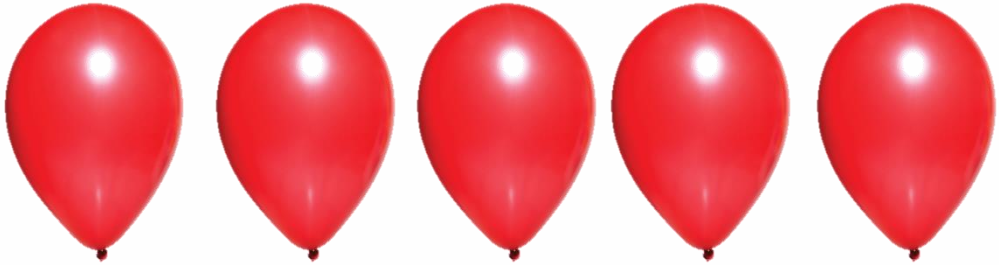

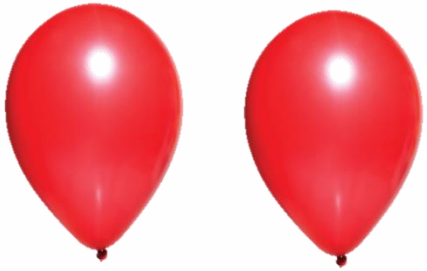

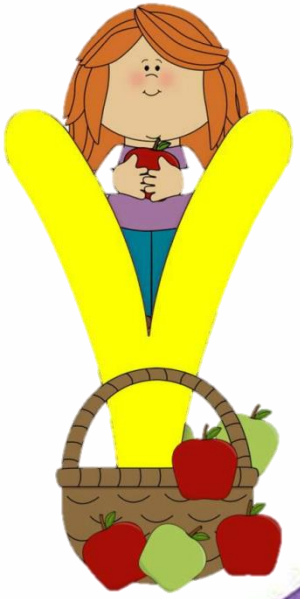

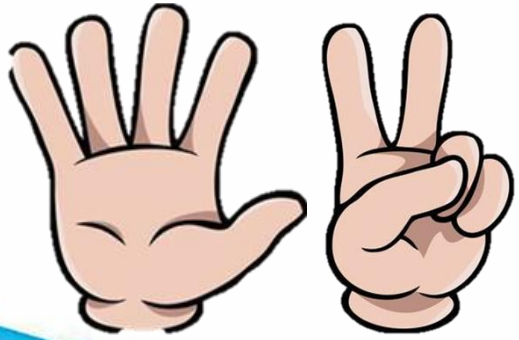

خردمند

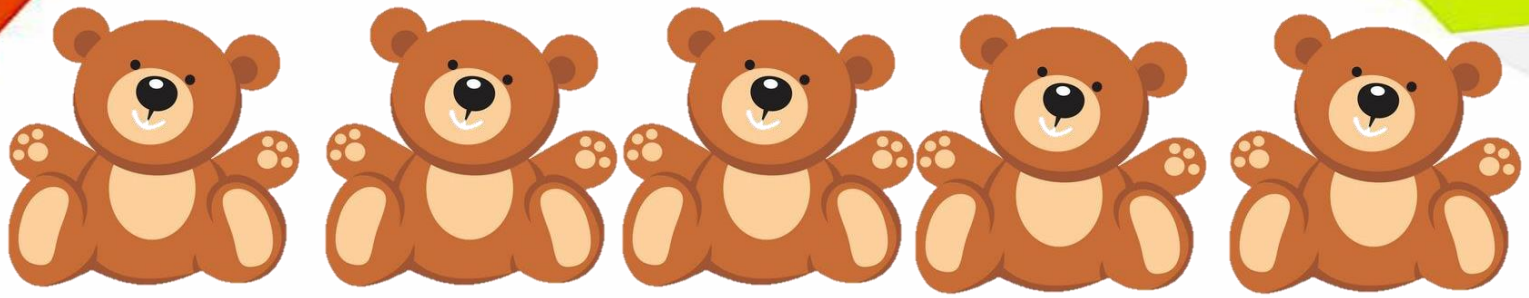

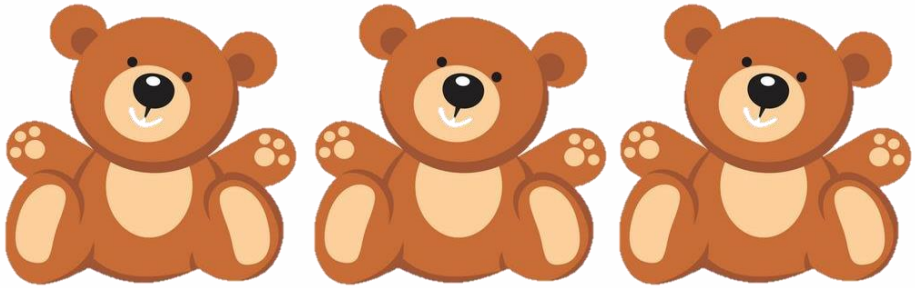

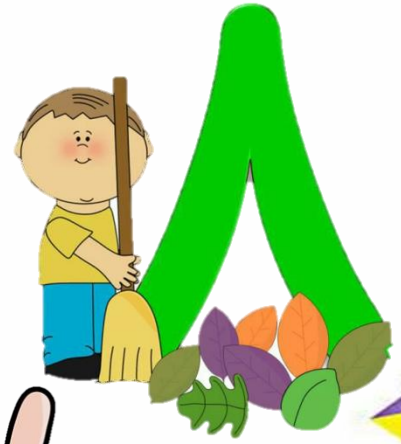

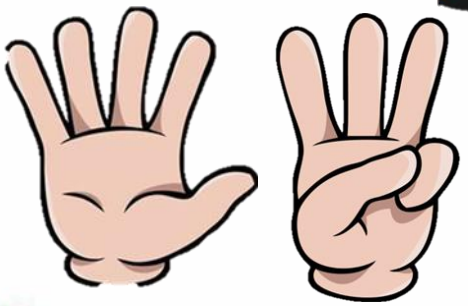

پسرم شکل ها را بشمار و به تعداد آن شکلات یا مداد بچین .

خردمند

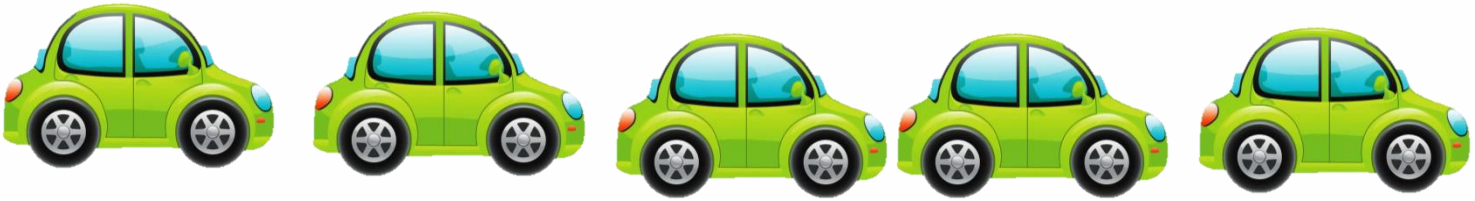

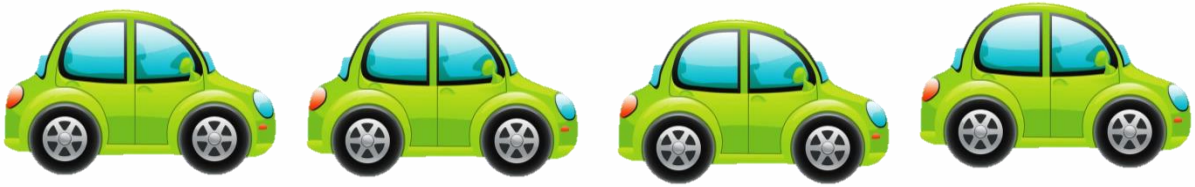

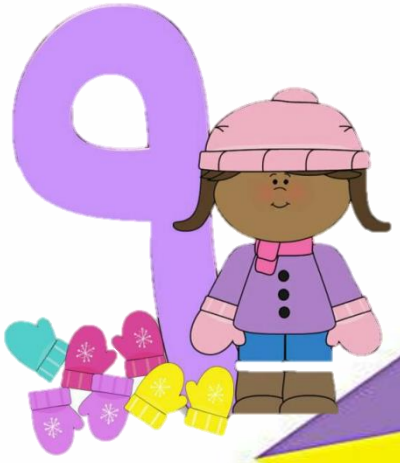

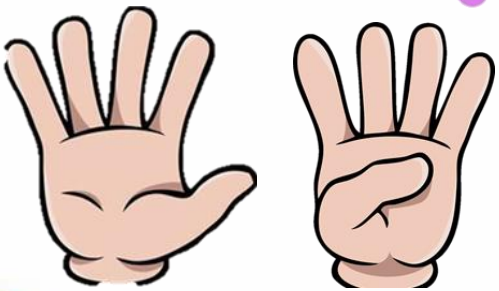

پسرم شکل ها را بشمار و به تعداد آن شکلات یا مداد بچین .

خردمند

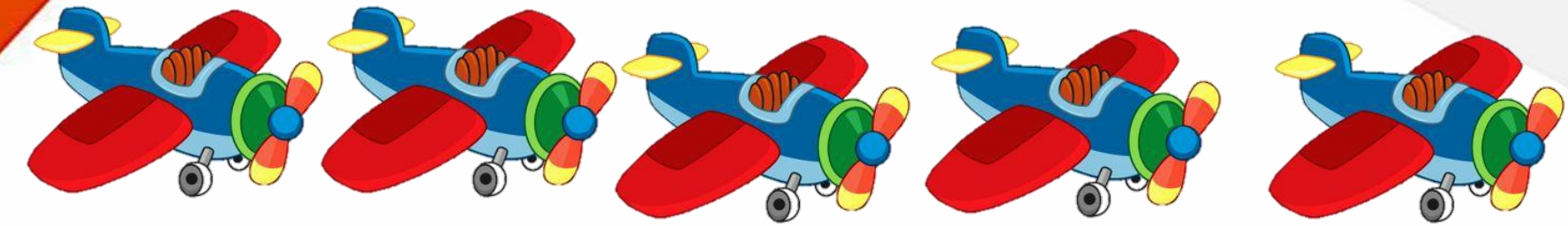

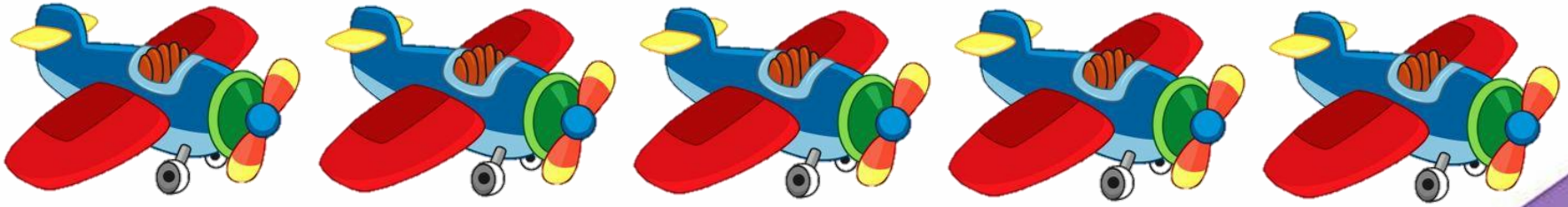

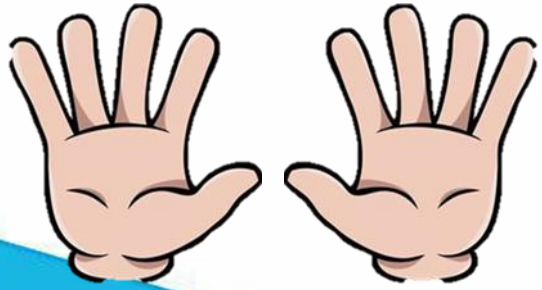

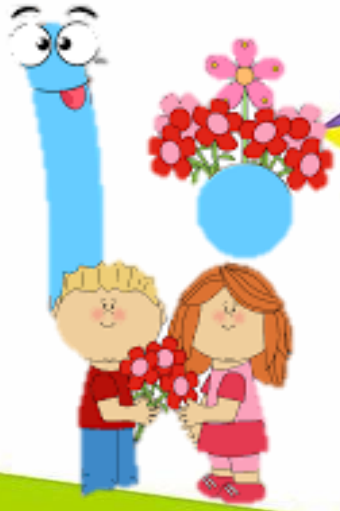

پسرم شکل ها را بشمار و به تعداد آن شکلات یا مداد بچین .

خردمند

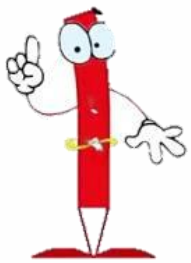

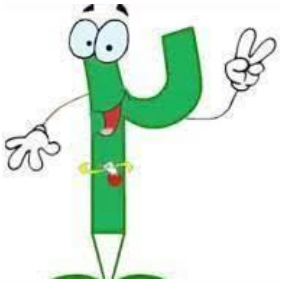

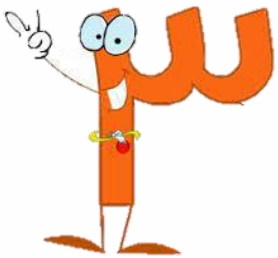

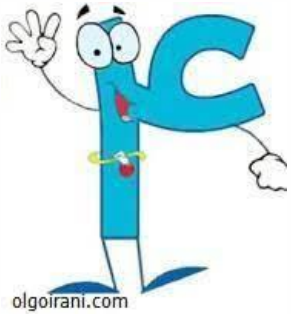

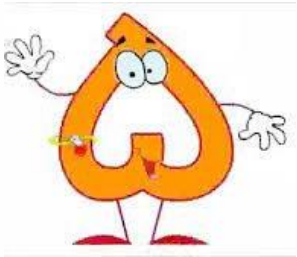

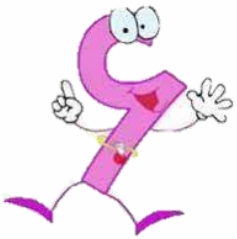

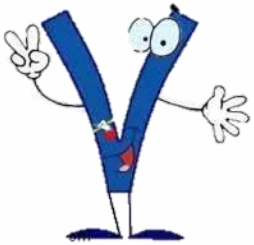

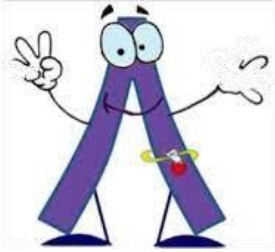

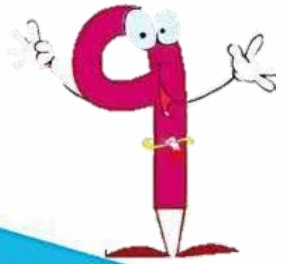

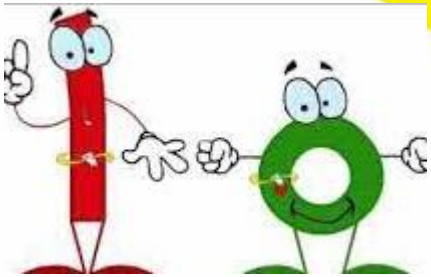

پسرم اعداد را به ترتیب با انگشت نشان بده و بخوان .

خردمند

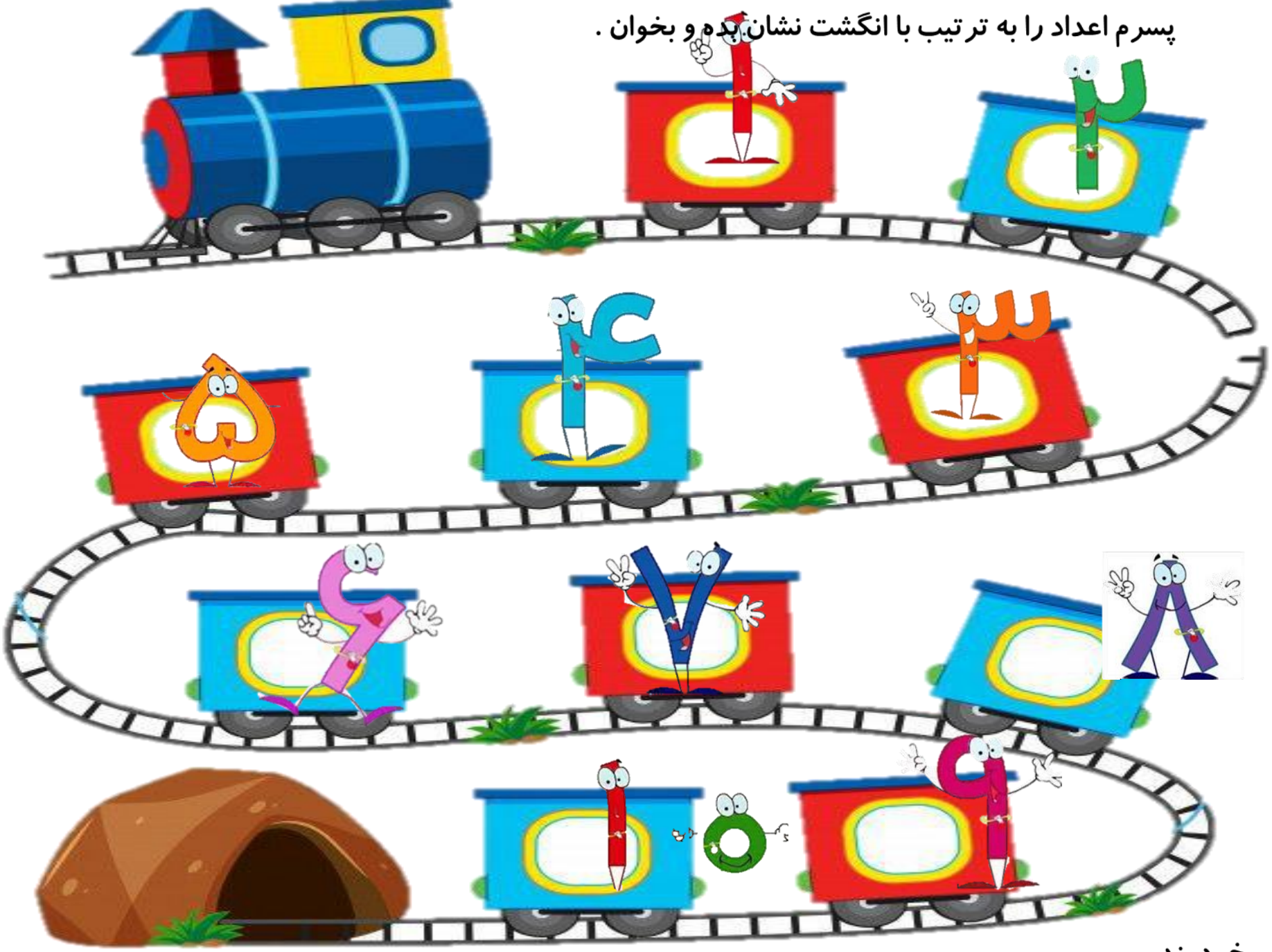

پسرم اعداد را به ترتیب با انگشت نشان بده و بخوان .

خردمند

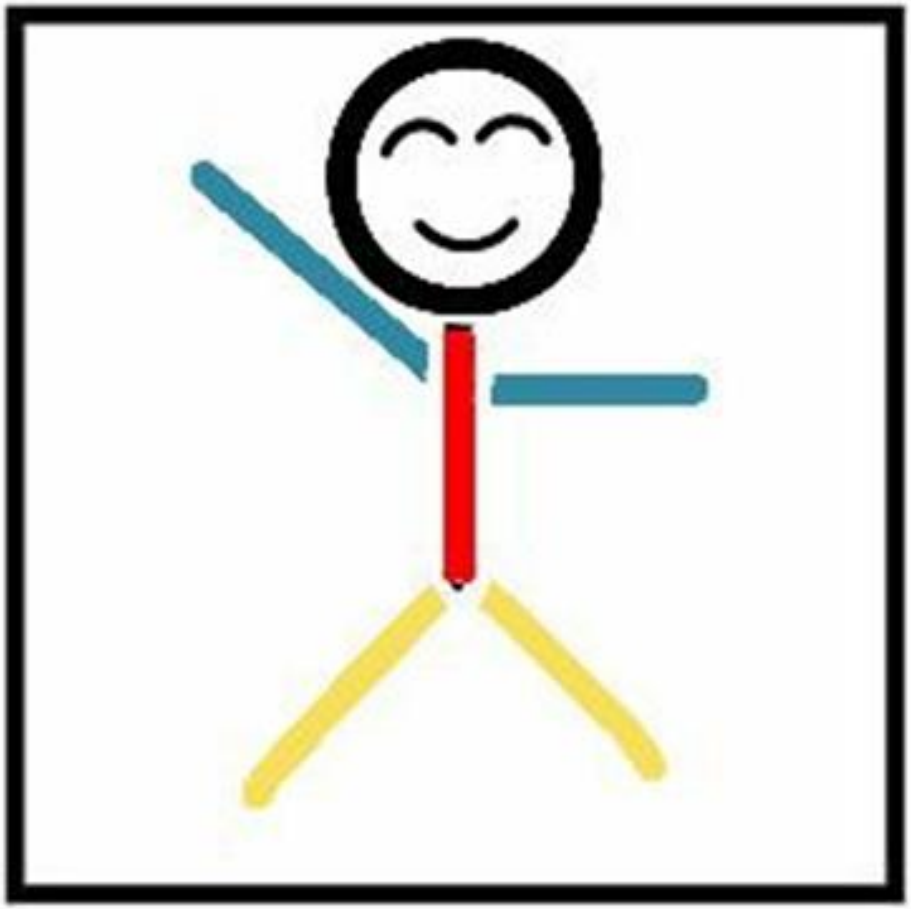

پسرم اشکال را با مداد رنگی یا چوب خط بساز

خردمند

پسرم اشکال را با مداد رنگی یا چوب خط بساز

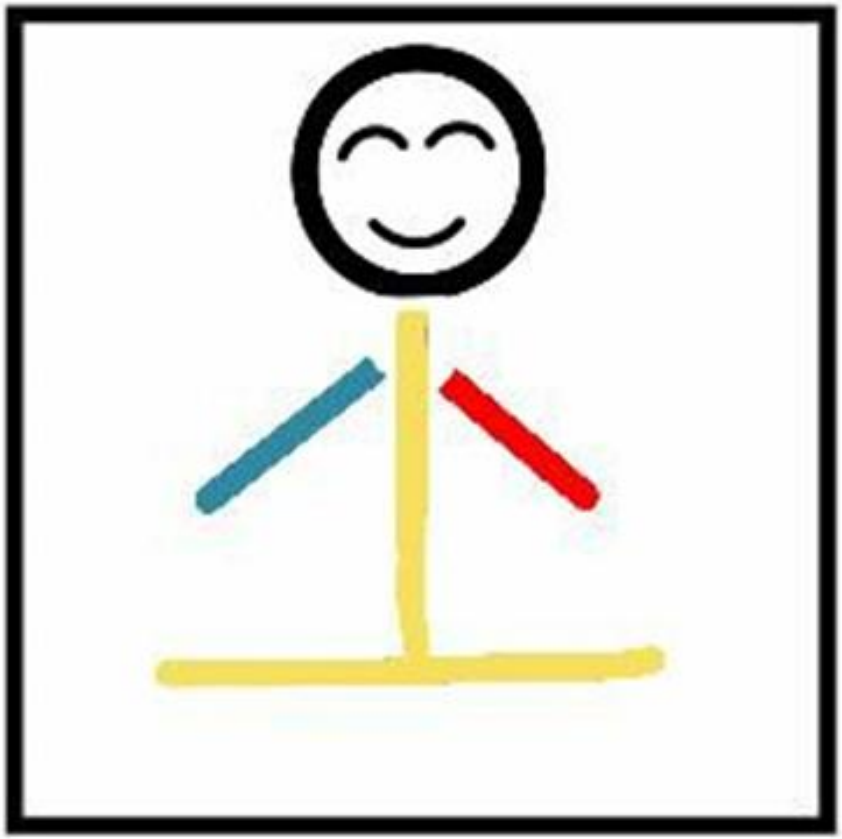

خردمند

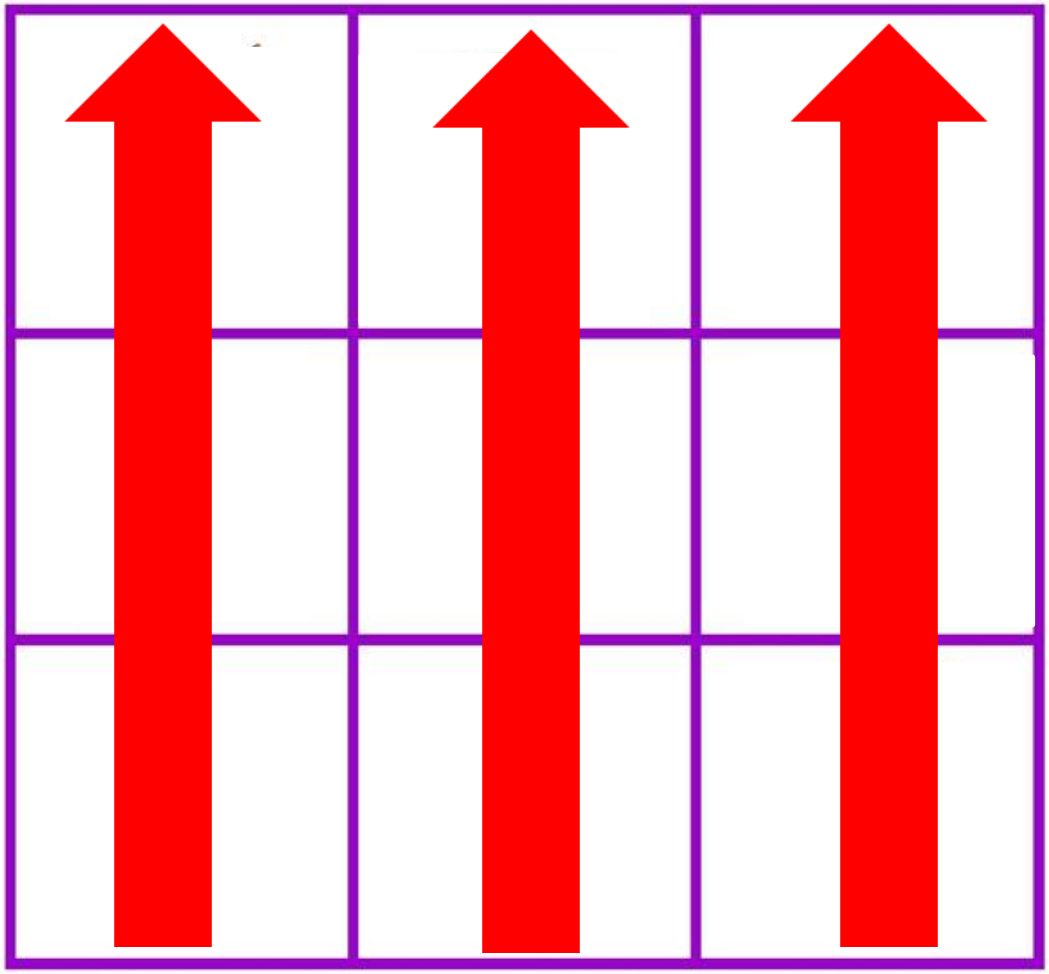

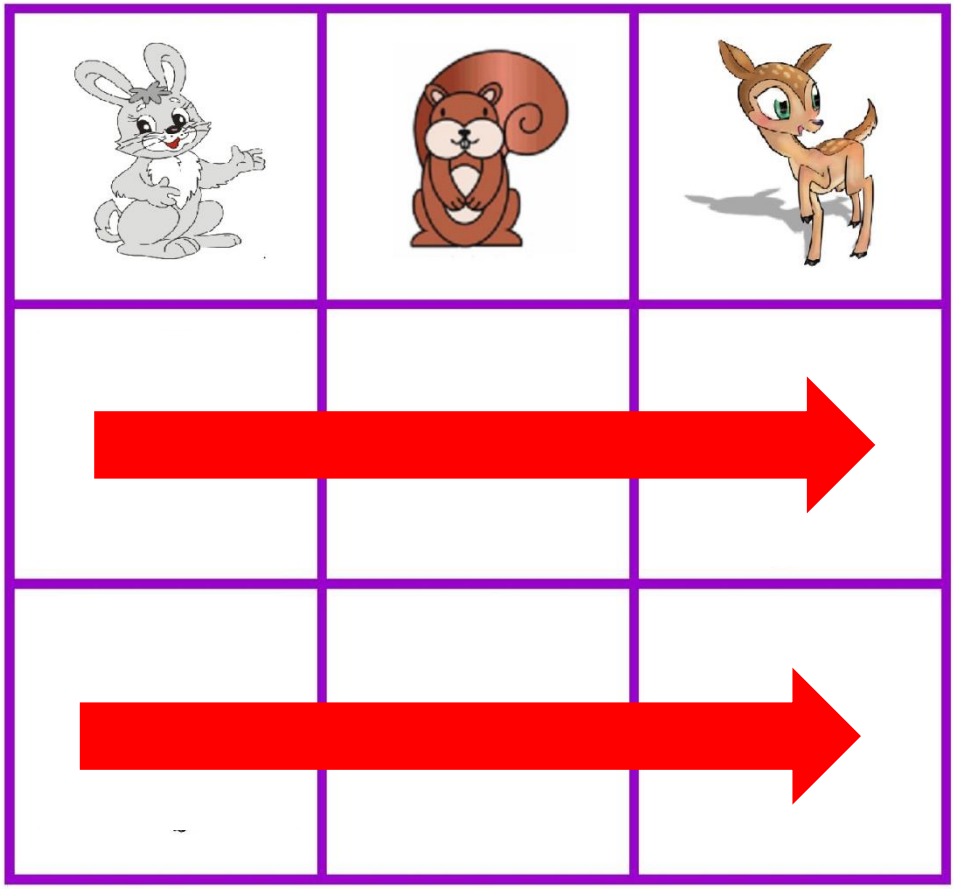

پسرم ستون ها با فلش قرمز نشان داده شده با انگشت ستون ها را نشان بده چند ستون داریم؟

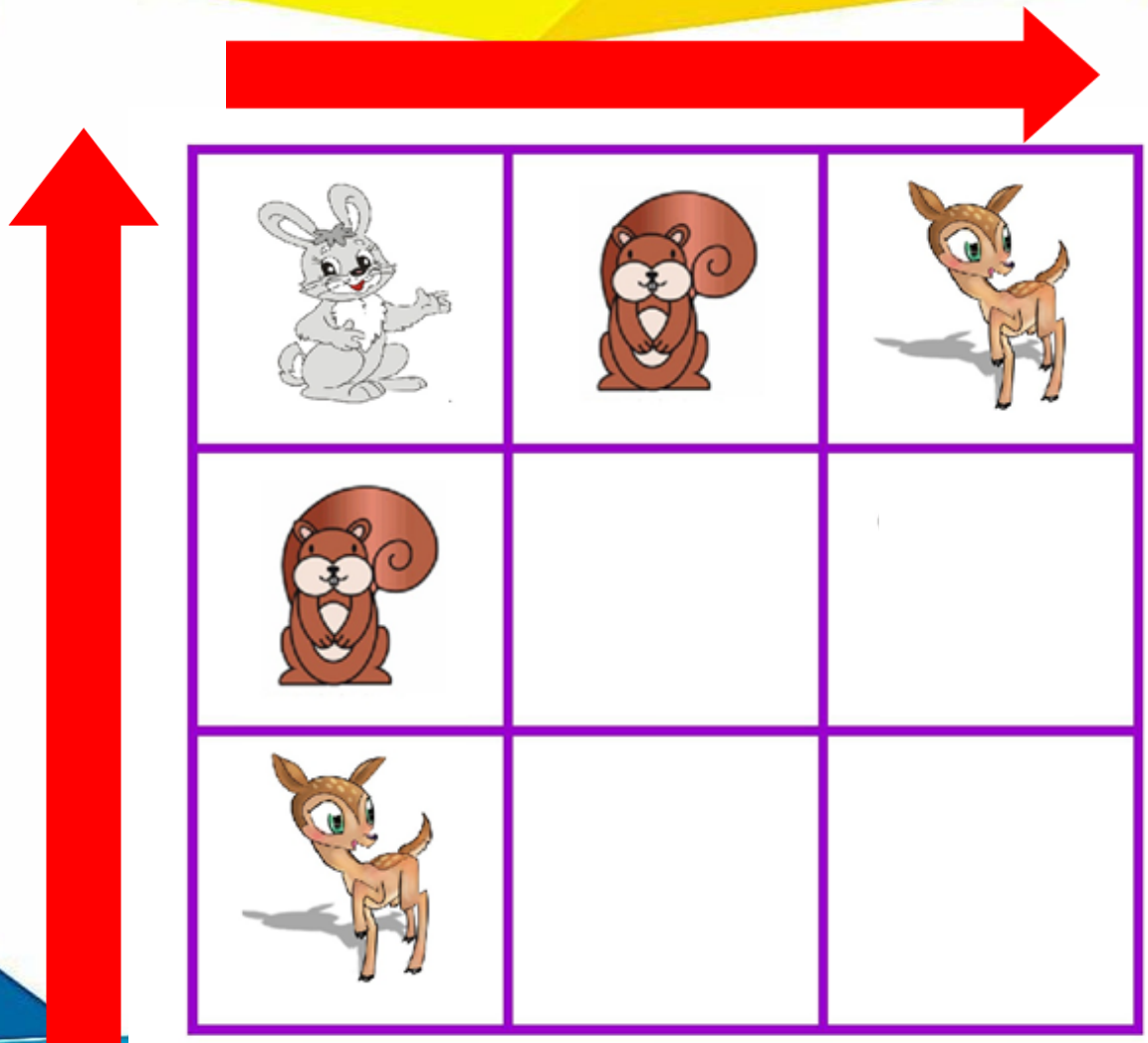

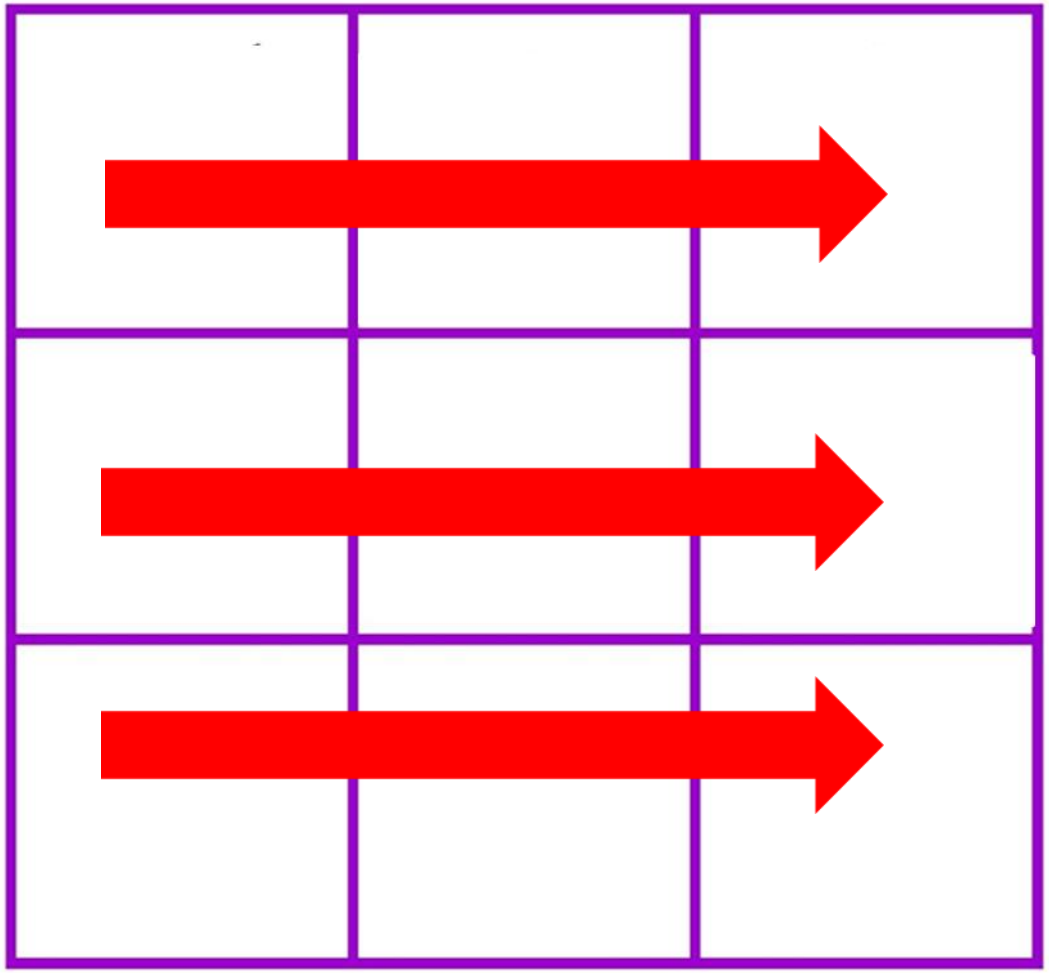

پسرم ردیف ها با فلش قرمزو تصوی حیوانات نشان داده شده با انگشت ردیف ها را نشان بده چند ردیف داریم ؟در ردیف اول چه حیواناتی داریم از چپ به راست نام ببر .

آفرین پسر های نازنینم

آموزگار شما :خردمند