علوی
مدارس هزاره سوم

# درس ریاضی

## تم 12

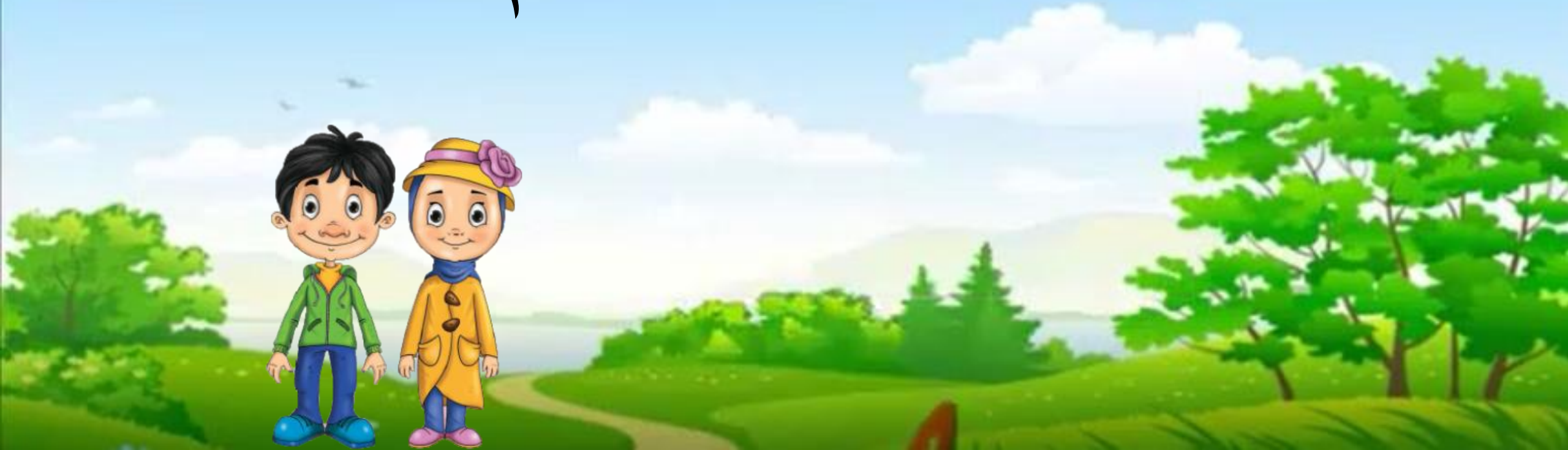

علوی
مدارس هزاره سوم

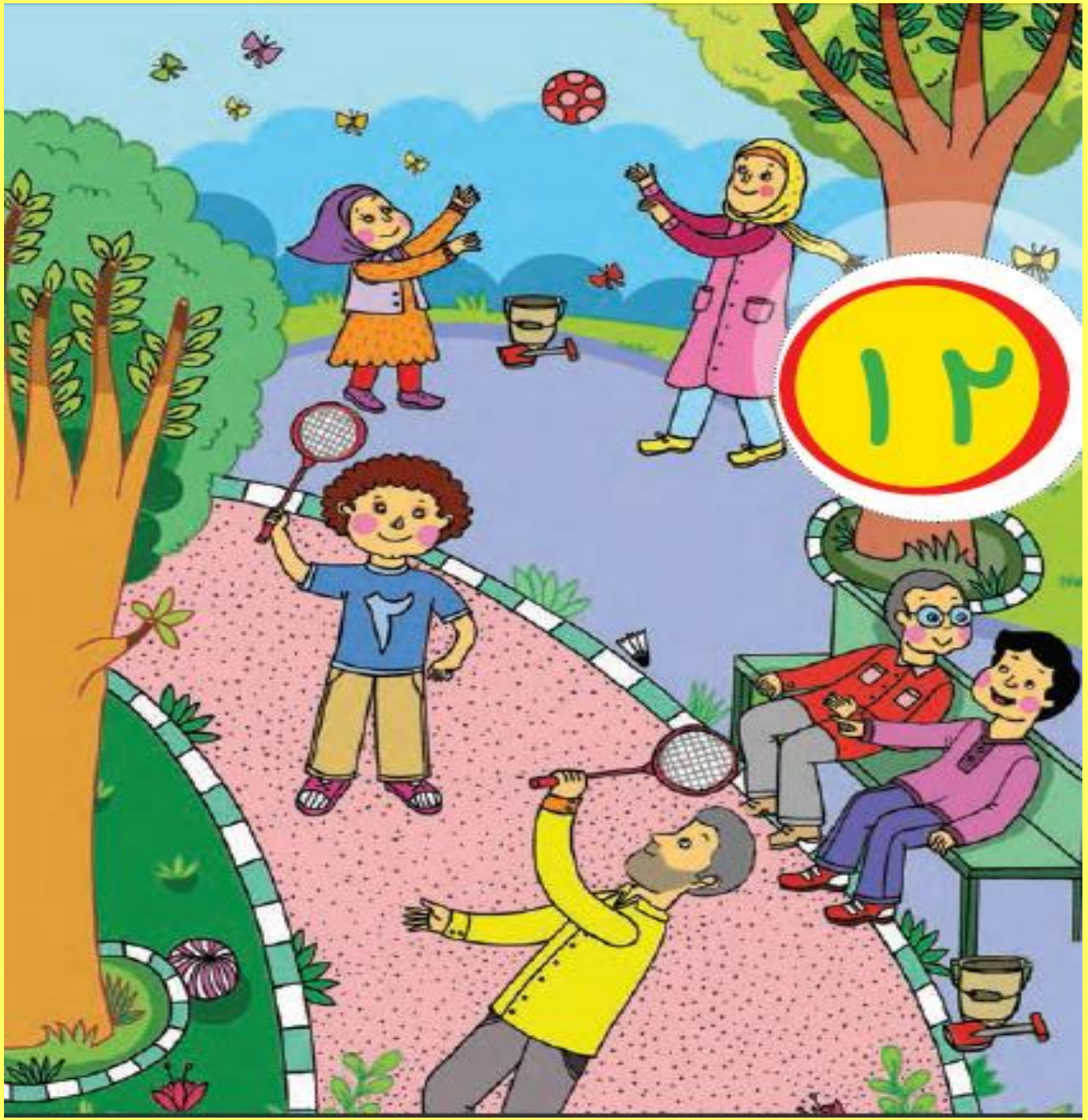


# رفتن به بوستان

علـــوی
مدارس هزاره سوم

# عدد هر دسته را بنویس . دور شکل های دسته کمتر خط بکش .

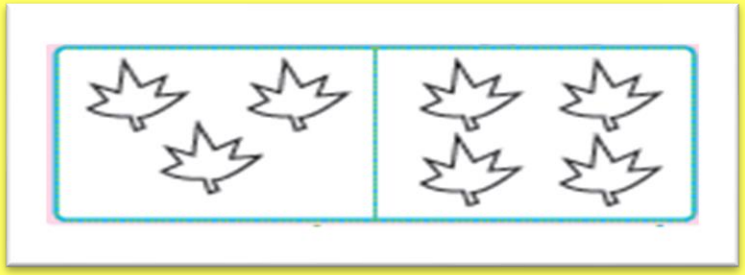

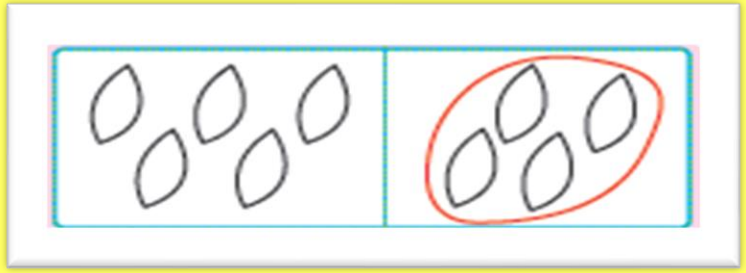

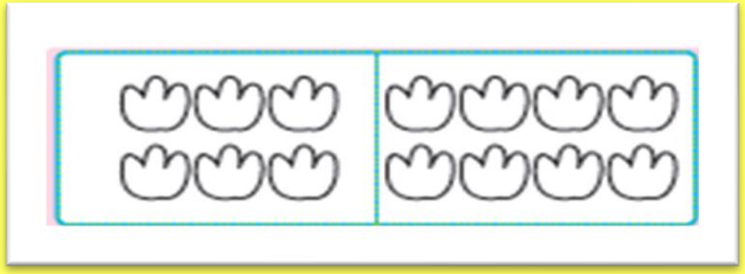

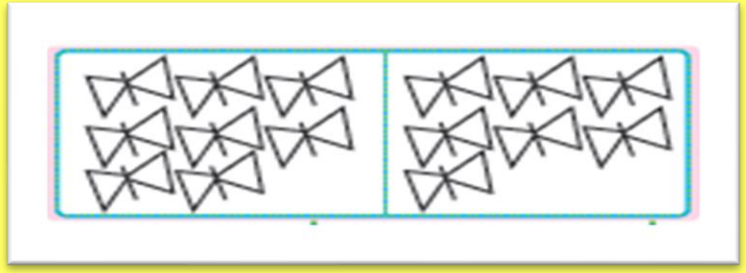

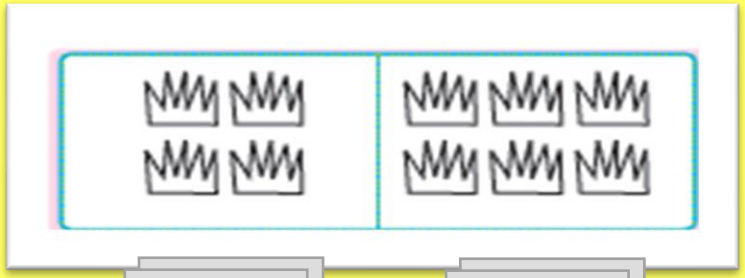

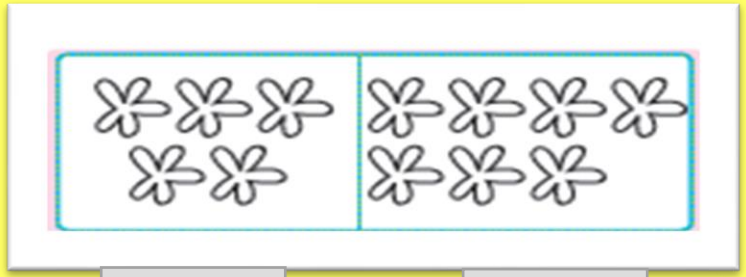

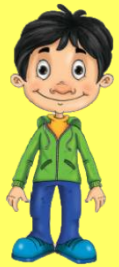

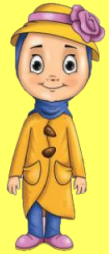

علوی
مدارس هزاره سوم

# عدد هر دسته را بنویس . دور شکل های دسته کمتر خط بکش .

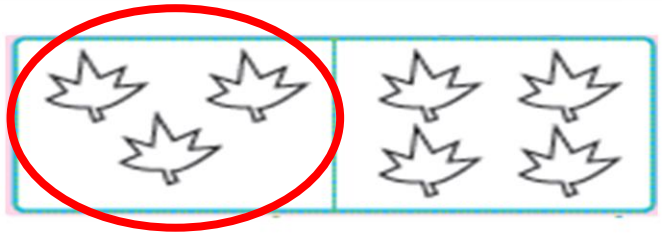

۴ ۳

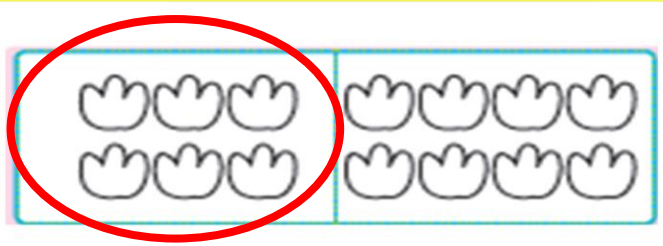

۸ ۶

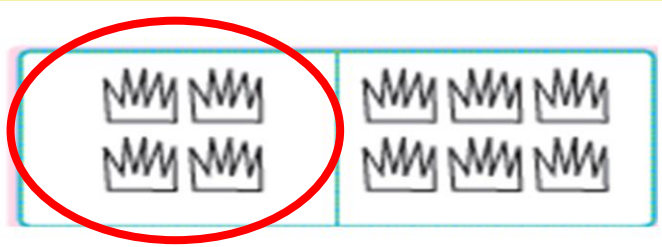

۶ ۴

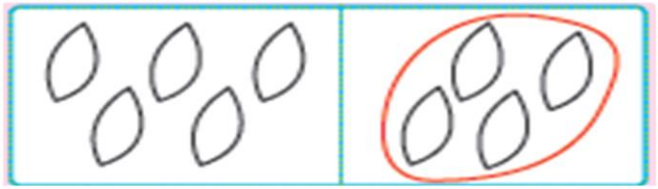

۴ ۵

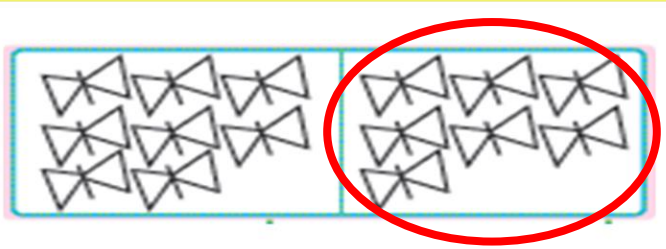

۷ ۸

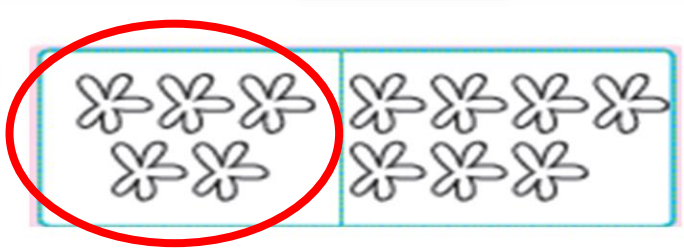

۷ ۵

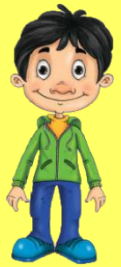

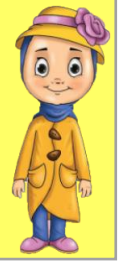

علوی
مدارس هزاره سوم

# مثل نمونه از علامت کمتر ، بیشتر یا مساوی استفاده کن .

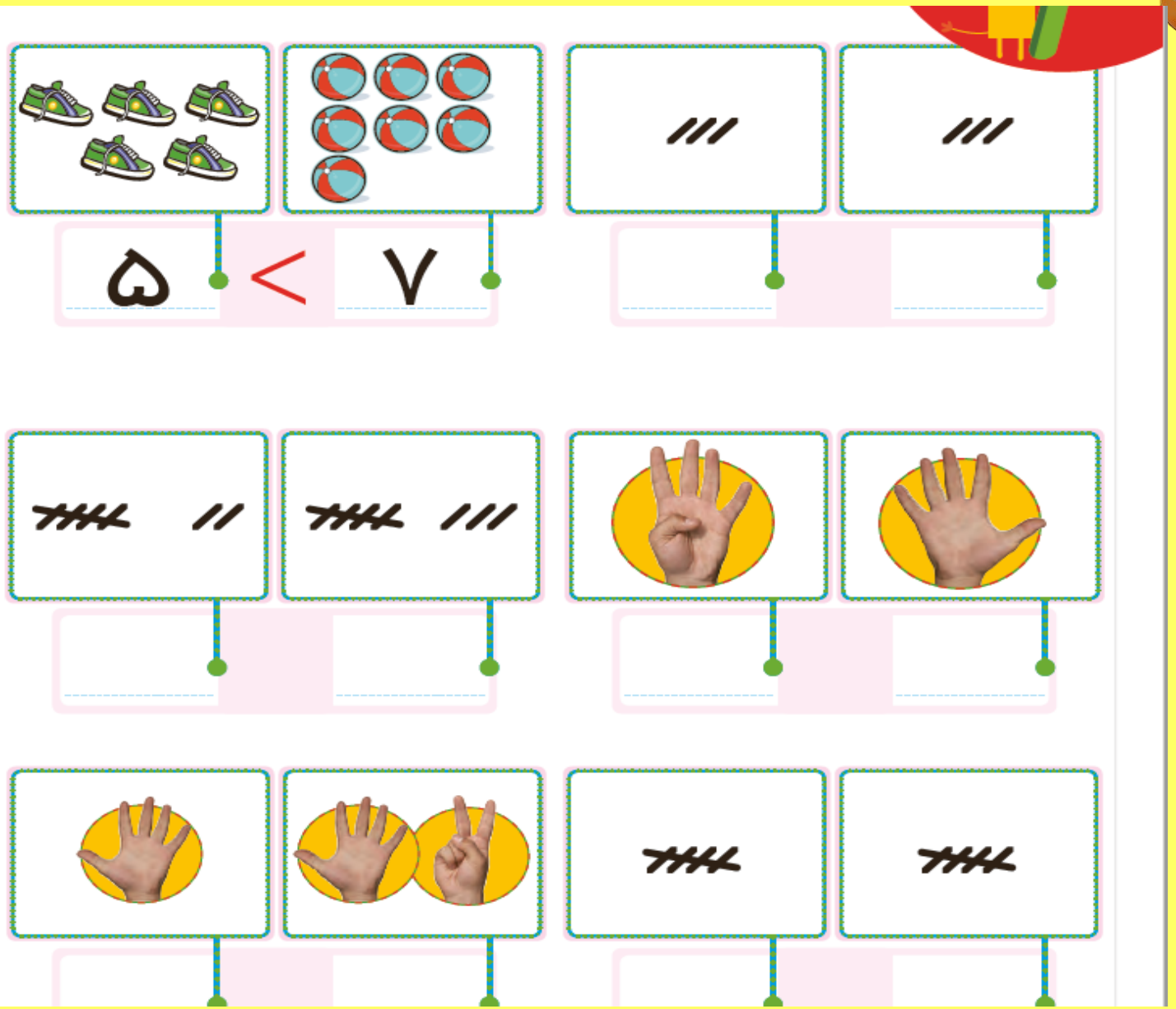

علوی
مدارس هزاره سوم

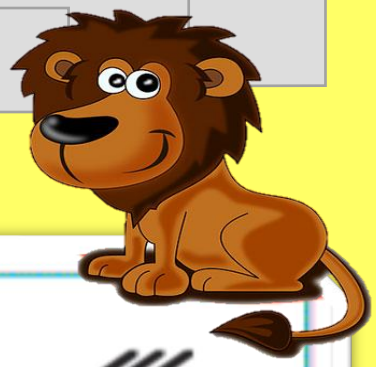

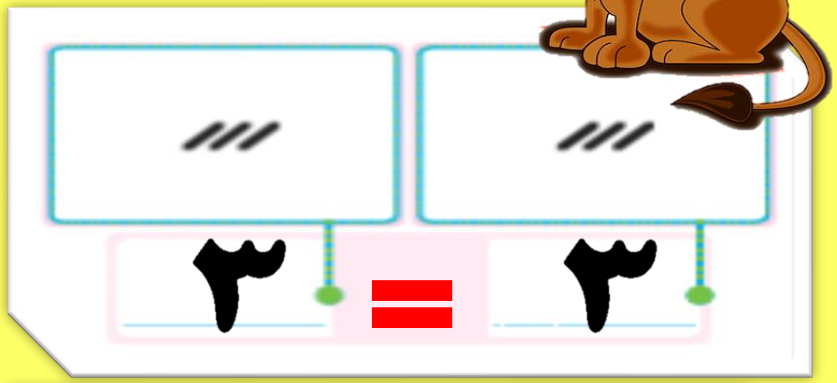

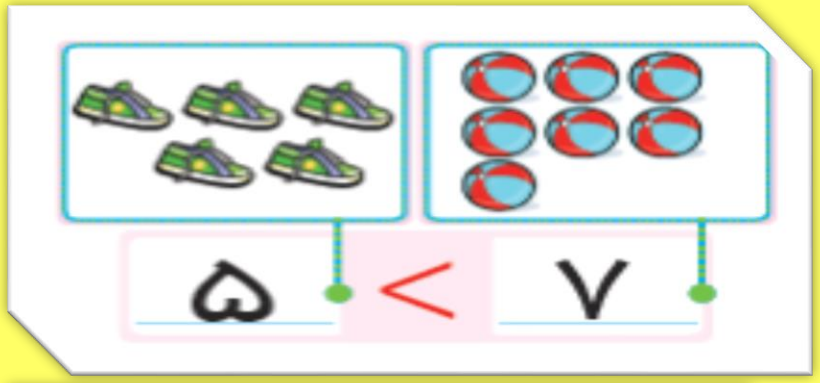

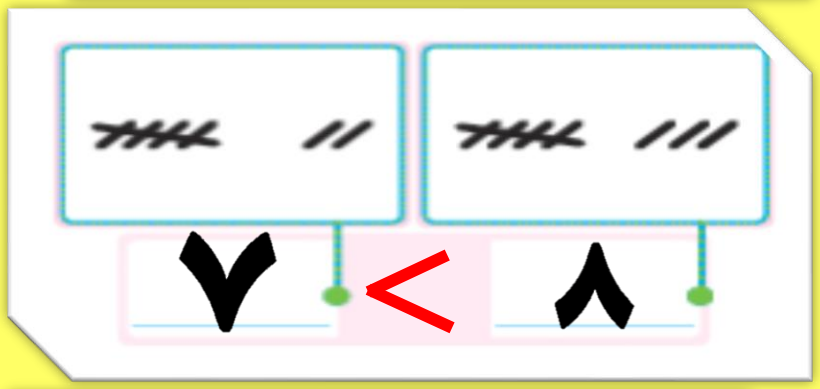

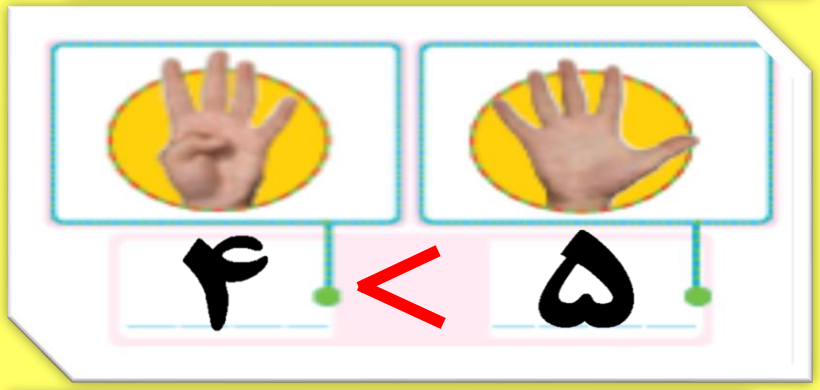

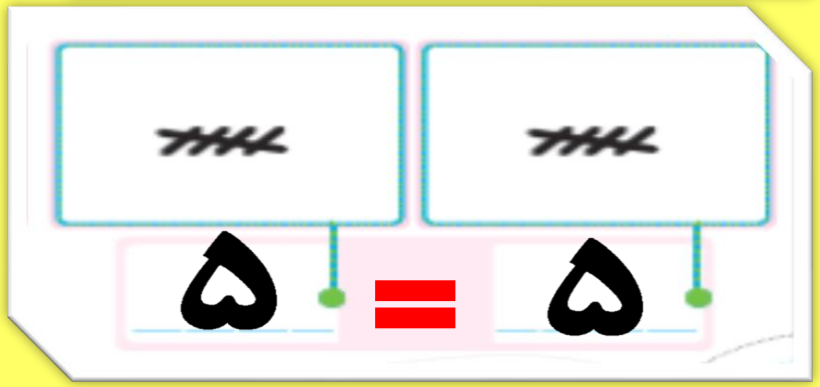

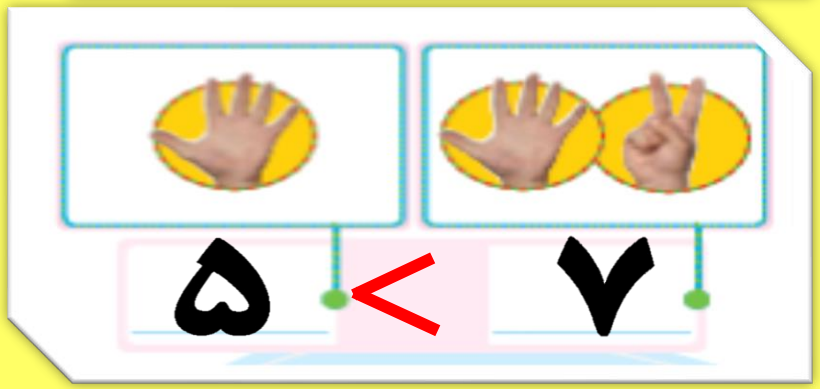

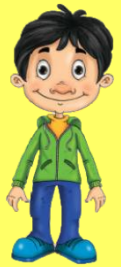

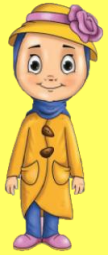

مثل نمونه از علامت کمتر ، بیشتر یا مساوی استفاده کن .

# عدد هر قسمت را بگو .

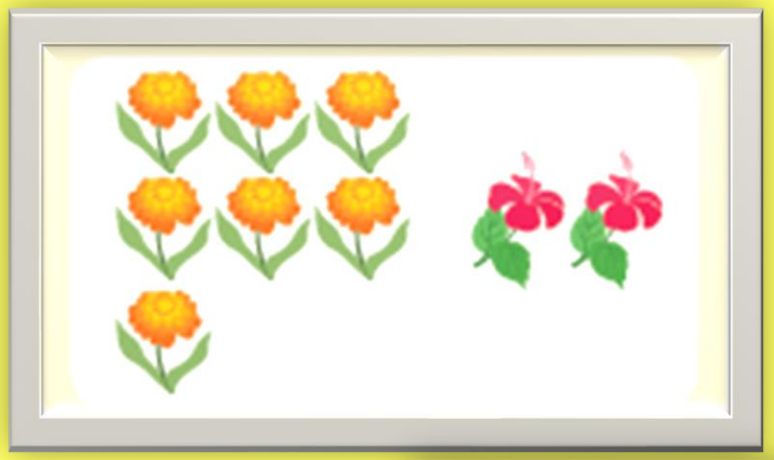

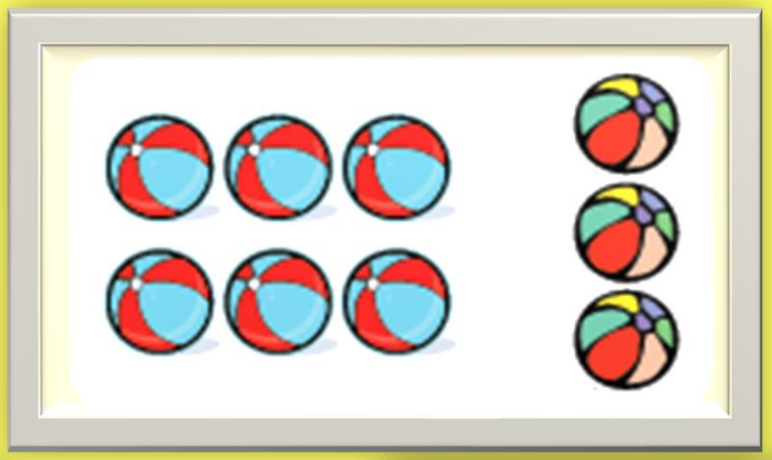

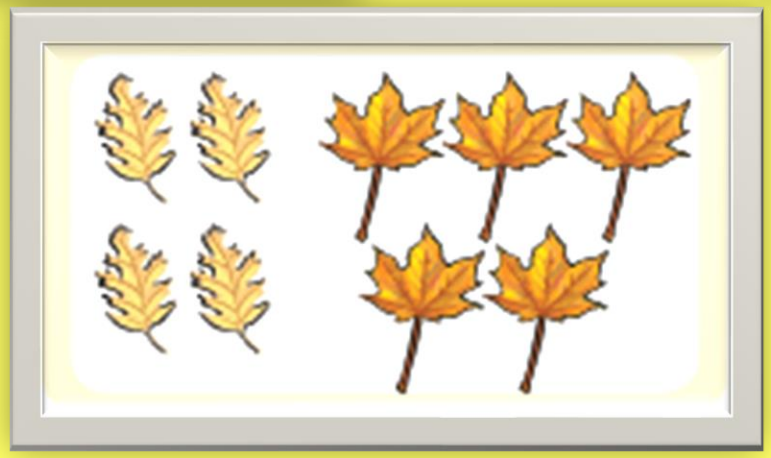

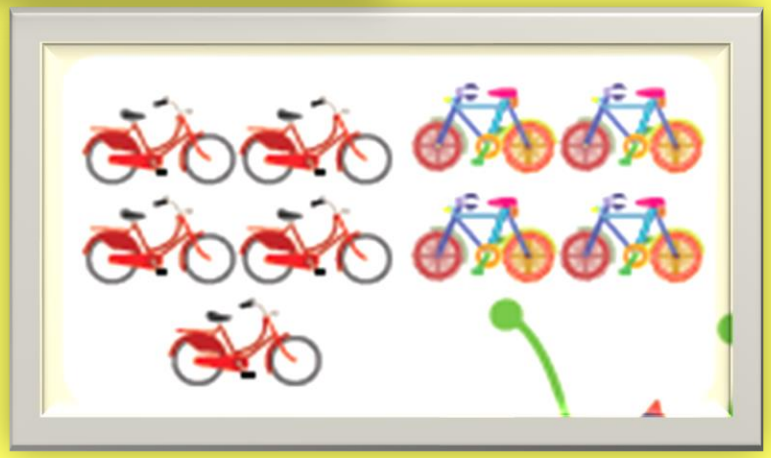

علوی
مدارس هزاره سوم

۹ _ ۹ _ ۹ _ ۹

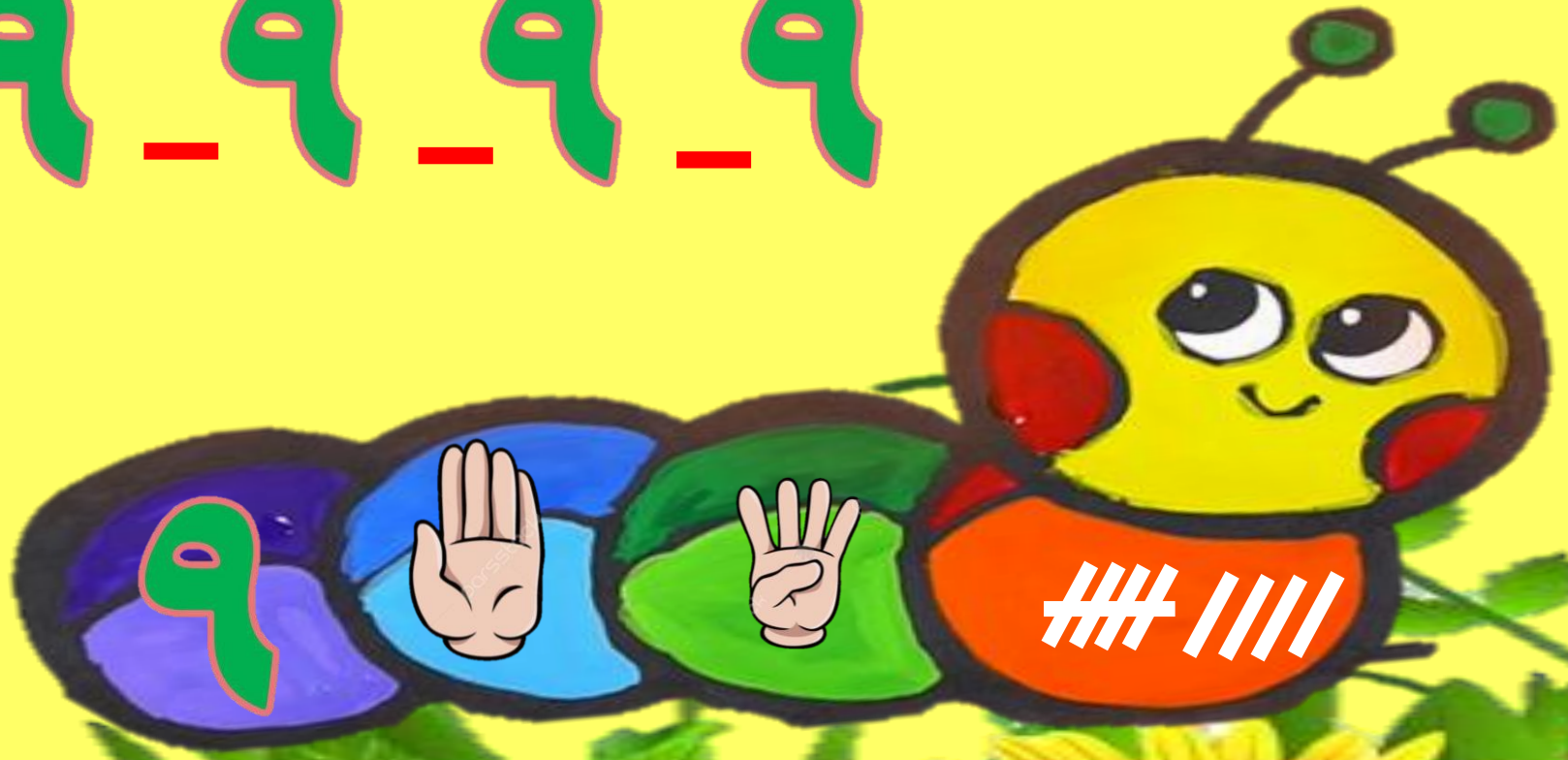

علوی
مدارس هزاره سوم

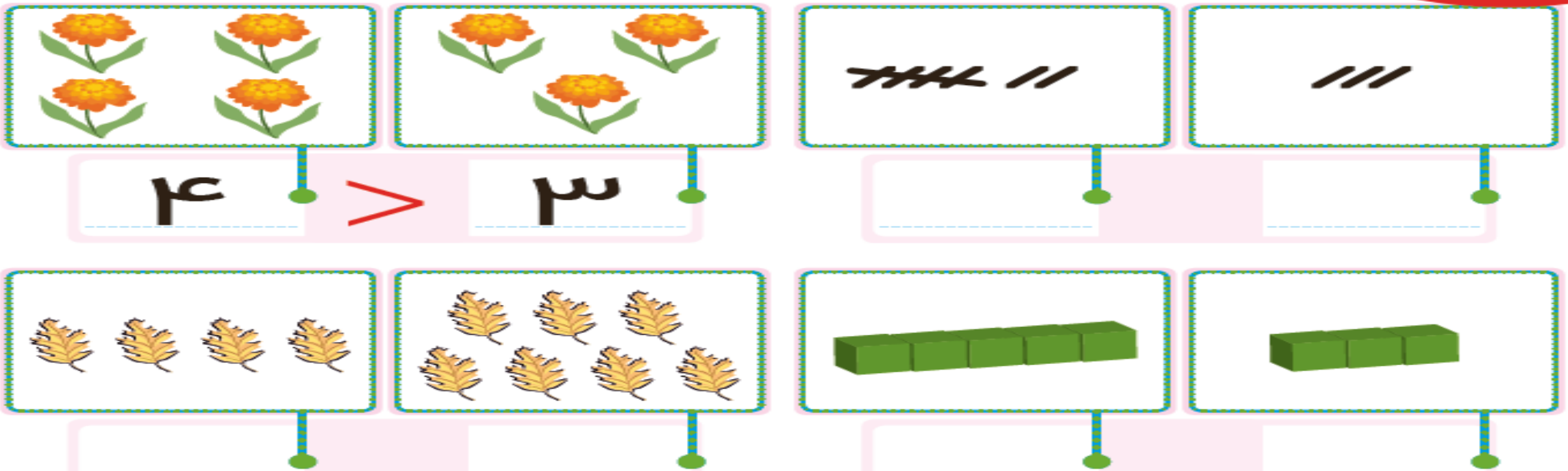

عدد هر دسته را بنویس و از علامت کمتر – بیشتر به طور مناسب استفاده کن .

علوی
مدارس هزاره سوم

عدد هر دسته را بنویس و از علامت کمتر – بیشتر به طور مناسب استفاده کن .

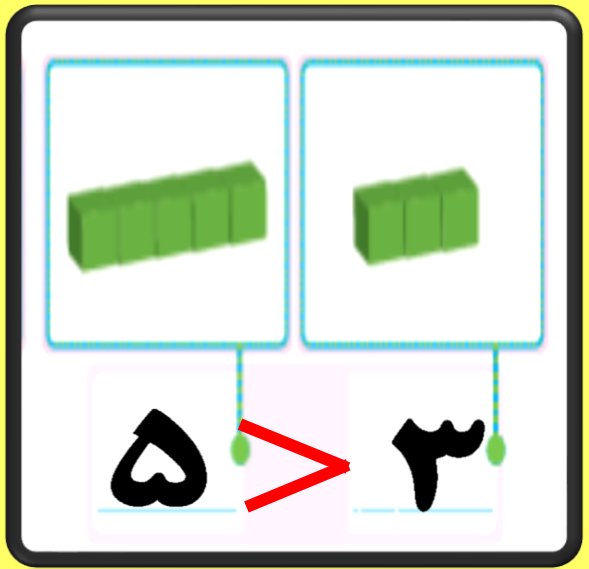

۳ > ۵

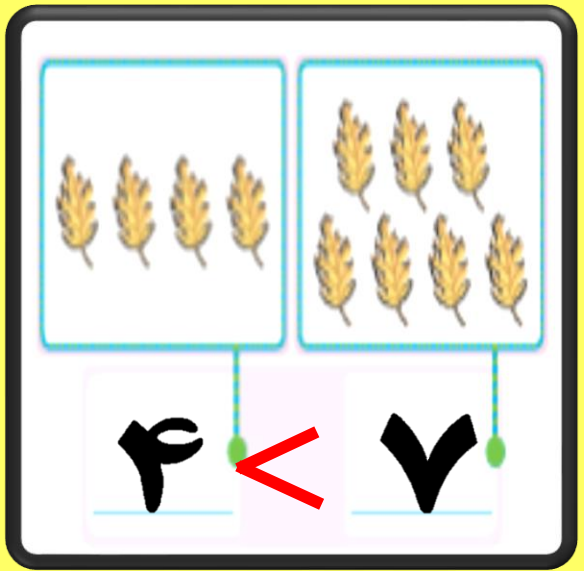

۷ < ۴

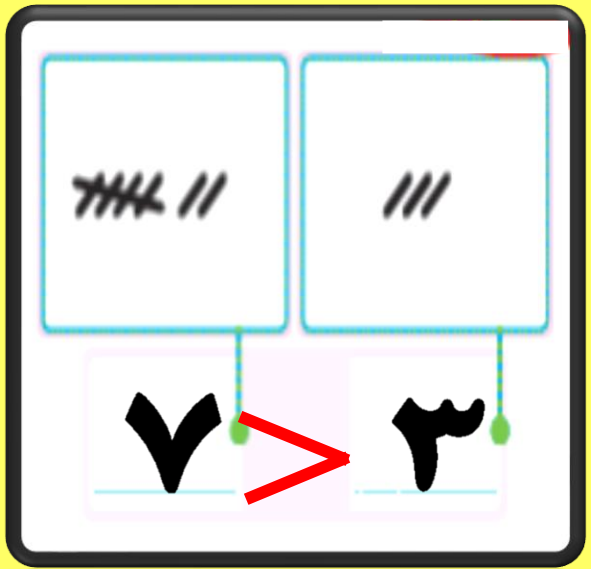

۳ > ۷

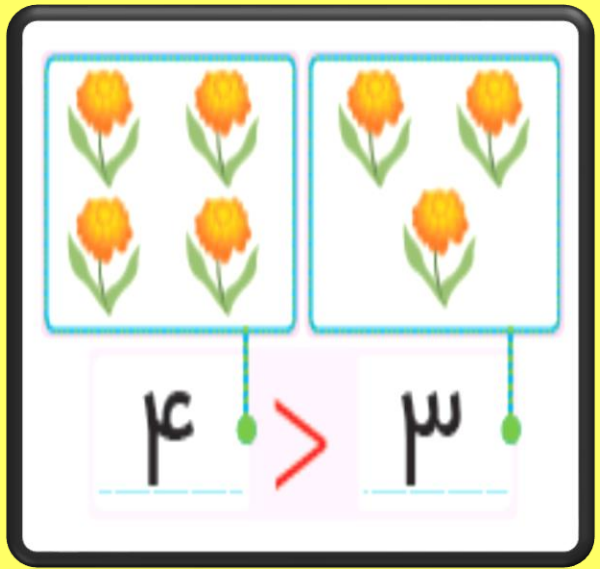

۳ < ۴

علوی
مدارس هزاره سوم

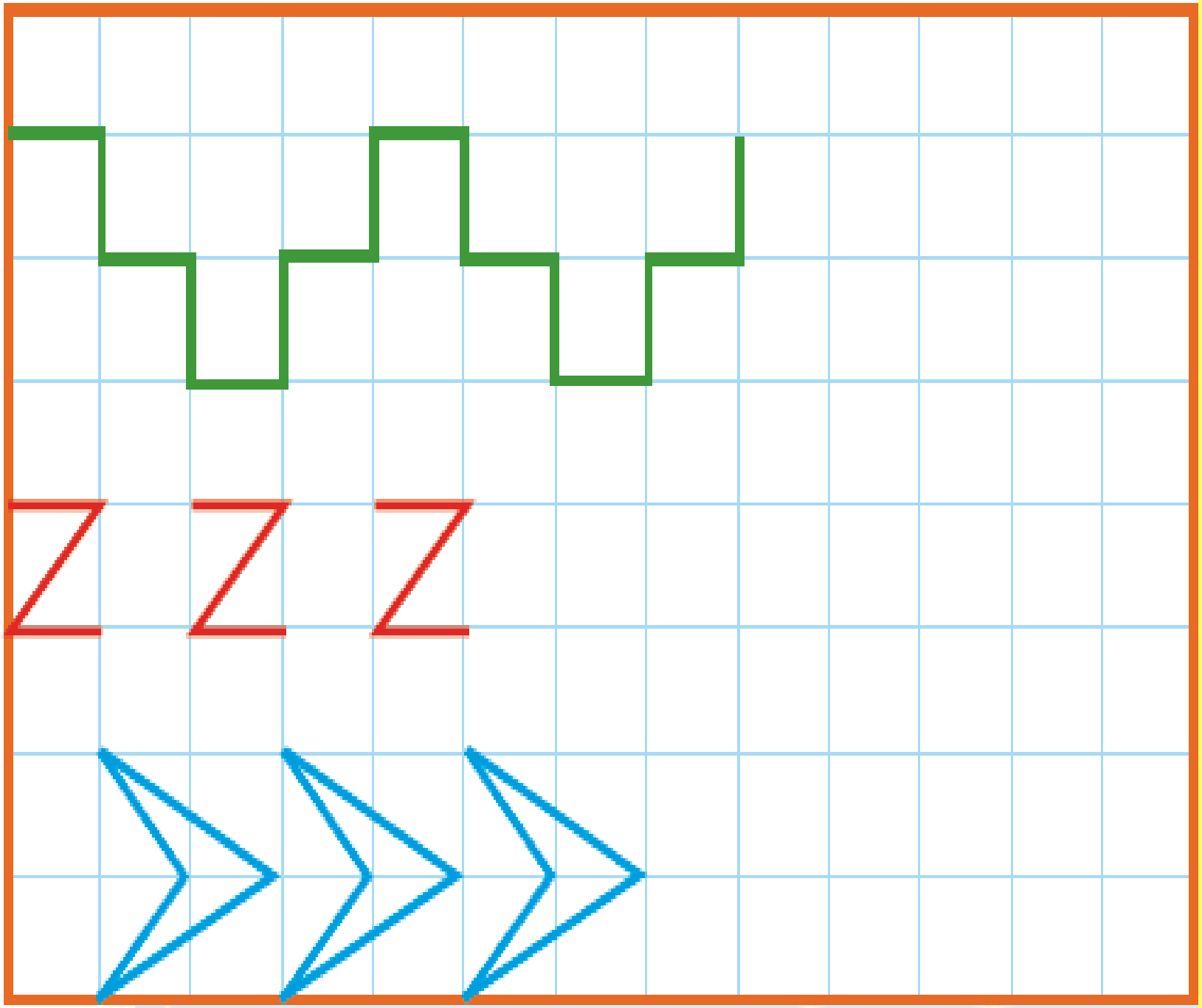

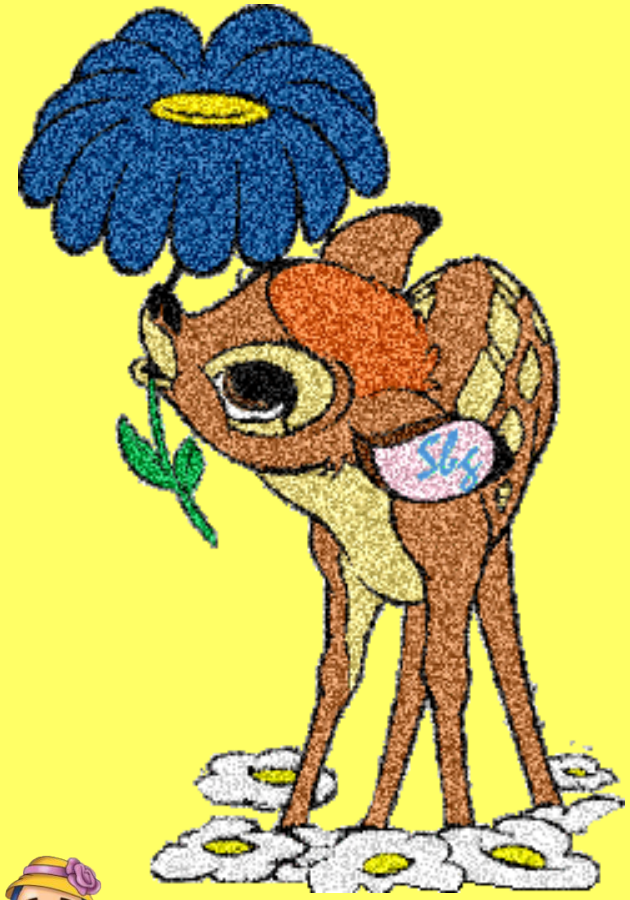

علوی
مدارس هزاره سوم

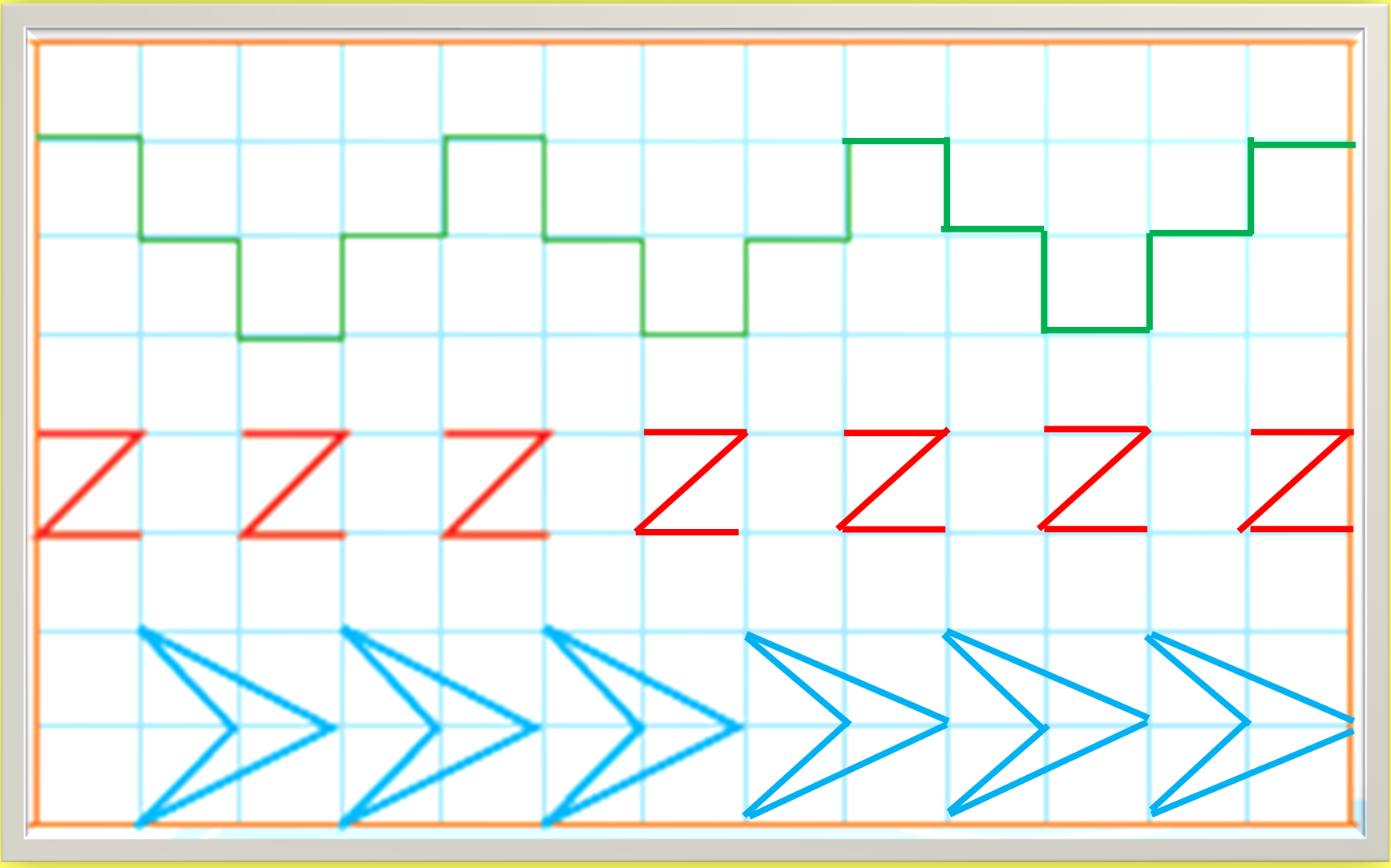

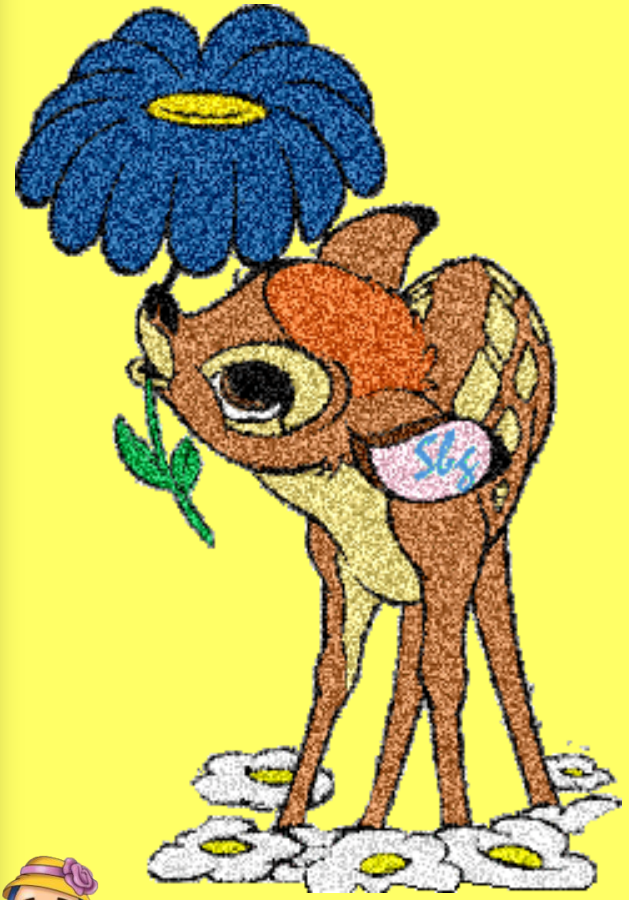

علوی
مدارس هزاره سوم

# خداحافظ

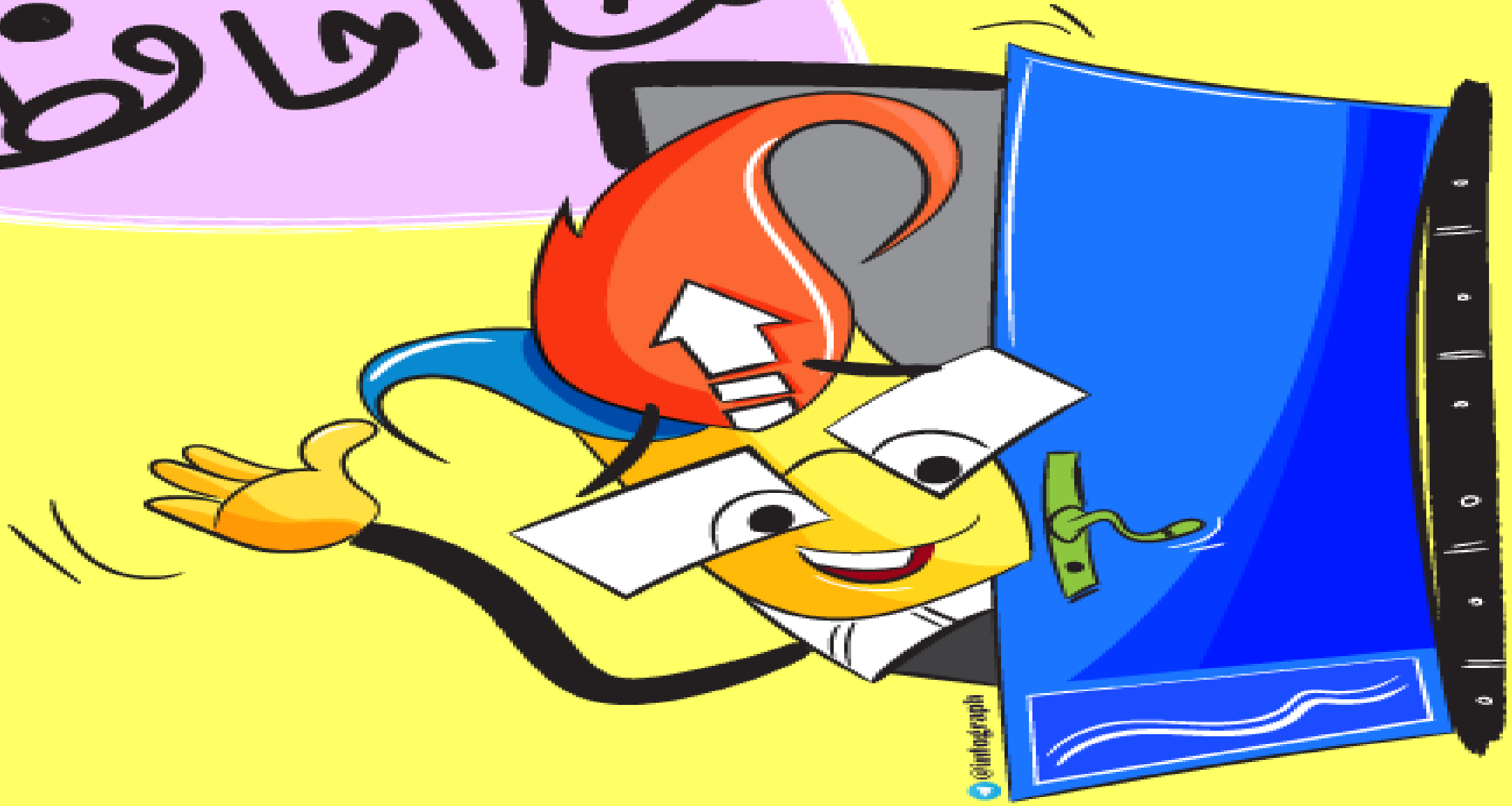


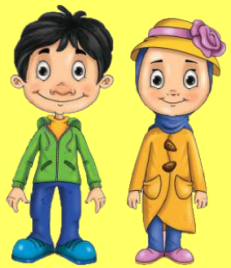