علوی
مدارس هزاره سوم

به نام خداوند زیبایی ها

کتاب کارریاضی صفحه ۷۹ تا۸۴

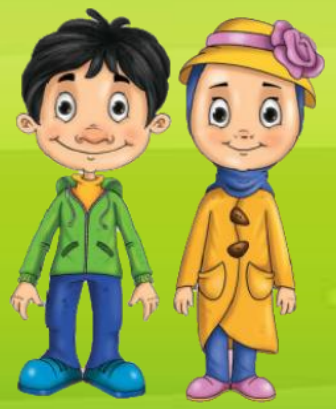

علوی

۲ عدد هر دسته را بنویس. اگر تعداد شکل‌های هر دسته برابر است، علامت مساوی (=) بگذار.

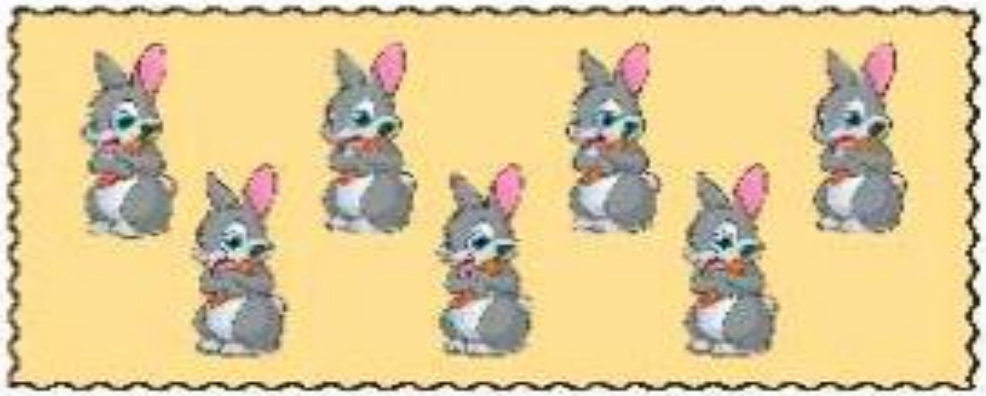

۷

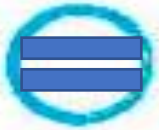

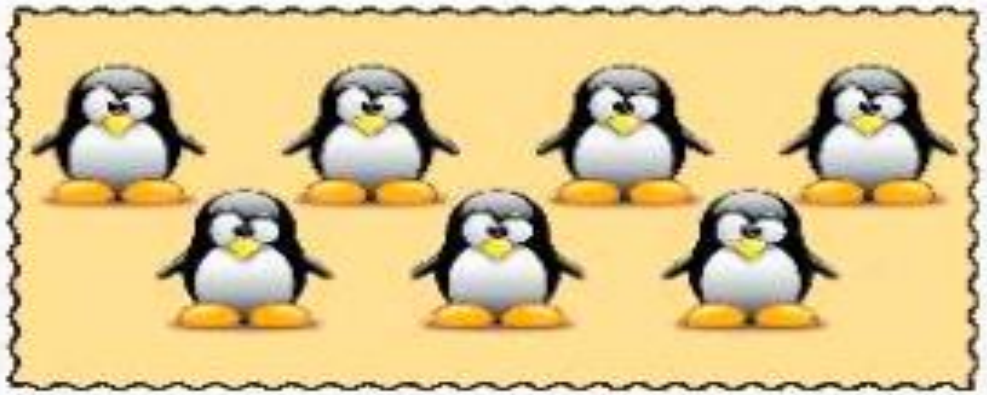

۷

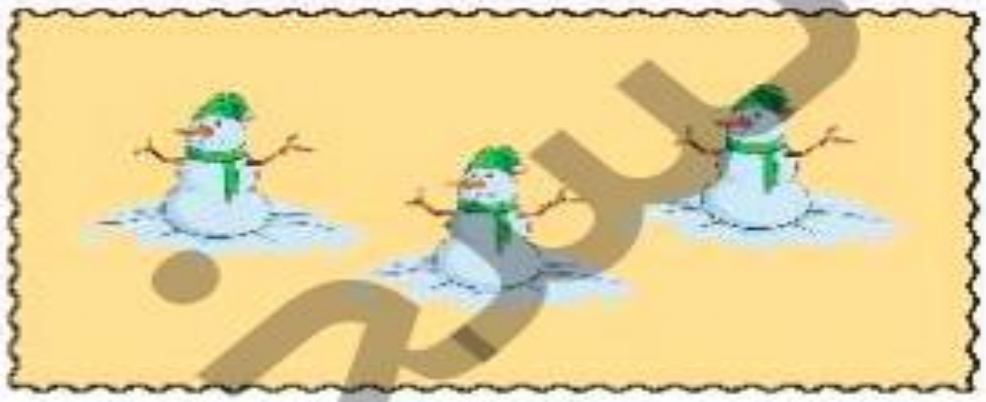

۳

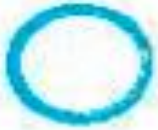

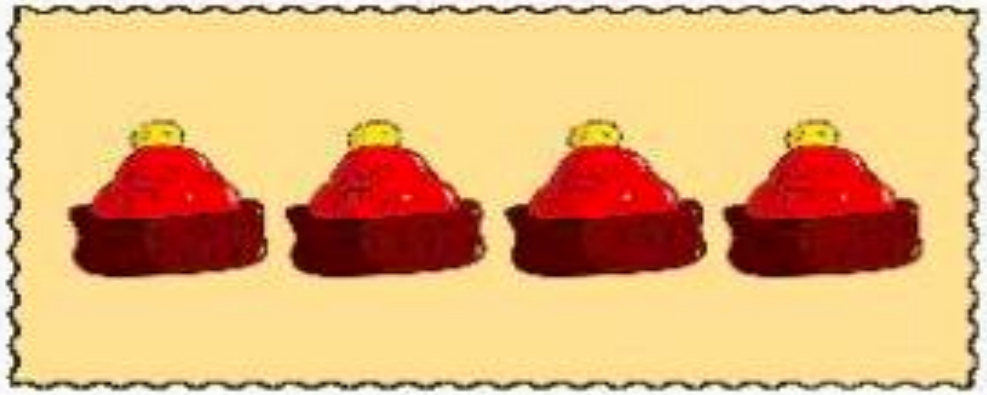

۴

نمونه

علوی

۳ عدد هر دسته را بنویس. اگر تعداد شکل‌های هر دسته برابر است، علامت مساوی (=) بگذار.

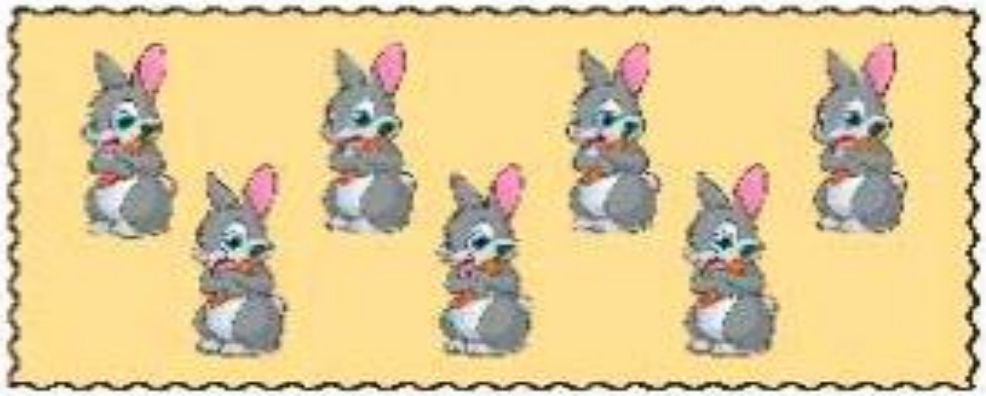

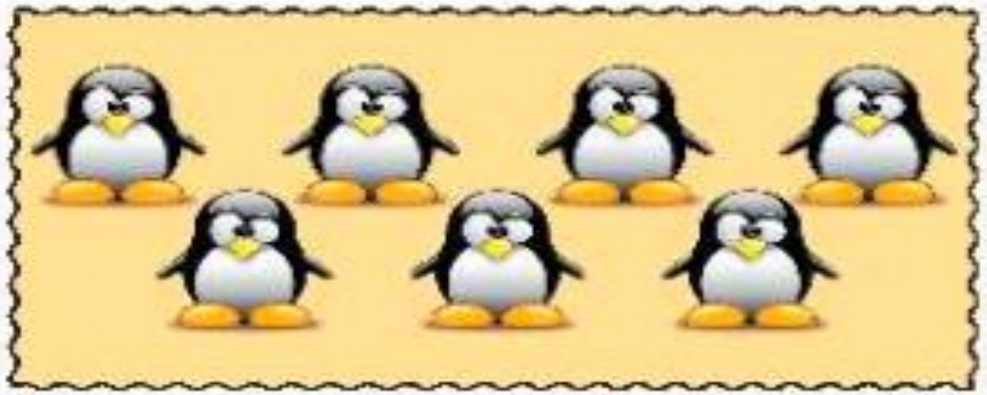

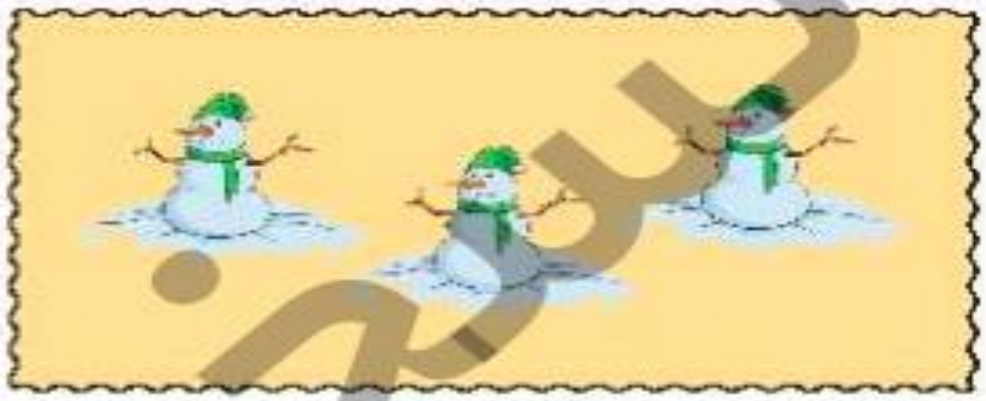

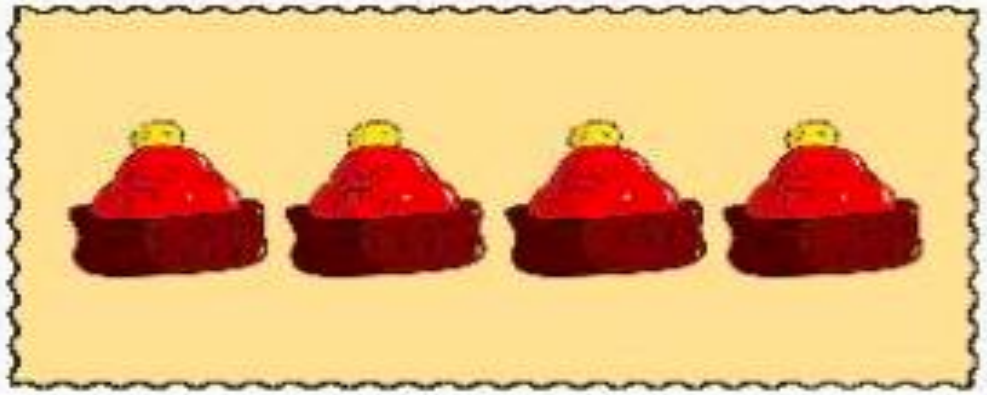

نمونه

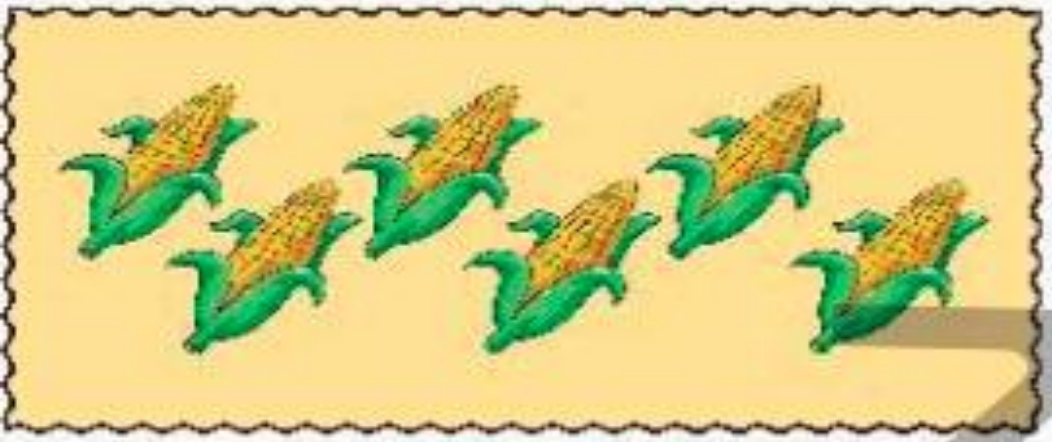

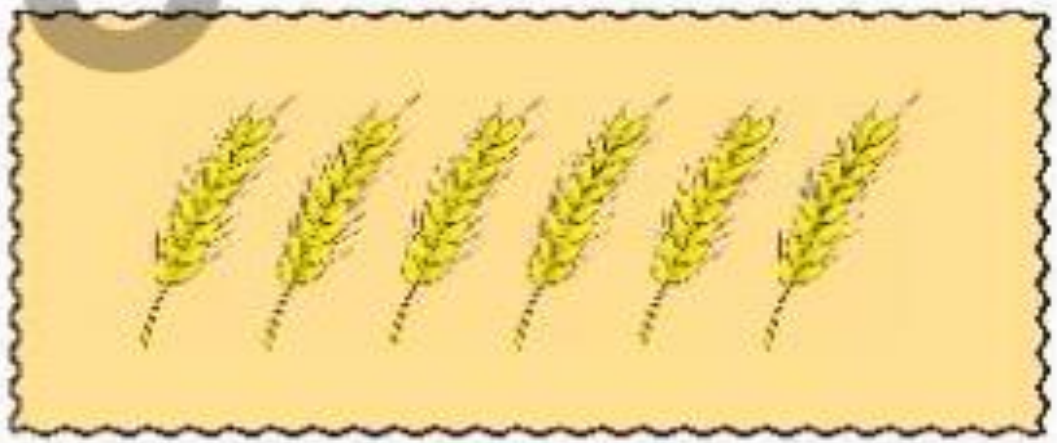

۶ = ۶

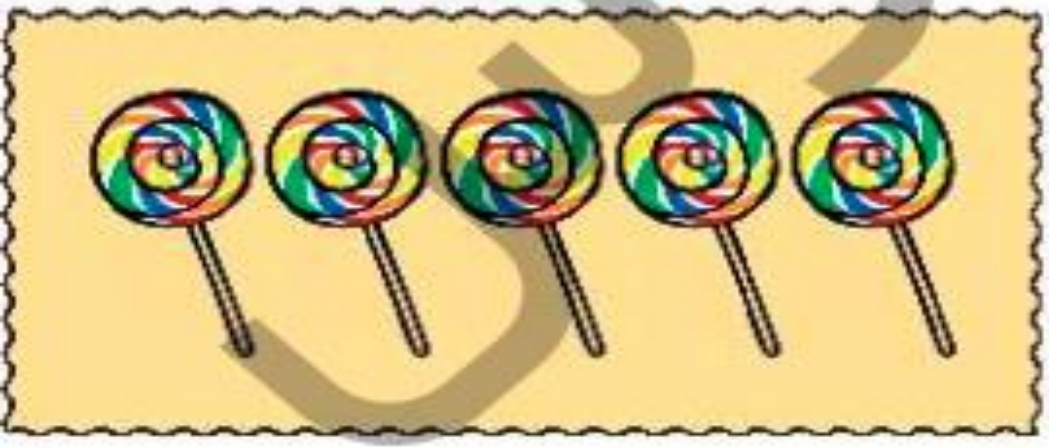

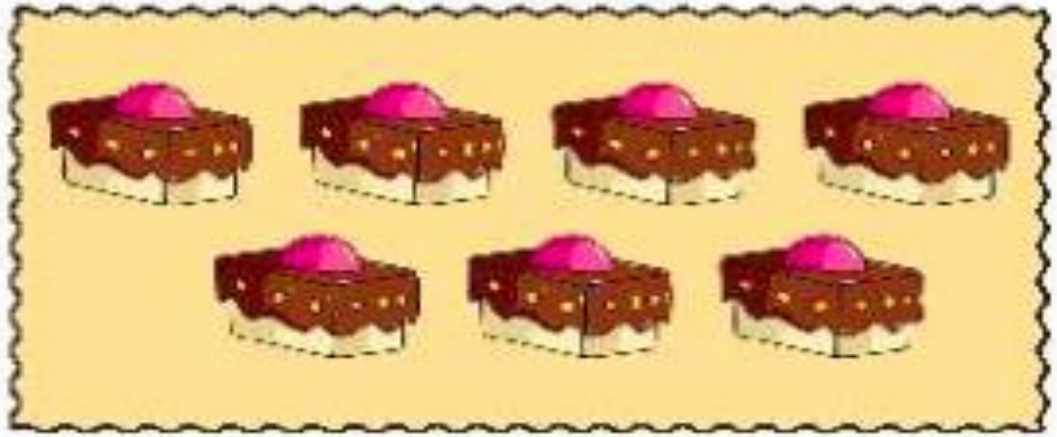

۵ ○ ۷

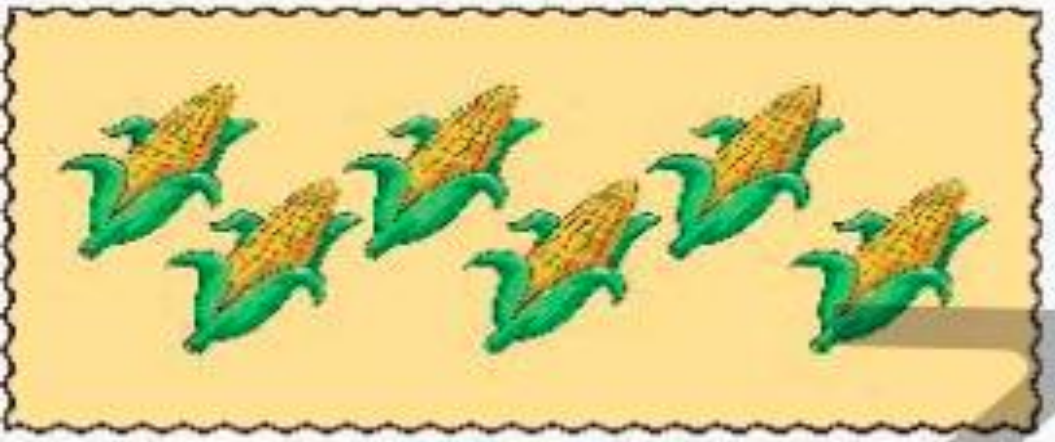

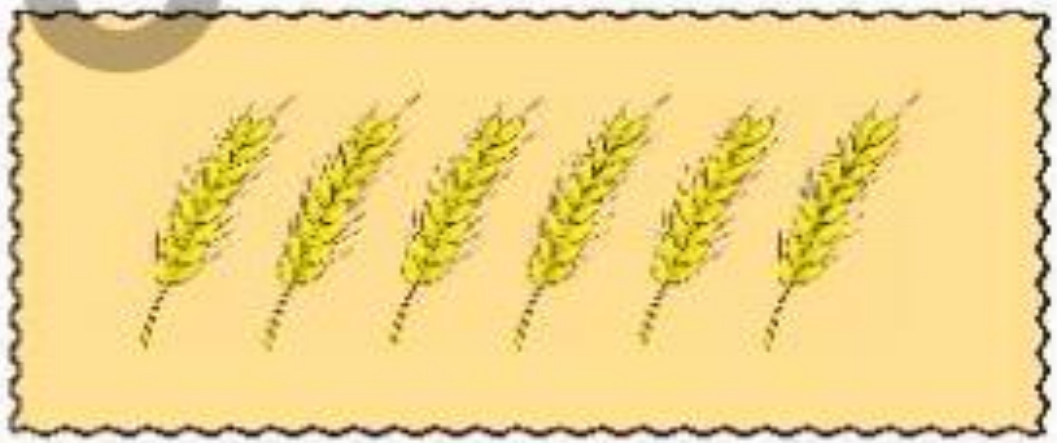

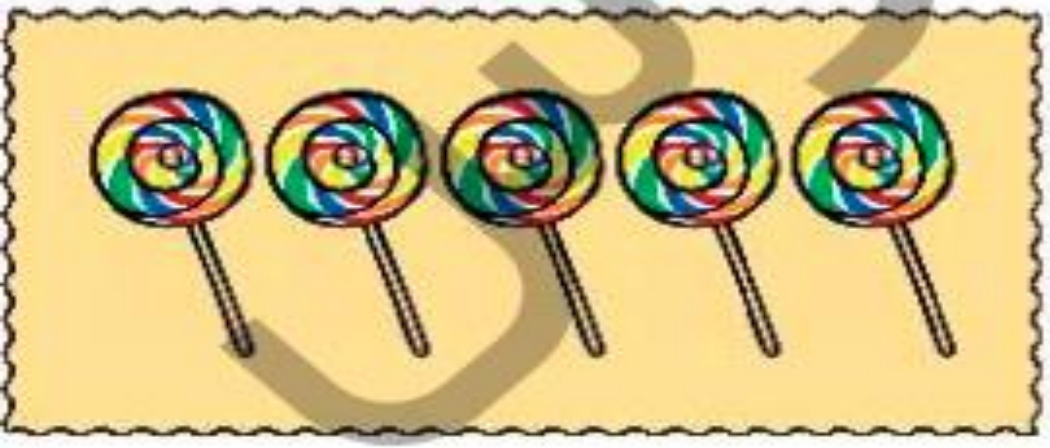

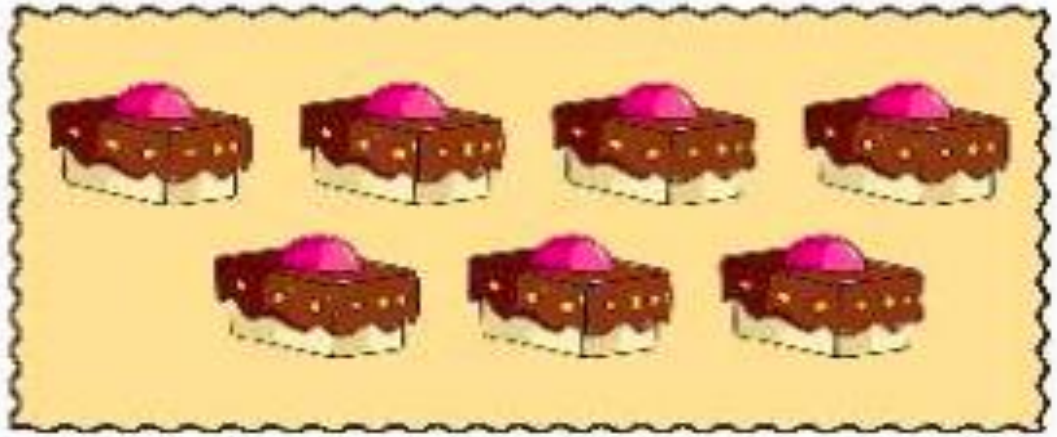

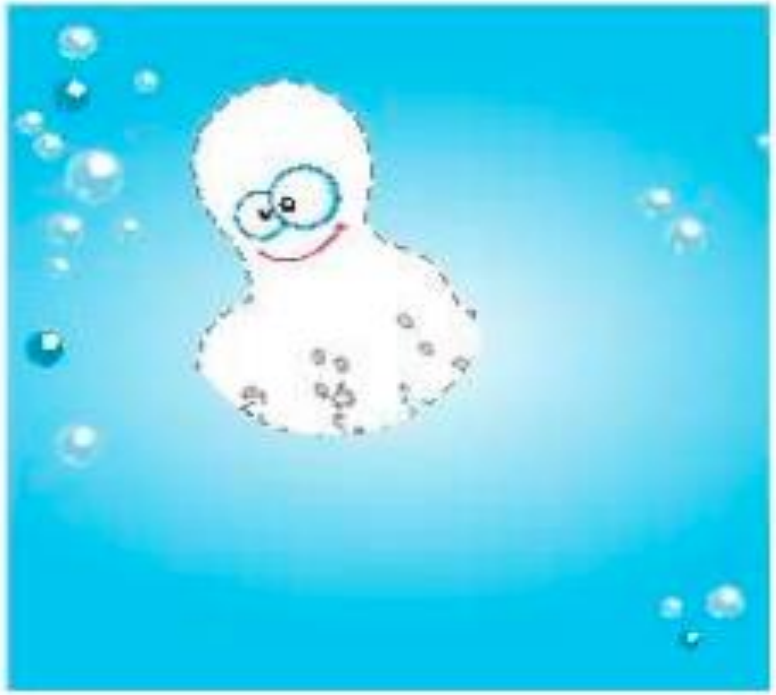

۴ برای حیوان زیر ۸ تا پا بکش. آیا نام این حیوان را می‌دانی؟

حالا عدد ۸ را بنویس و سپس در خط دوم یک بار از صفر تا ۸ بنویس.

۸ _ ۸ _ ^ _ ^ _

نسخه

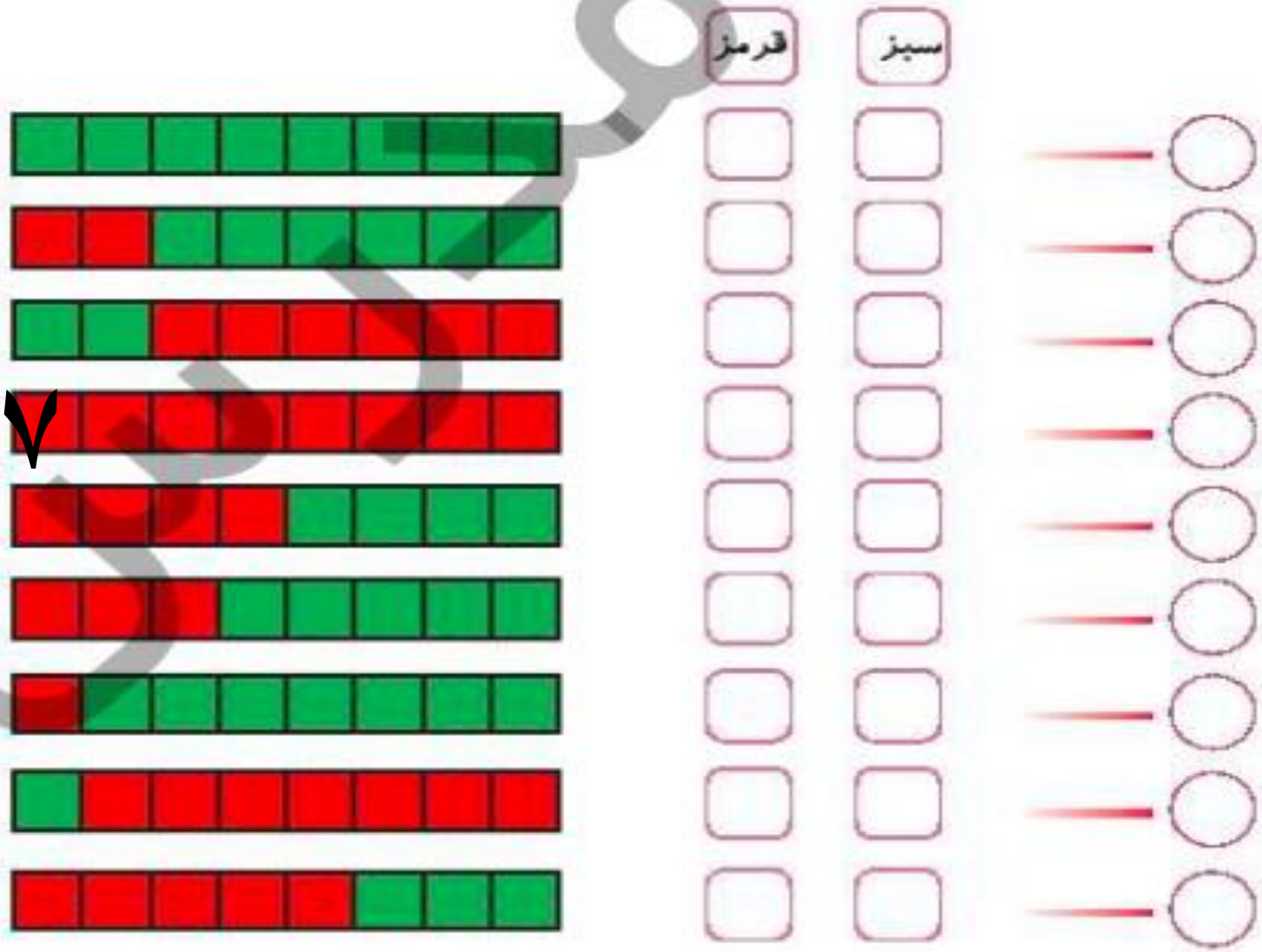

۵ در هر ردیف، تعداد هر رنگ از چینه‌ها را بنویس و سپس در هر ردیف بنویس روی هم چند چینه‌ی سبز و قرمز وجود دارد؟

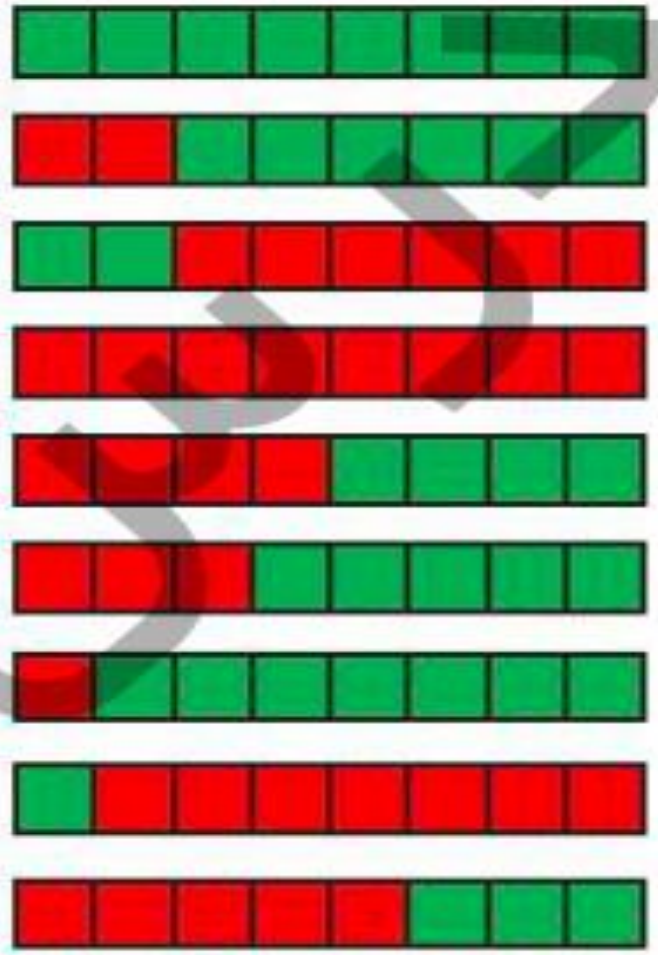

۵ در هر ردیف، تعداد هر رنگ از چینه‌ها را بنویس و سپس در هر ردیف بنویس روی هم چند چینه‌ی سبز و قرمز وجود دارد؟

سبز	قرمز	
۸	۰	۸
۶	۲	۸
۲	۶	۸
۰	۸	۸
۴	۴	۸
۵	۳	۸
۷	۱	۸
۱	۷	۸
۳	۵	۸

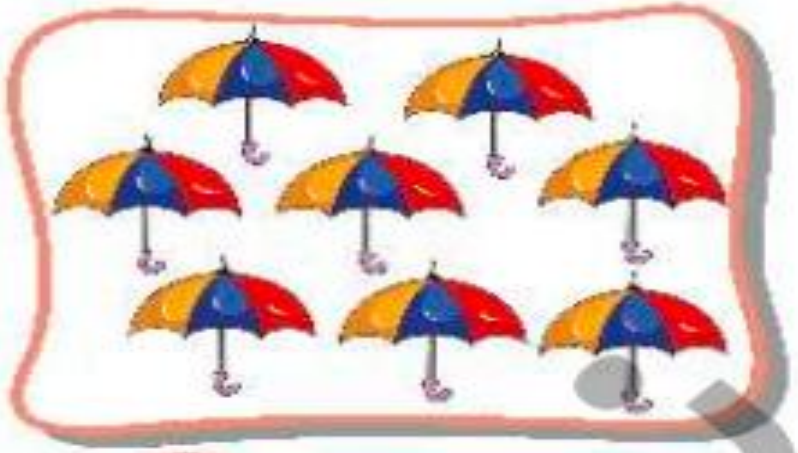

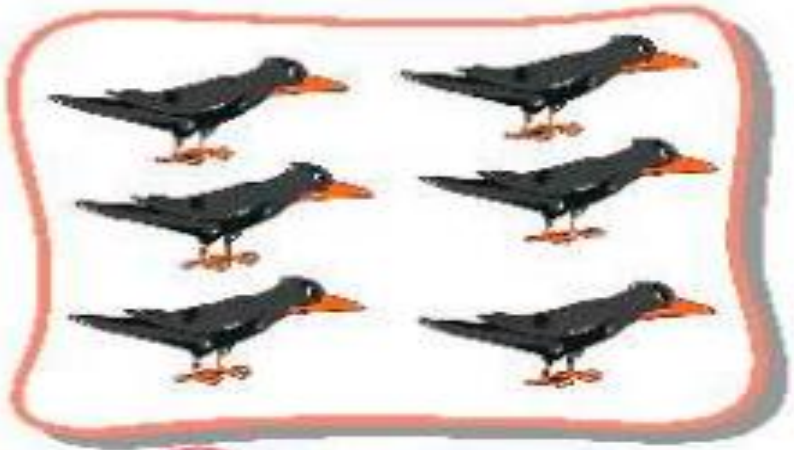

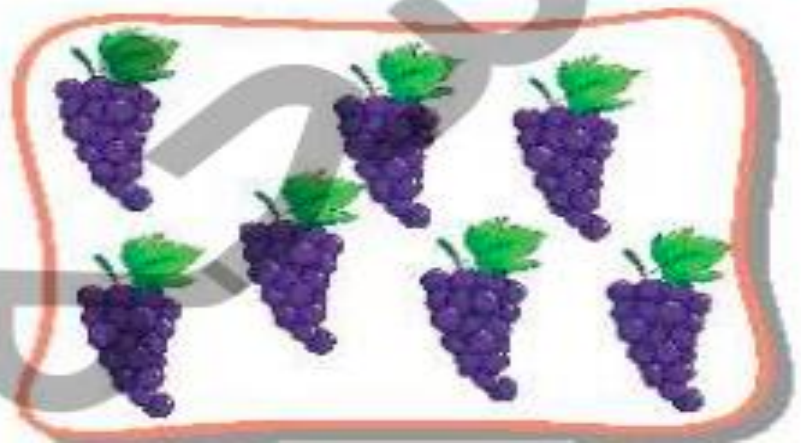

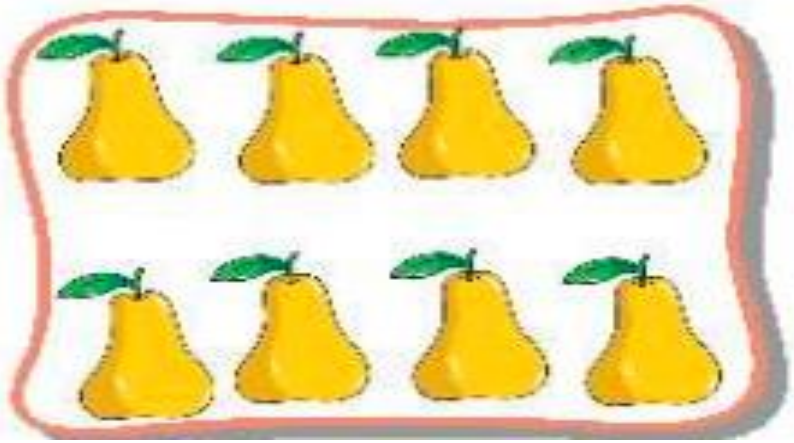

۶ برای این‌که سریع‌تر بشماری بهتر است شکل‌ها را به دسته‌های ۵ تایی تقسیم کنی و بعد شمارش را انجام دهی. عدد و چوب‌خط هر دسته را بنویس.

۶ برای این‌که سریع‌تر بشماری بهتر است شکل‌ها را به دسته‌های ۵ تایی تقسیم کنی و بعد شمارش را انجام دهی. عدد و چوب‌خط هر دسته را بنویس.

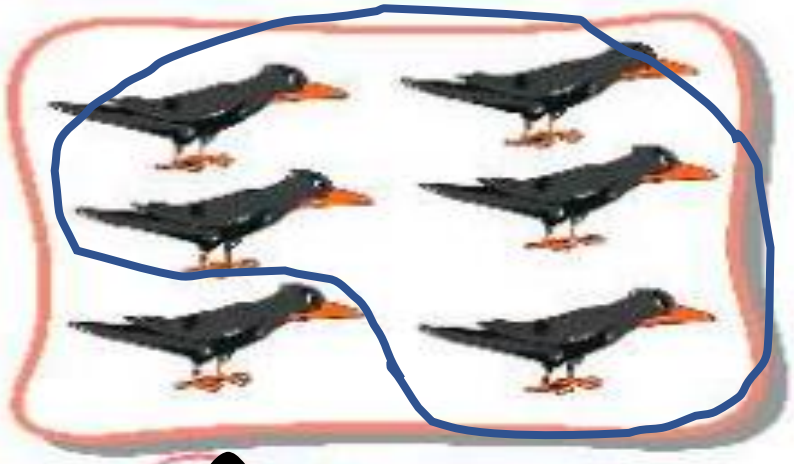

۶ ////

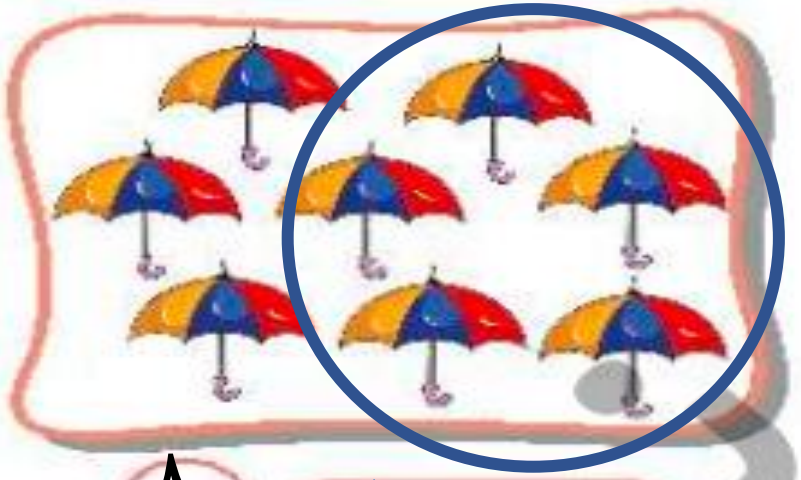

۸ ////

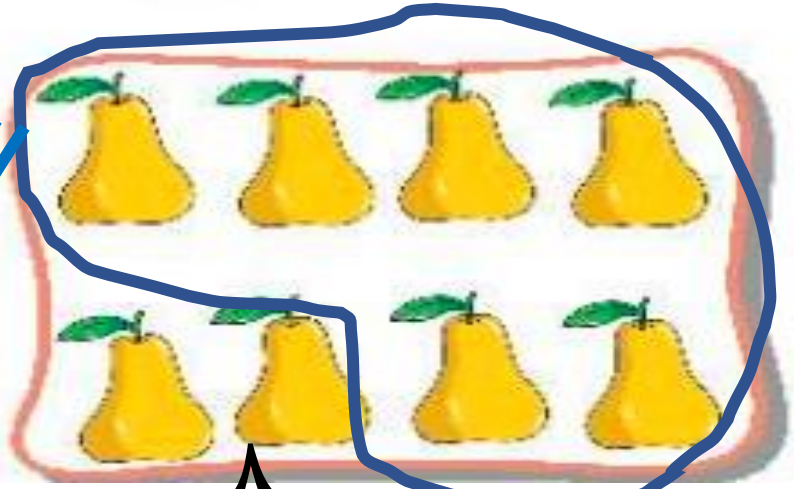

////

۸

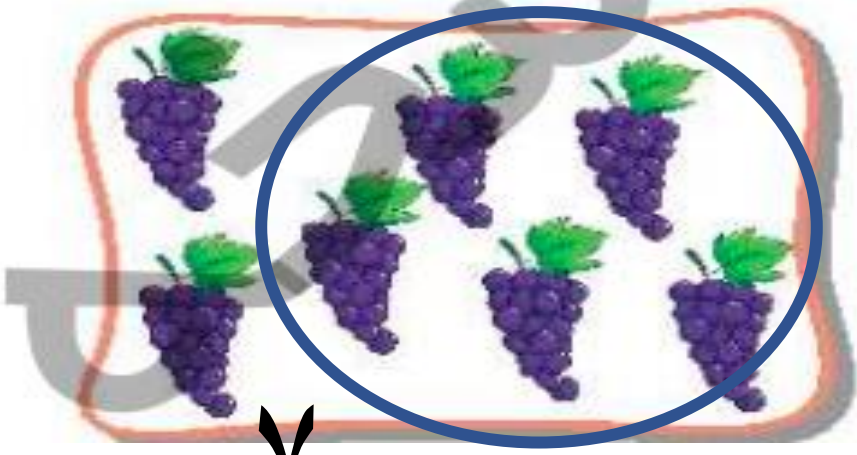

////

۷

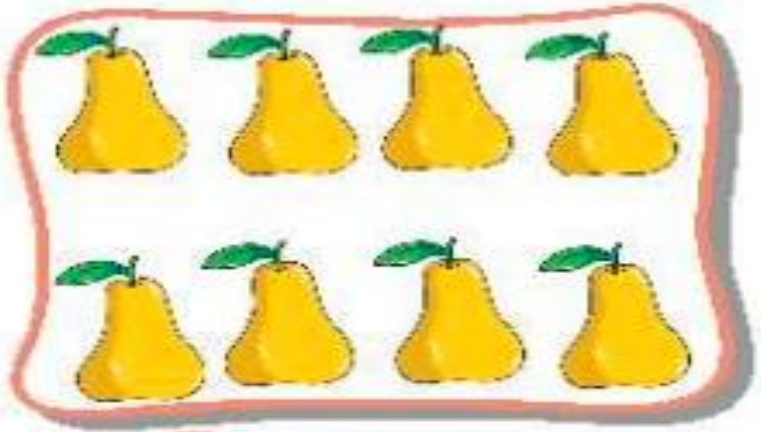

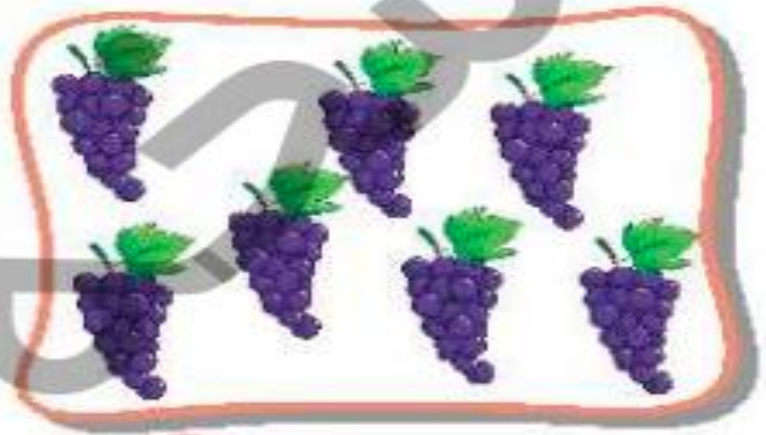

۷ شکل سمت چپ را با خط‌کش در سمت راست بکش.

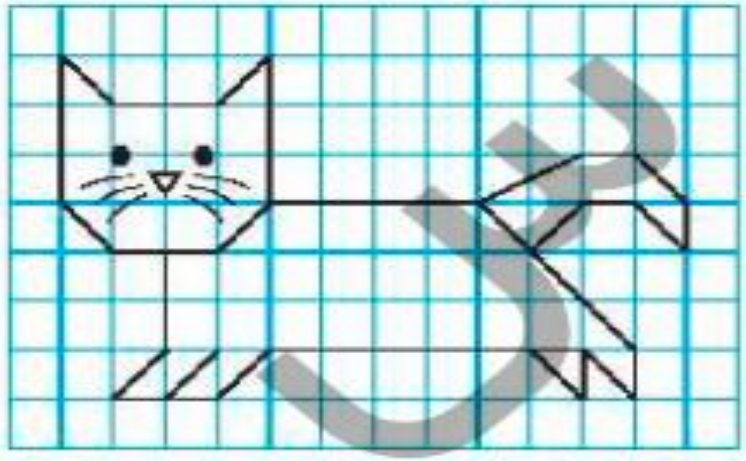

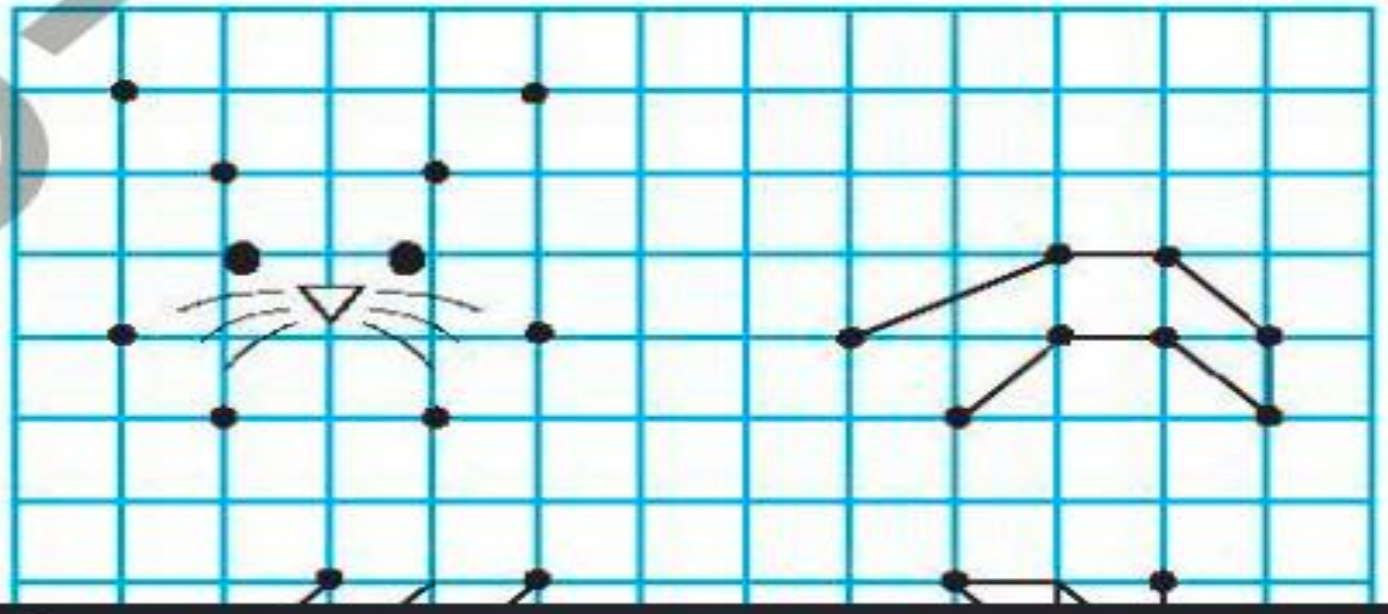

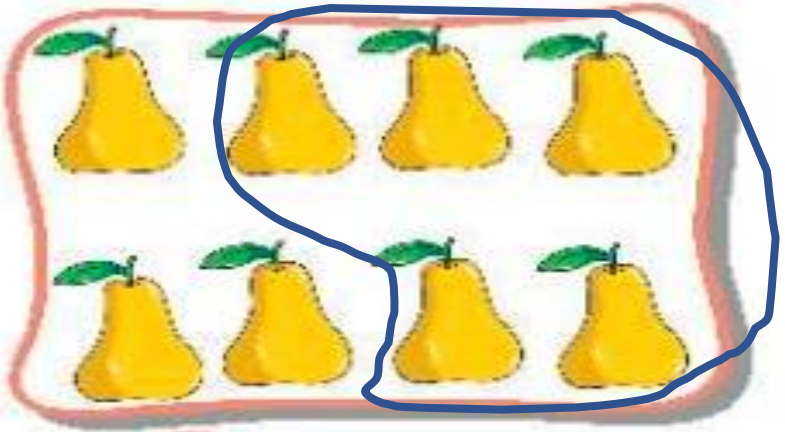

۸

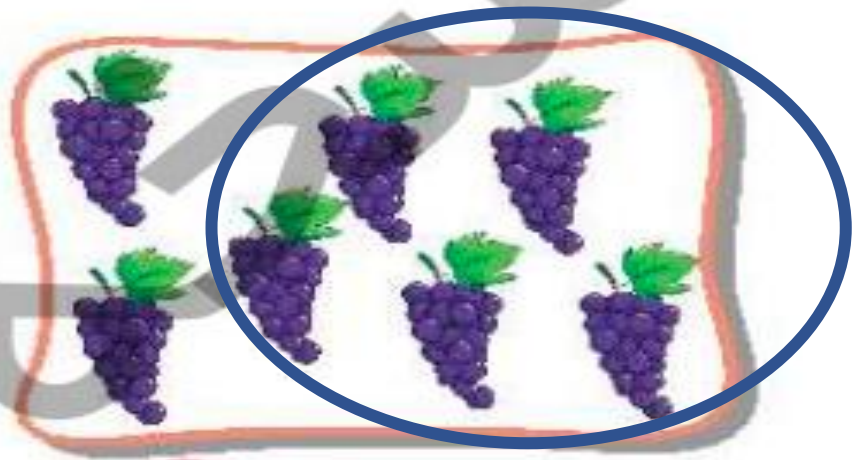

۷

۷ شکل سمت چپ را با خط‌کش در سمت راست بکش.

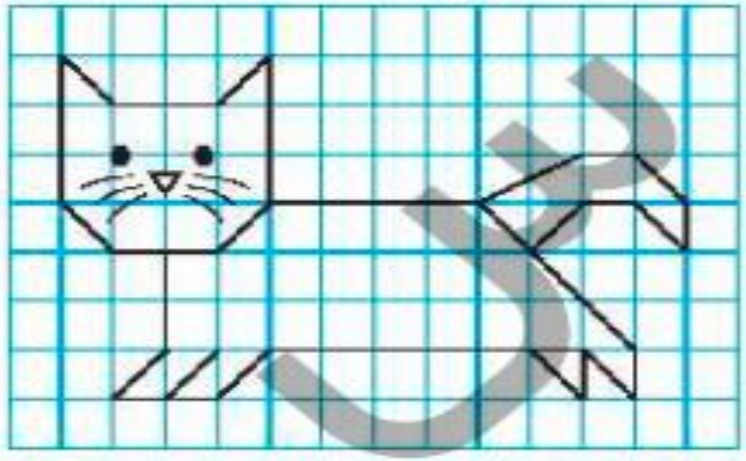

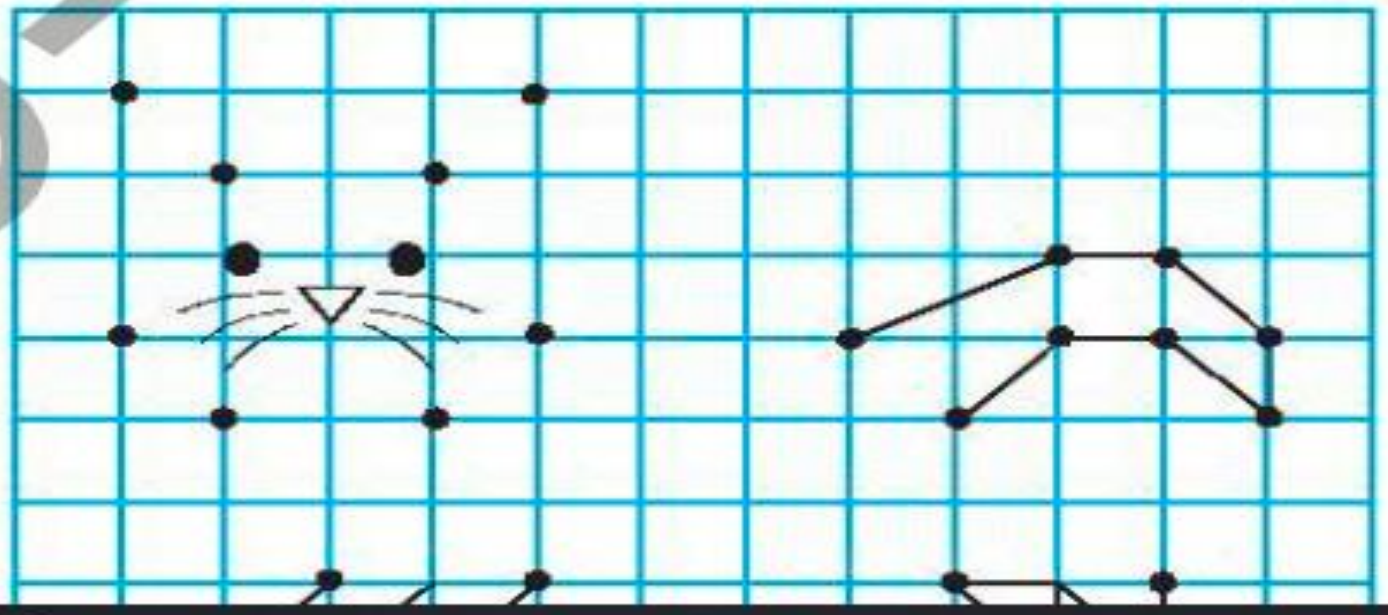

۹ در تصویر زیر از هر شکل چند تا می‌بینی؟ با چوب‌خط و عدد نشان بده.

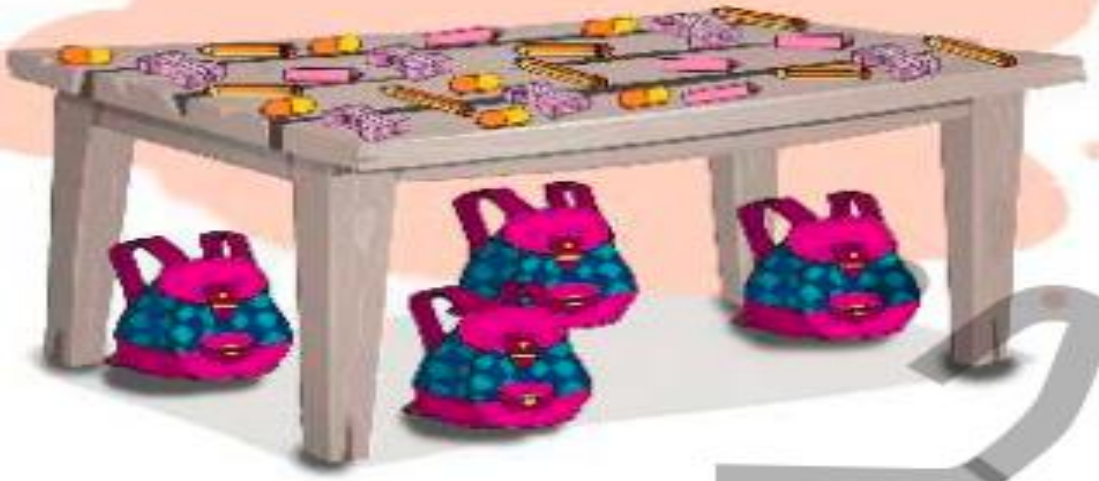

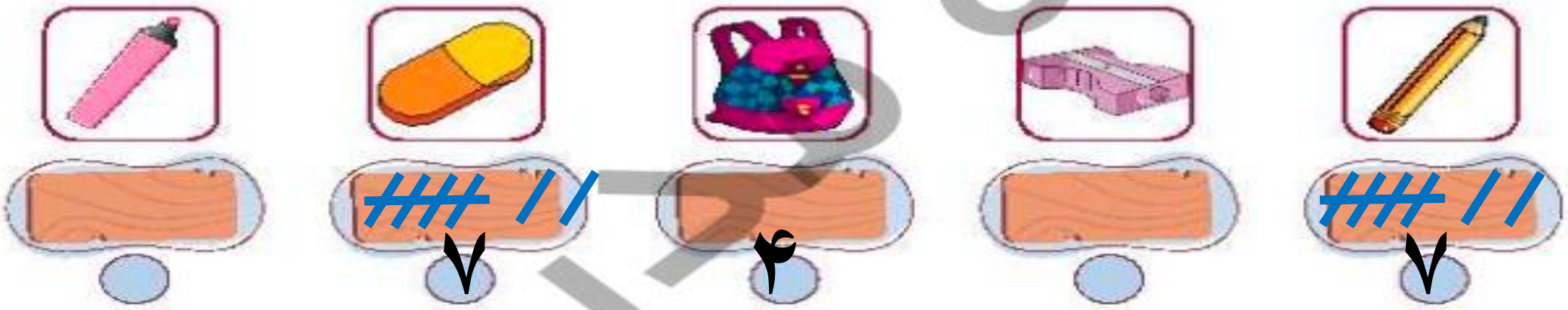

نسخه آزمایشی

۱۰ چوب‌خط‌های سمت چپ را به تعداد مساوی آن‌ها در سمت راست با خط‌کش وصل کن.

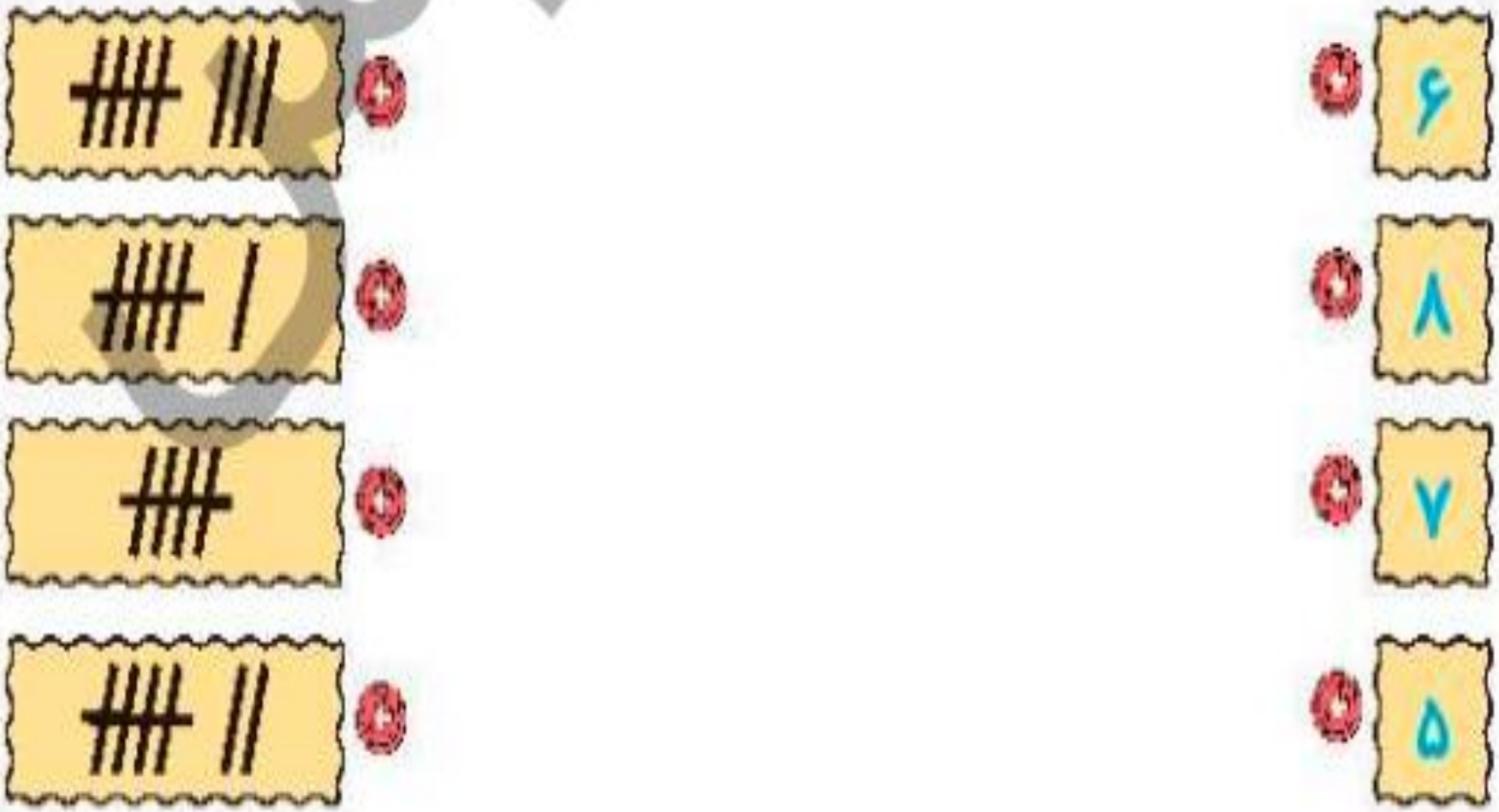

۱۰ چوب‌خط‌های سمت چپ را به تعداد مساوی آن‌ها در سمت راست با خط‌کش وصل کن.

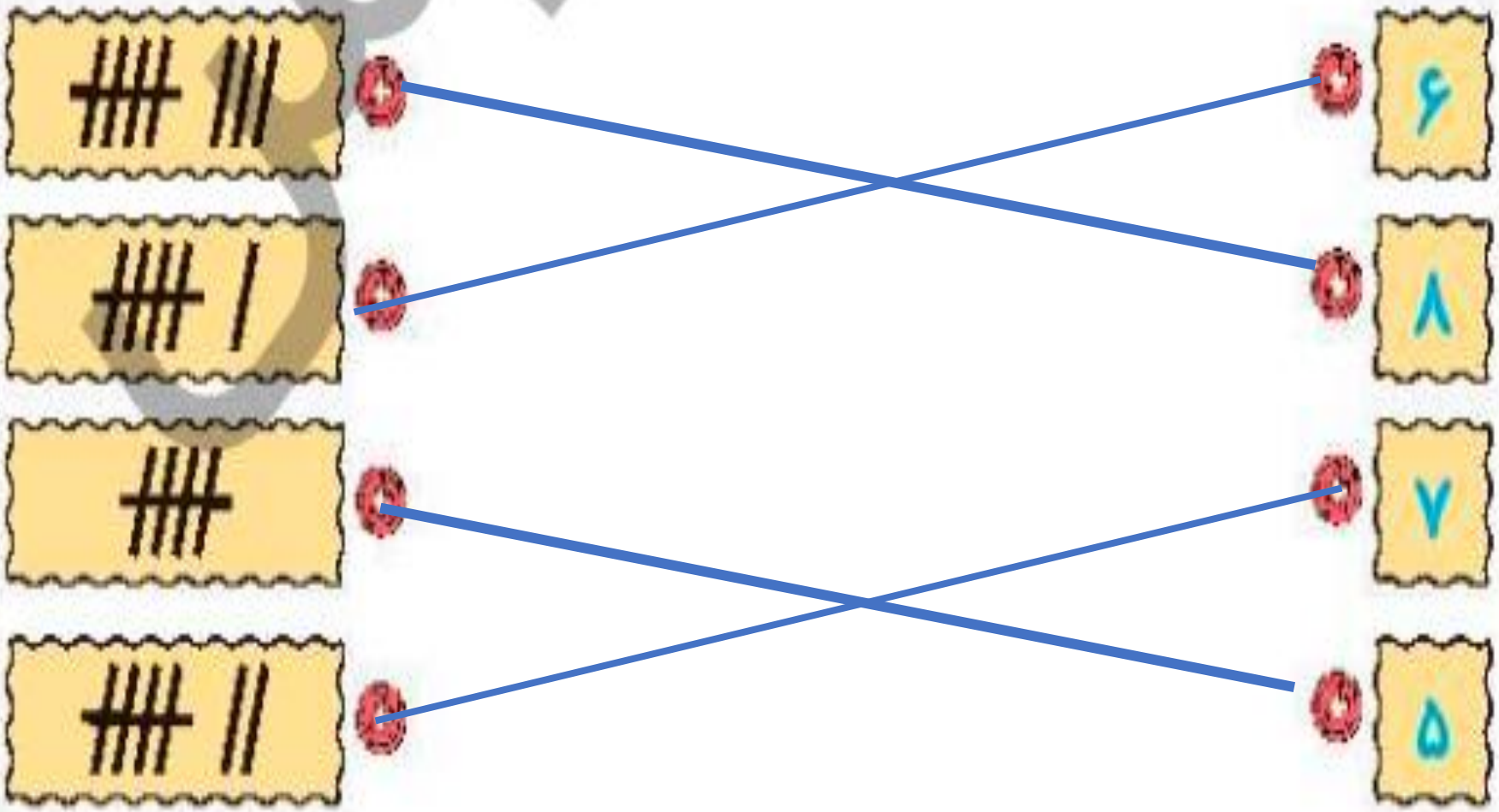

سرگرمی

در خانه‌ی شطرنجی زیر با استفاده از خط‌کش چند کوه، خانه، درخت و آدم طرّاحی کرده و سپس نقّاشی‌ات را رنگ بزن.

نمونه