علوی
مدارس هزاره سوم

به نام خداوند دانایی ها

کتاب کارریاضی صفحه106 تا108

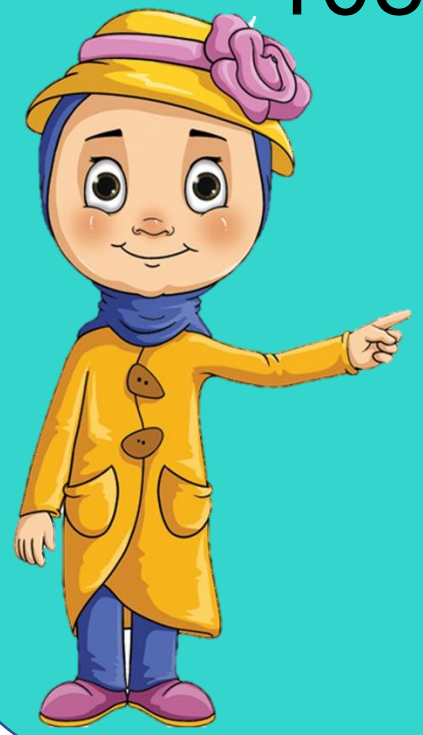

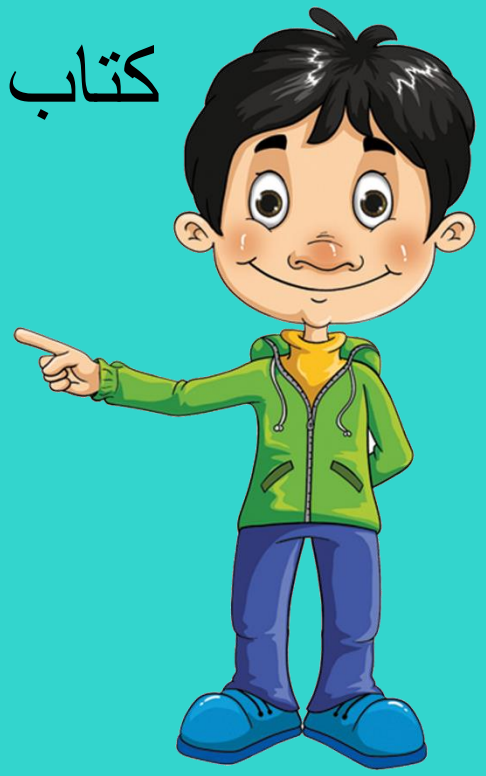

کلاس: دانشمندان

۱ با توجّه به عدد، شکل‌ها را دسته‌بندی کن و جاهای خالی را کامل کن.

۸

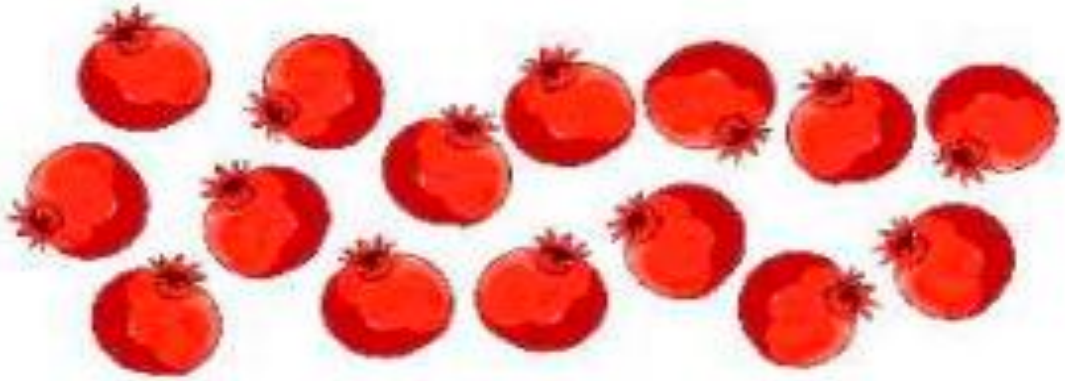

..... دسته‌ی ۸ تایی و ..... یکی

۵

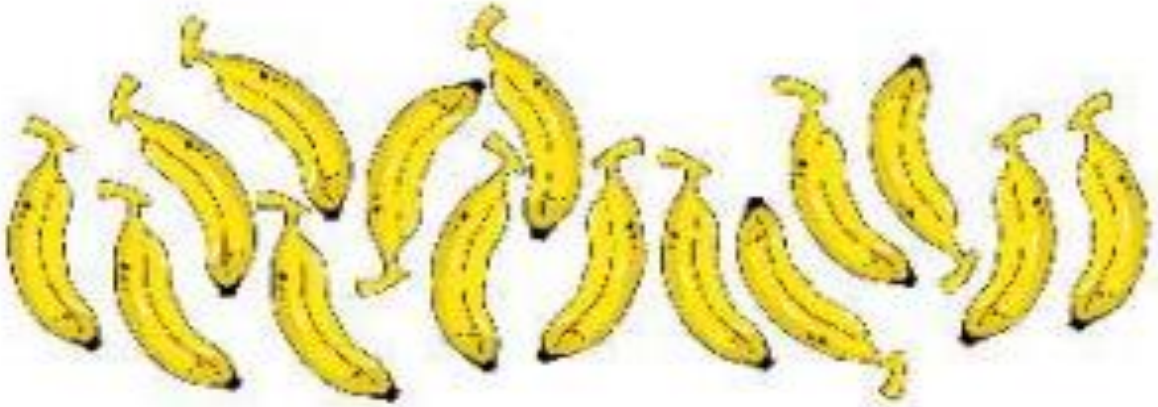

..... دسته‌ی ۵ تایی و ..... یکی

۹

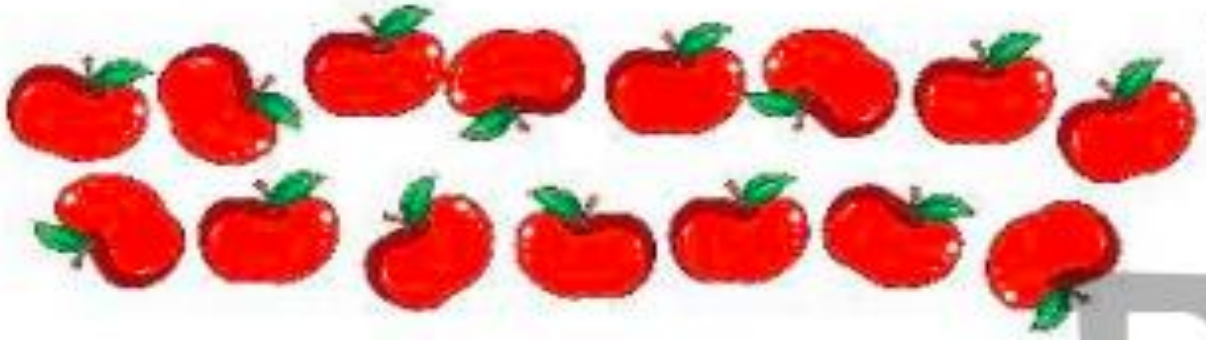

..... دسته‌ی ۹ تایی و ..... یکی

نسخه

۱ با توجّه به عدد، شکل‌ها را دسته‌بندی کن و جاهای خالی را کامل کن.

۸

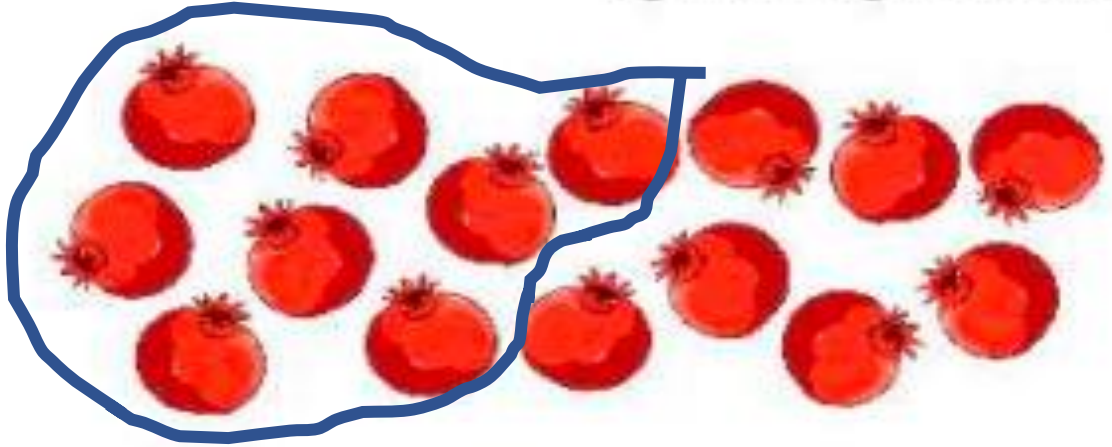

1 ..... دسته‌ی ۸ تایی و 7 ..... یکی

۵

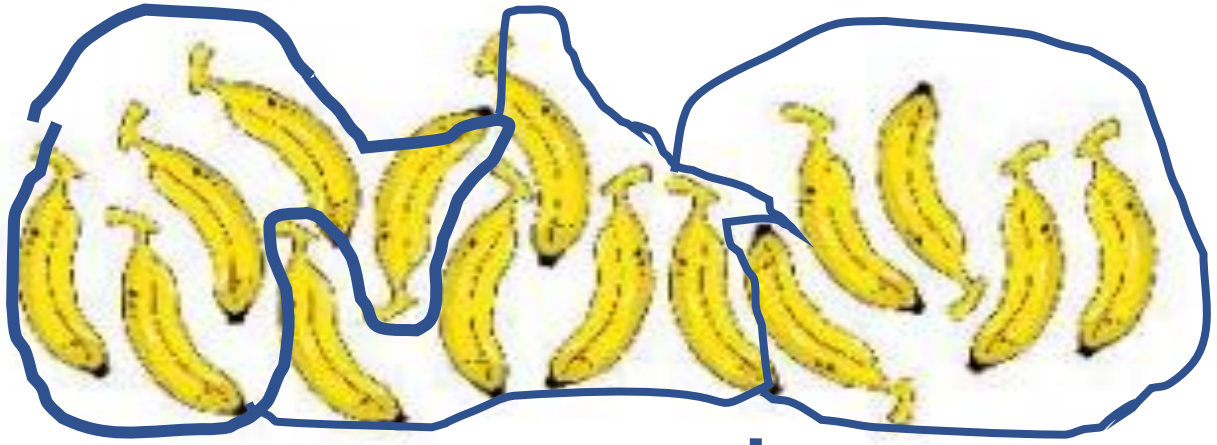

3 ..... دسته‌ی ۵ تایی و ۰ ..... یکی

۹

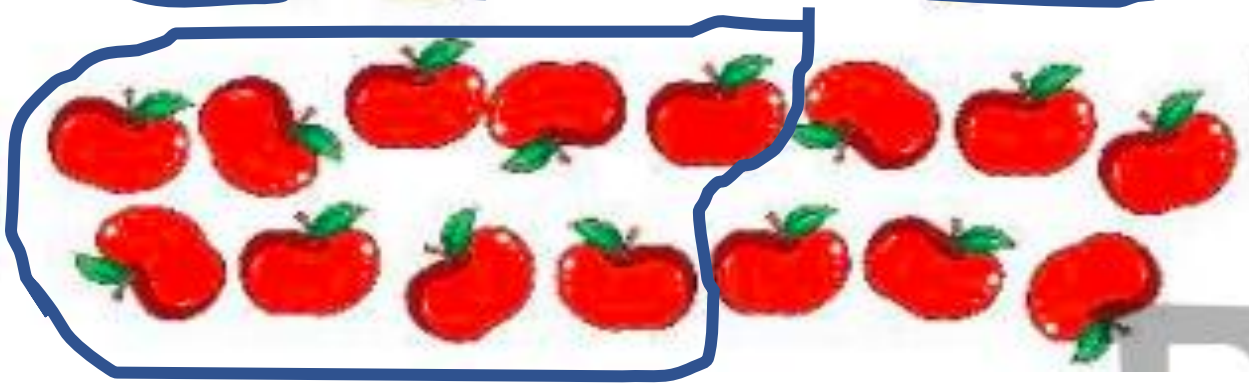

1 ..... دسته‌ی ۹ تایی و 6 ..... یکی

نسخه

۷

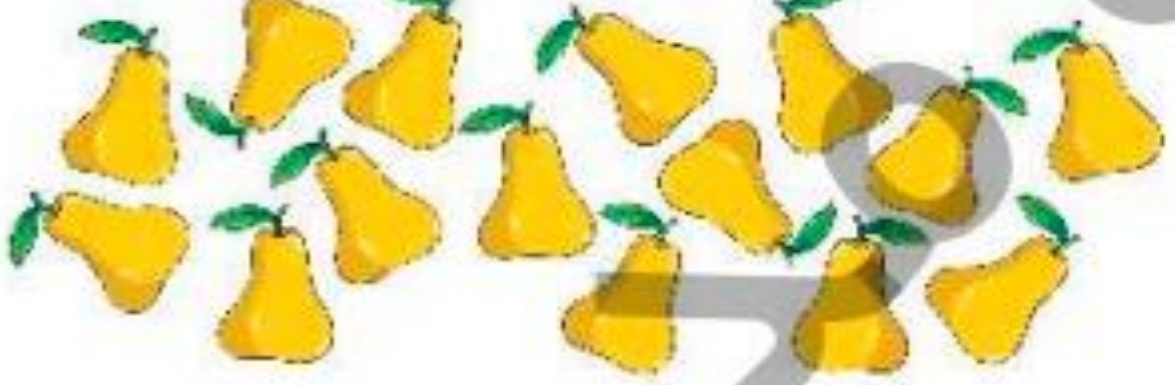

..... دسته‌ی ۷ تایی و ..... یکی

۶

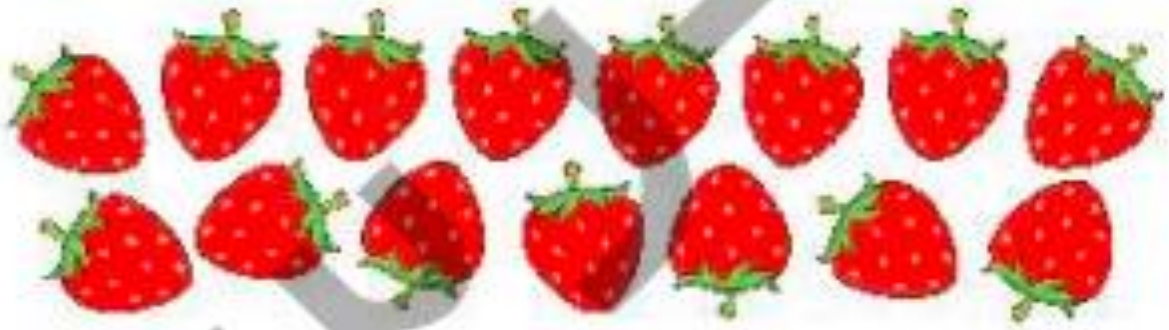

..... دسته‌ی ۶ تایی و ..... یکی

۴

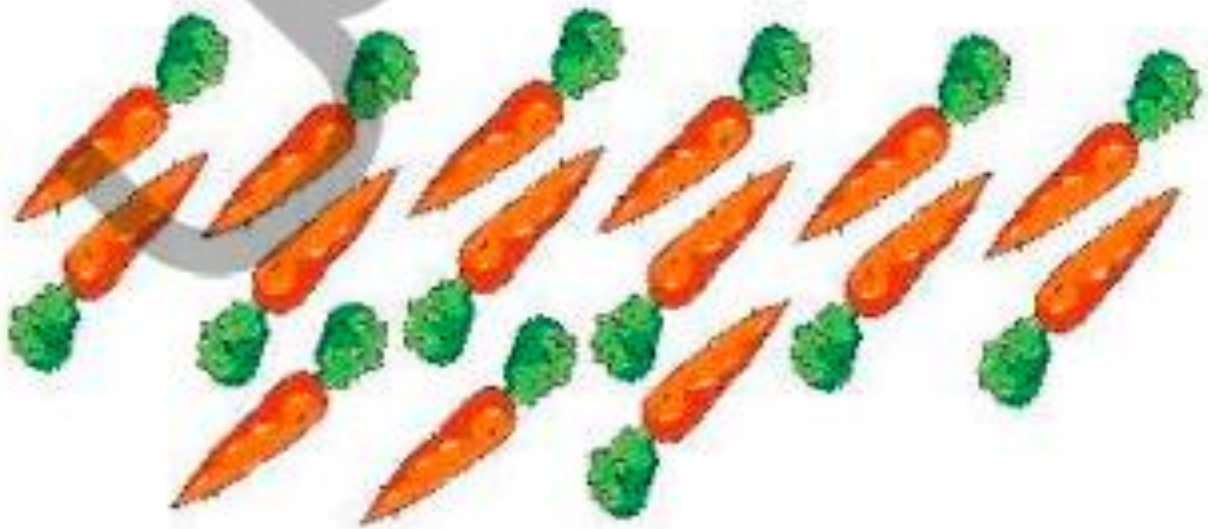

..... دسته‌ی ۴ تایی و ..... یکی

۷

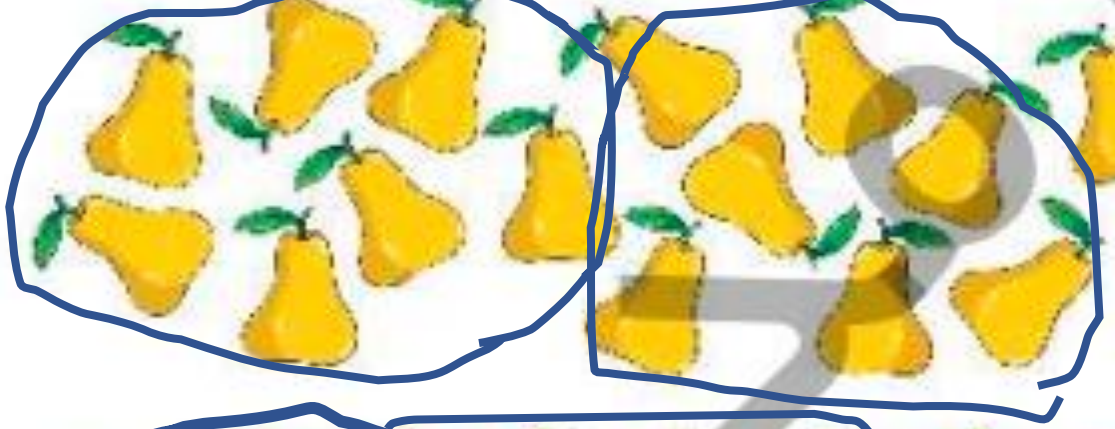

2 دسته‌ی ۷ تایی و 1 یکی

۶

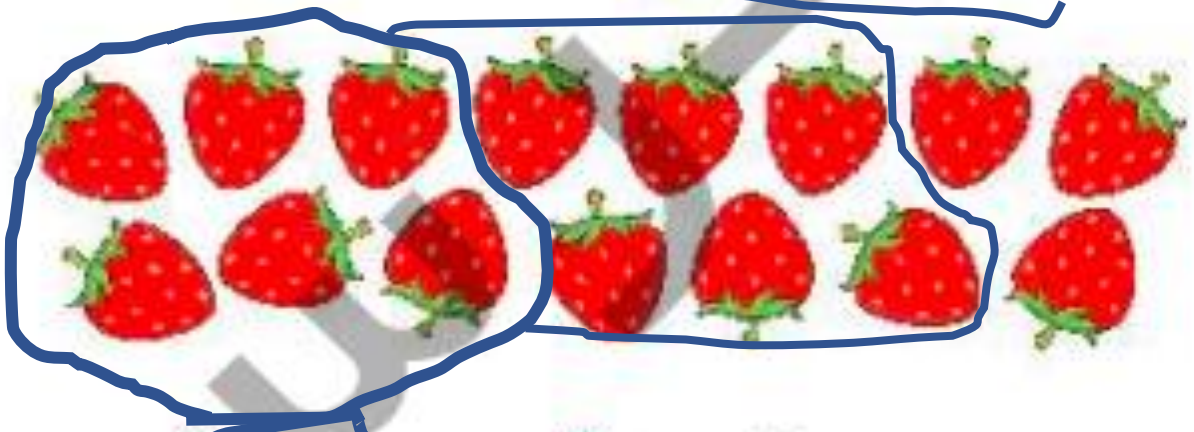

2 دسته‌ی ۶ تایی و 3 یکی

۴

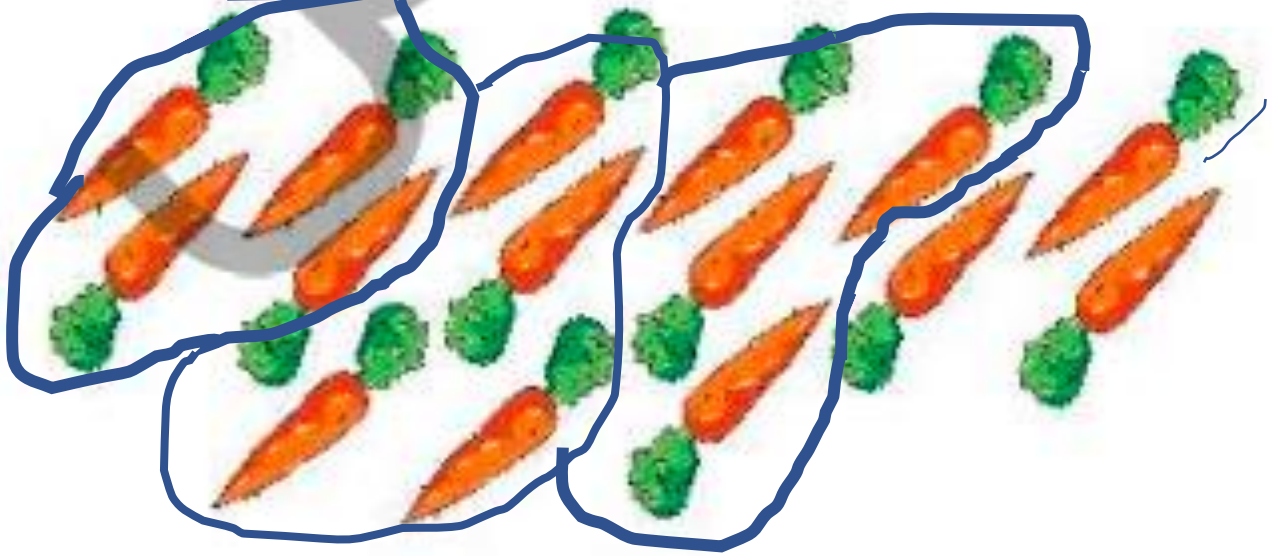

3 دسته‌ی ۴ تایی و 3 یکی

۲ دسته‌های ۱۰ تایی درست کن و جاهای خالی را کامل کن.

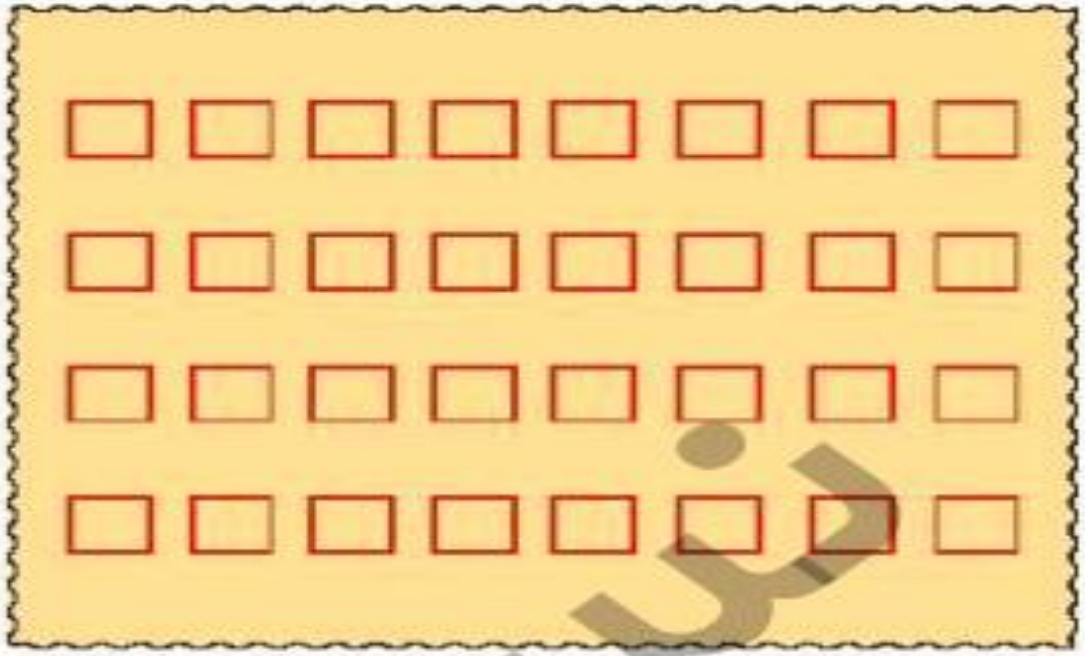

..... دسته‌ی ۱۰ تایی و ..... یکی

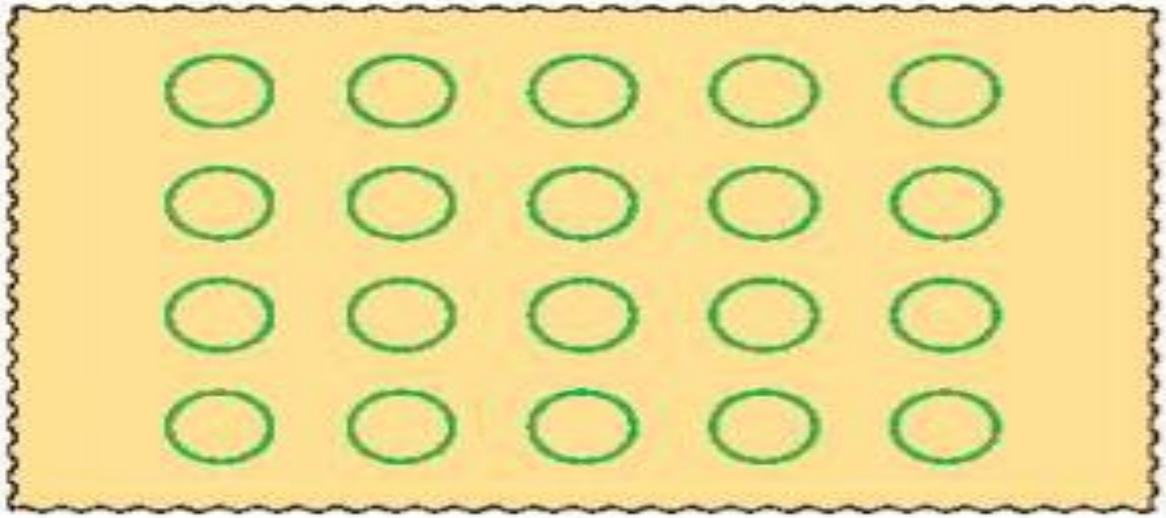

..... دسته‌ی ۱۰ تایی و ..... یکی

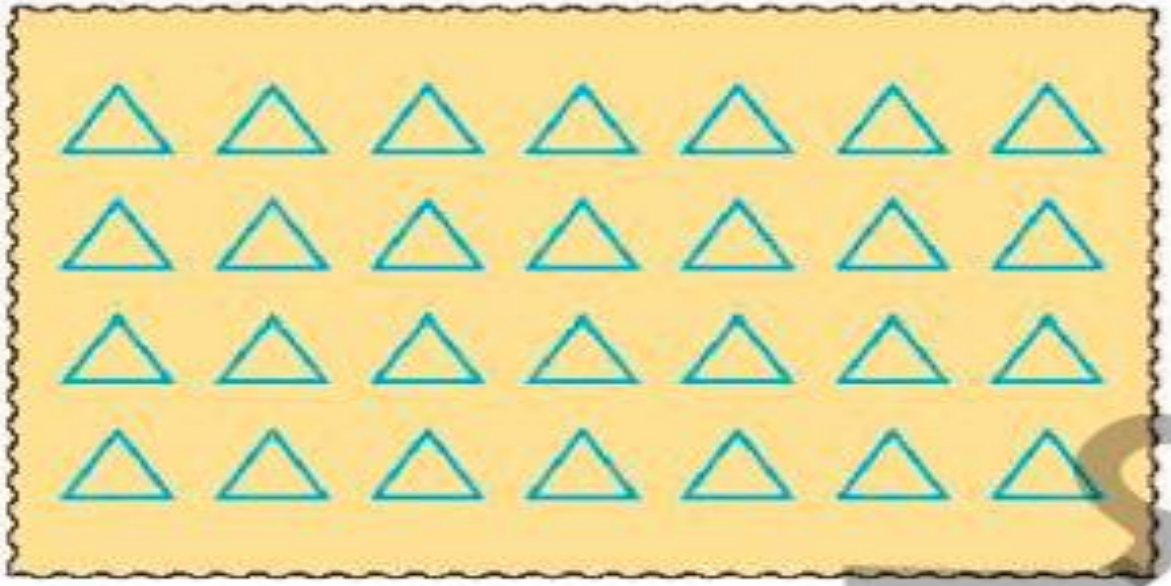

..... دسته‌ی ۱۰ تایی و ..... یکی

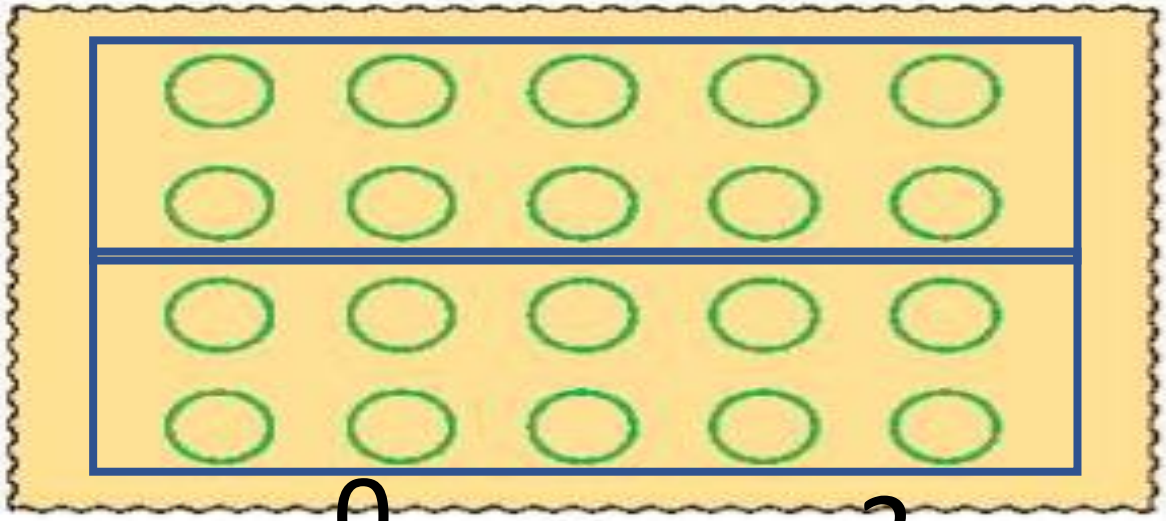

۲ دسته‌های ۱۰ تایی درست کن و جاهای خالی را کامل کن.

..... دسته‌ی ۱۰ تایی و ..... یکی

0 2

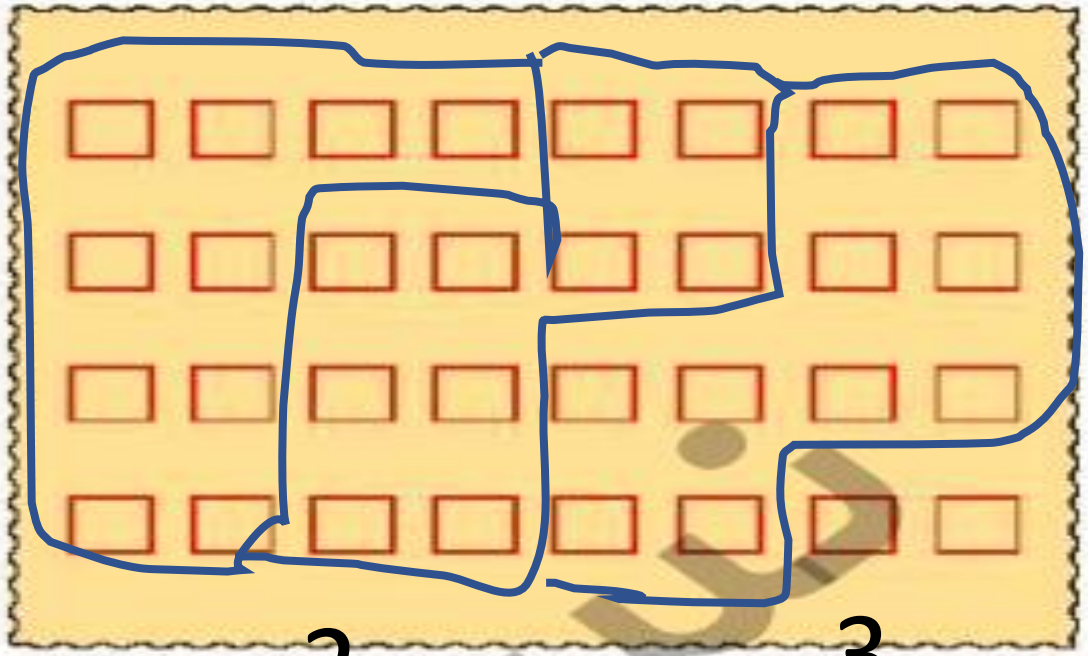

..... دسته‌ی ۱۰ تایی و ..... یکی

2 3

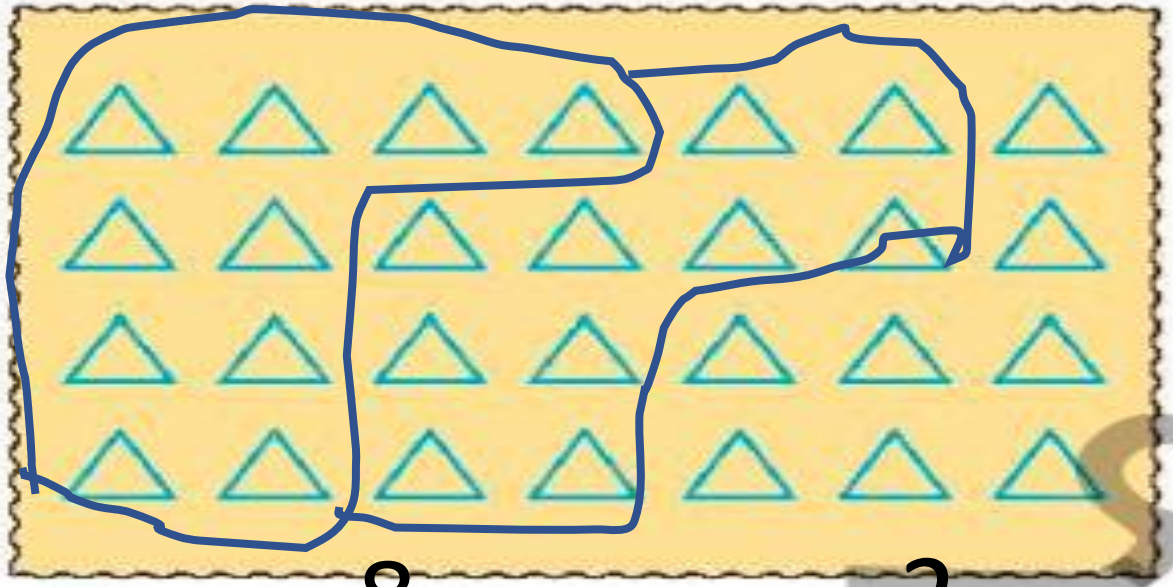

..... دسته‌ی ۱۰ تایی و ..... یکی

8 2

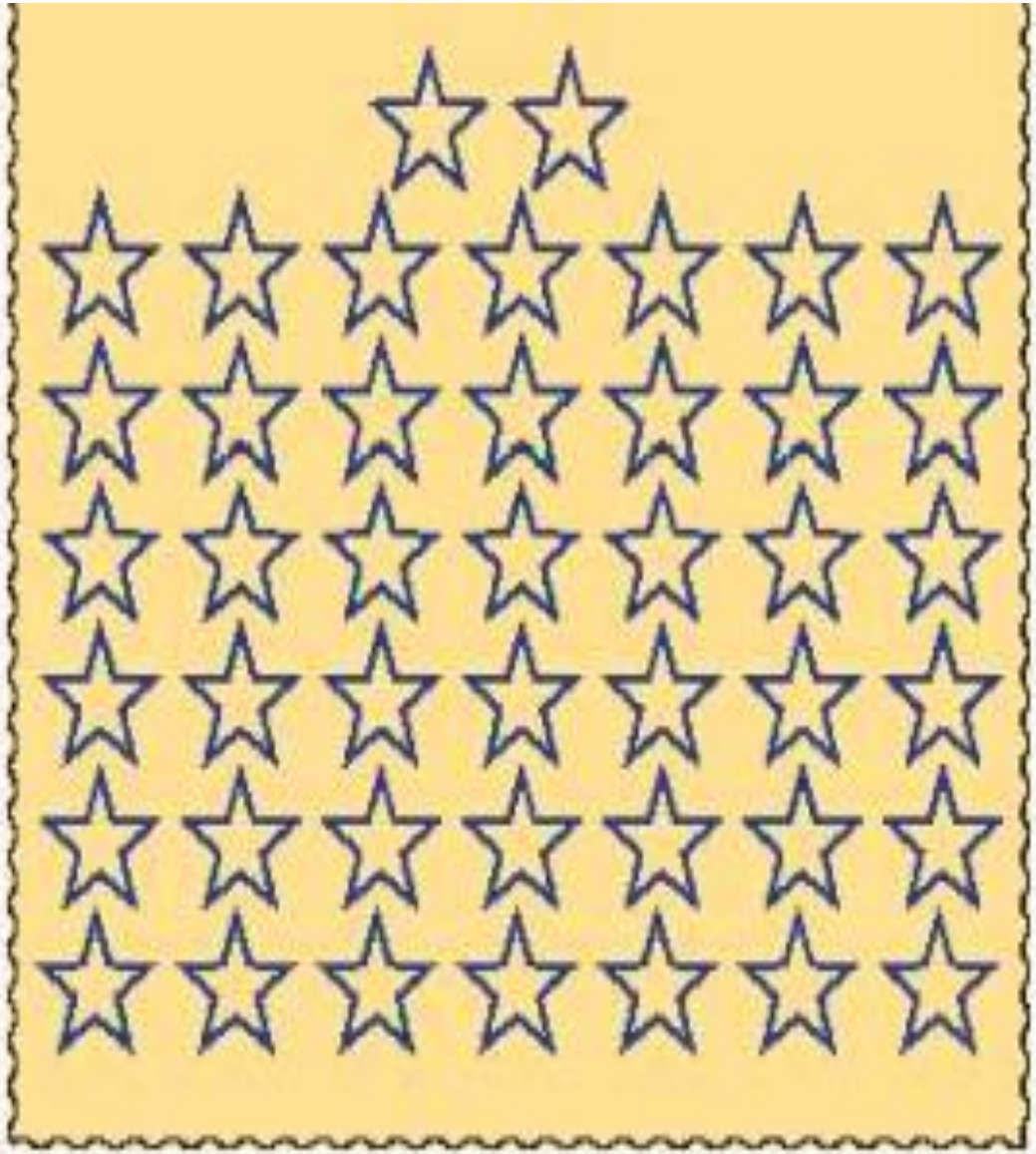

..... دسته‌ی ۱۰ تایی و ..... یکی

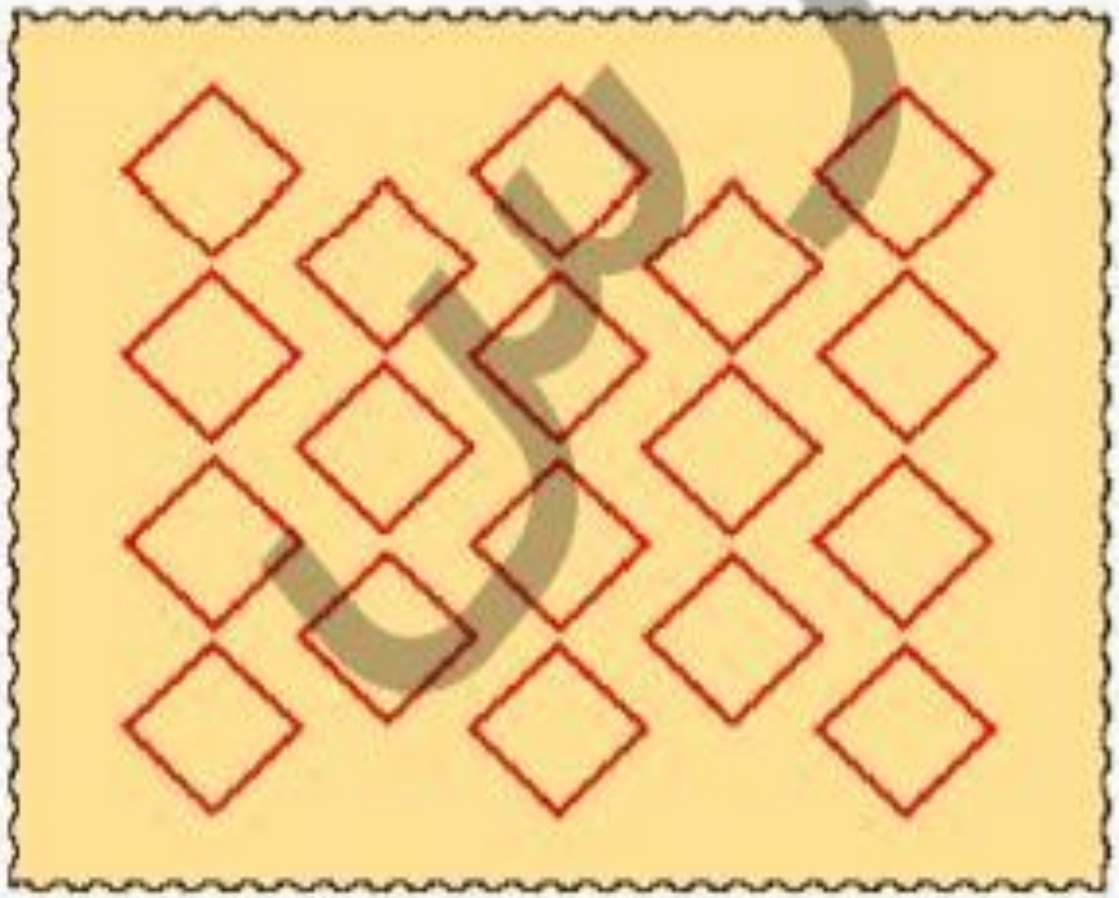

..... دسته‌ی ۱۰ تایی و ..... یکی

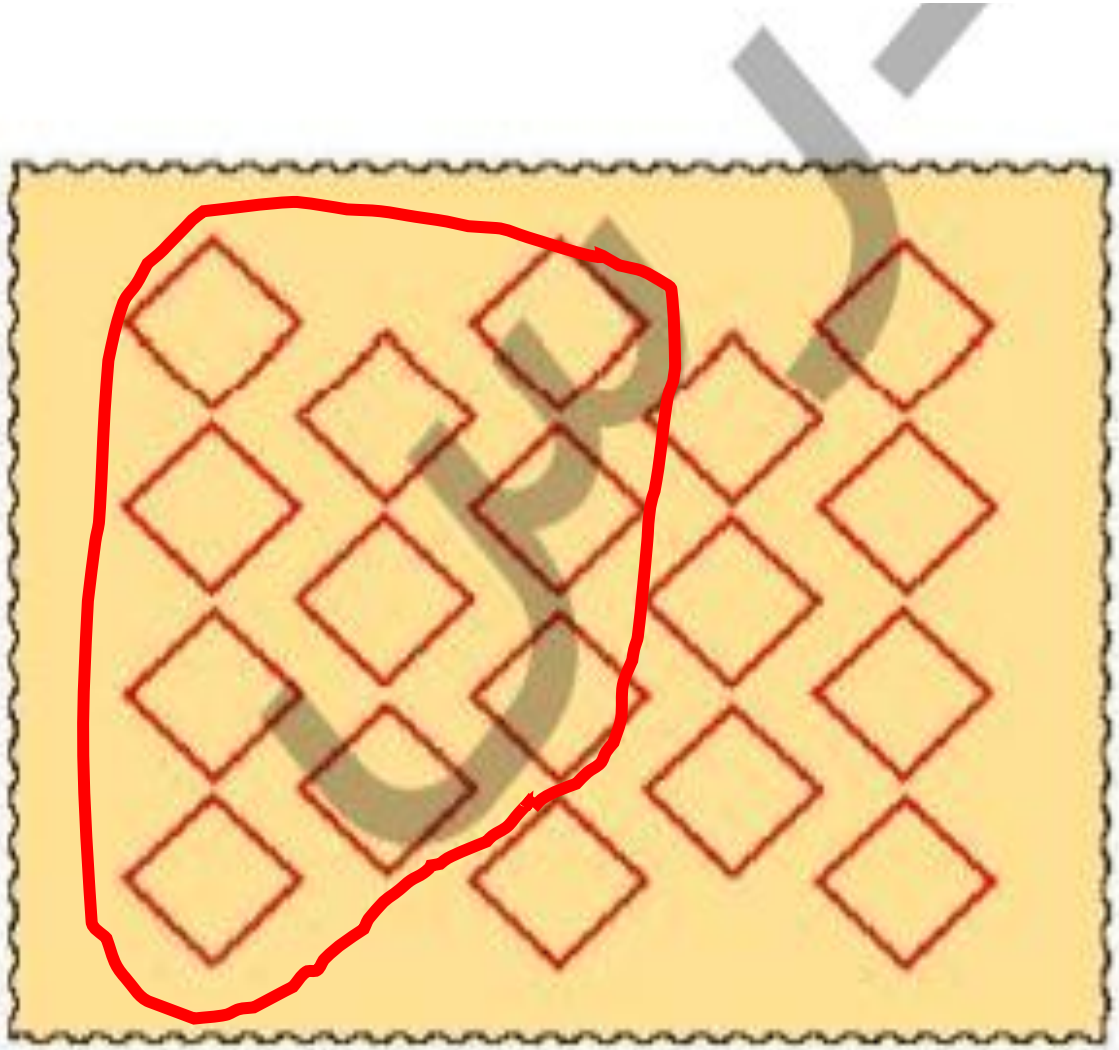

1 ..... دسته‌ی ۱۰ تایی و 8 ..... یکی

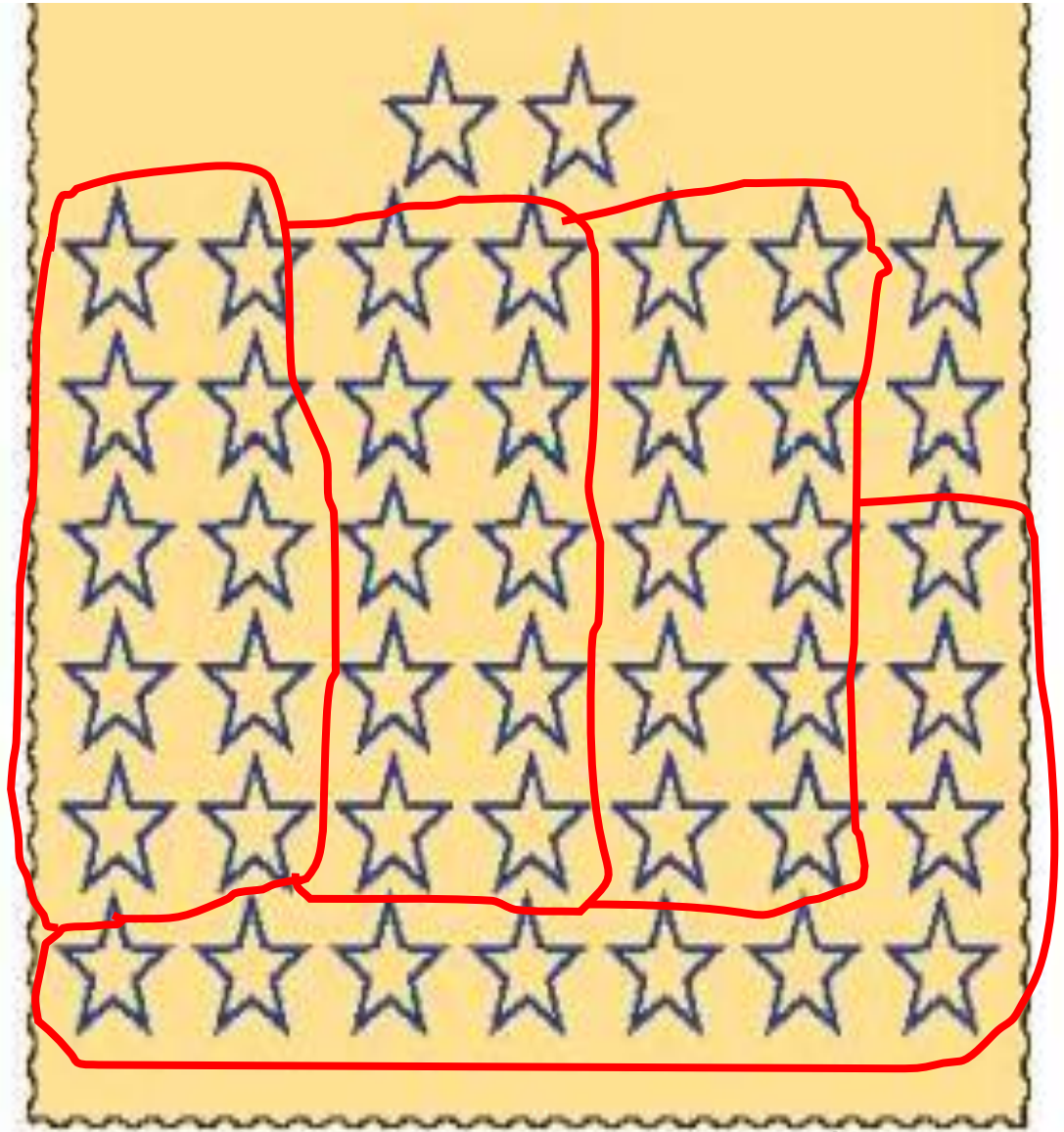

4 ..... دسته‌ی ۱۰ تایی و 4 ..... یکی

۳ جاهای خالی را با عدد مناسب کامل کن.

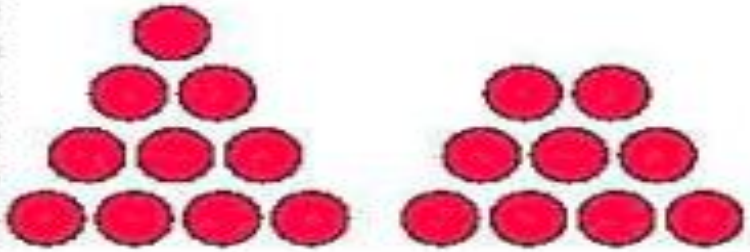

ده‌تایی	یکی

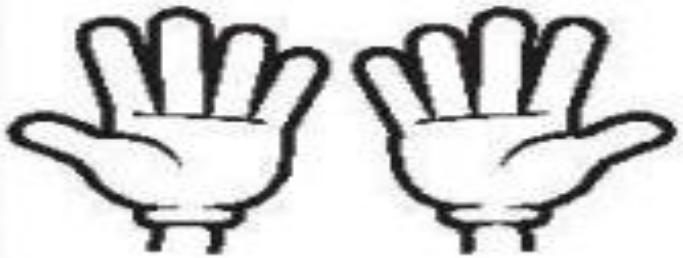

ده‌تایی	یکی

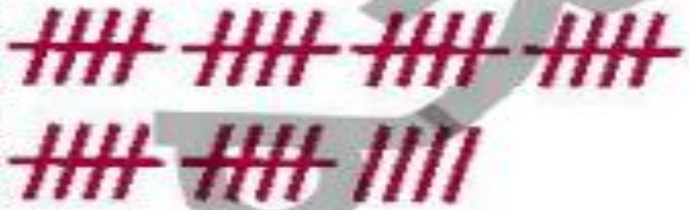

ده‌تایی	یکی

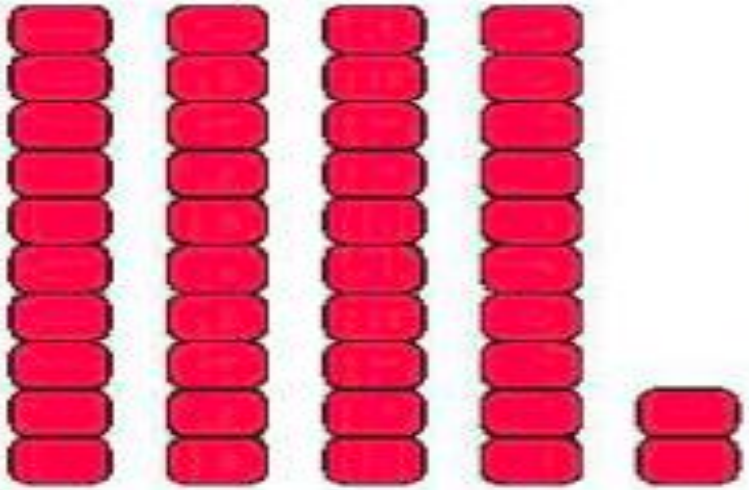

ده‌تایی	یکی

نسخه م

۳ جاهای خالی را با عدد مناسب کامل کن.

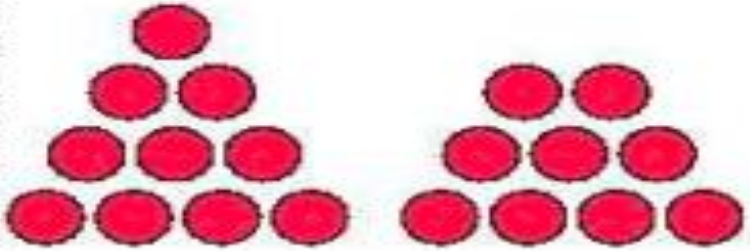

یکی	ده‌تایی
۹	۱

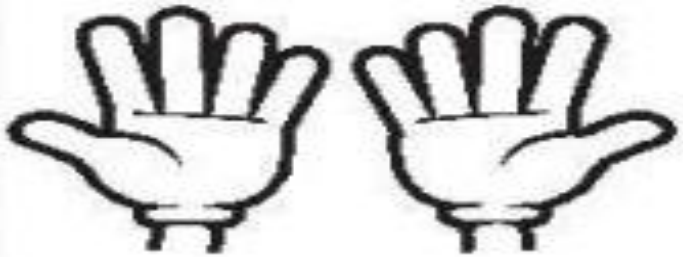

یکی	ده‌تایی
۰	۱

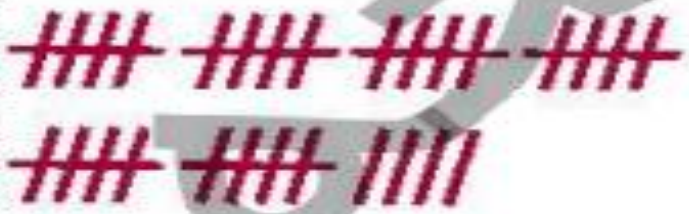

یکی	ده‌تایی
۴	۳

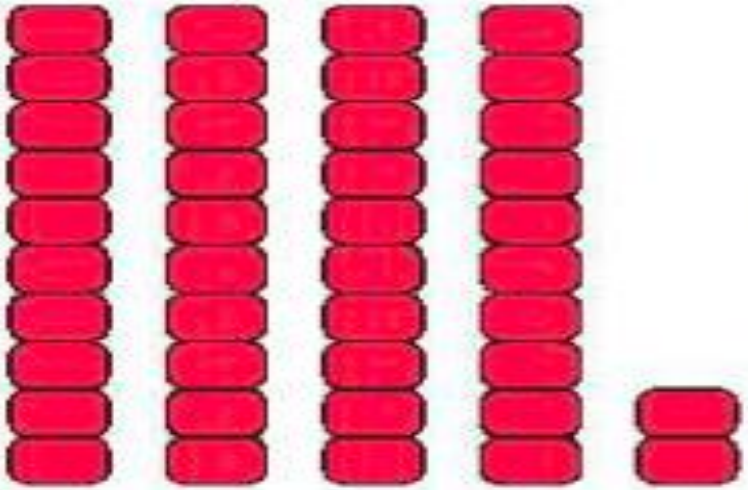

یکی	ده‌تایی
۲	۴

نسخه مر

۴ جدول شگفت‌انگیز زیر را کامل کن.

۲	۵		۶	۳	۴
	۴	۶	۲	۵	
۱	۲	۵		۶	۳
۴		۳	۵	۱	
۵	۱	۴		۲	۶
۶	۳		۱		۵

۴ جدول شگفت‌انگیز زیر را کامل کن.

۲	۵	1	۶	۳	۴
3	۴	۶	۲	۵	1
۱	۲	۵	4	۶	۳
۴	6	۳	۵	۱	2
۵	۱	۴	3	۲	۶
۶	۳	2	۱	4	۵