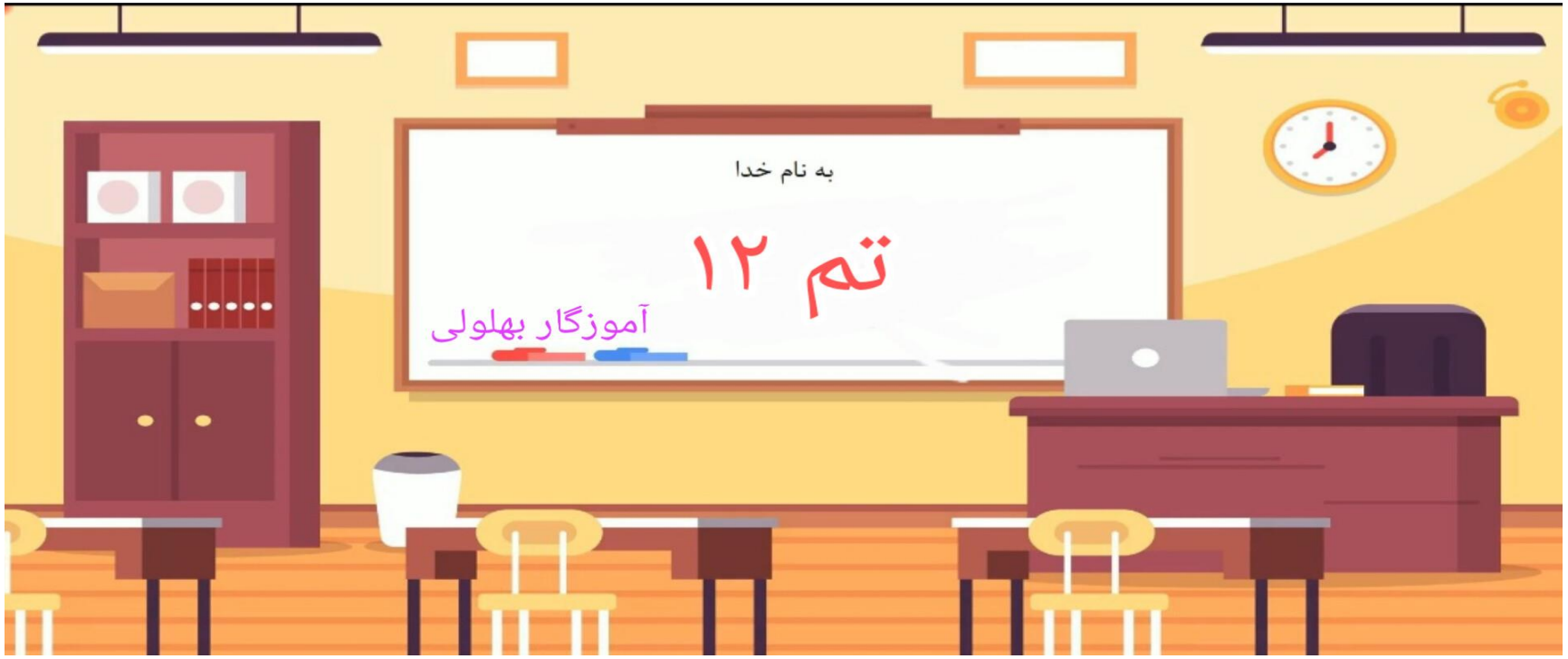
به نام خدا
تم ۱۲
آموزگار بهلولی

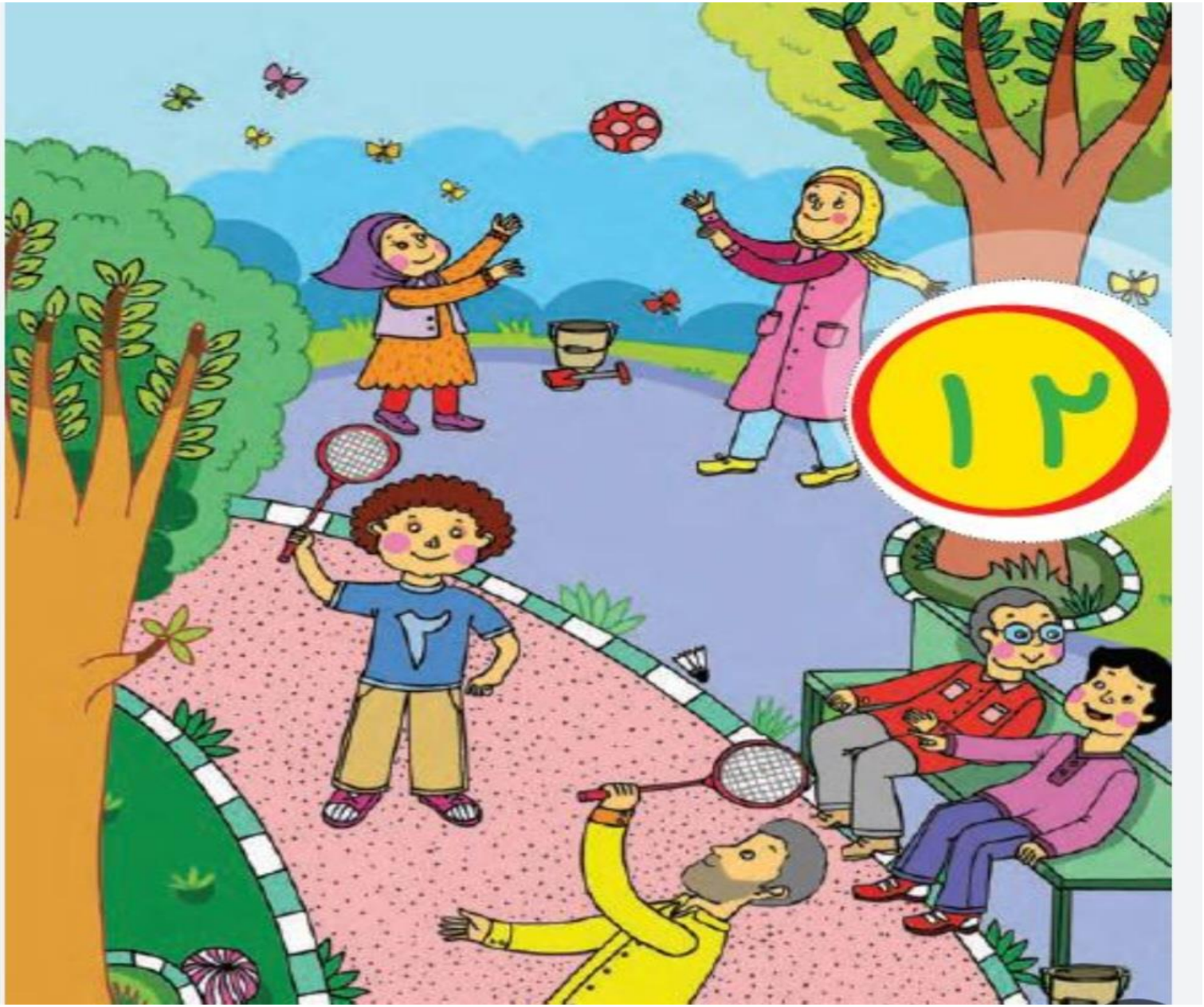
۱۲

عدد هر قسمت را بگو.

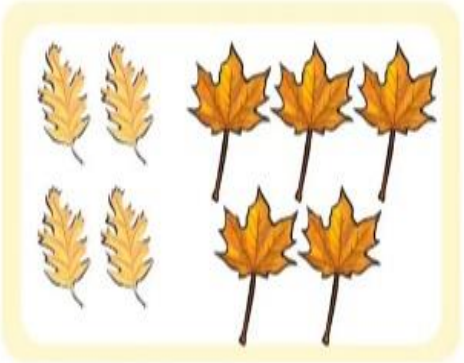

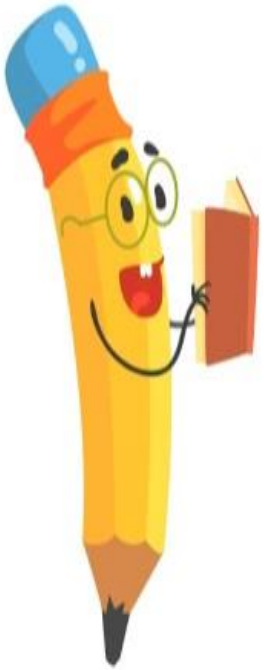

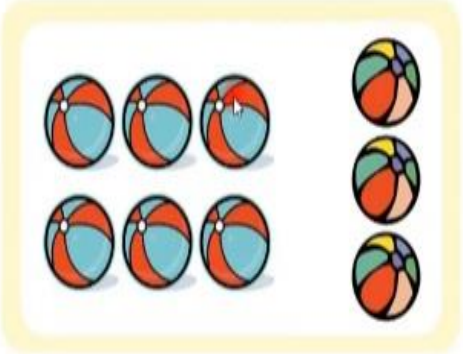

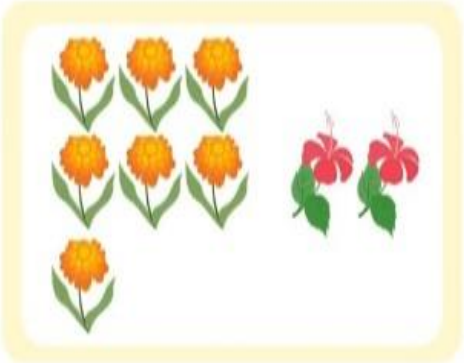

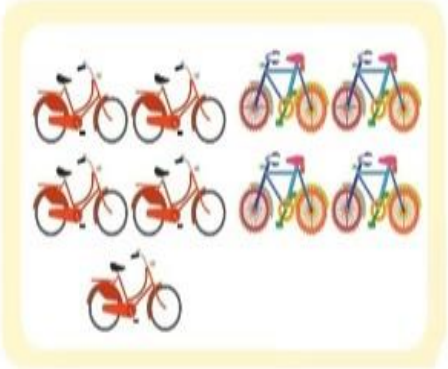

عدد هر قسمت را بگو.

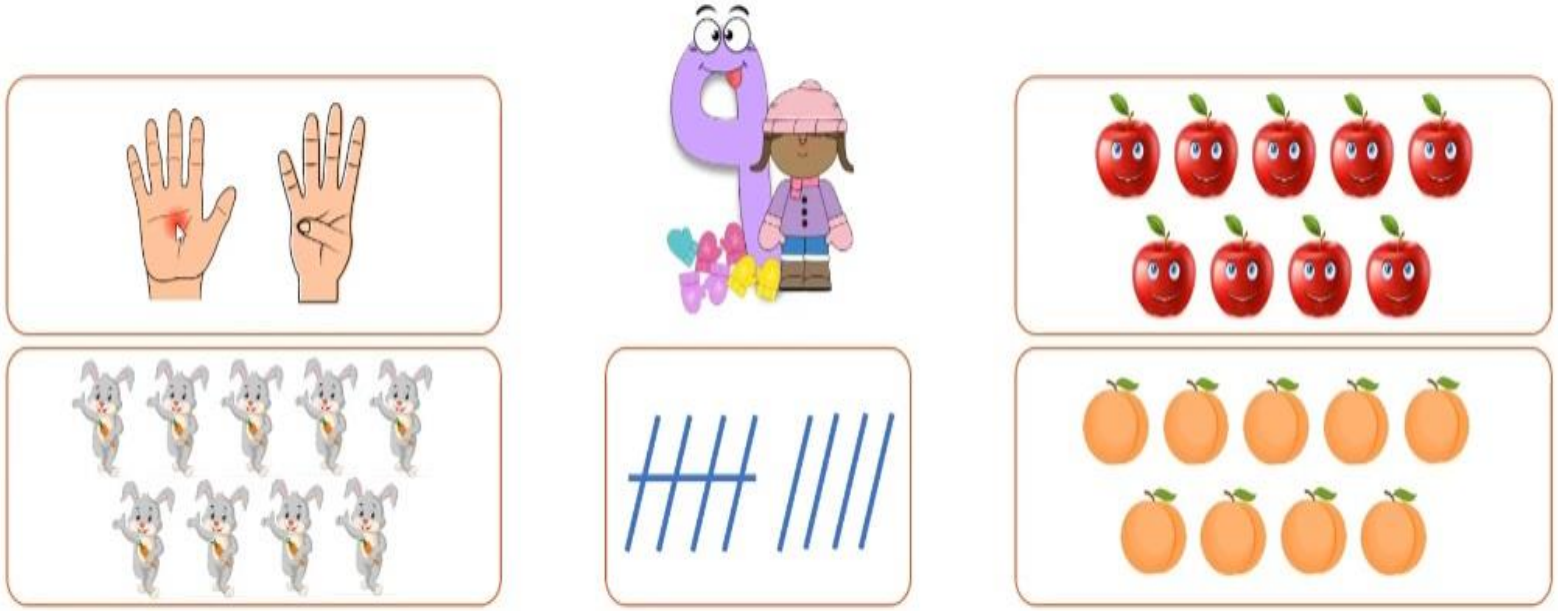

۹ _ _ _ _ _ _ _ _

عدد هر قسمت را بگو.

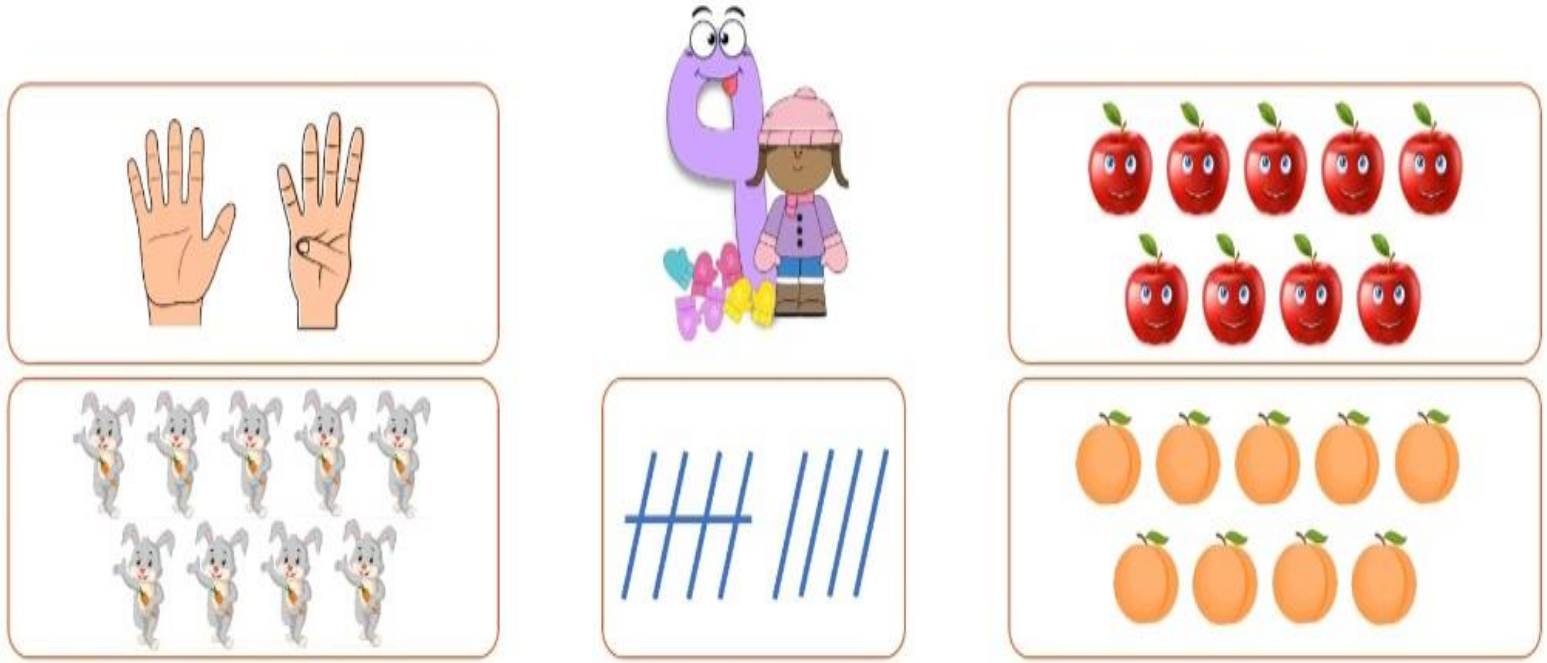

۹ _ ۹ _ ۹ _ ۹ _ ۹ _ ۹ _ ۹ _ ۹ _ ۹

عدد هر دسته را بنویس و از علامت کمتر یا بیشتر به طور مناسب استفاده کن.

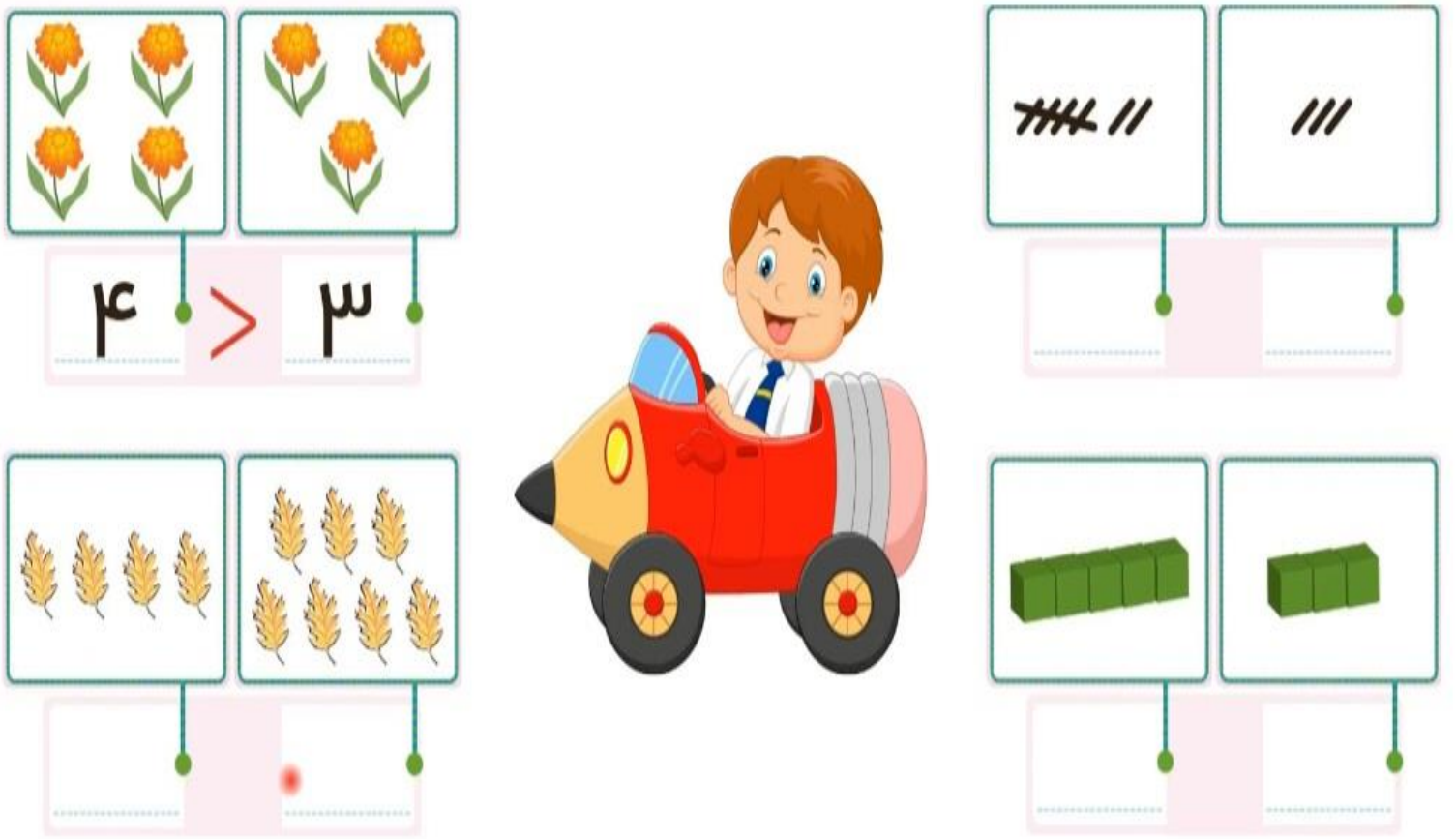

عدد هر دسته را بنویس و از علامت کمتر یا بیشتر به طور مناسب استفاده کن.

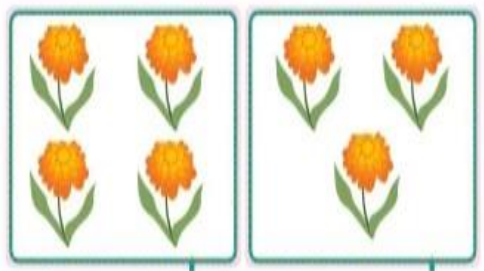

۴ > ۳

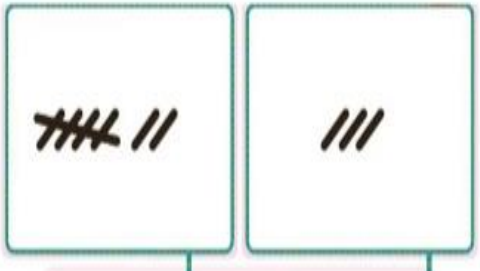

۷ > ۳

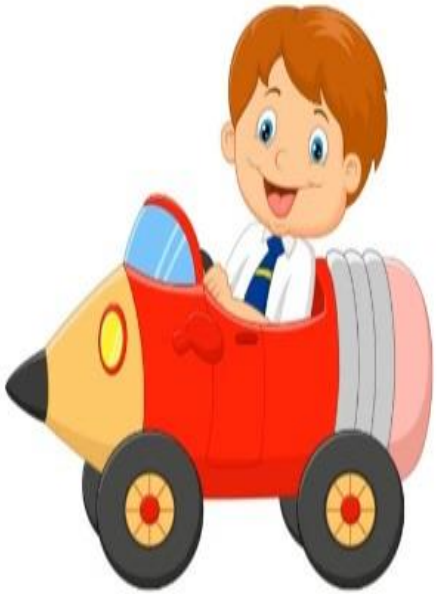

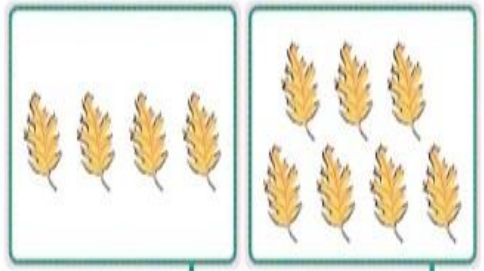

۴ < ۷

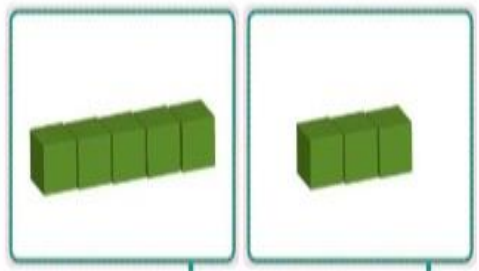

۵ > ۳

الگوی خطی را ادامه دهید.

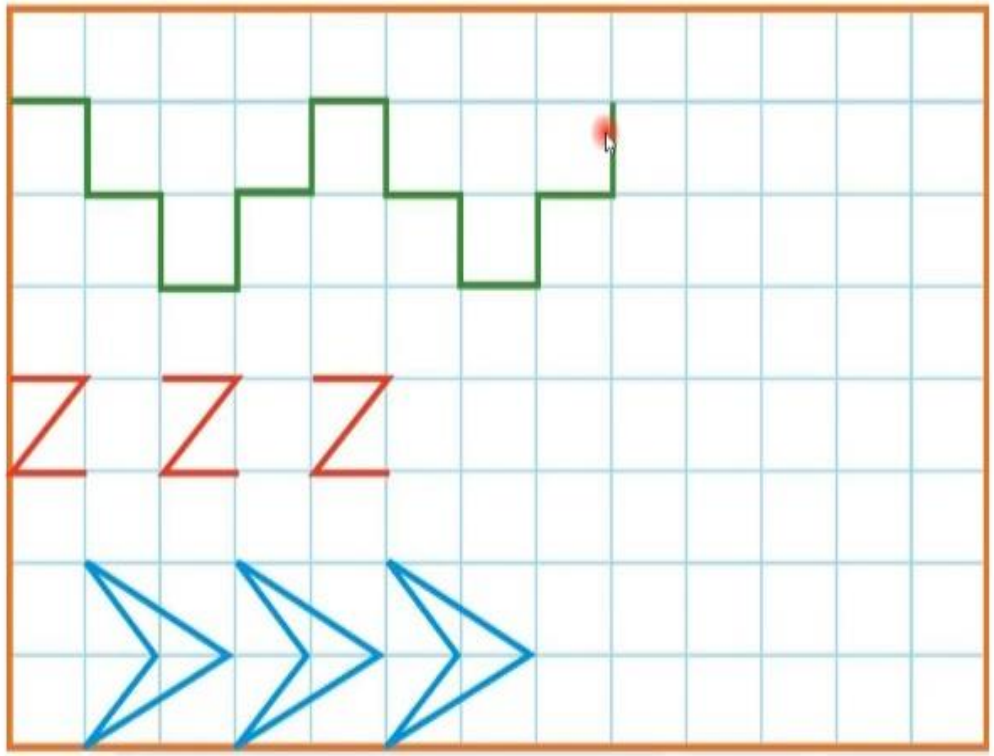

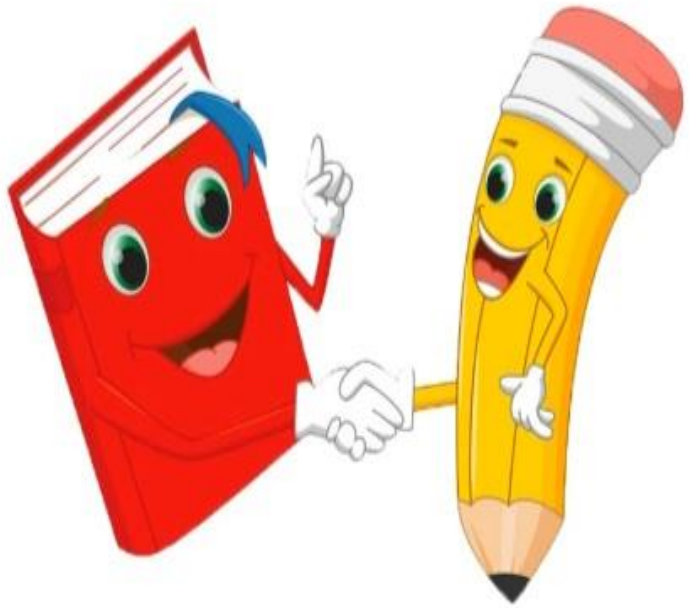

الگوی خطی را ادامه دهید.

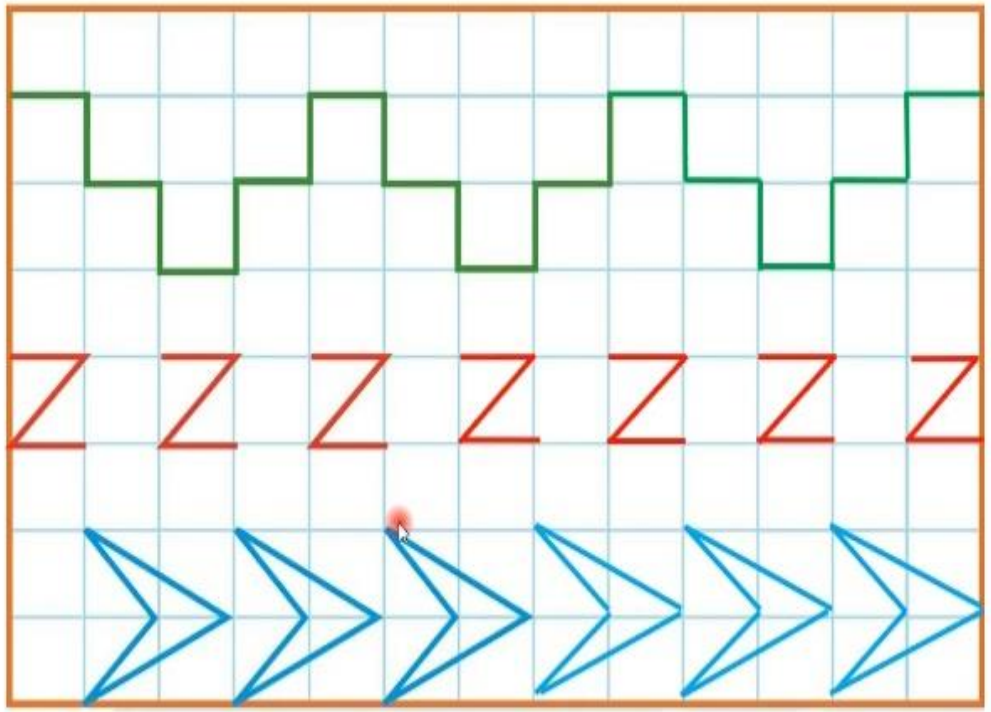

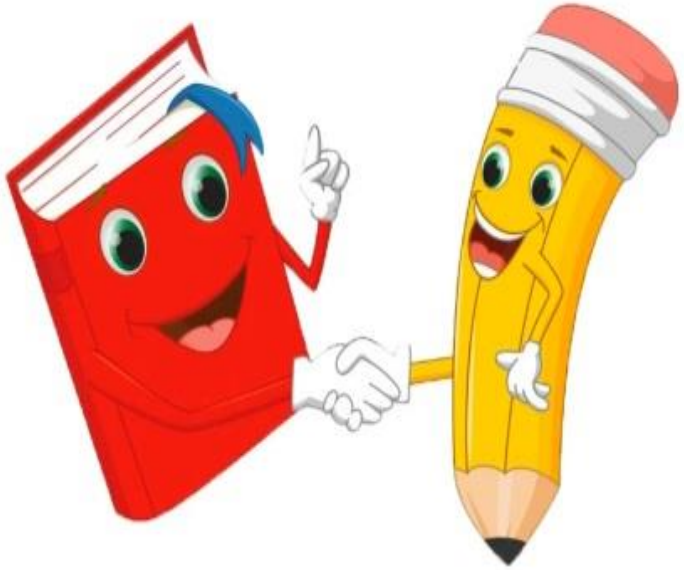

الگویابی کن

جدول شگفت انگیز اعداد را با توجّه به ردیف ها و ستون ها کامل کن .

۳	۱	۲		۹	۵	۴	۷	۶
۵	۶	۹	۱		۷	۳	۸	۲
۴	۸	۷	۲	۶		۵	۱	۹
۹	۵	۱	۷	۳	۶		۴	۸
۷	۲	۸	۵	۱	۴	۶		۳
۶	۳	۴	۹	۸	۲	۱	۵	
	۴	۵	۶	۷	۹	۸	۳	۱
۱		۶	۳	۵	۸	۹	۲	۴
۸	۹		۴	۲	۱	۷	۶	۵

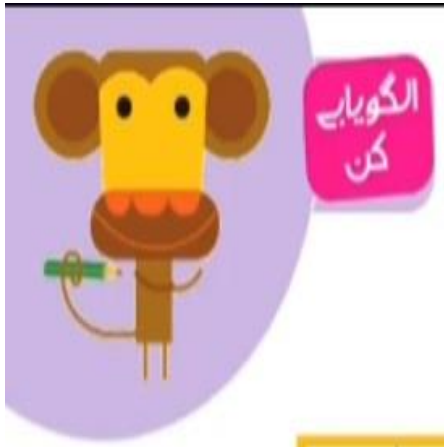

الگویابی کن

جدول شگفت انگیز اعداد را با توجّه به ردیف ها و ستون ها کامل کن .

۳	۱	۲	۸	۹	۵	۴	۷	۶
۵	۶	۹	۱	۴	۷	۳	۸	۲
۴	۸	۷	۲	۶	۳	۵	۱	۹
۹	۵	۱	۷	۳	۶	۲	۴	۸
۷	۲	۸	۵	۱	۴	۶	۹	۳
۶	۳	۴	۹	۸	۲	۱	۵	۷
۲	۴	۵	۶	۷	۹	۸	۳	۱
۱	۷	۶	۳	۵	۸	۹	۲	۴
۸	۹	۳	۴	۲	۱	۷	۶	۵

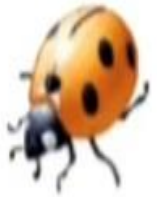

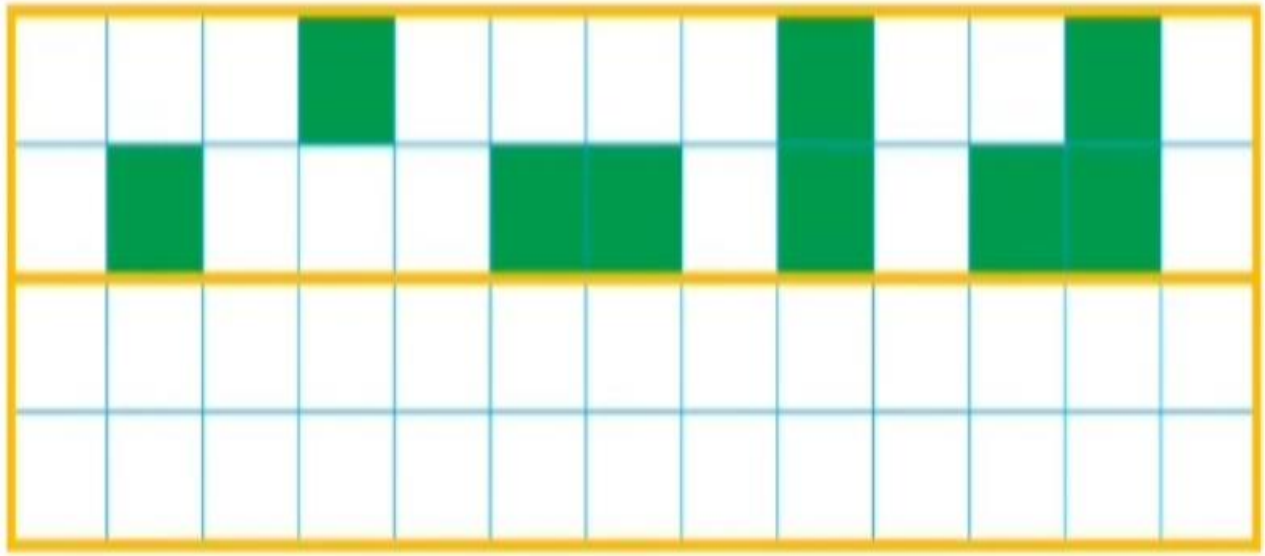

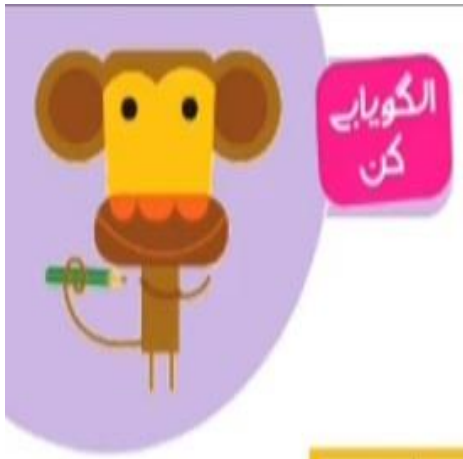

الگویابی کن

شکل را طوری کامل کن که دو نیمه ی آن مثل هم باشد .

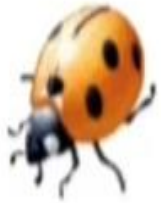

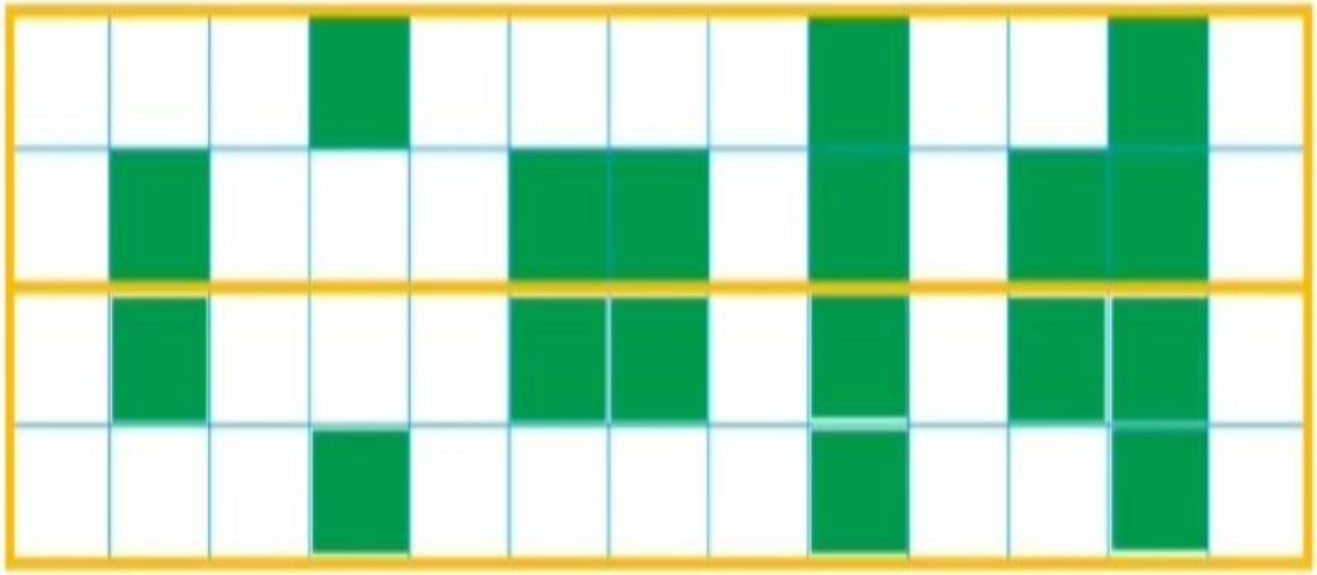

الگویابی کن

شکل را طوری کامل کن که دو نیمه ی آن مثل هم باشد .

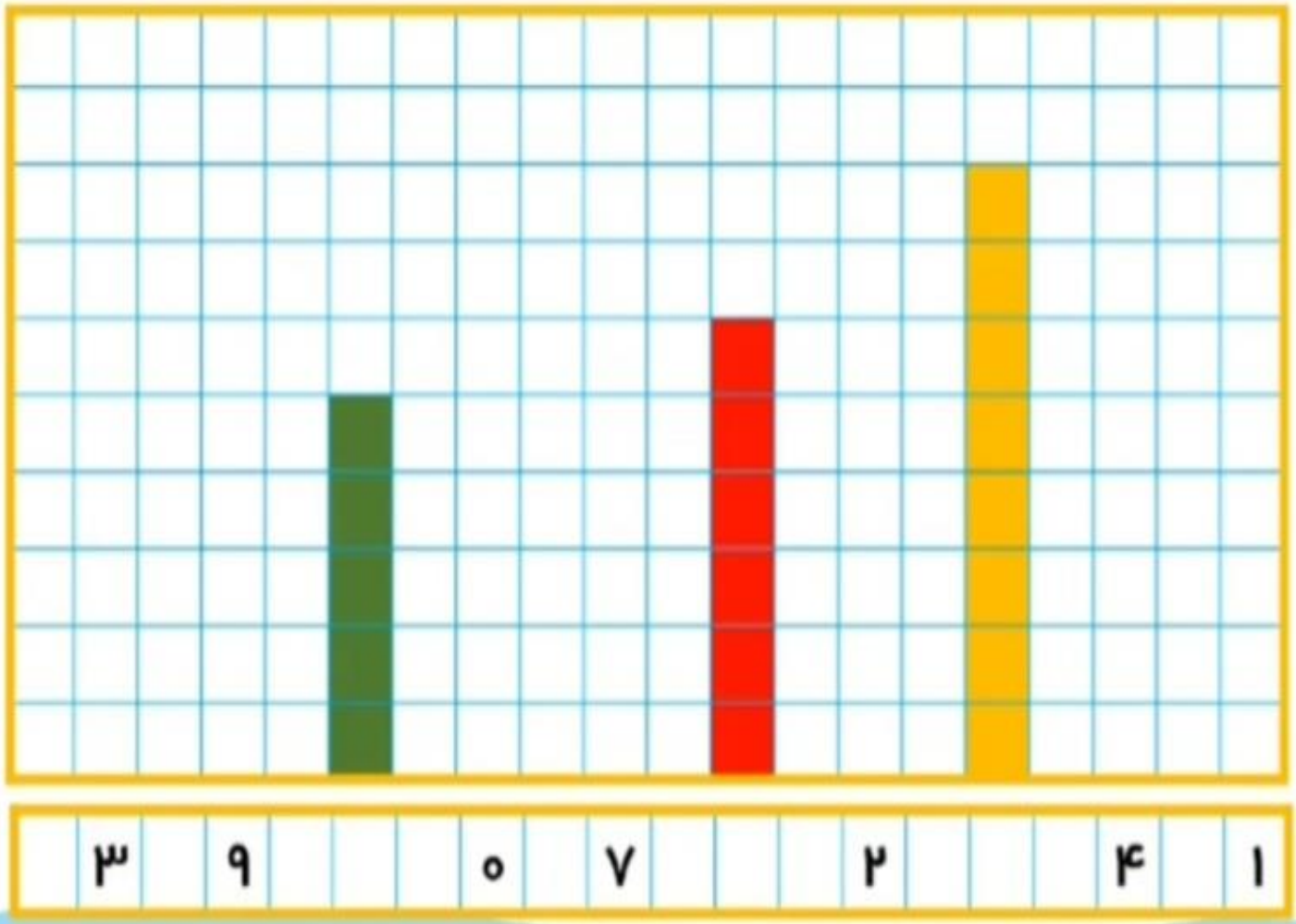

بشمار و رنگ کن

به تعداد عدد نوشته شده مربع رنگ کن . عدد ستون های رنگ شده را بنویس .

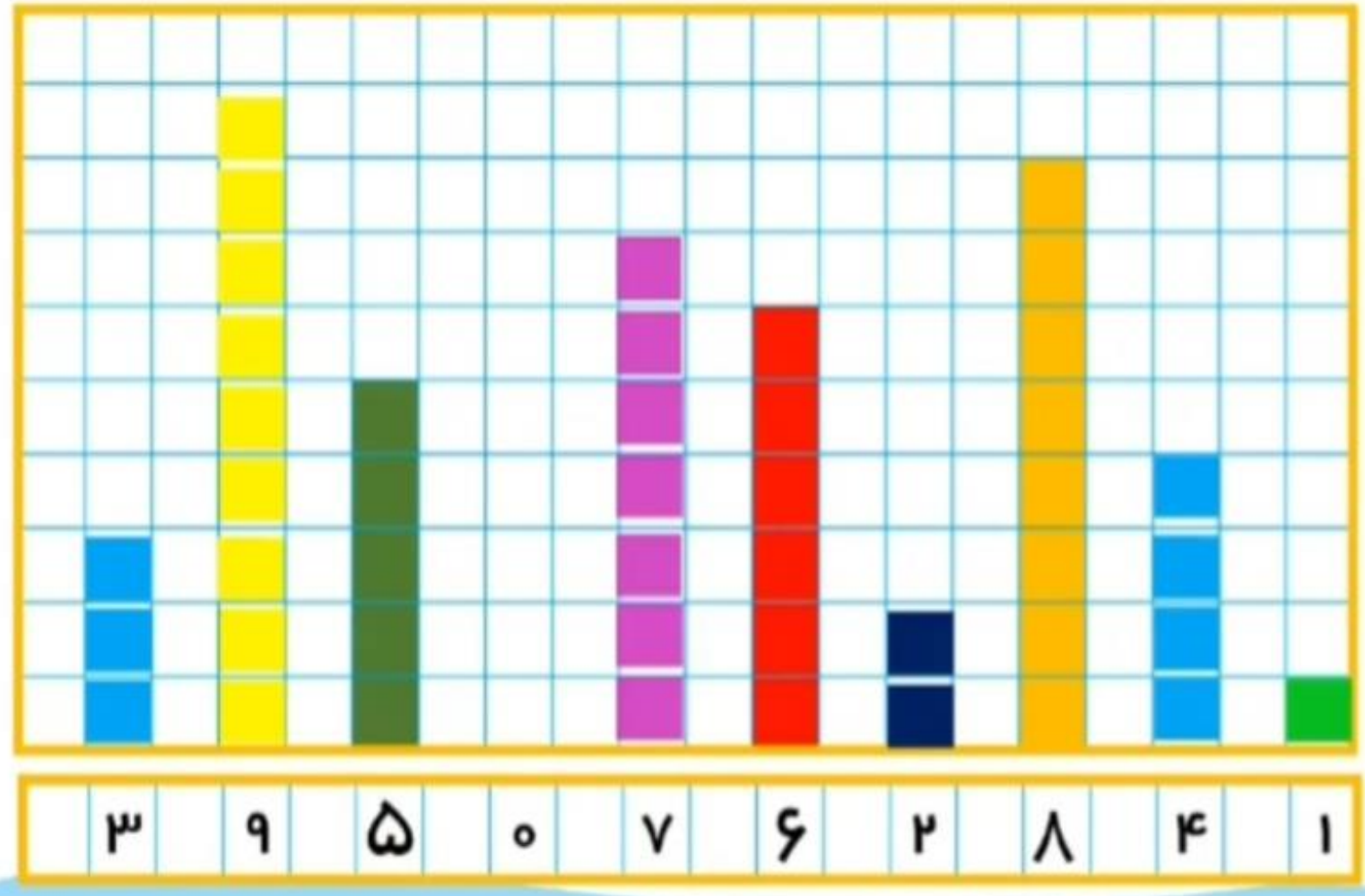

بشمار و رنگ کن

به تعداد عدد نوشته شده مربع رنگ کن . عدد ستون های رنگ شده را بنویس .

اندازه ی مداد چند تا شکل کوچک است؟ عدد آن را بنویس.

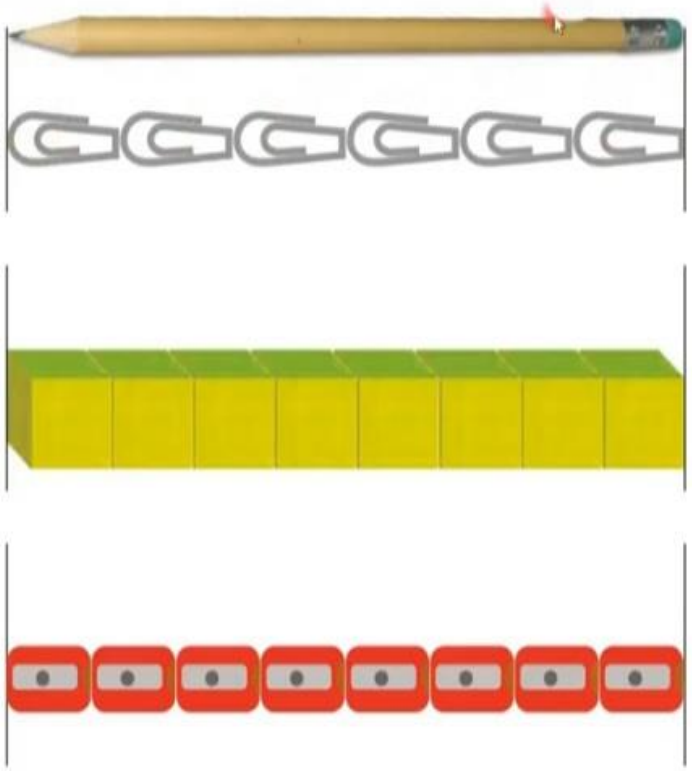

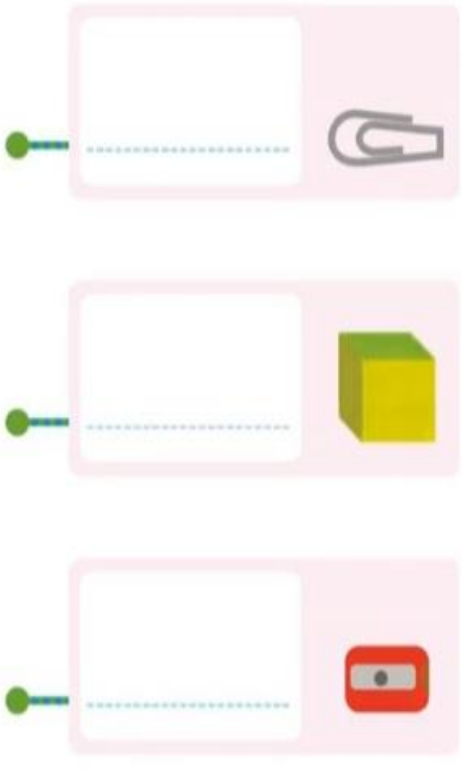

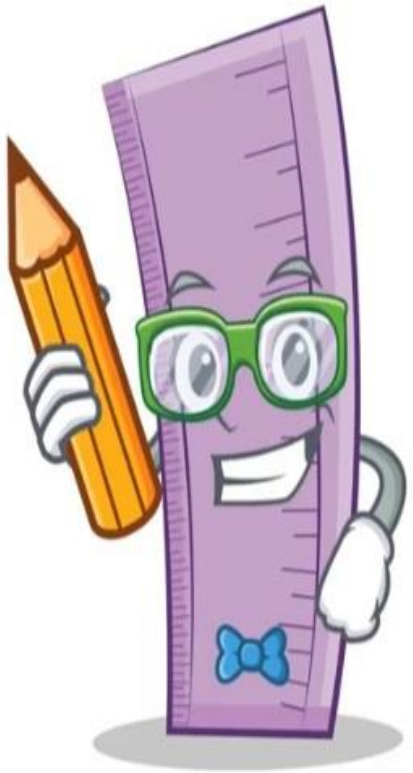

اندازه ی مداد چند تا شکل کوچک است؟ عدد آن را بنویس.

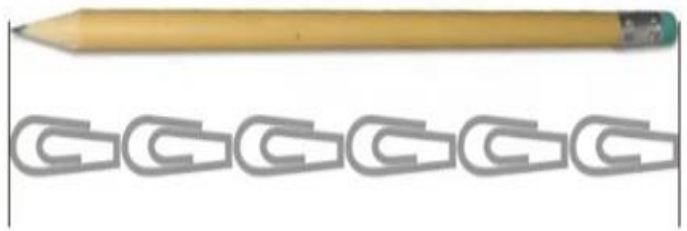

۶

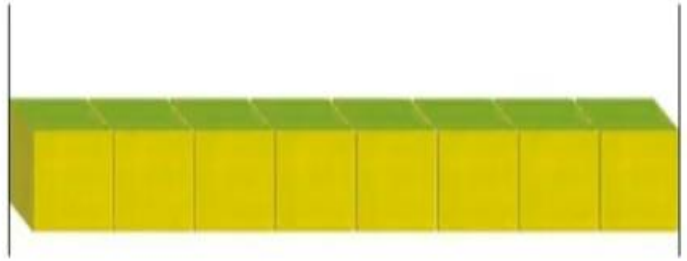

۸

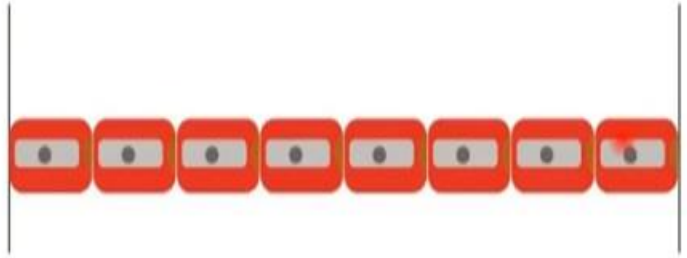

۸

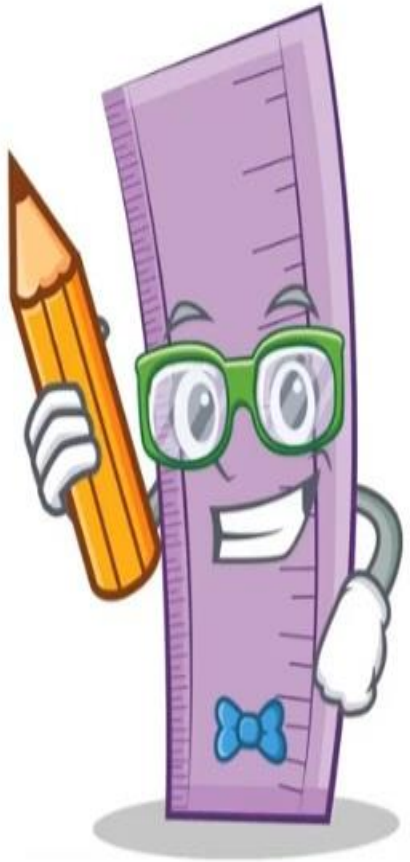

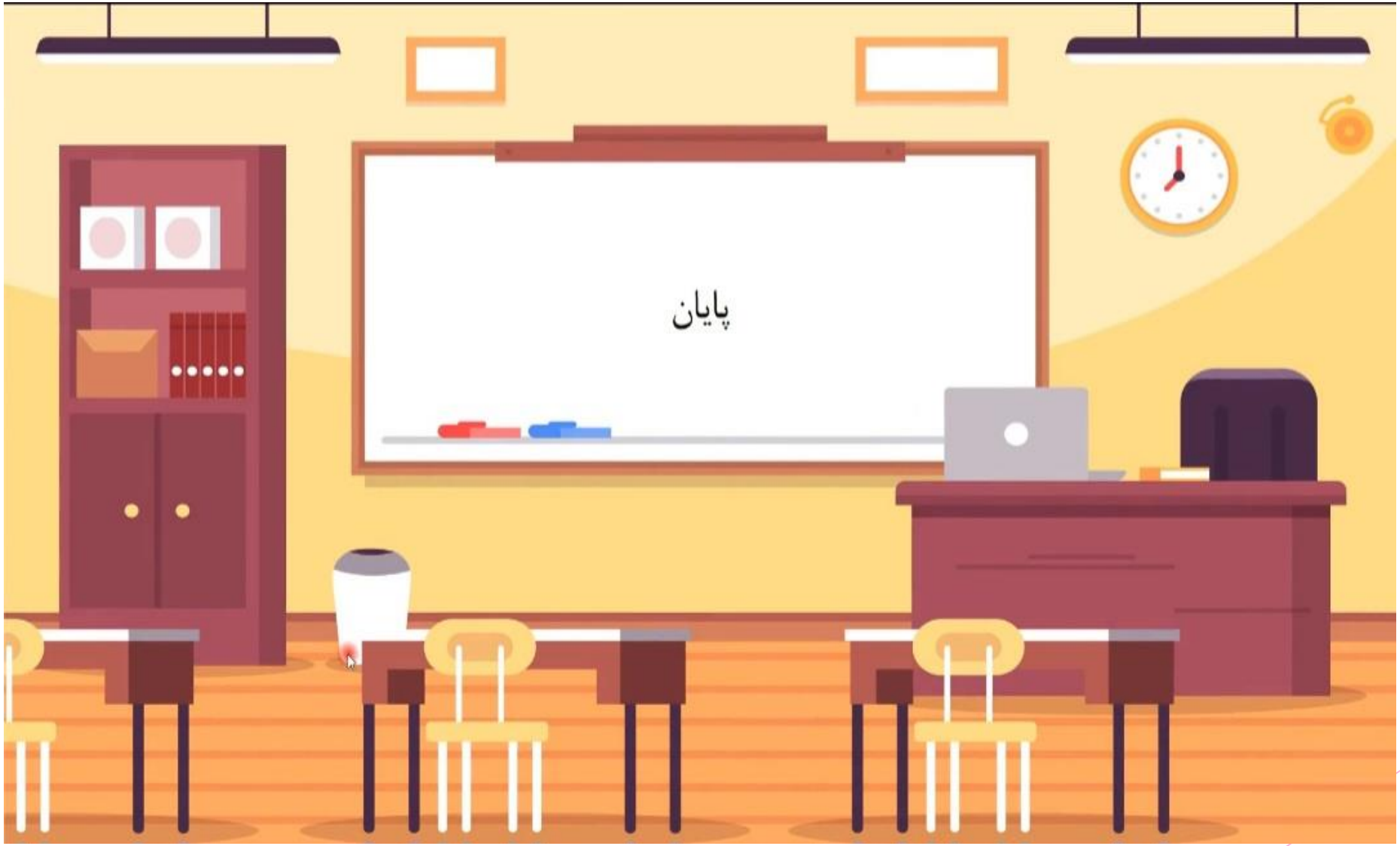
پایان