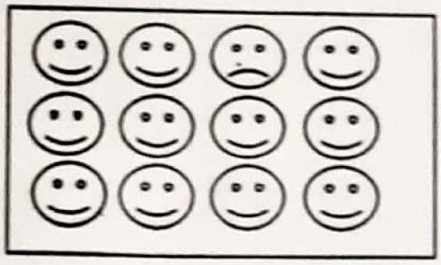

تعداد شکل های هر دسته را با چوب خط نشان بده، دسته های ده تایی درست کن، جدول را کامل کن و عدد مربوط به هر دسته را بنویس.

ده تایی	یکی

_____

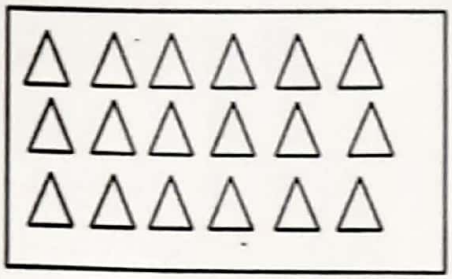

ده تایی	یکی

_____

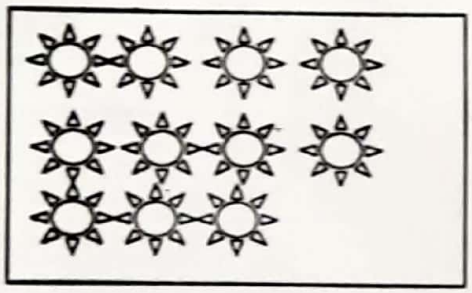

ده تایی	یکی

_____

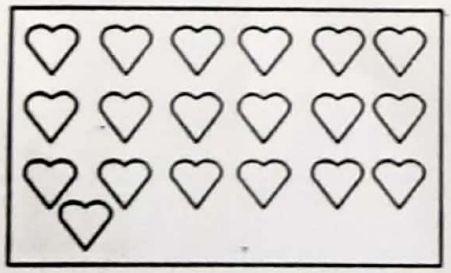

ده تایی	یکی

_____