۱.

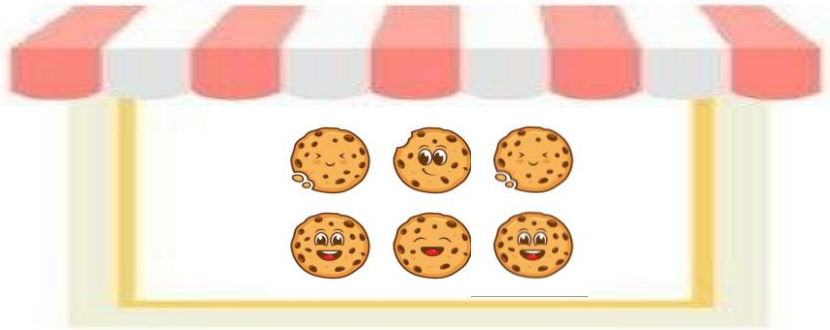

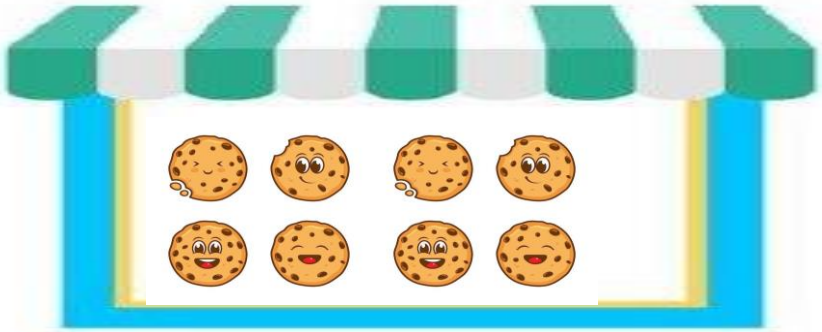

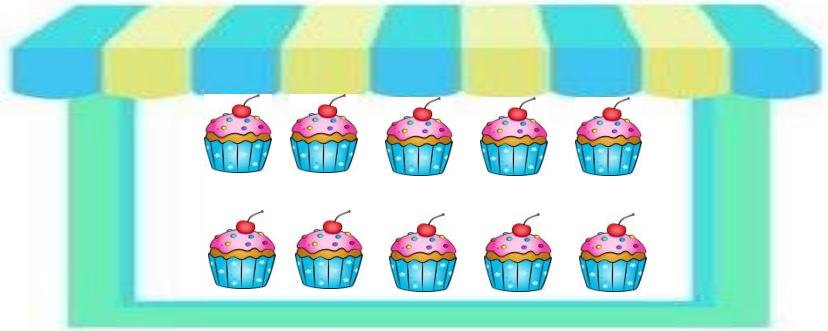

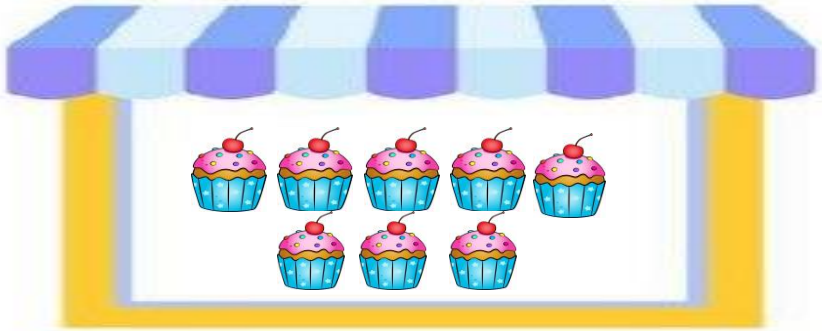

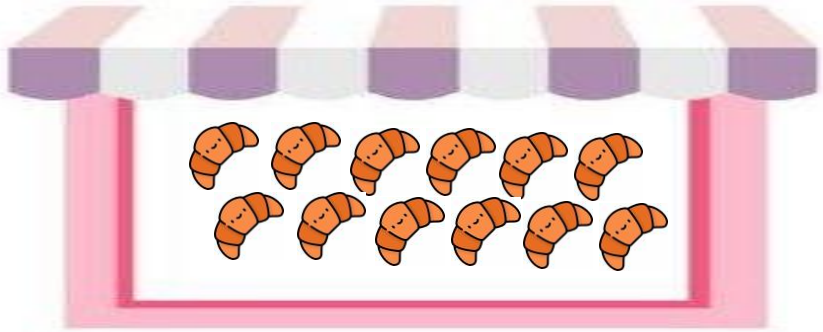

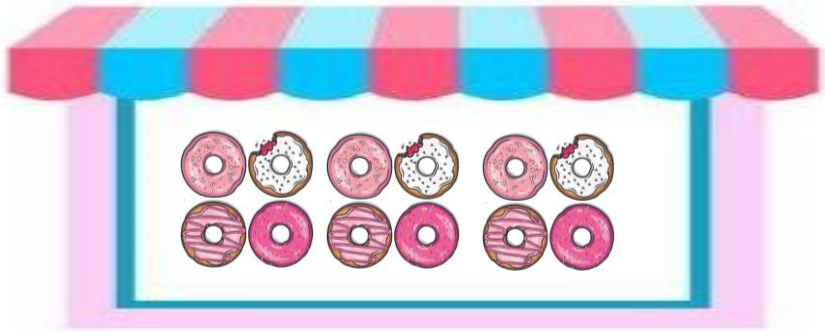

عدد هر دسته را بنویس و سپس در دایره علامت 〉 = 〈 بگذار و دور دسته ای که تعداد بیشتری دارد را خط بکش.

۱.

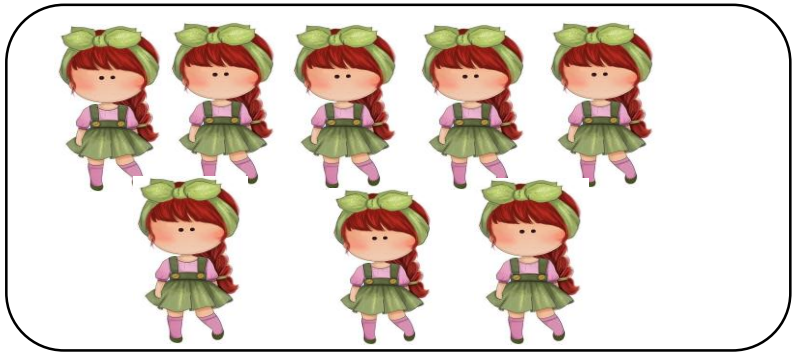

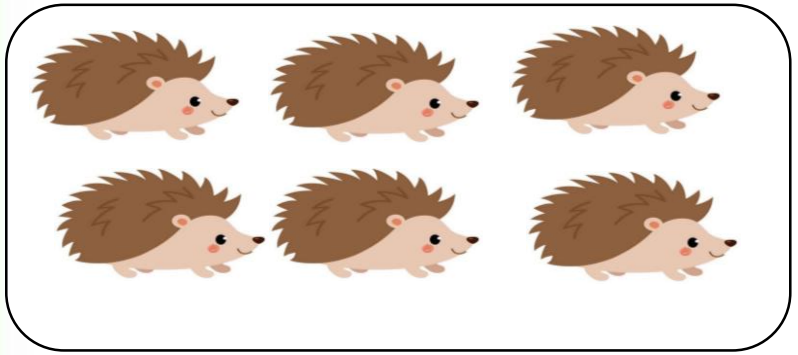

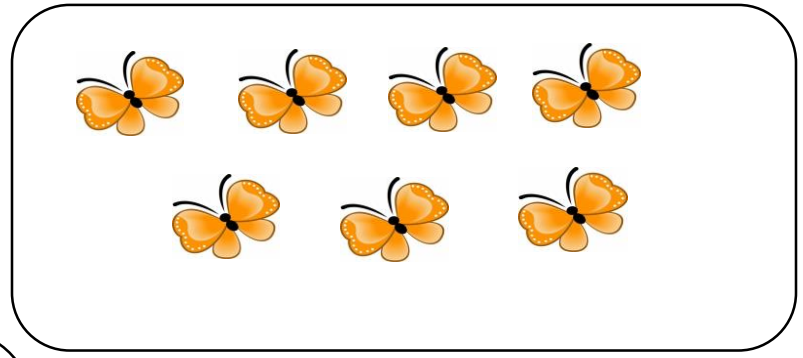

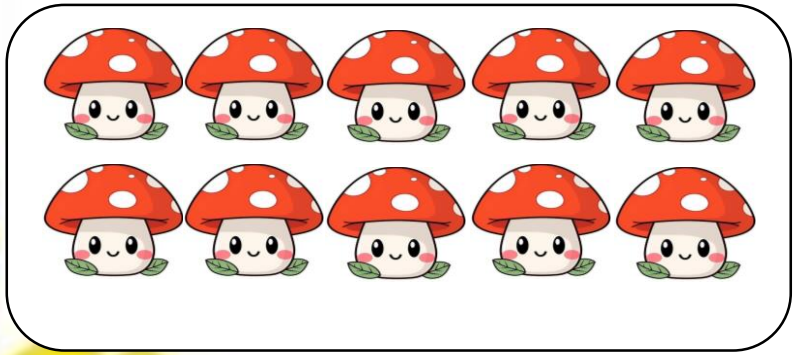

عدد هر دسته را بنویس و سپس در دایره علامت 〉 = 〈 بگذار و دور دسته ای که تعداد کمتری دارد را خط بکش.