اعداد جدول زیر را با قرار دادن انگشت زیر اعداد یکبار از ۱ تا ۲۰ بخوان سپس از بیست به صورت معکوس بخوان.

۱	۲	۳	۴	۵
۶	۷	۸	۹	۱۰
۱۱	۱۲	۱۳	۱۴	۱۵
۱۶	۱۷	۱۸	۱۹	۲۰

جدول های زیر را کامل کن.

		۳	۲	۱

۲۰	۱۹	۱۸	۱۷	

جدول اعداد را کامل کن.

شکل	چوب خط	عدد
۱۰		۱۱

شکل	چوب خط	عدد
۱۰		۱۰

شکل	چوب خط	عدد
	𝍸 𝍸 ///	

شکل	چوب خط	عدد
۱۰	𝍸 𝍸 //	

عدد	چوب خط	شکل
۱۴		

عدد	چوب خط	شکل
۱۵		

عدد	چوب خط	شکل
		۱۰

عدد	چوب خط	شکل
	//// //// //// //	

شکل	چوب خط	عدد
		۱۹

شکل	چوب خط	عدد
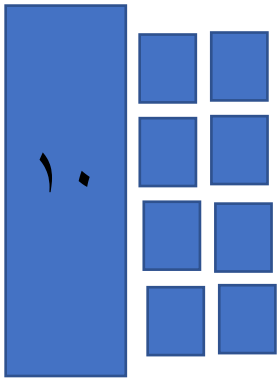		

شکل	چوب خط	عدد
	𝍸 𝍸 𝍸 𝍸	