* عددهای مربوط به ساعت ها را بنویس .

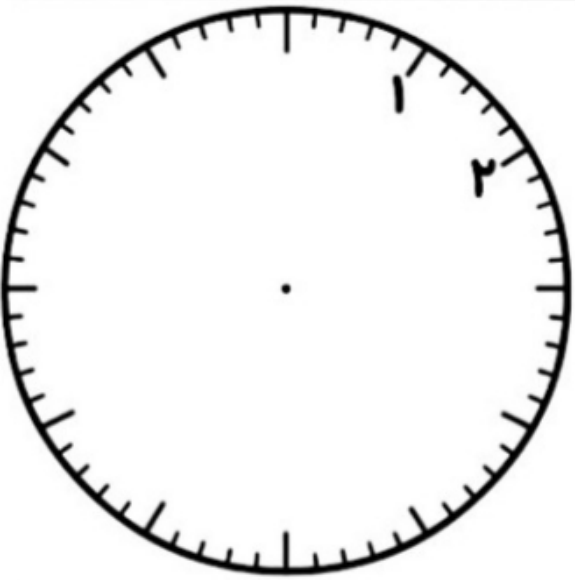

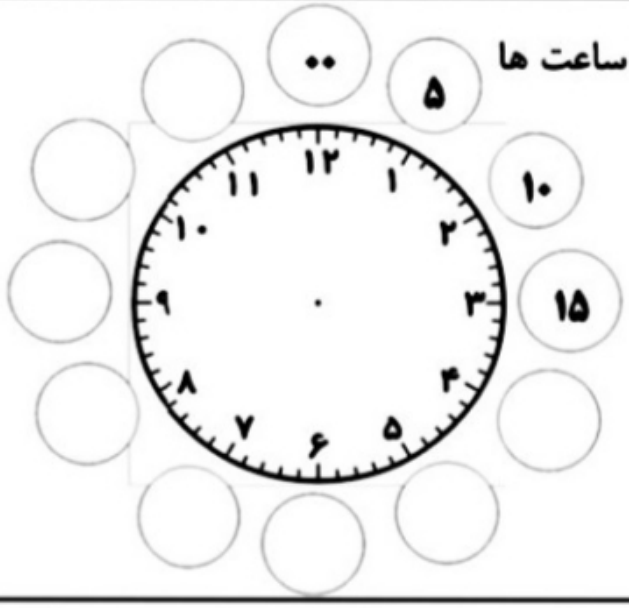

* زمان هر ساعت را بنویس .

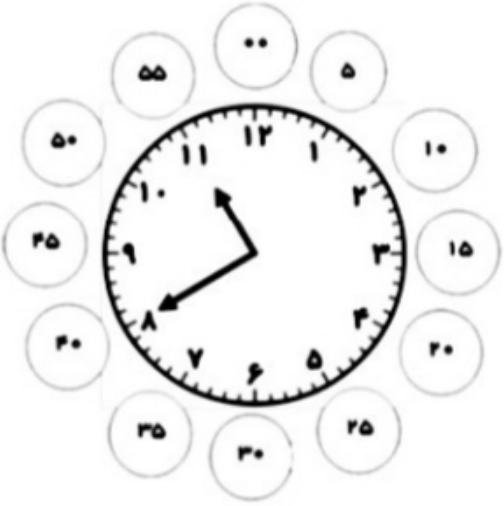

.....

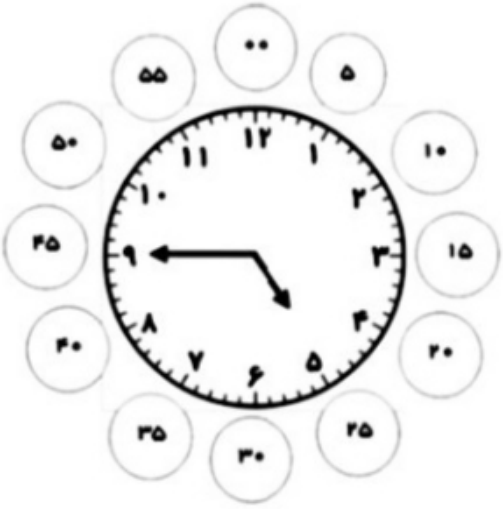

.....

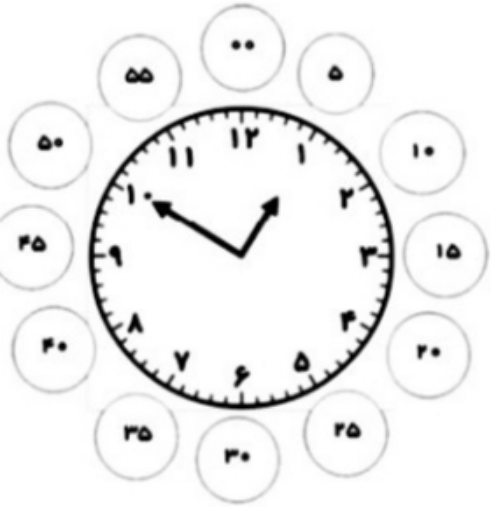

.....

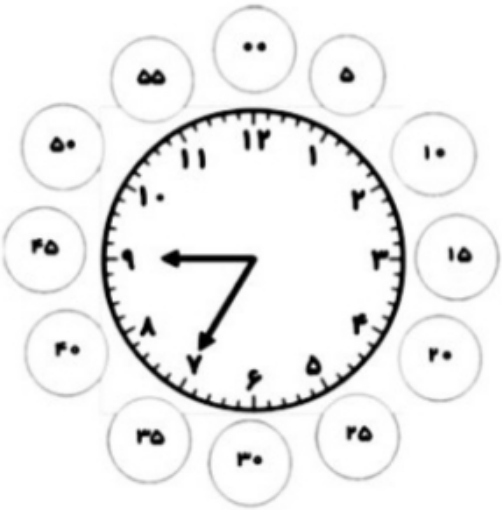

.....

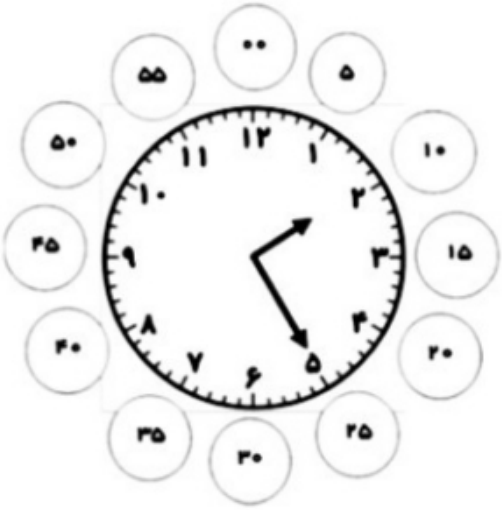

.....

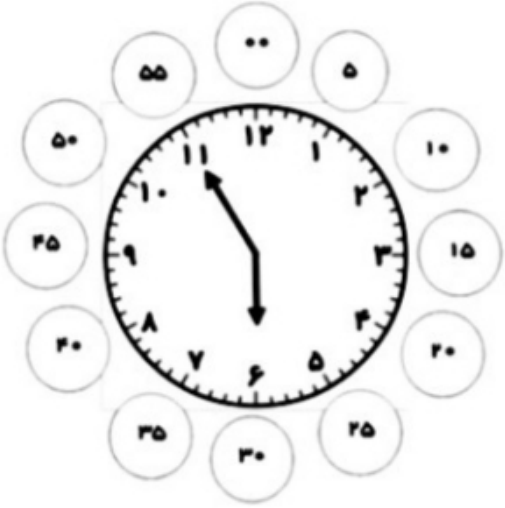

.....

۵۴
− ۳۲

۵۴
+ ۳۲

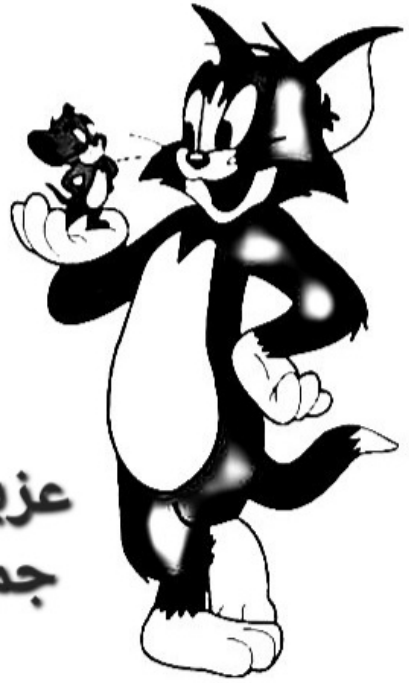

عزیزم برای تمرین داده شده یک مسئله جمع ویک مسئله تفریق بنویس وازراه فرایندی حل کن.