علوی

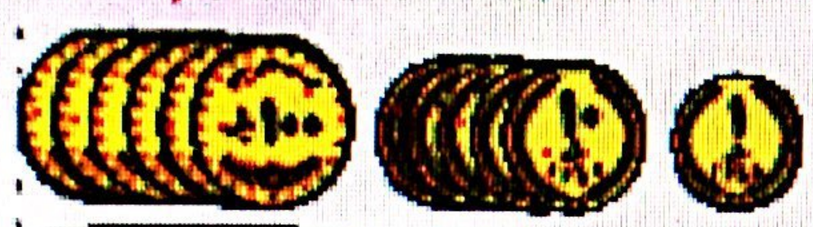

ريال ٦٥١

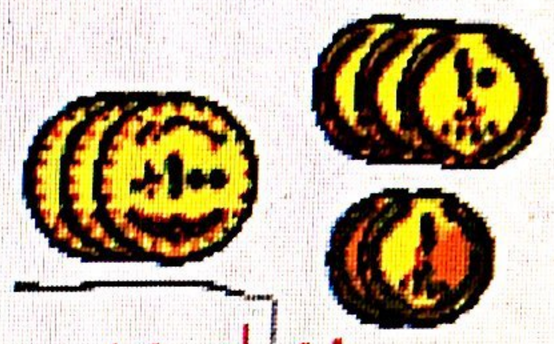

ريال ٣٣٢

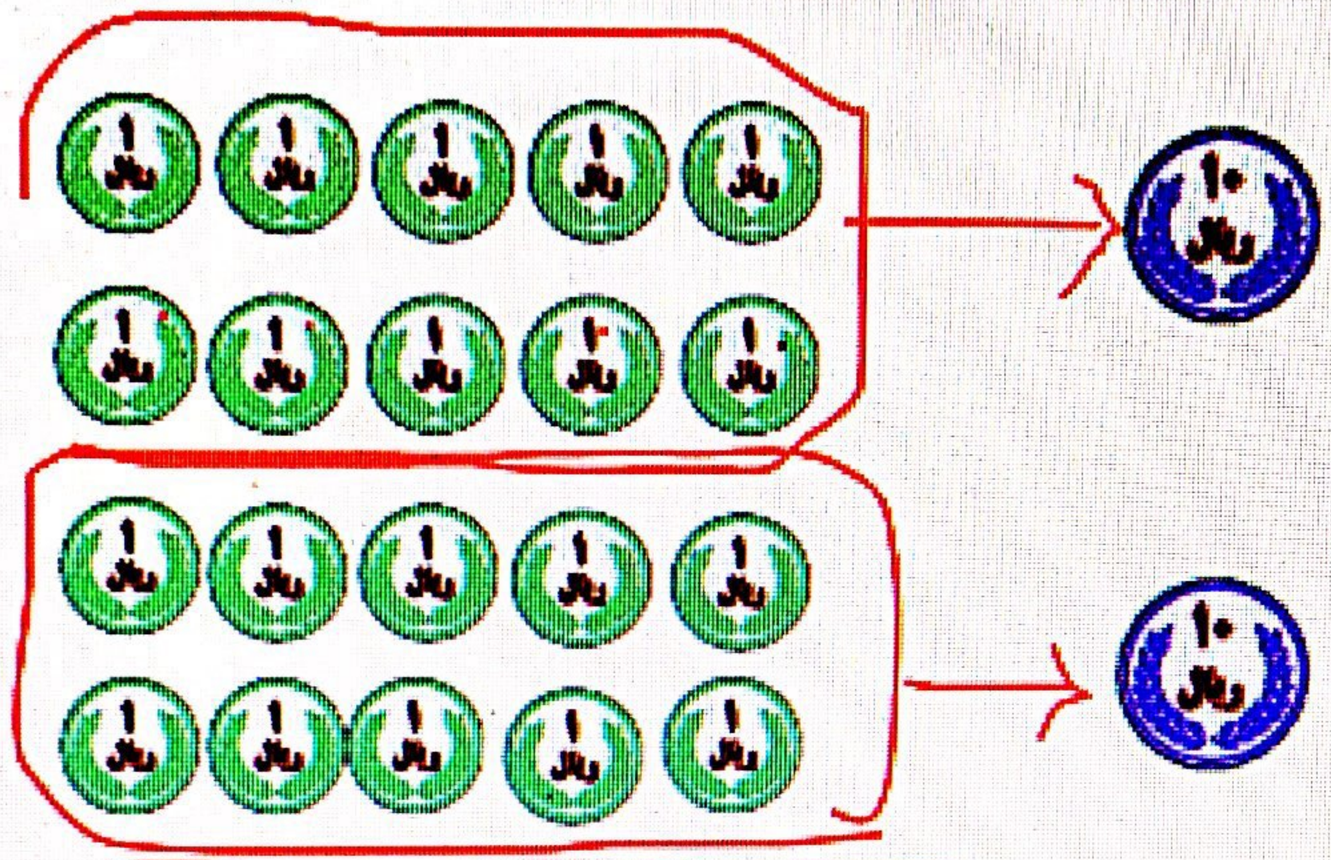


20 ريالي

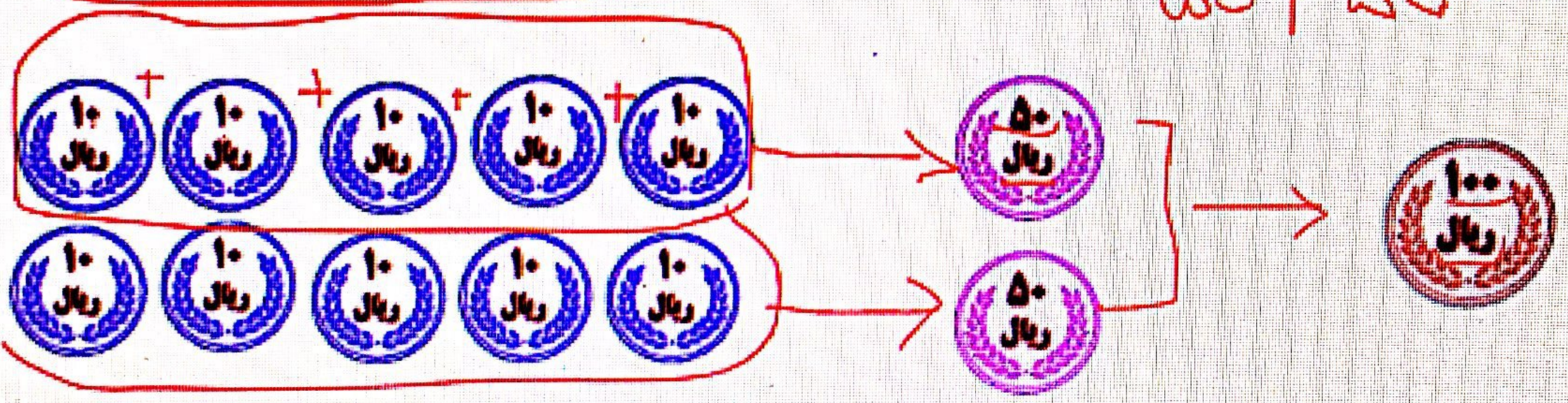

٥٠ + ٥٠ = ١٠٠

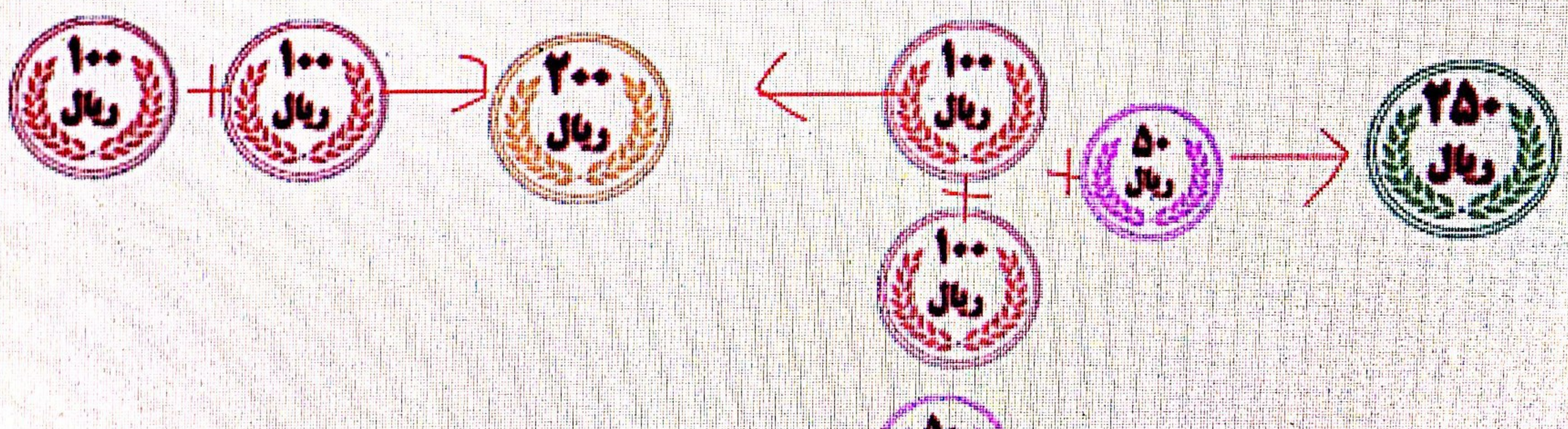


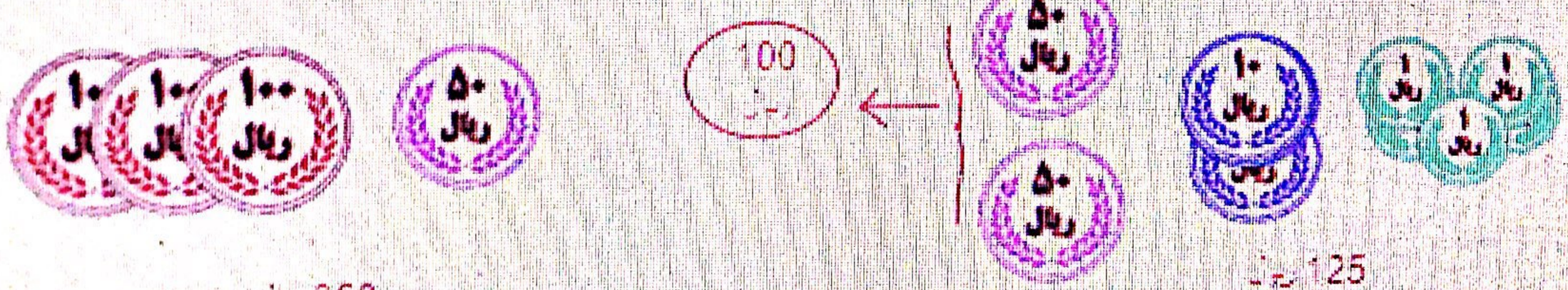


350 ريال

125 ريال

Scanned with CamScanner

اگر علی ۱۰ سکه ی ۱۰ ریالی به بانک بدهد ، یک سکه ی چند ریالی می تواند دریافت کند؟

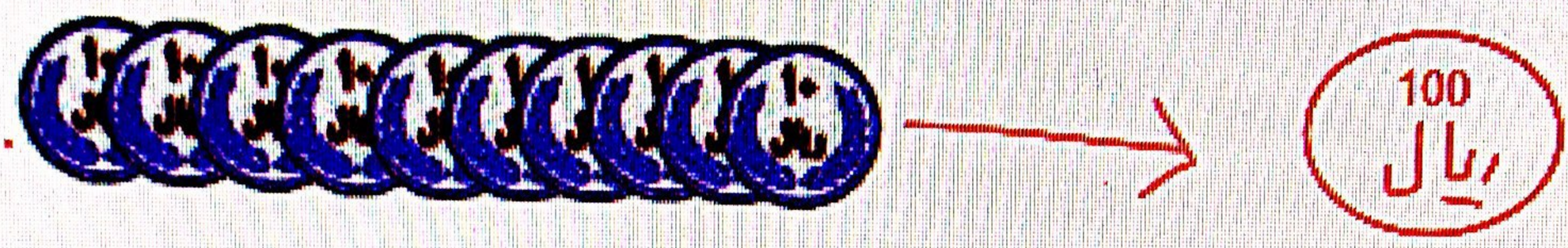


مریم ۲ سکه ی ۱۰۰ ریالی و ۱ سکه ی ۵۰ ریالی به مادرش داد . مادرش به او یک سکه ی

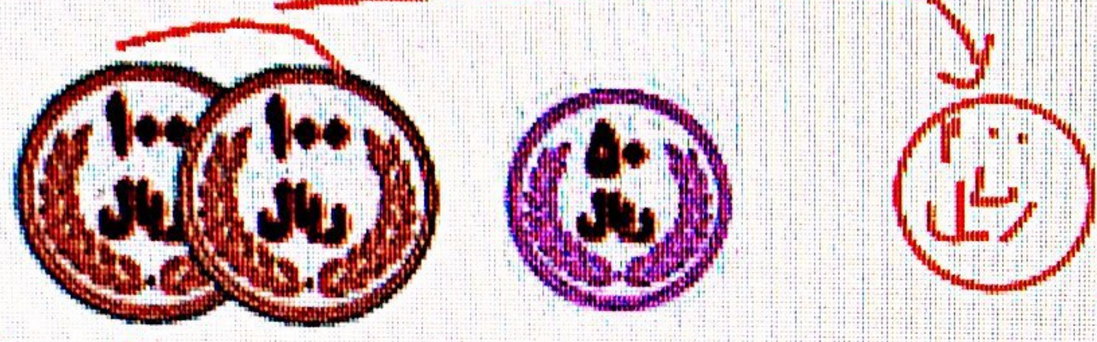


۲۵۰ ریالی به او داد.

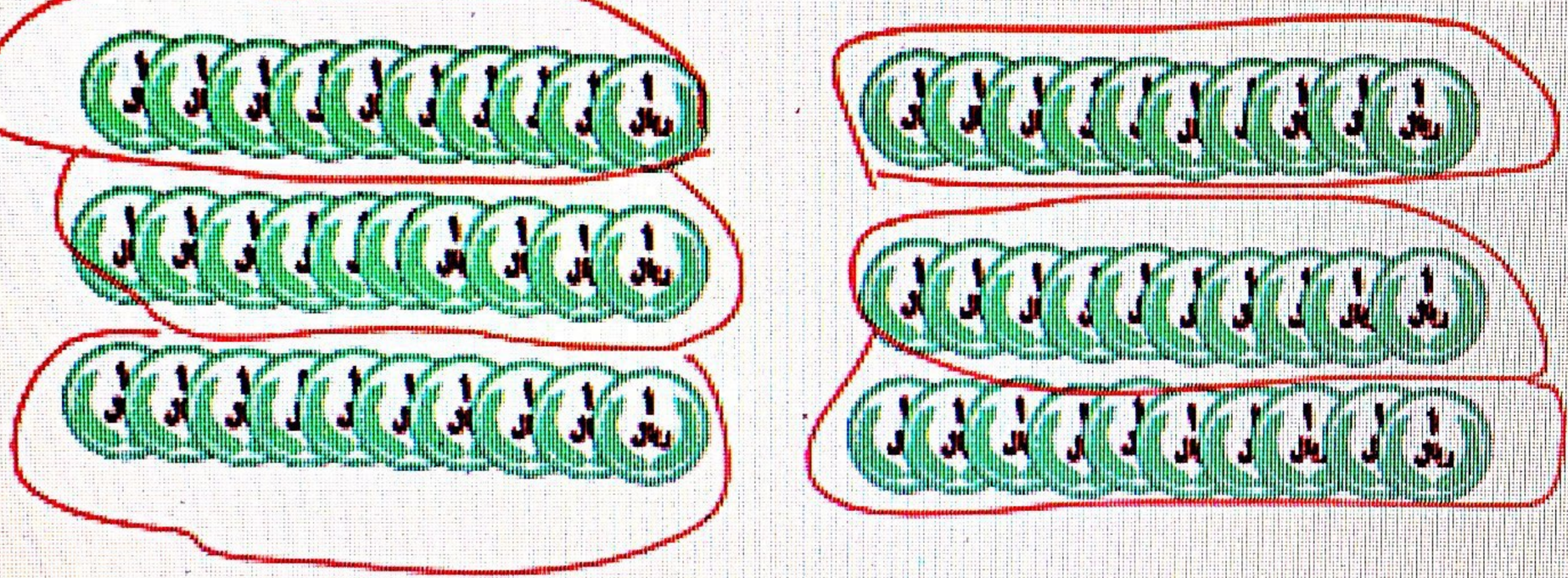

سارا ۶۰ سکه ی ۱ ریالی به بانک داد . او چند سکه ی ۱۰ ریالی می تواند دریافت کند ؟ ۱۰ ریال

6 سکه 10 ریالی = 60 ریال

خواهر سارا ۵ سکه ی ۱۰ ریالی به مادرش داد . مادرش به او یک سکه ی 50 ریالی داد.

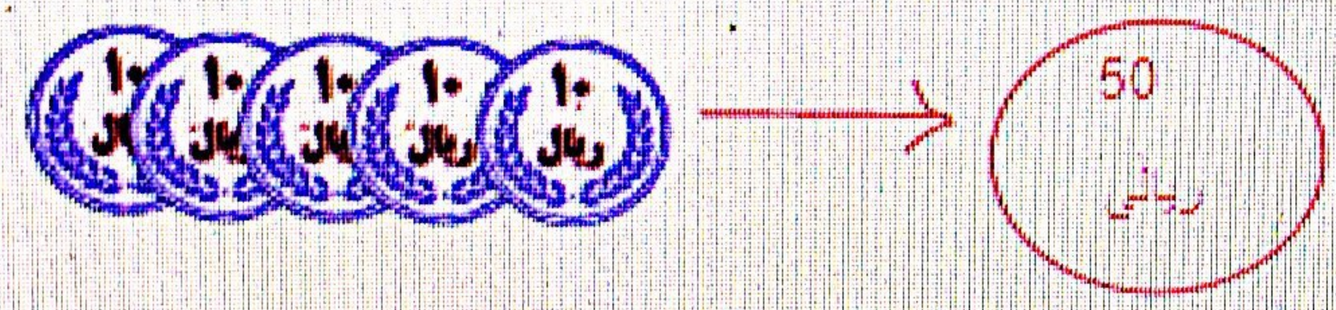


فاطمه ۲ سکه ی ۵۰ ریالی از خواهرش گرفت . او یک سکه ی 100 ریالی به خواهرش داد.

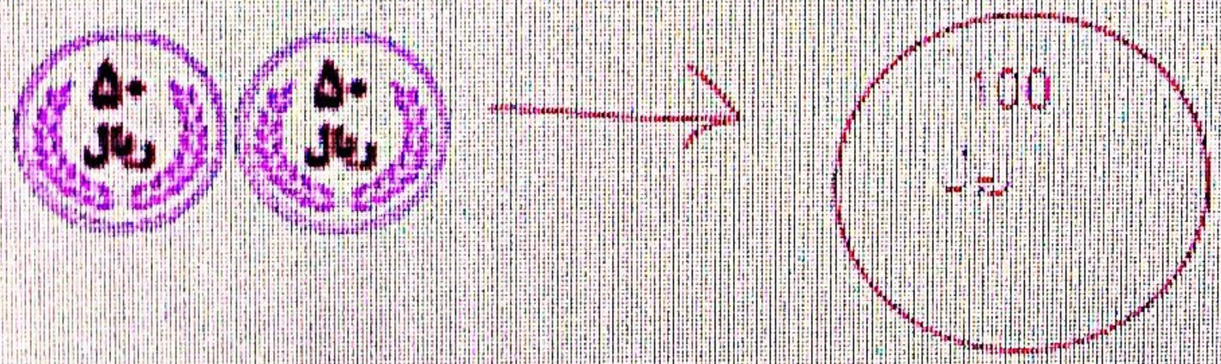


Scanned with CamScanner

باسمه تعالی

پیش دبستان و دبستان دخترانه علوی

(واحد منیریه)

تاریخ :

نام و نام خانوادگی:

موضوع: تمرین الگوهای دو مرحله ای  پایه: دوم  هدف: مرور و تمرین

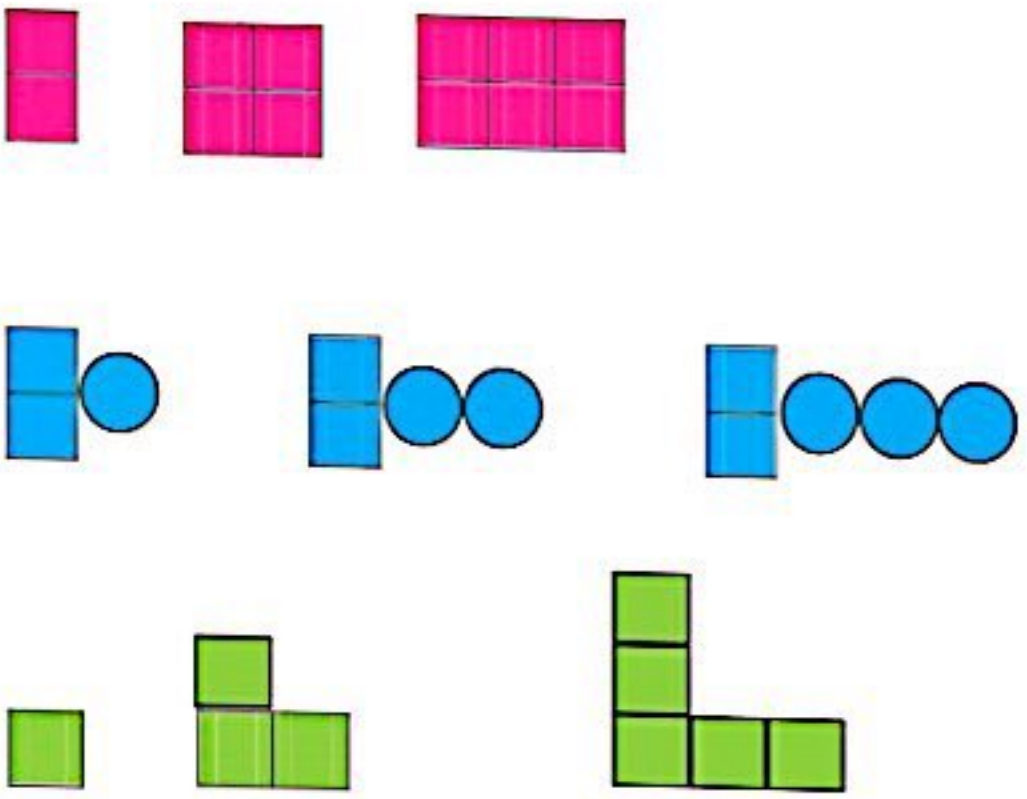

دلبندم الگوهای زیر را کامل کن

۱، ۲، ۴، ، ، ، ، ، ، ، ، ، ، ،

۱، ۳، ۷، ، ، ، ، ، ، ، ، ، ، ،

۱، ۴، ۱۰، ، ، ،

Scanned with CamScanner