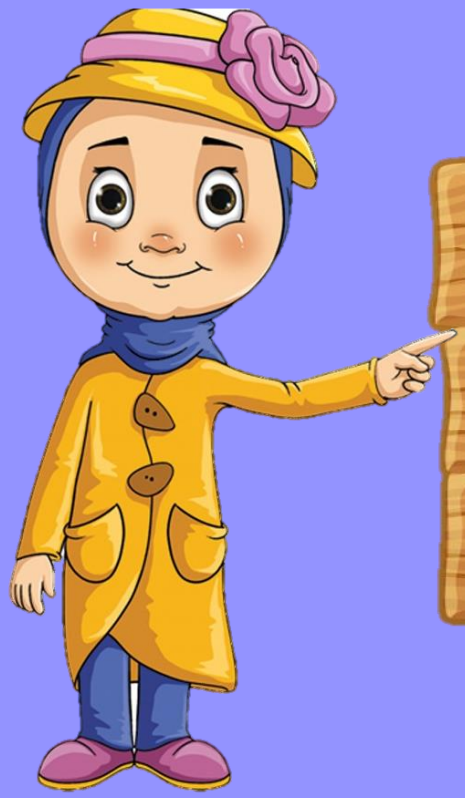

علوی

ریاضی

فصل سوم

تقارن دو قسمتی

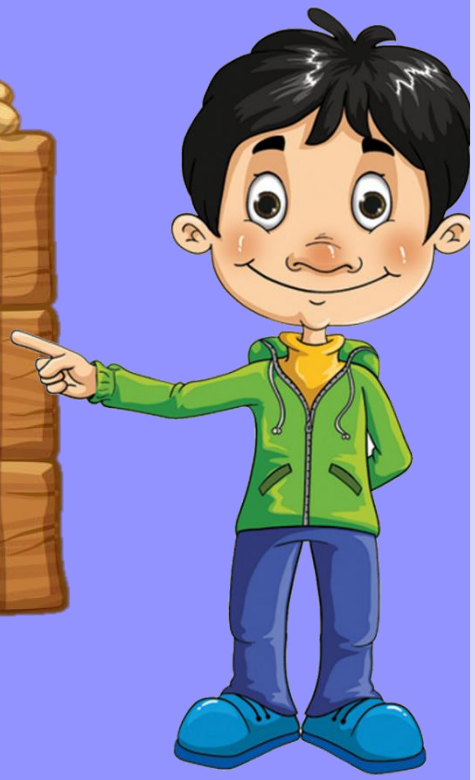

خط تقارن چیست ؟

به یک خط خیالی که یک شکل را به دو قسمت کاملاً مساوی تقسیم می کند **خط تقارن** می گوییم.

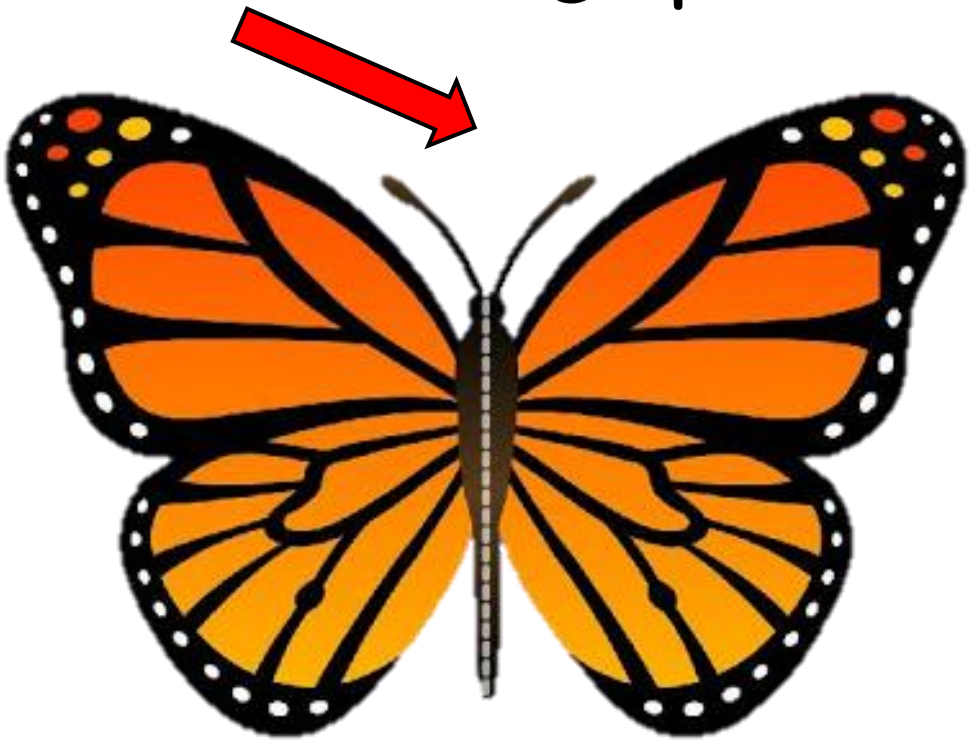

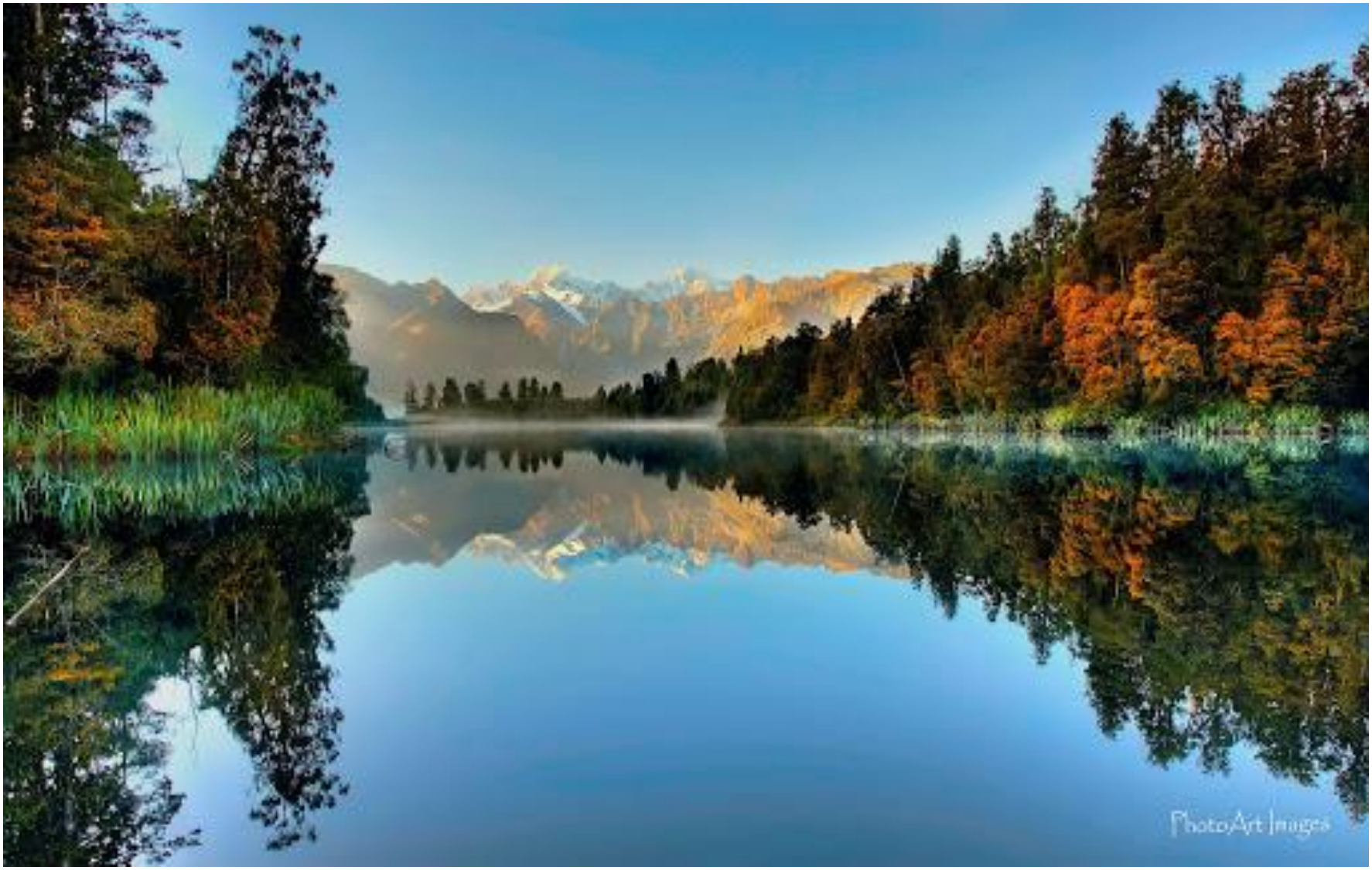
PhotoArt Images

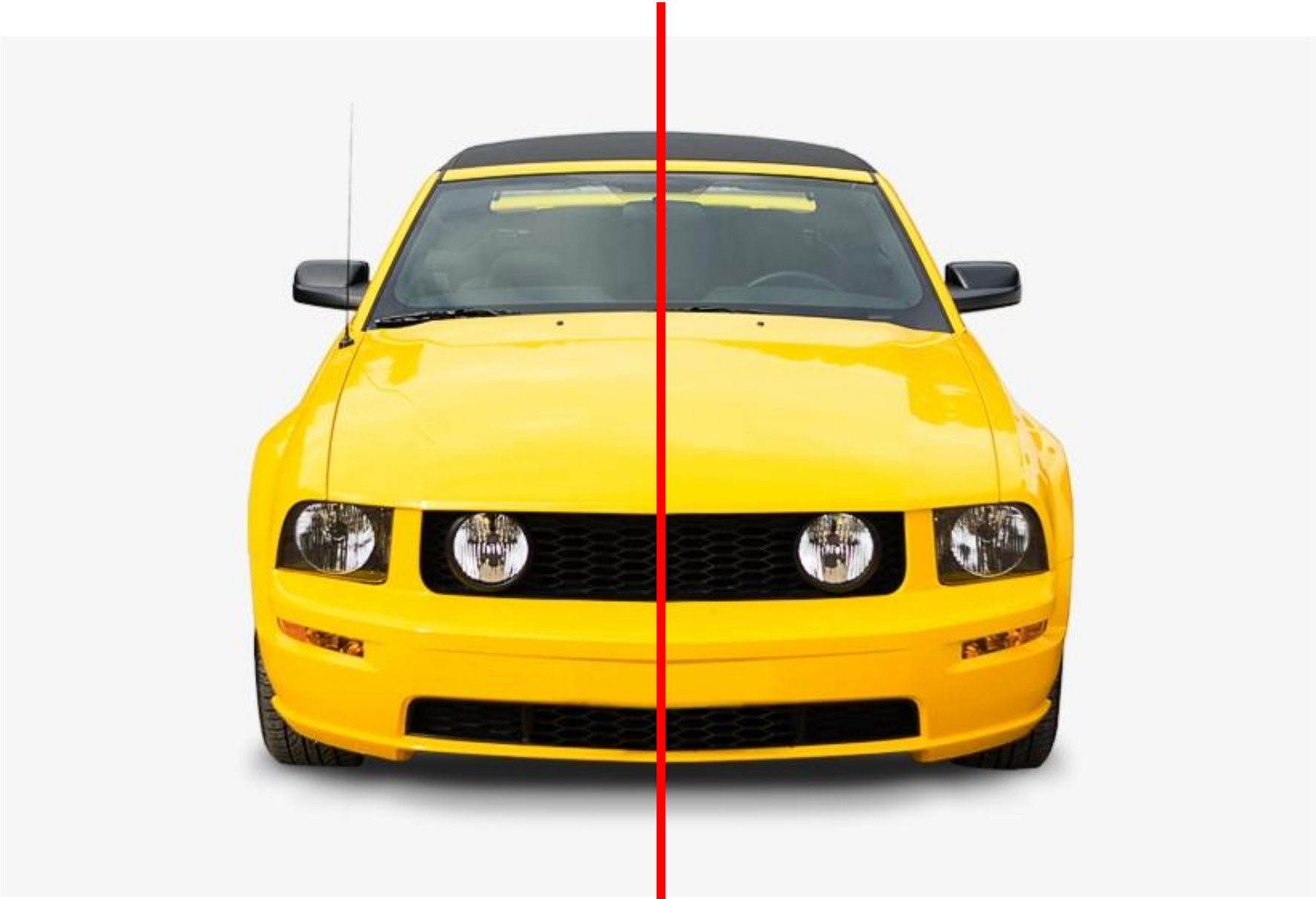

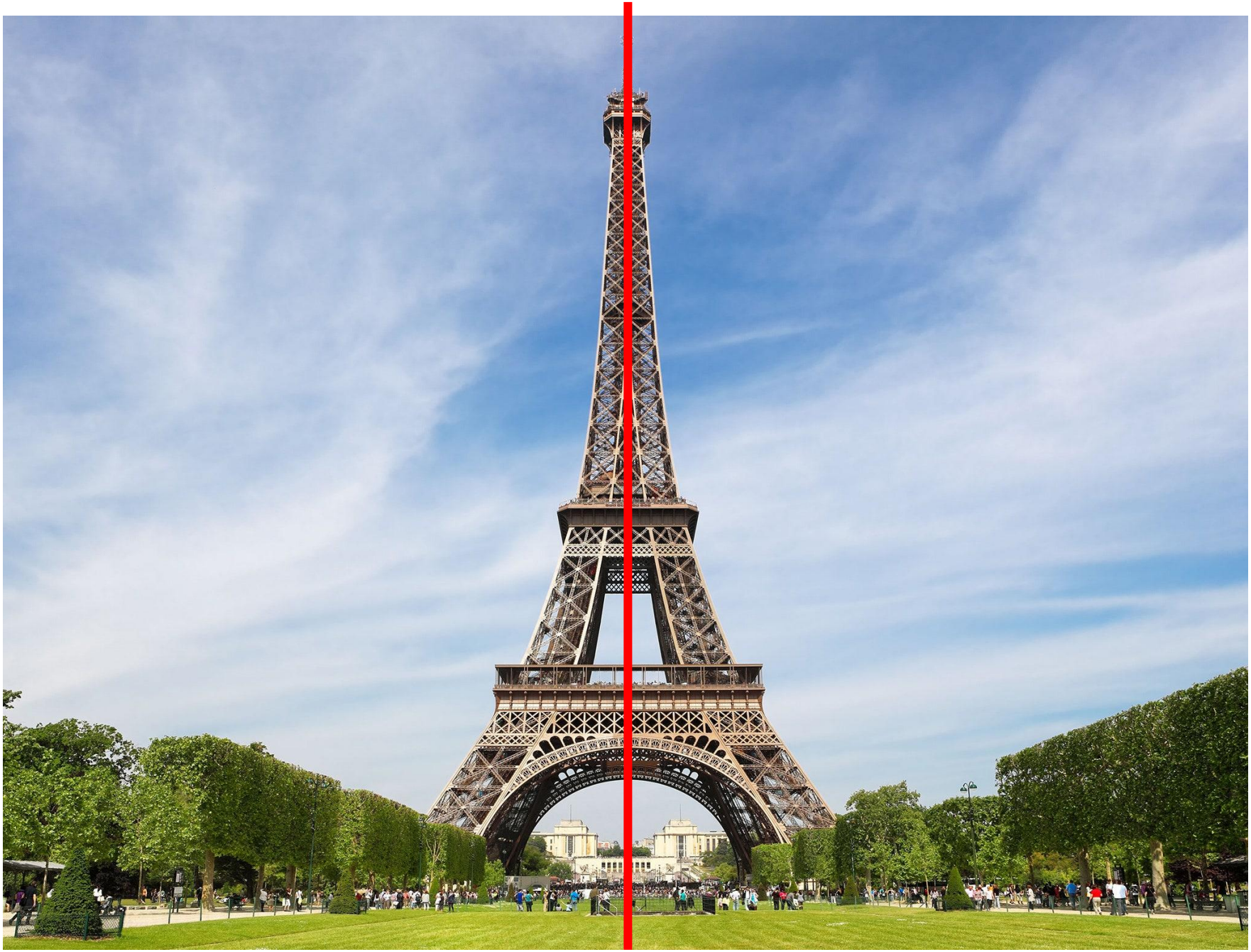

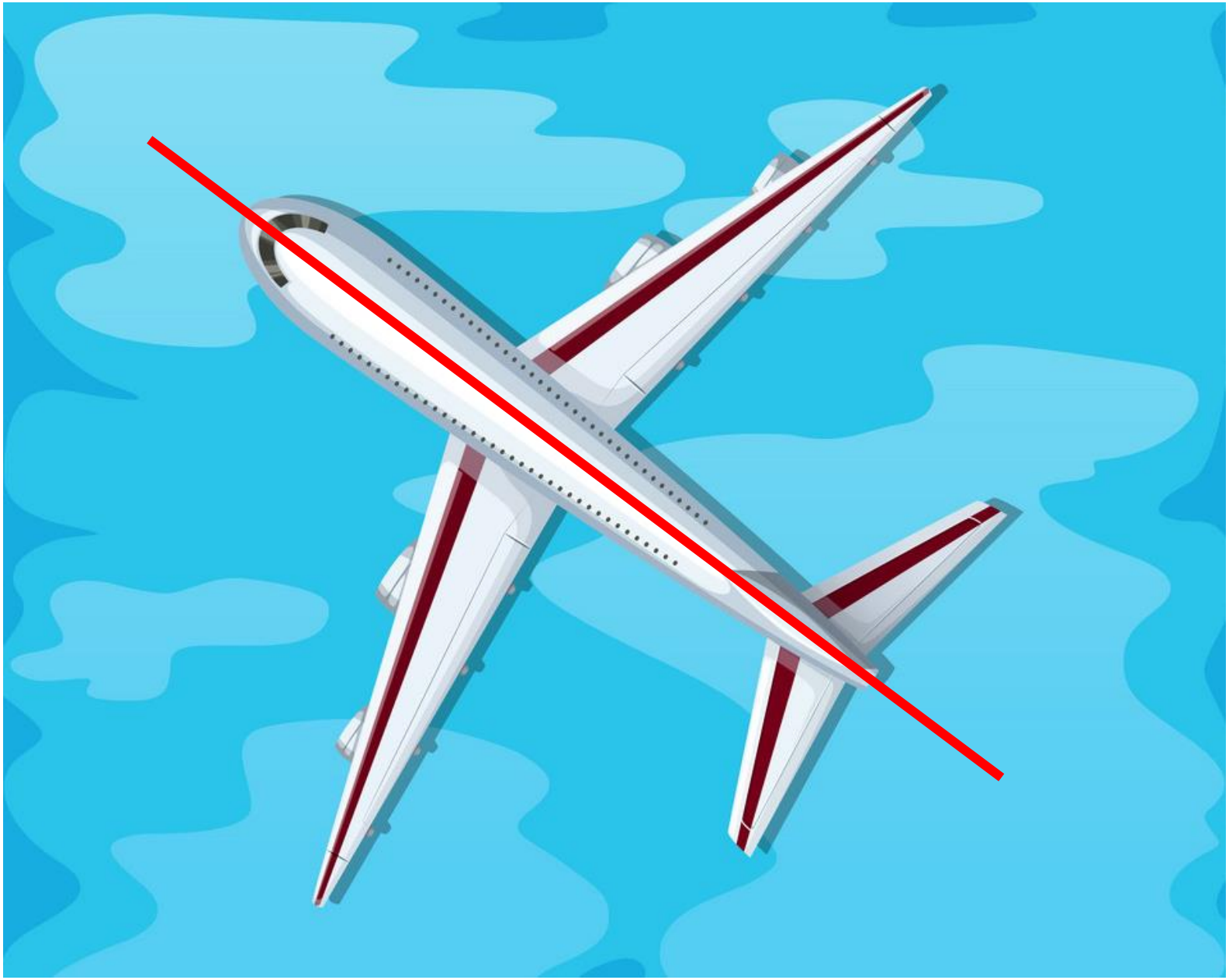

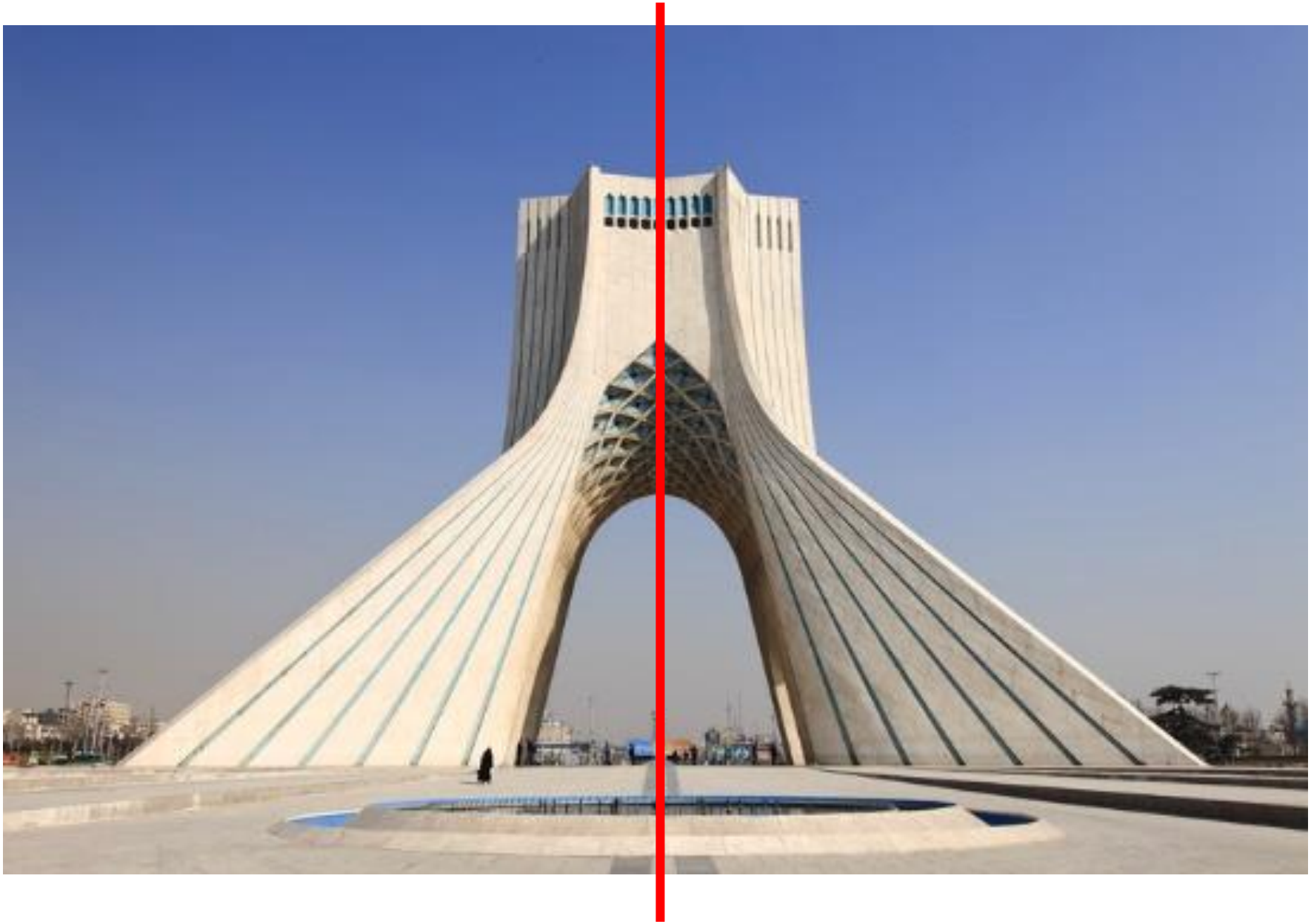

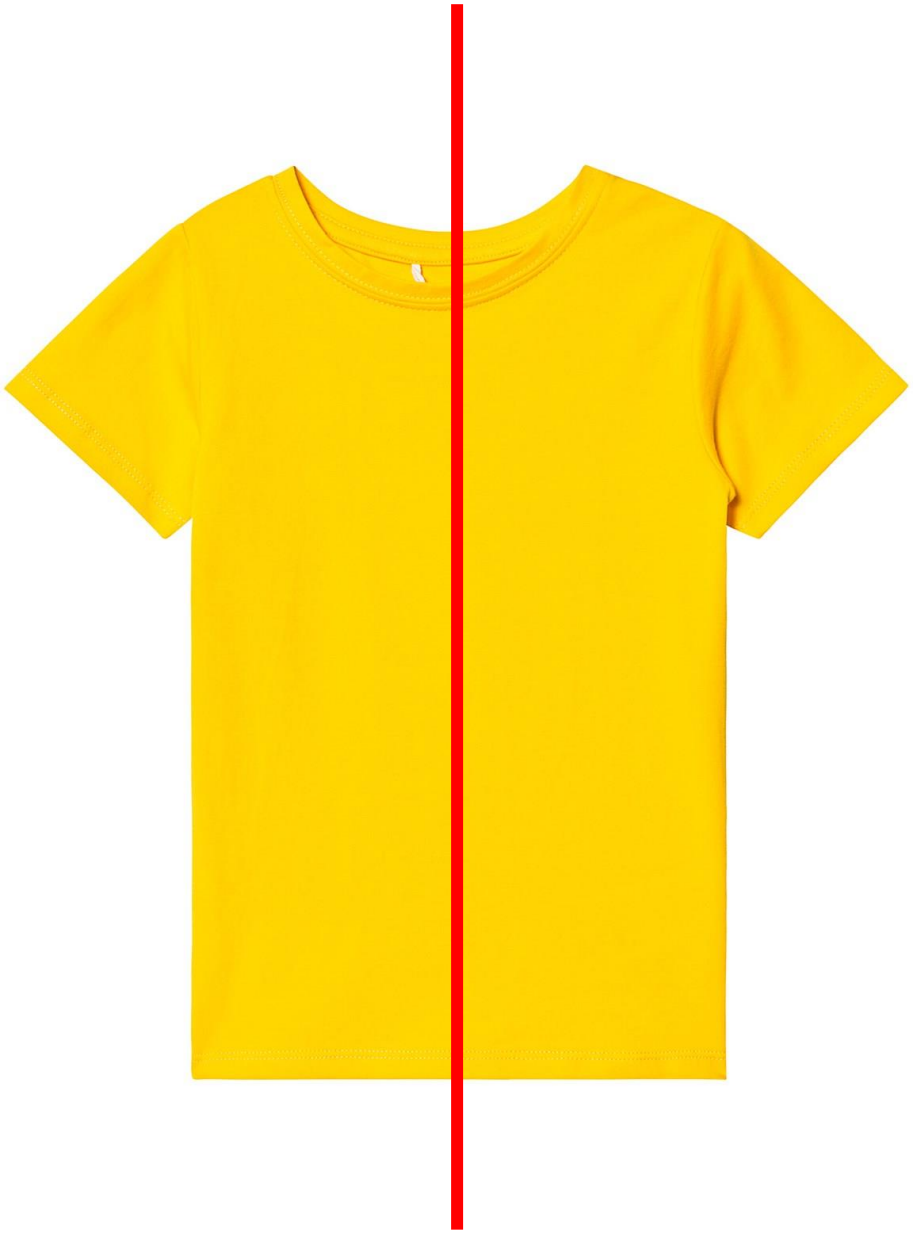

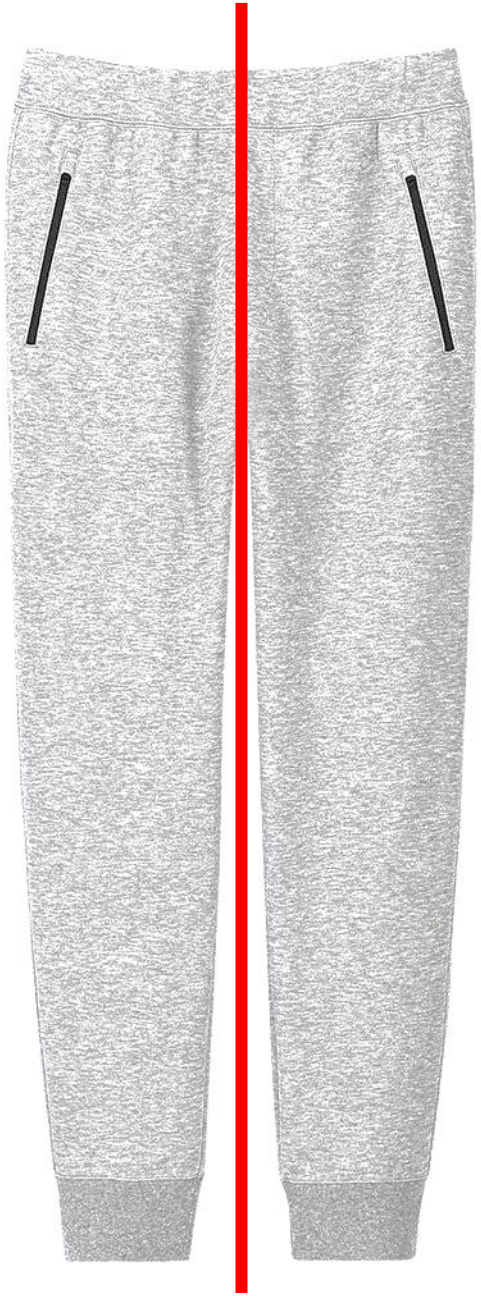

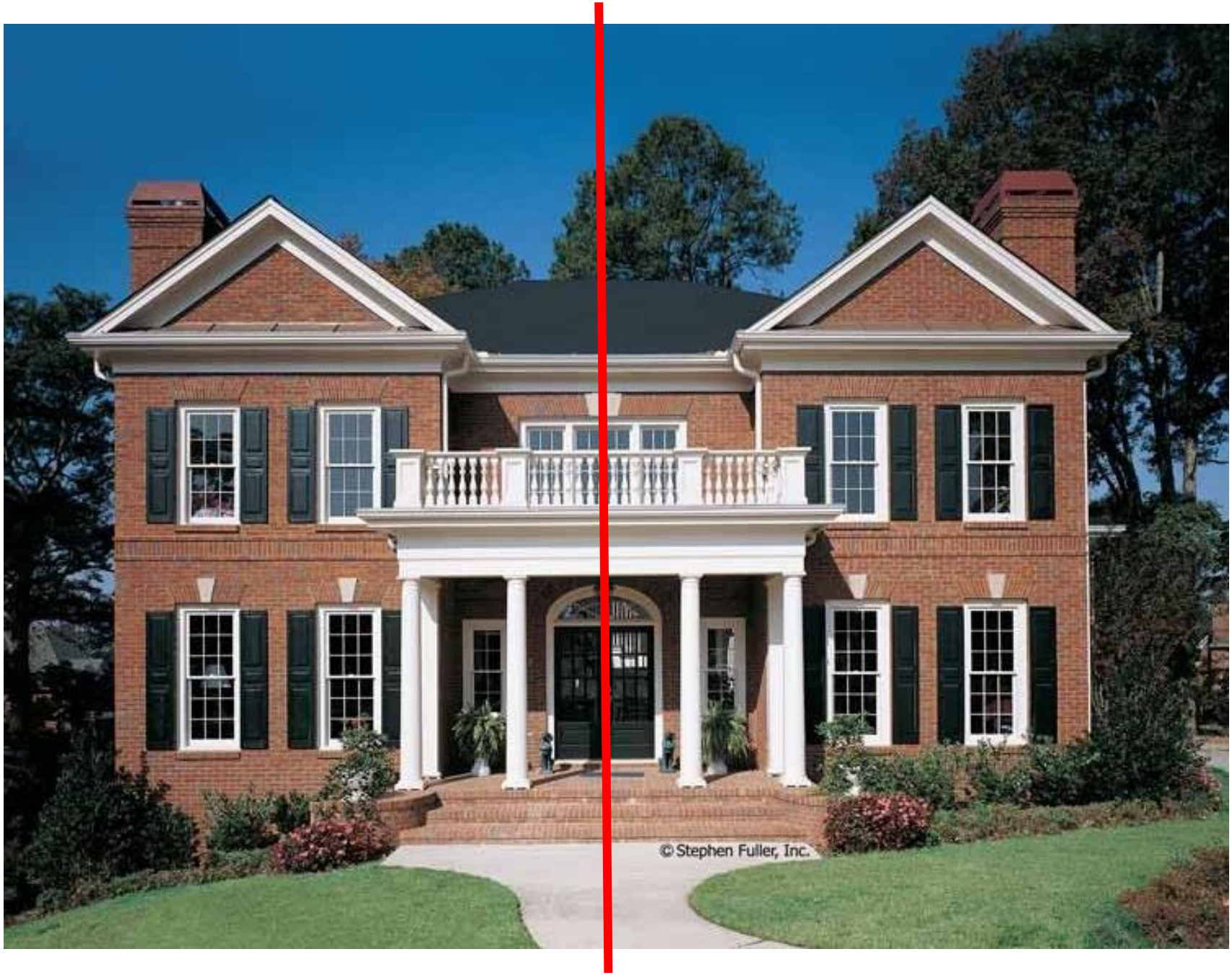
© Stephen Fuller, Inc.

حالا که با تقارن در زندگی روزمره آشنا شدیم برویم سراغ تقارن در درس ریاضی

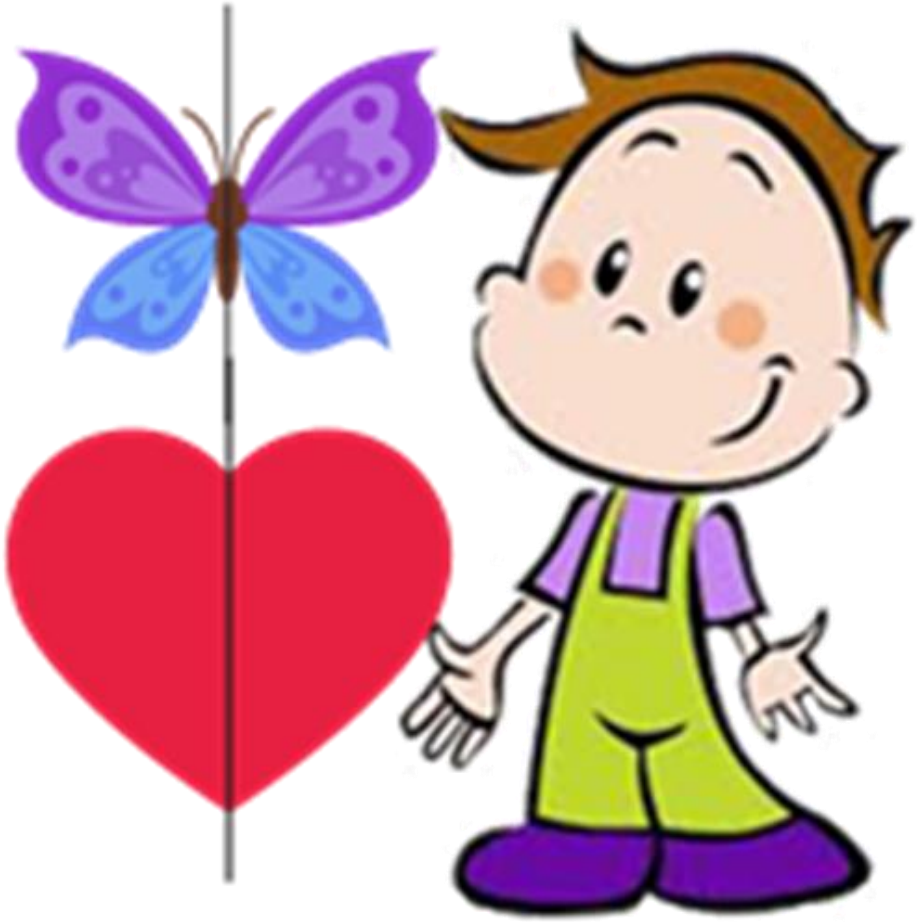

تقارن

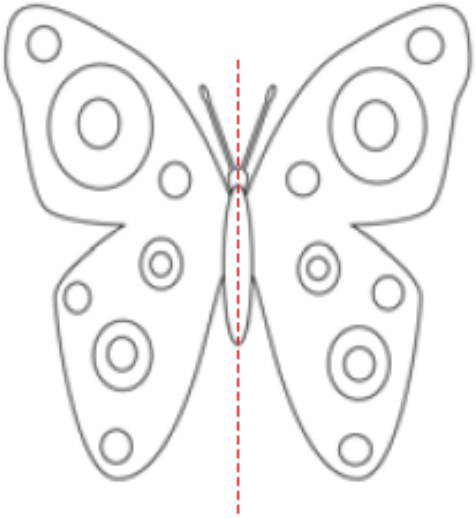

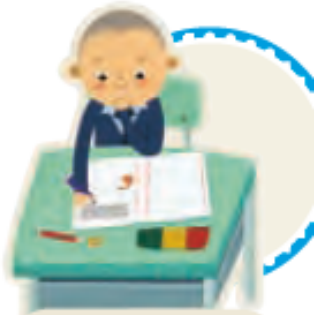

فعّالیت

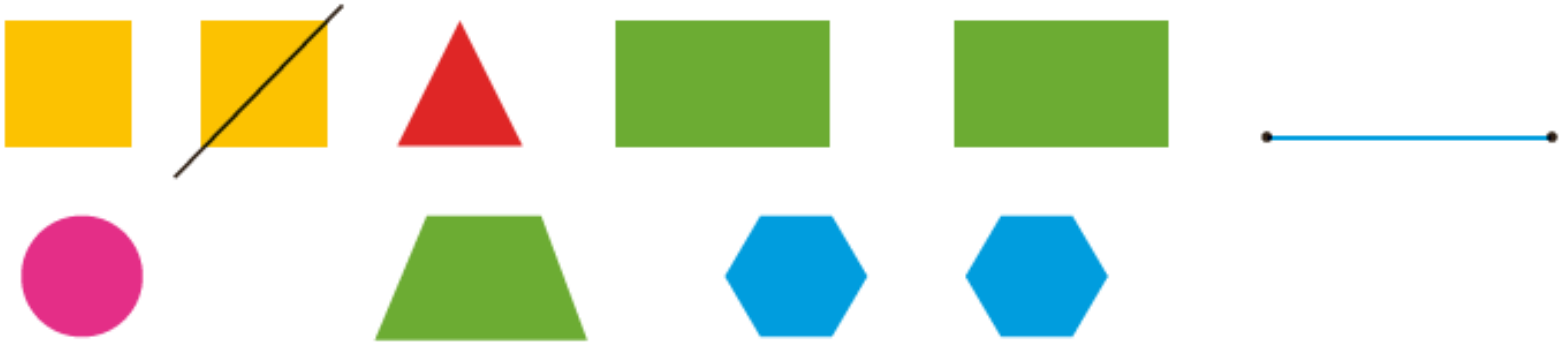

۱ــ اگر شکل روبه‌رو را از روی خط‌چین رسم شده تا کنیم، به دو نیمه‌ی مثل هم تقسیم می‌شوند، به‌طوری که این دو نیمه همدیگر را کاملاً می‌پوشانند. دو طرف شکل را مثل هم رنگ کنید.

۲ــ روی هر شکل خطّی رسم کنید که اگر شکل را روی آن خط تا کنیم، دو نیمه یکدیگر را کاملاً بپوشانند.

به خطّی که رسم کردید، خطّ تقارن می‌گویند.

تقارن

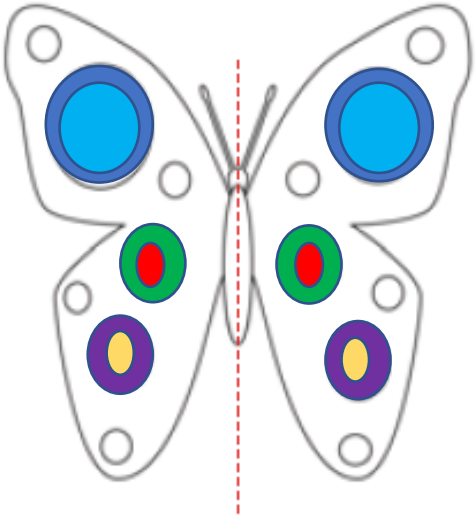

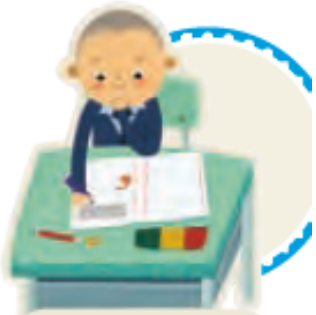

فعّالیت

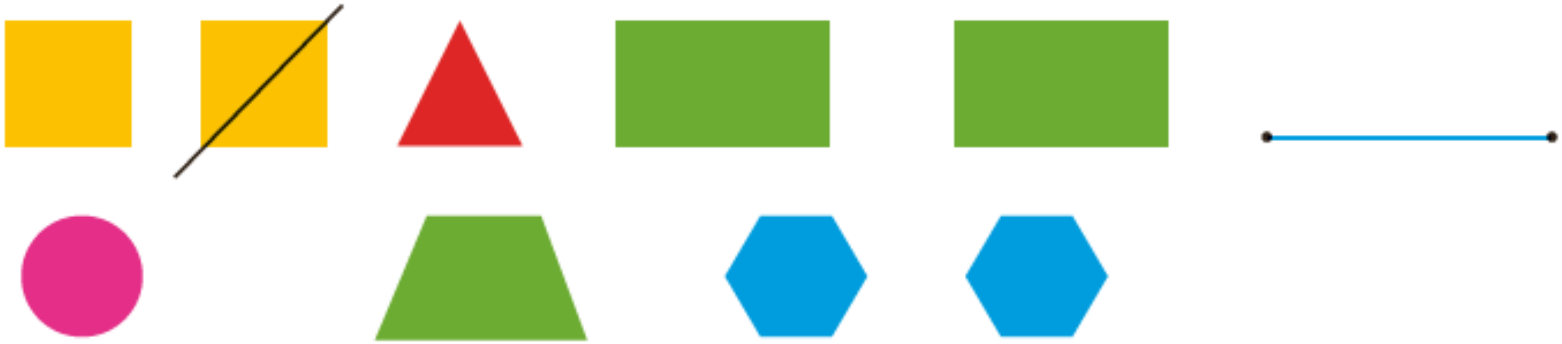

۱ــ اگر شکل روبه‌رو را از روی خط‌چین رسم شده تا کنیم، به دو نیمه‌ی مثل هم تقسیم می‌شوند، به‌طوری که این دو نیمه همدیگر را کاملاً می‌پوشانند. دو طرف شکل را مثل هم رنگ کنید.

۲ــ روی هر شکل خطّی رسم کنید که اگر شکل را روی آن خط تا کنیم، دو نیمه یکدیگر را کاملاً بپوشانند.

به خطّی که رسم کردید، خطّ تقارن می‌گویند.

فعّالیت

۲ــ روی هر شکل خطّی رسم کنید که اگر شکل را روی آن خط تا کنیم، دو نیمه یکدیگر را کاملاً بپوشانند.

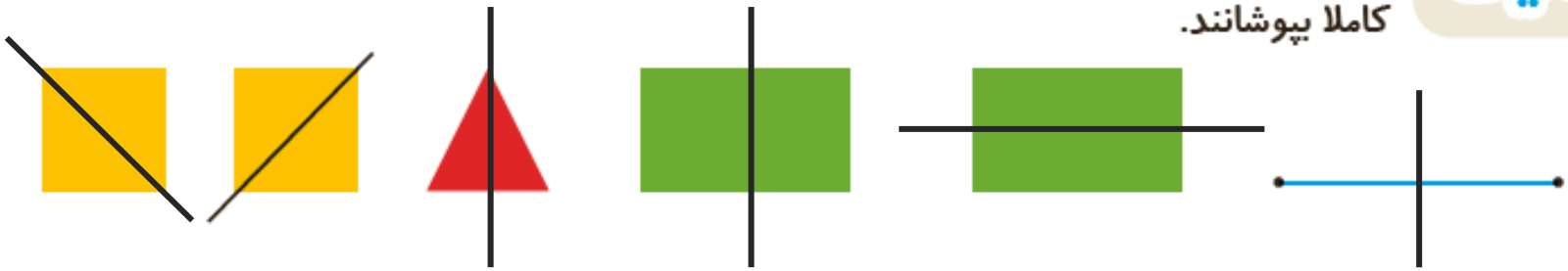

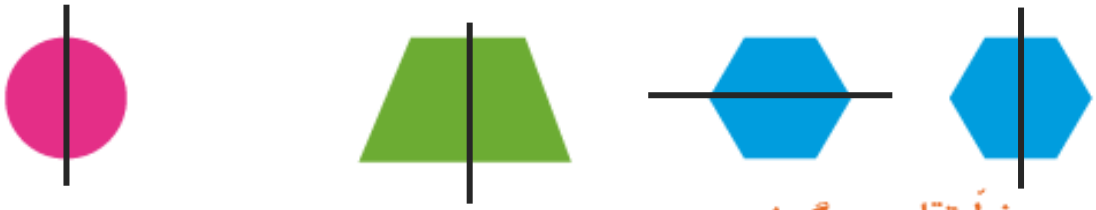

به خطّی که رسم کردید، خطّ تقارن می‌گویند.

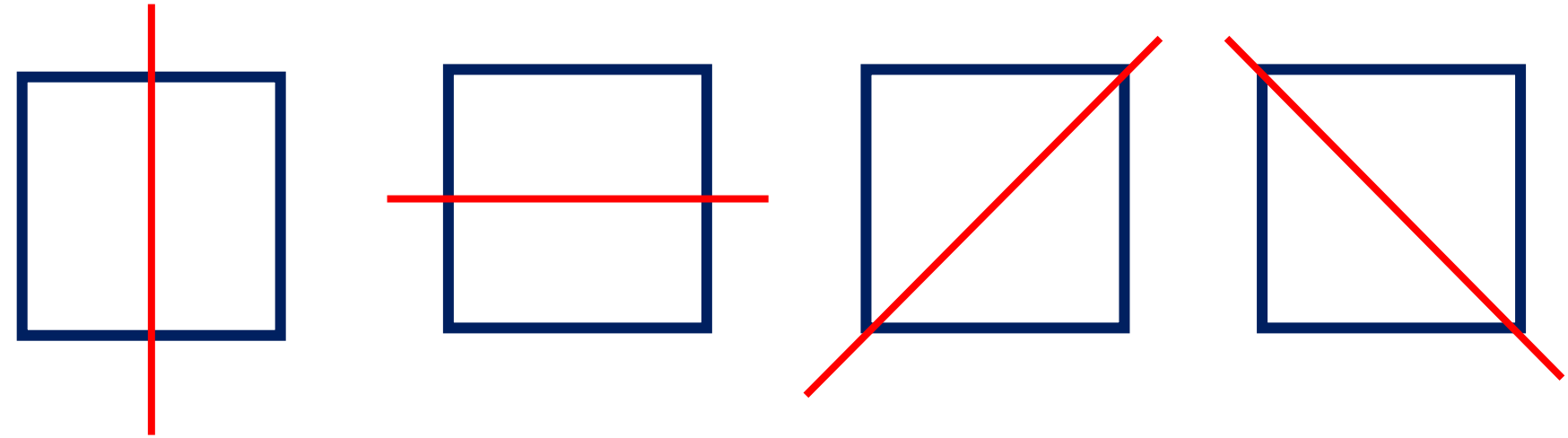

تقارن مربع و مستطیل

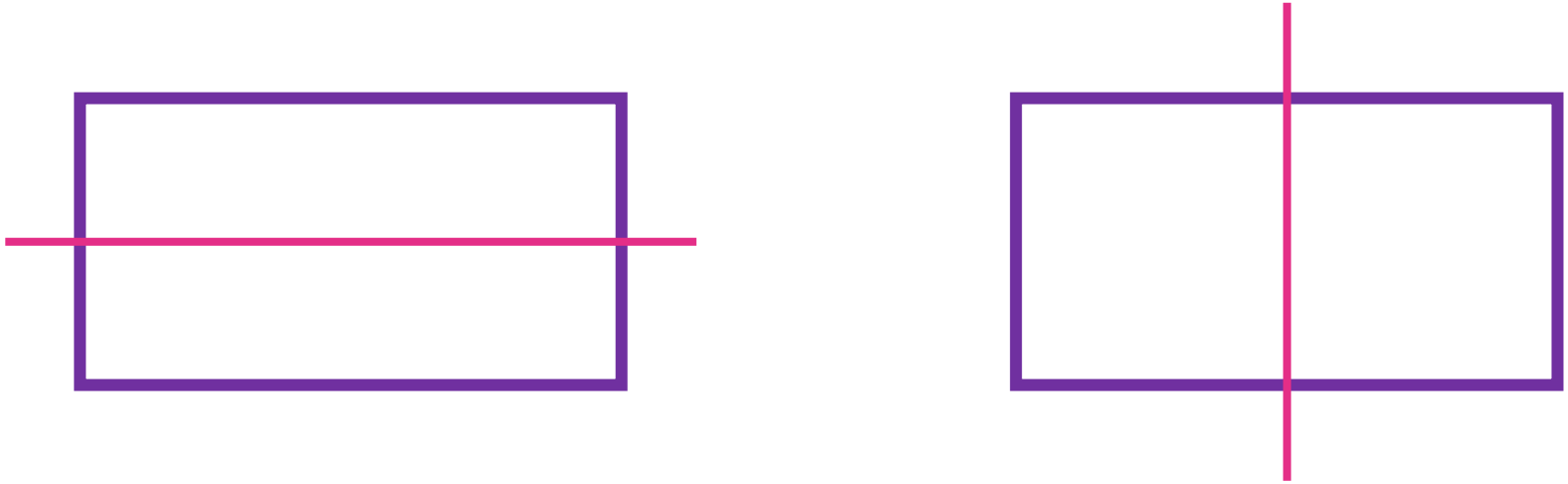

۳ــ با توجّه به خطّ تقارن، نیمه‌ی دیگر شکل را رسم کنید.

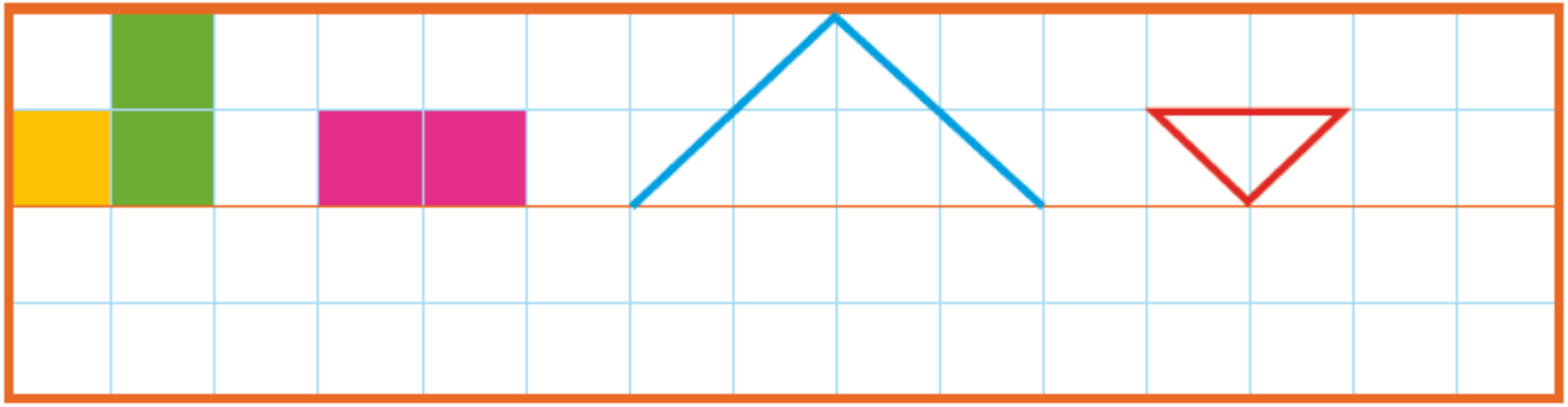

۳ــ با توجّه به خطّ تقارن، نیمه‌ی دیگر شکل را رسم کنید.

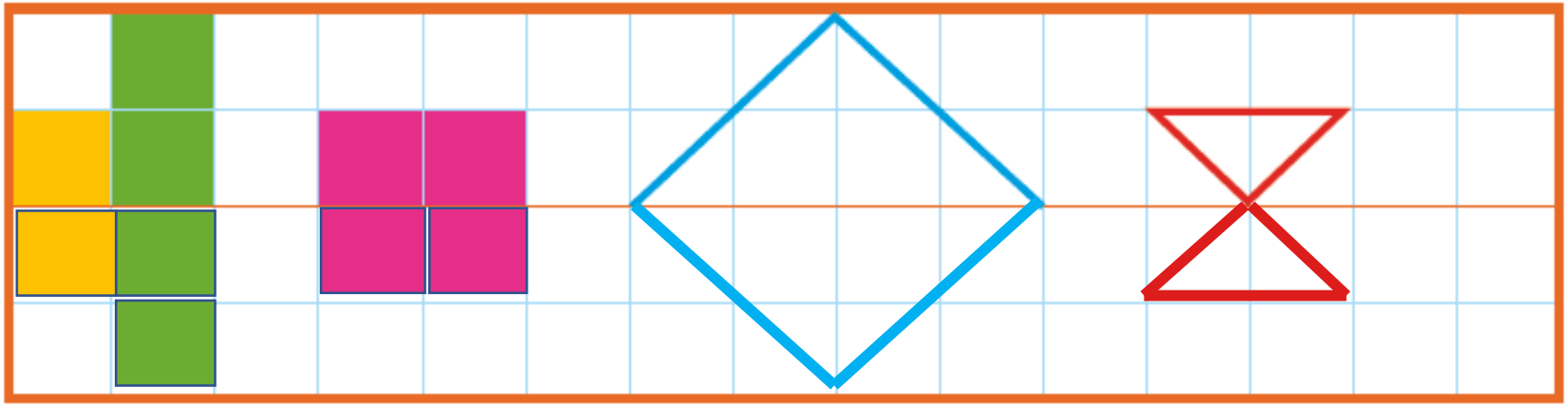

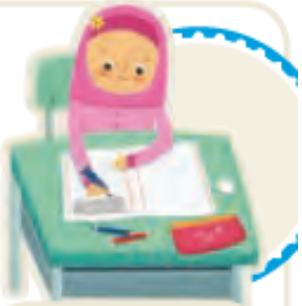

کار در کلاس

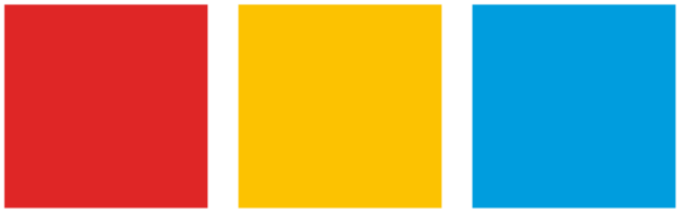

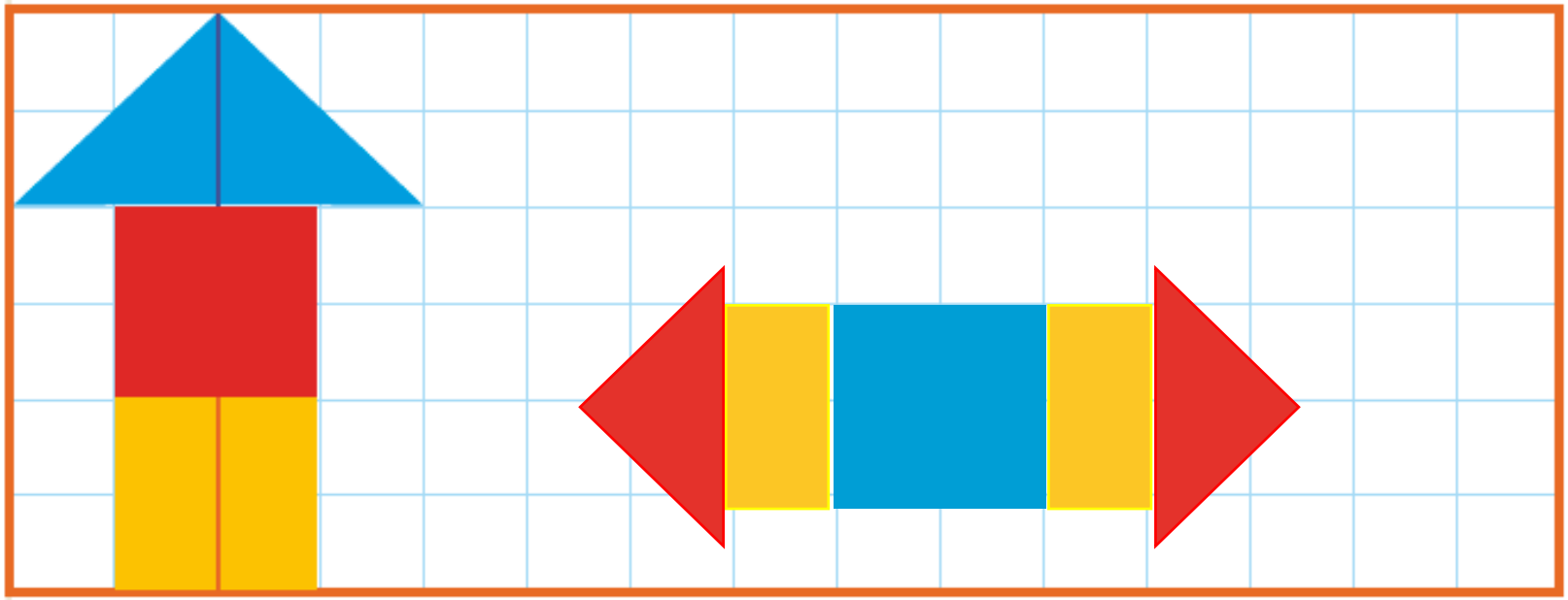

۱ــ ۳ مربّع بردارید. ۲ تا را به نیم مربّع (شکل‌های مختلف) تبدیل کنید. با استفاده از آن‌ها، شکل‌های مختلف بسازید. به کمک صفحه‌ی شطرنجی زیر، شکلی را که ساختید، مانند نمونه مشخّص کنید.

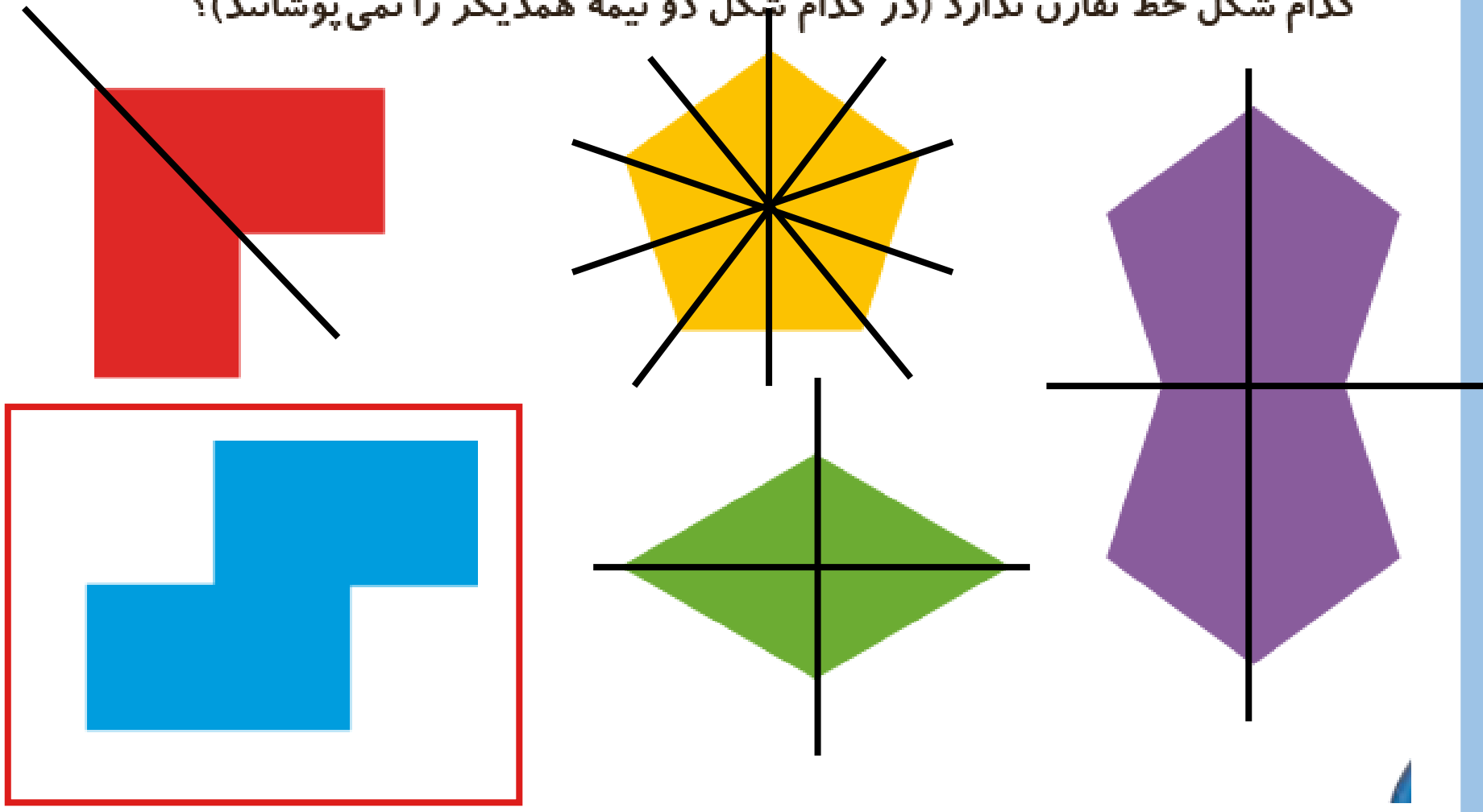

۲ــ با تا کردن، شکل‌های زیر را به دو نیمه تقسیم کنید؛ به‌طوری که یکدیگر را بپوشانند. کدام شکل خطّ تقارن ندارد (در کدام شکل دو نیمه همدیگر را نمی‌پوشانند)؟

این شکل خط تقارن ندارد.

۱ــ با توجّه به خطّ تقارن، نیمه‌ی دیگر شکل را مانند نمونه بکشید.

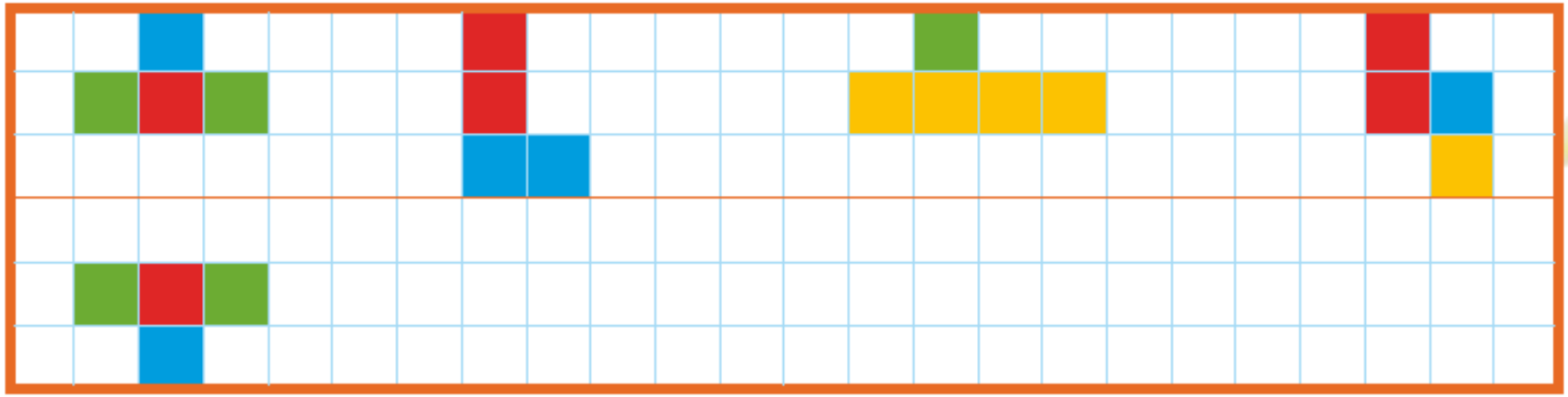

۱ــ با توجّه به خطّ تقارن، نیمه‌ی دیگر شکل را مانند نمونه بکشید.

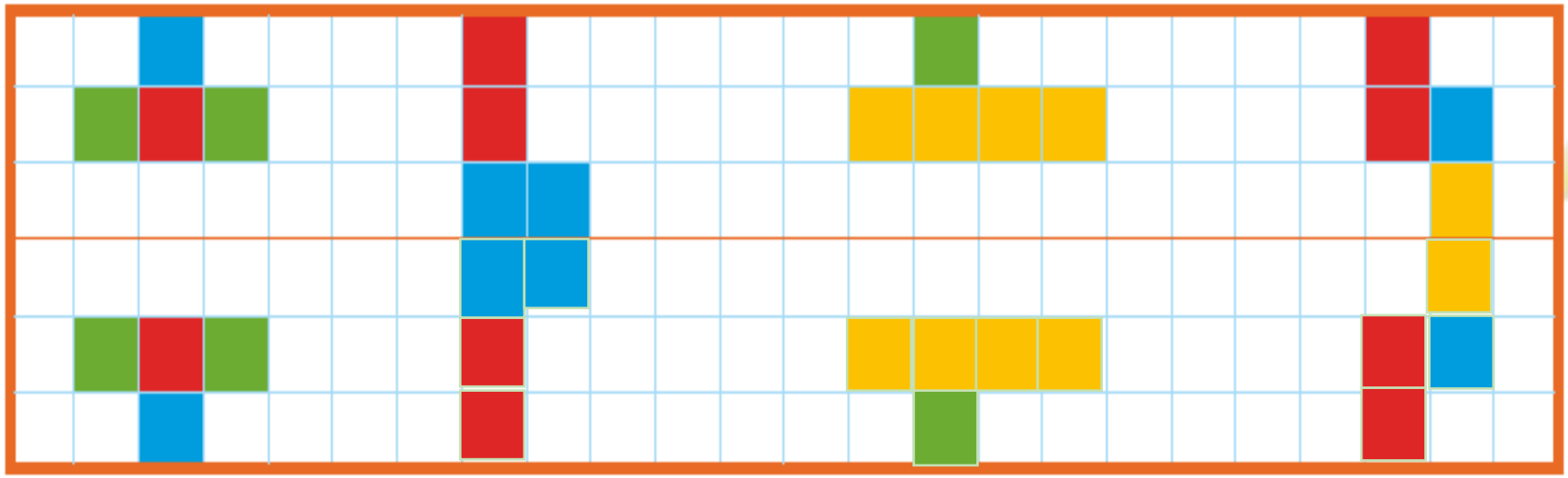

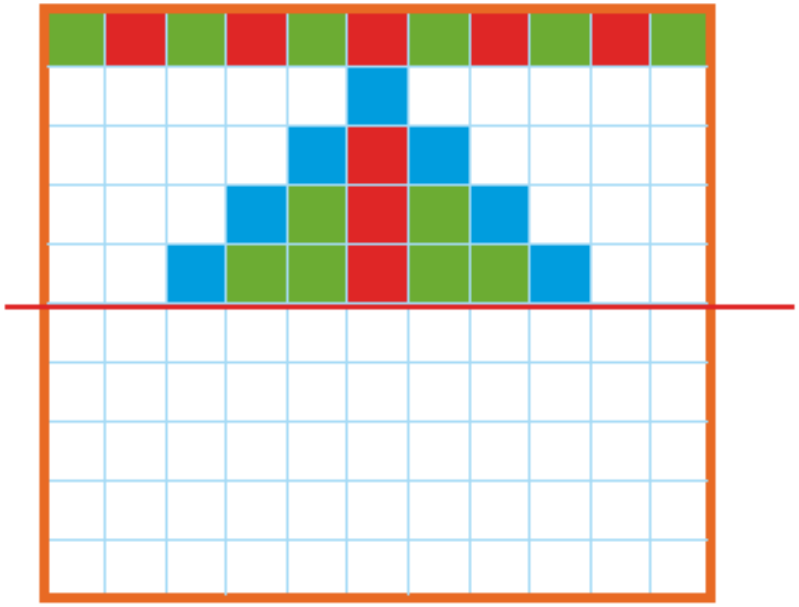

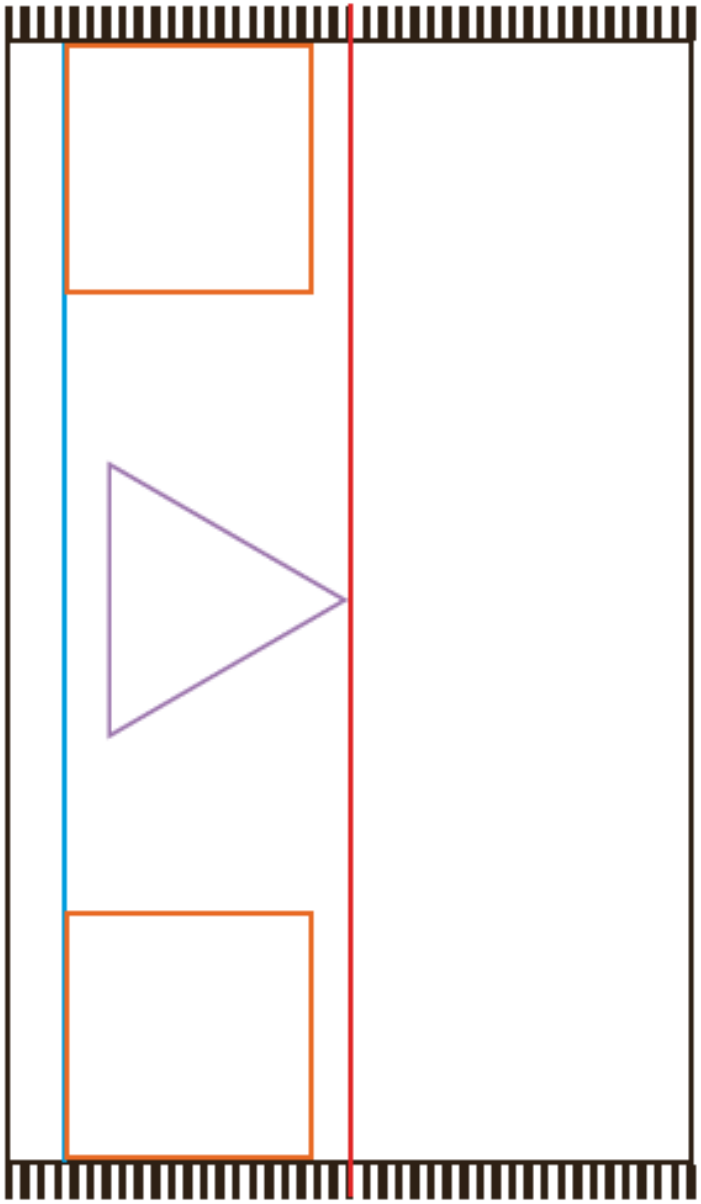

۲ــ از شابلون و خط‌کش کمک بگیرید. نیمه‌ی دیگر فرش و دیواری را که کاشی‌کاری شده است، کامل کنید.

۲ــ از شابلون و خط‌کش کمک بگیرید. نیمه‌ی دیگر فرش و دیواری را که کاشی‌کاری شده است، کامل کنید.

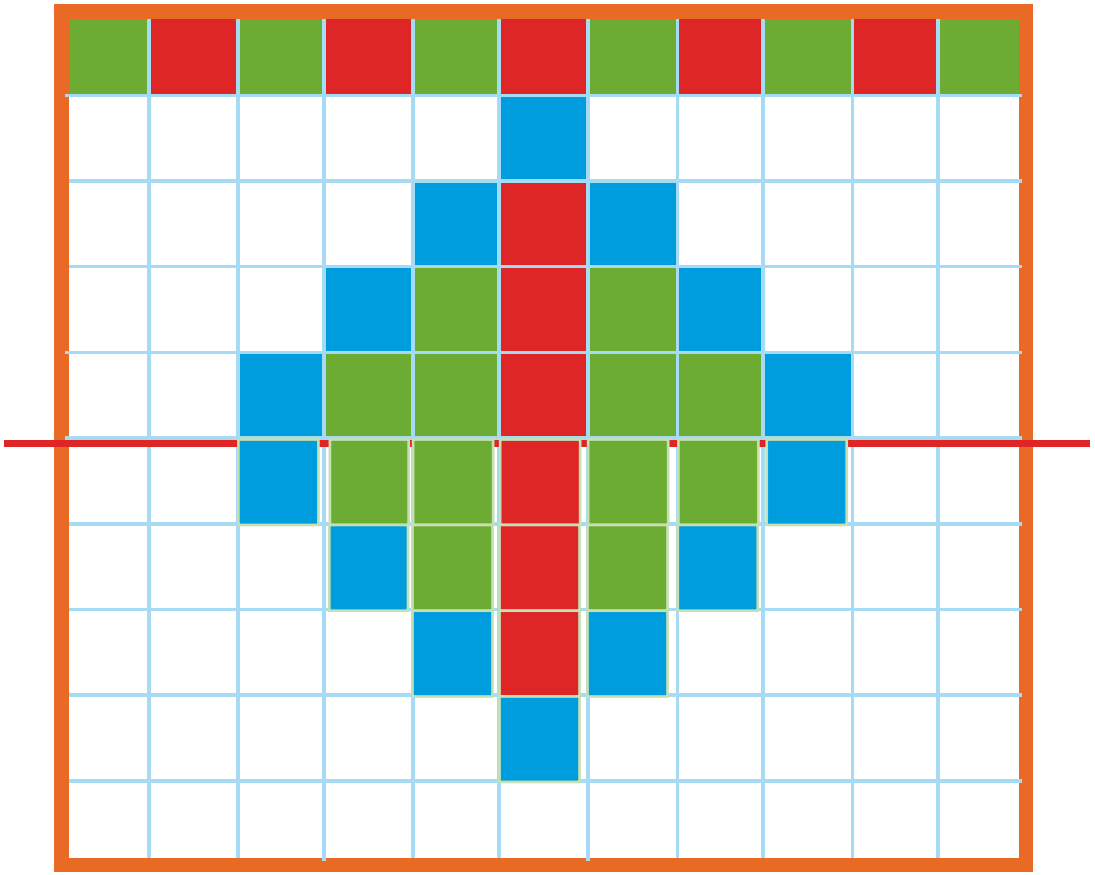

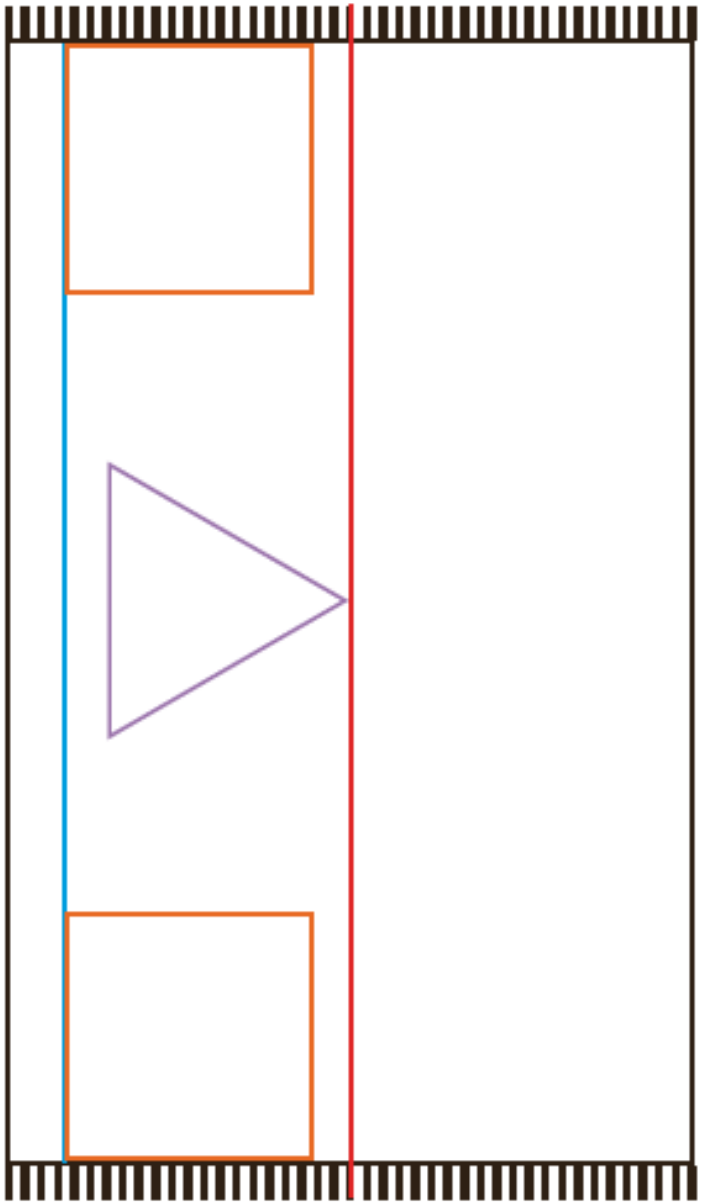

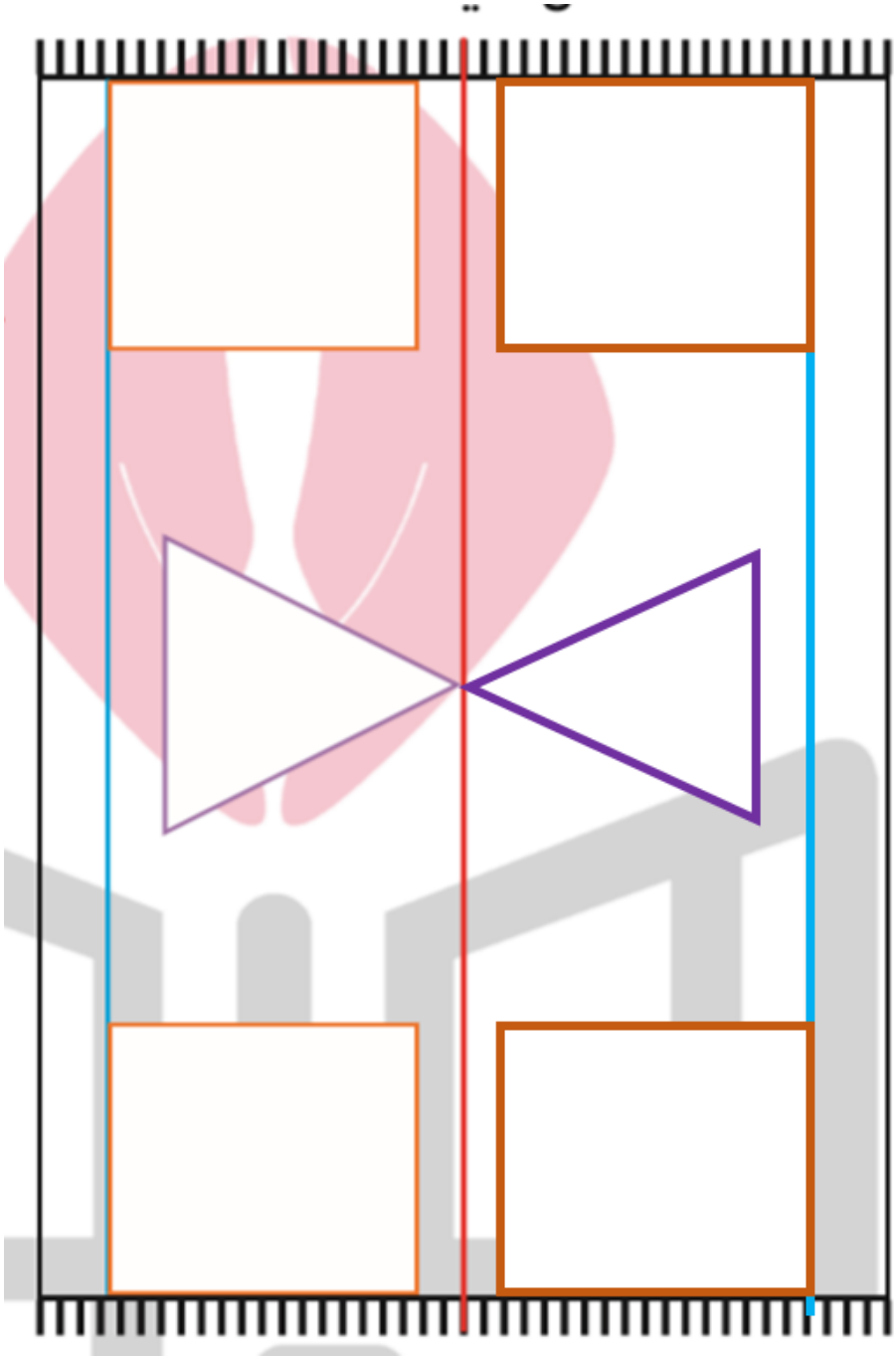

۳ــ بدون استفاده از وسیله، وسط هر یک از ضلع‌های شکل‌های زیر را پیدا و با نقطه مشخّص کنید.

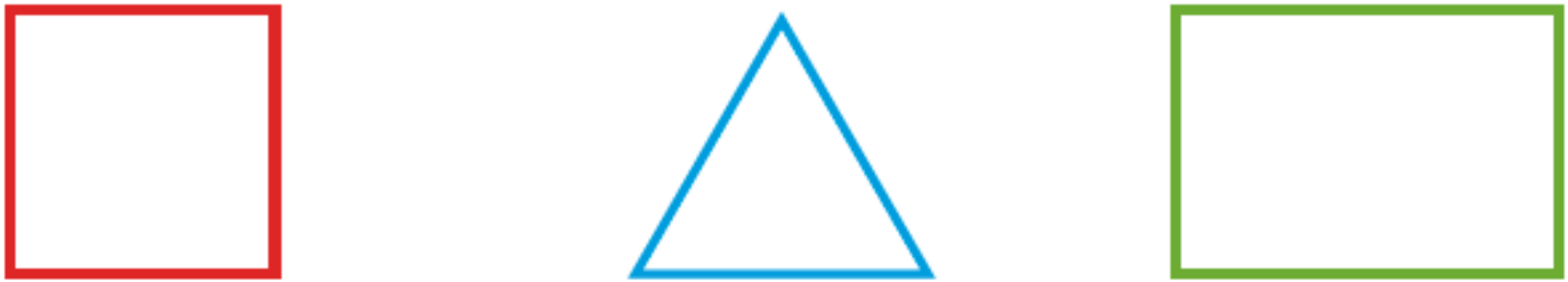

۳ــ بدون استفاده از وسیله، وسط هر یک از ضلع‌های شکل‌های زیر را پیدا و با نقطه مشخّص کنید.

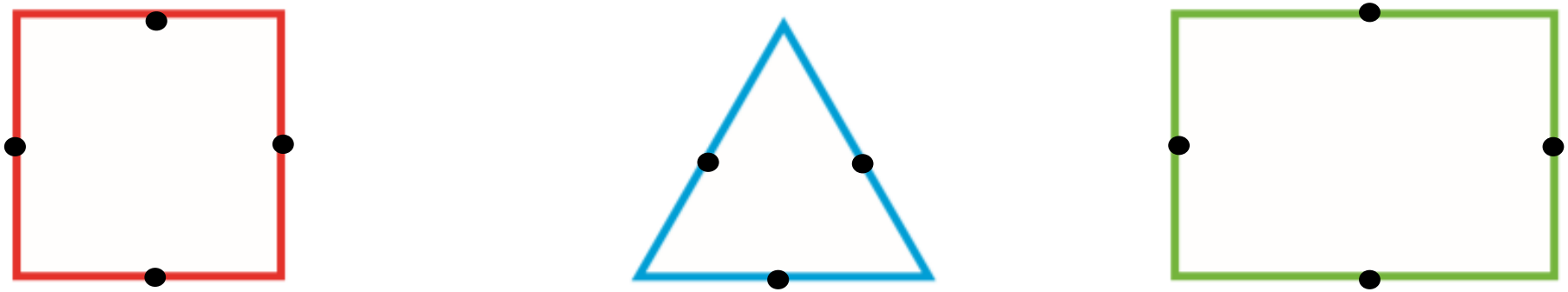