به نام خدا

ریاضی

فصل ۳

SLIDESMANIA.COM

کار علوی
صفحه
۷۶

فعالیت کلاسی

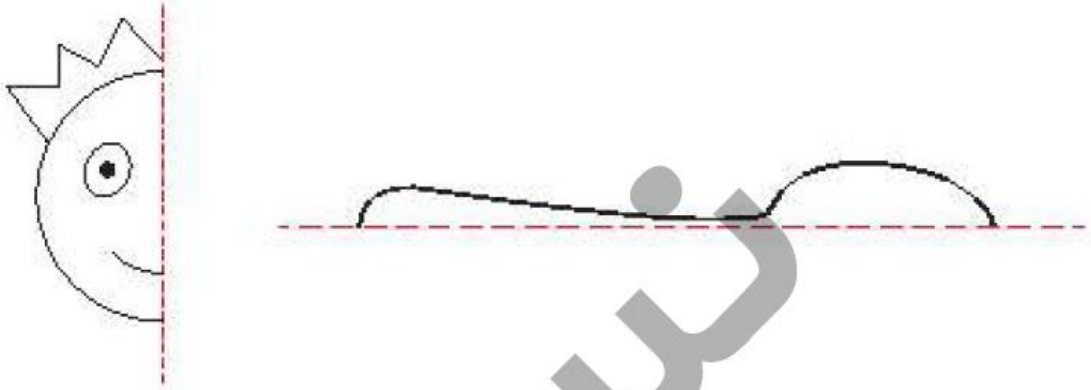

۱ با توجّه به خطّ تقارن، نیمه‌ی دیگر شکل‌ها را کامل کن.

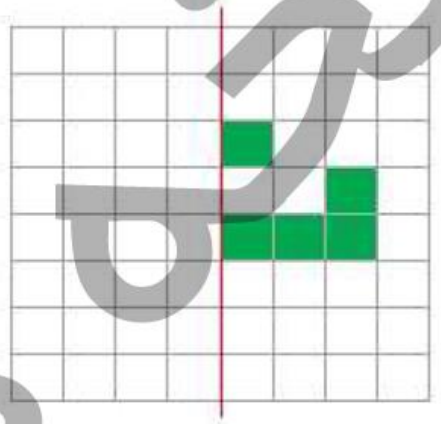

۲ با توجّه به خط تقارن، خانه‌های شطرنجی را رنگ کن. بعد از رنگ کردن، کدام «نشانه» دیده می‌شود؟

نشانه ..... دیده می‌شود.

نسخه نمونه

SLIDESMANIA.COM

کار علوی
صفحه
۷۶

۳ خط رسم شده در کدام‌یک از شکل‌های زیر خطّ تقارن است؟ (دور آن خط بکش)

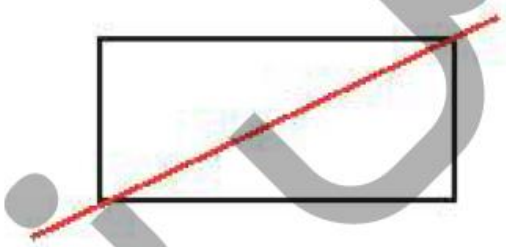

الف:

ب:

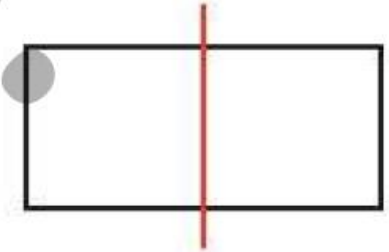

پ:

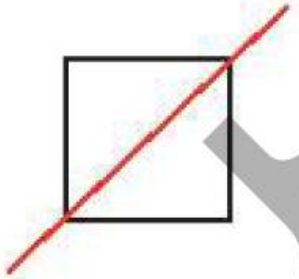

۴ ساعت ۷ است. اگر عقربه‌ی دقیقه شمار، ۳۰ دقیقه (نیم ساعت) حرکت کند. ساعت چند می شود؟ آن را روی ساعت نشان بده.

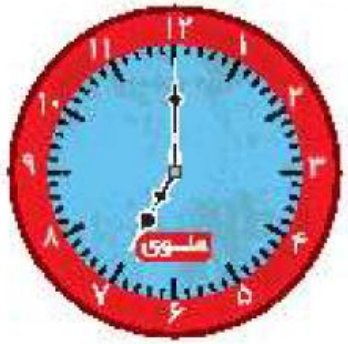

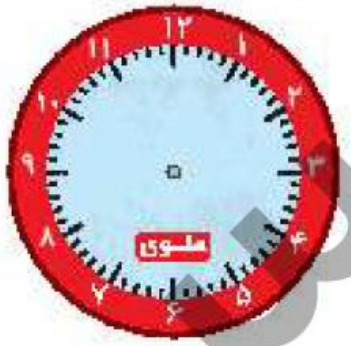

ساعت ..... می‌شود.

۵ در کدام‌یک از شکل‌های زیر، خط کشیده شده، خط تقارن نیست؟ (دور آن خط بکش)

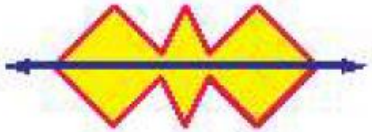

الف:

ب:

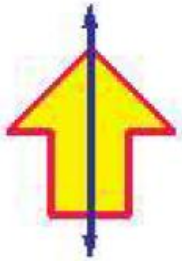

پ:

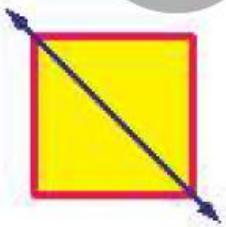

ت:

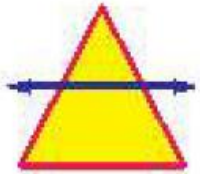

SLIDESMANIA.COM

کار علوی
صفحه
۷۷

تمرین

۱ هر عبارت را به جواب صحیح آن وصل کن.

شکلی با ۳ ضلع مساوی و ۳ خط تقارن	مربع
شکلی دارای بی‌نهایت خط تقارن	مستطیل
شکلی با ۴ خط تقارن	دایره
شکلی با ۲ خط تقارن	مثلث

۲ درستی ✓ و نادرستی ✗ هر عبارت را مشخّص کن.

الف: هر ساعت ۶۰ دقیقه و نیم ساعت همان ۳۰ دقیقه است. ☐

ب: تعداد خط‌های تقارن شکل‌های هندسی مختلف با هم برابر است. ☐

پ: خط تقارن می‌تواند در شکل‌ها به صورت افقی و عمودی رسم شود. ☐

ت: ساعت ۲:۳۰ همان ساعت دو و نیم است. ☐

SLIDESMANIA.COM

کار علوی
صفحه
۷۷

۴ زمان مربوط به هر ساعت را به دو صورت بنویس.

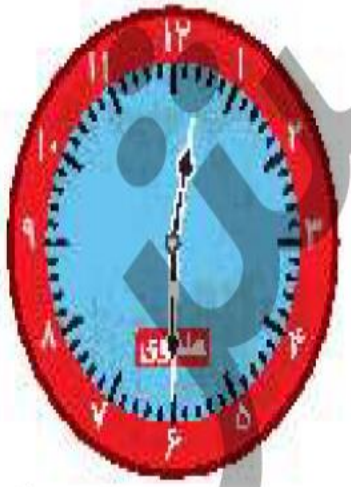

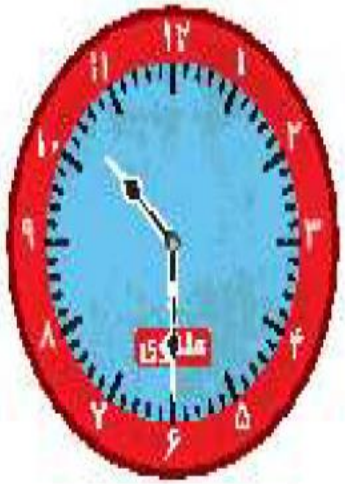

الف: ساعت .....

..... : .....

ب: ساعت ده و نیم

..... : .....

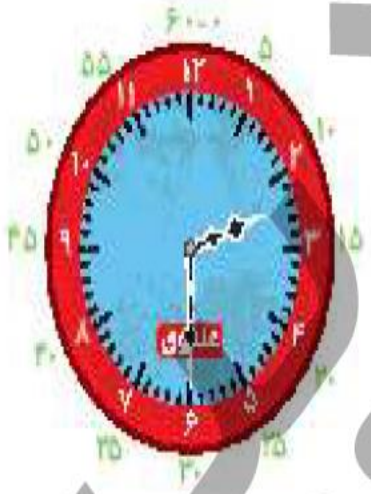

پ: ساعت .....

۲:۳۰

SLIDESMANIA.COM

کار علوی
صفحه
۷۷

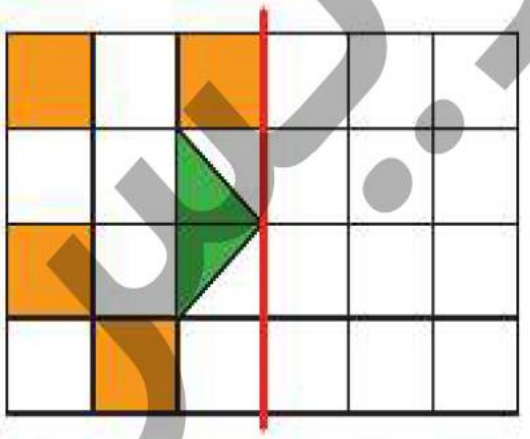

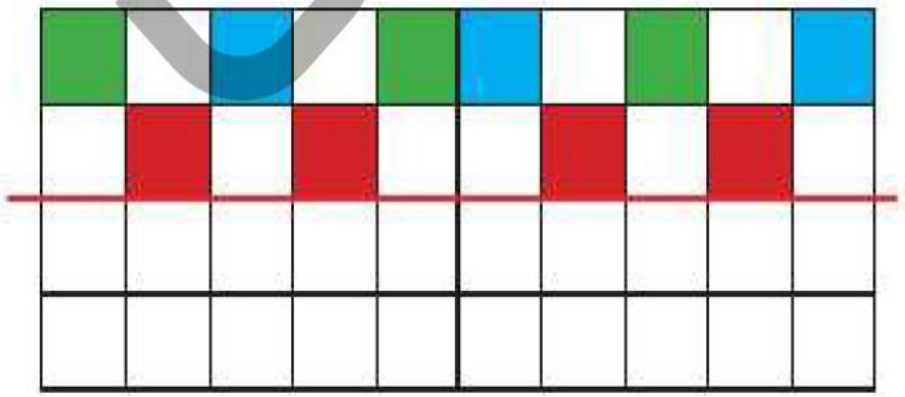

۴ با توجّه به خطّ تقارن، نیمه‌ی دیگر شکل‌های زیر را رنگ‌آمیزی کن.

SLIDESMANIA.COM

کار علوی

صفحه

۷۷

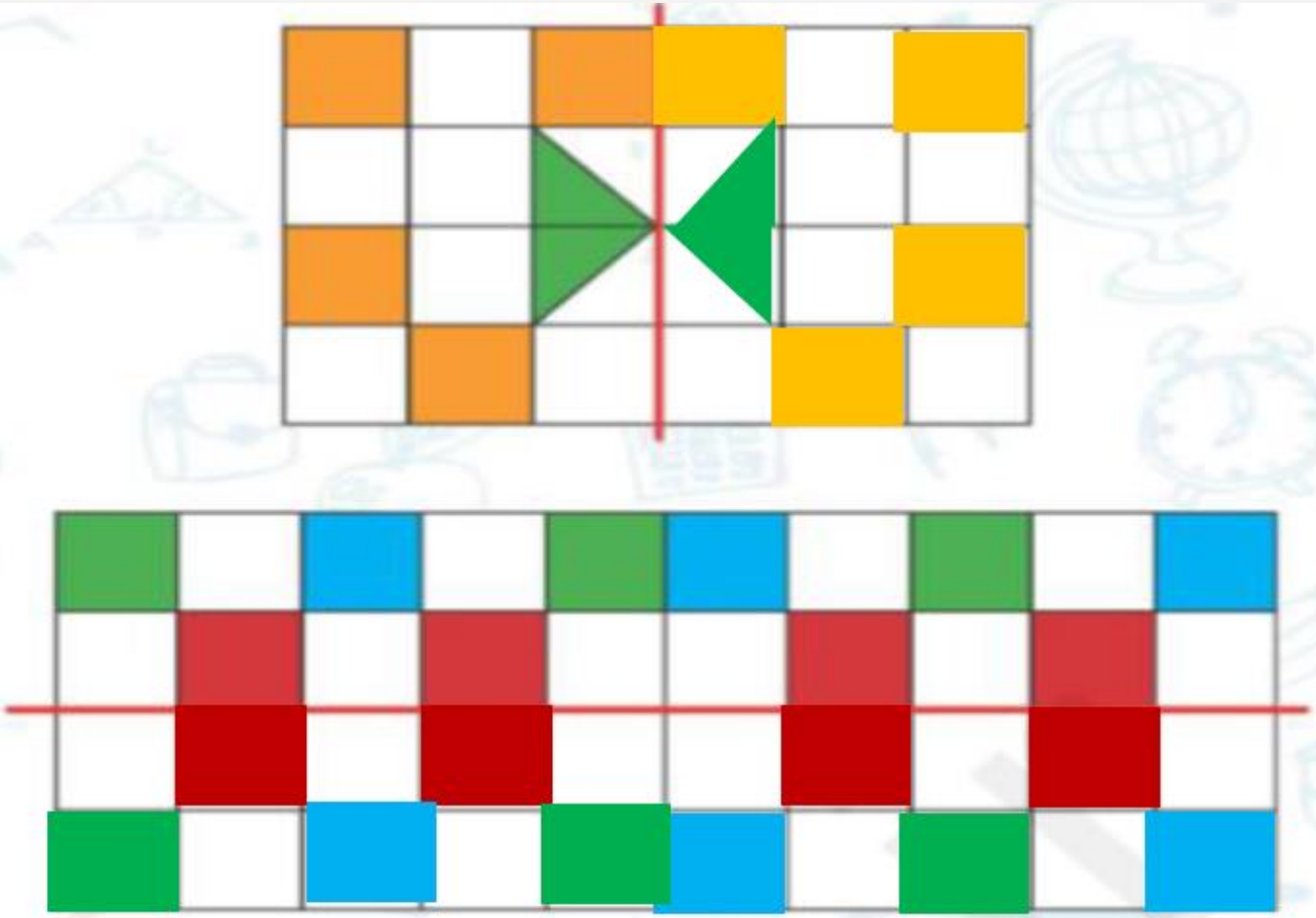

SLIDESMANIA.COM

GROUPS

پسر های خوبم
روز خوبی
داشته باشید.
صدیقی

SLIDESMANIA.COM