علوی

ریاضی

فصل سوم

ساعت

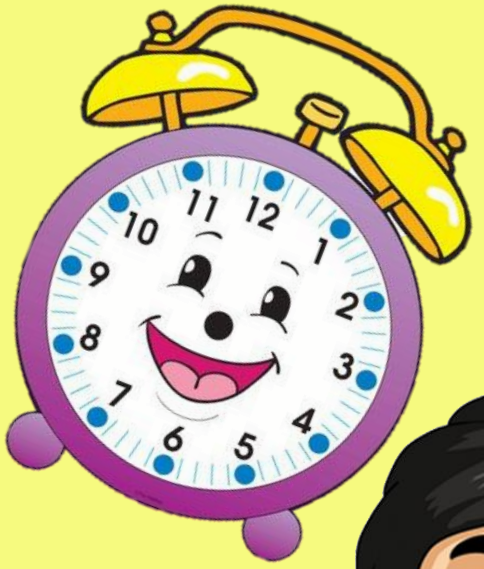

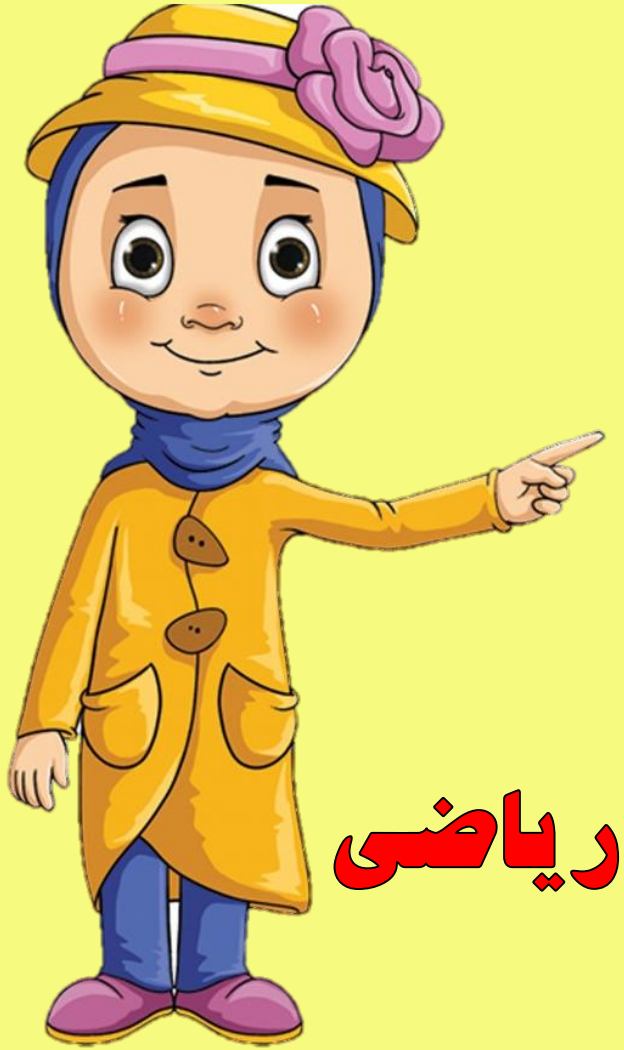

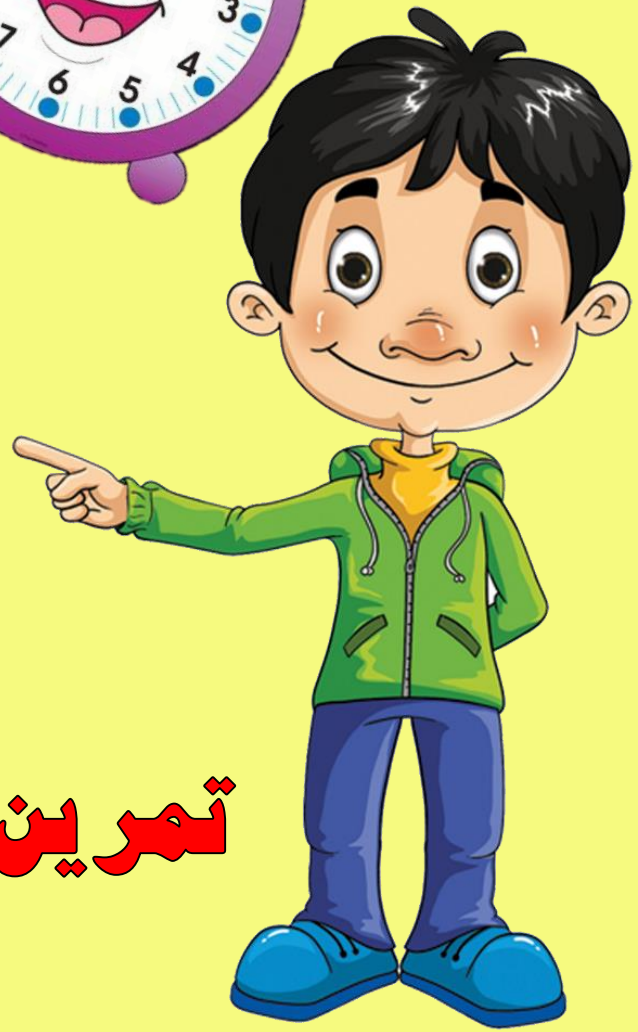

تمرین های صفحه ۹۰ و ۹۱ کتاب کار ریاضی

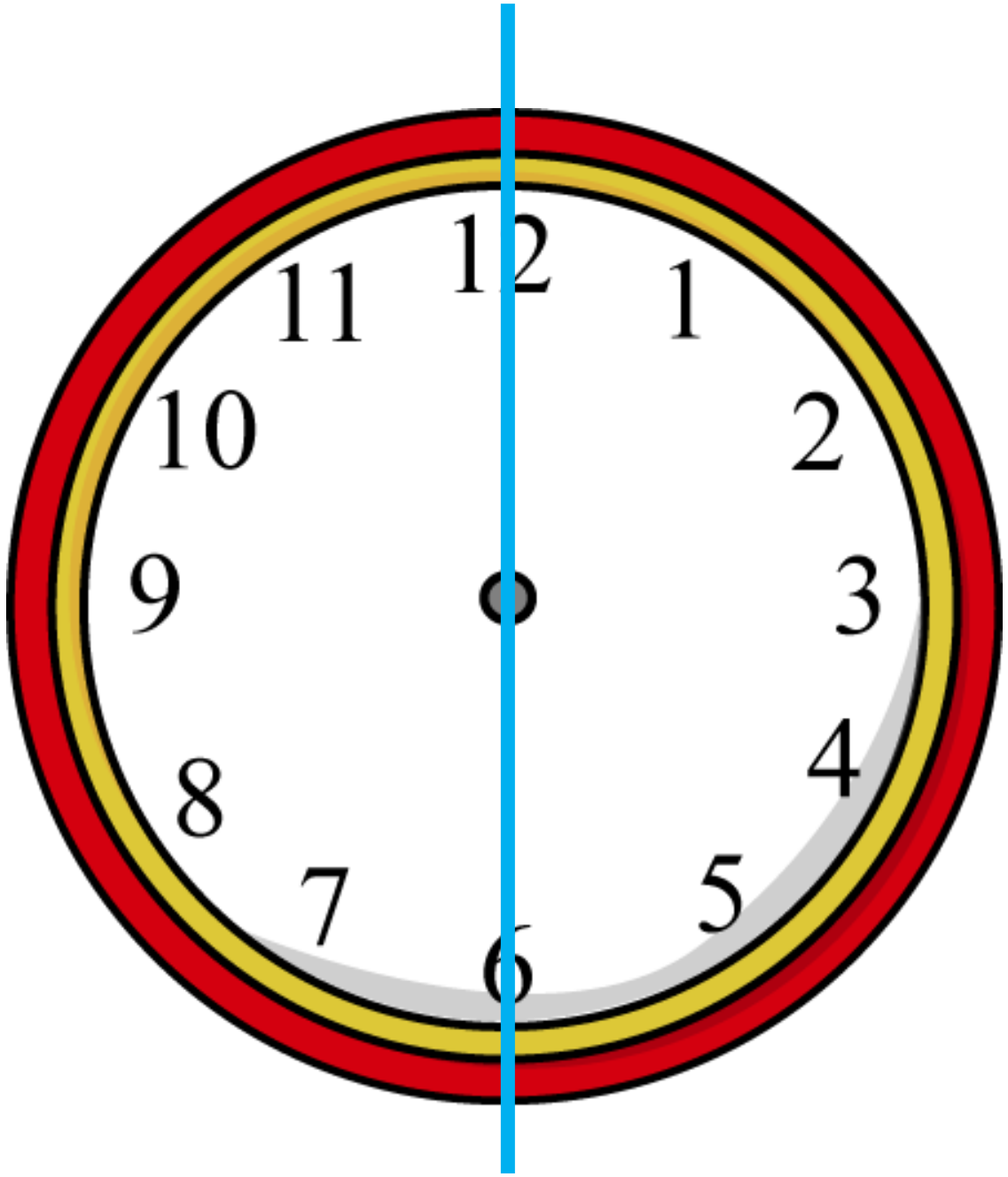
12
1
2
3
4
5
6
7
8
9
10
11

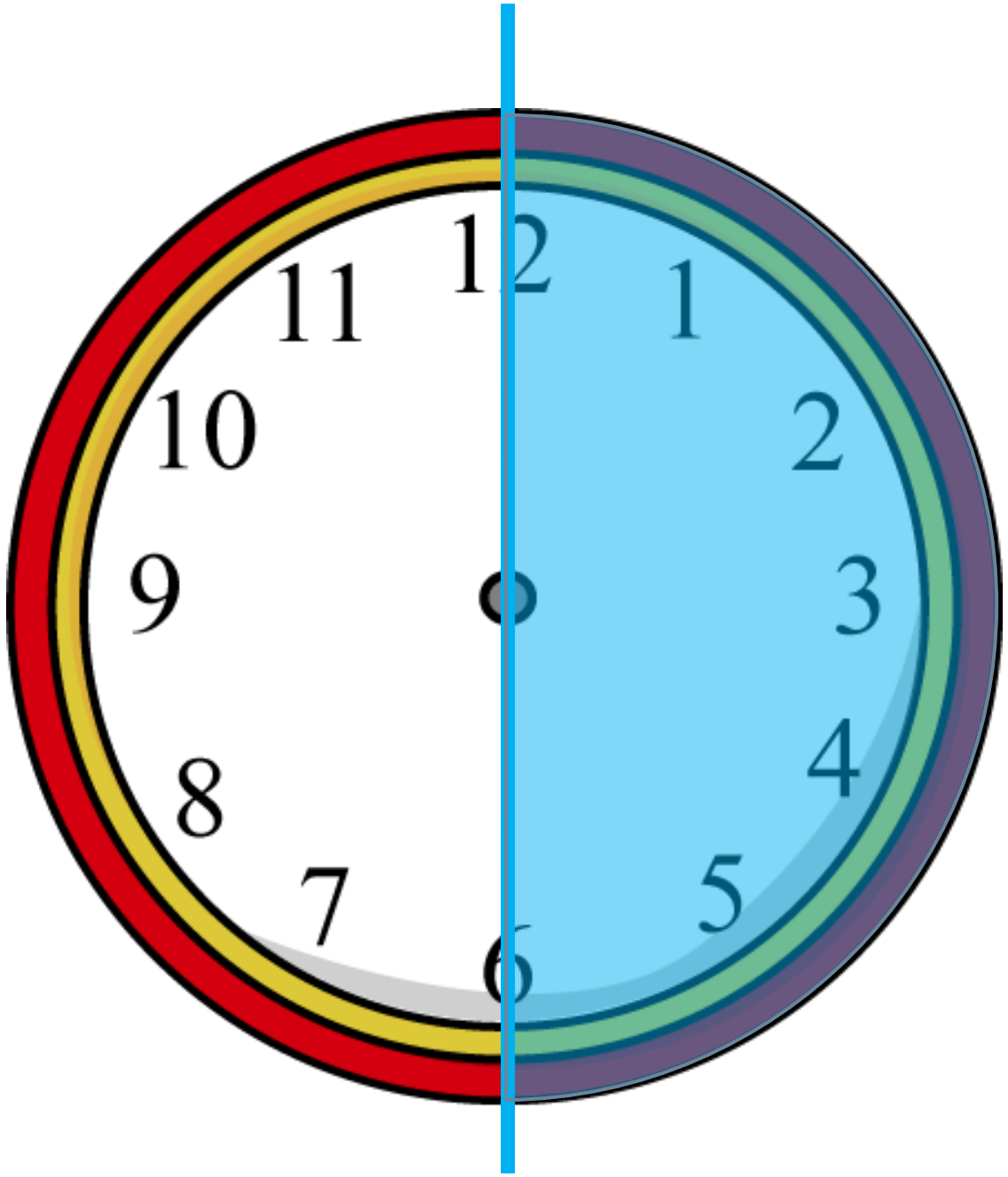
12
1
2
3
4
5
6
7
8
9
10
11

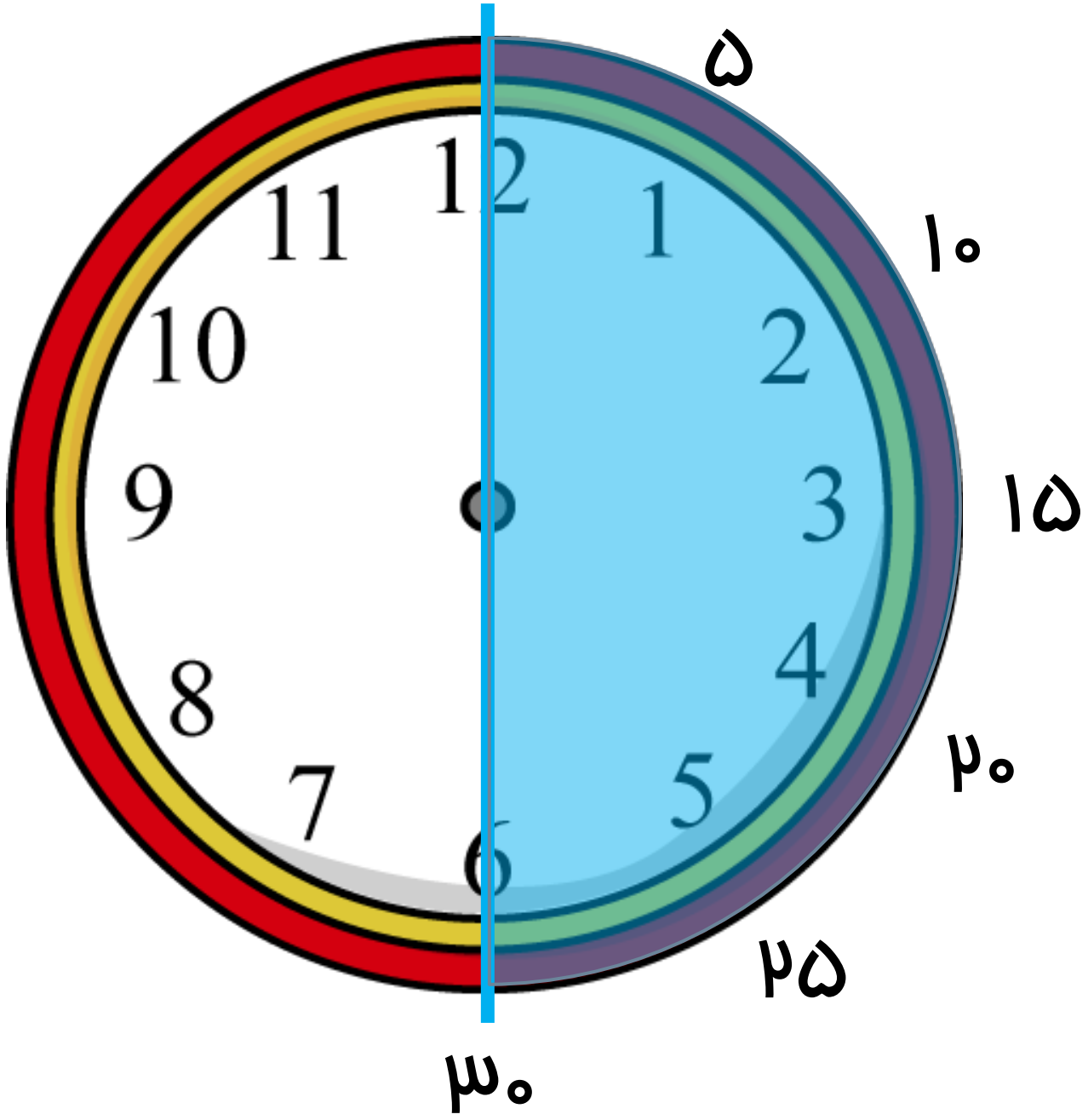
۵
۱۰
۱۵
۲۰
۲۵
۳۰
12
1
2
3
4
5
6
7
8
9
10
11

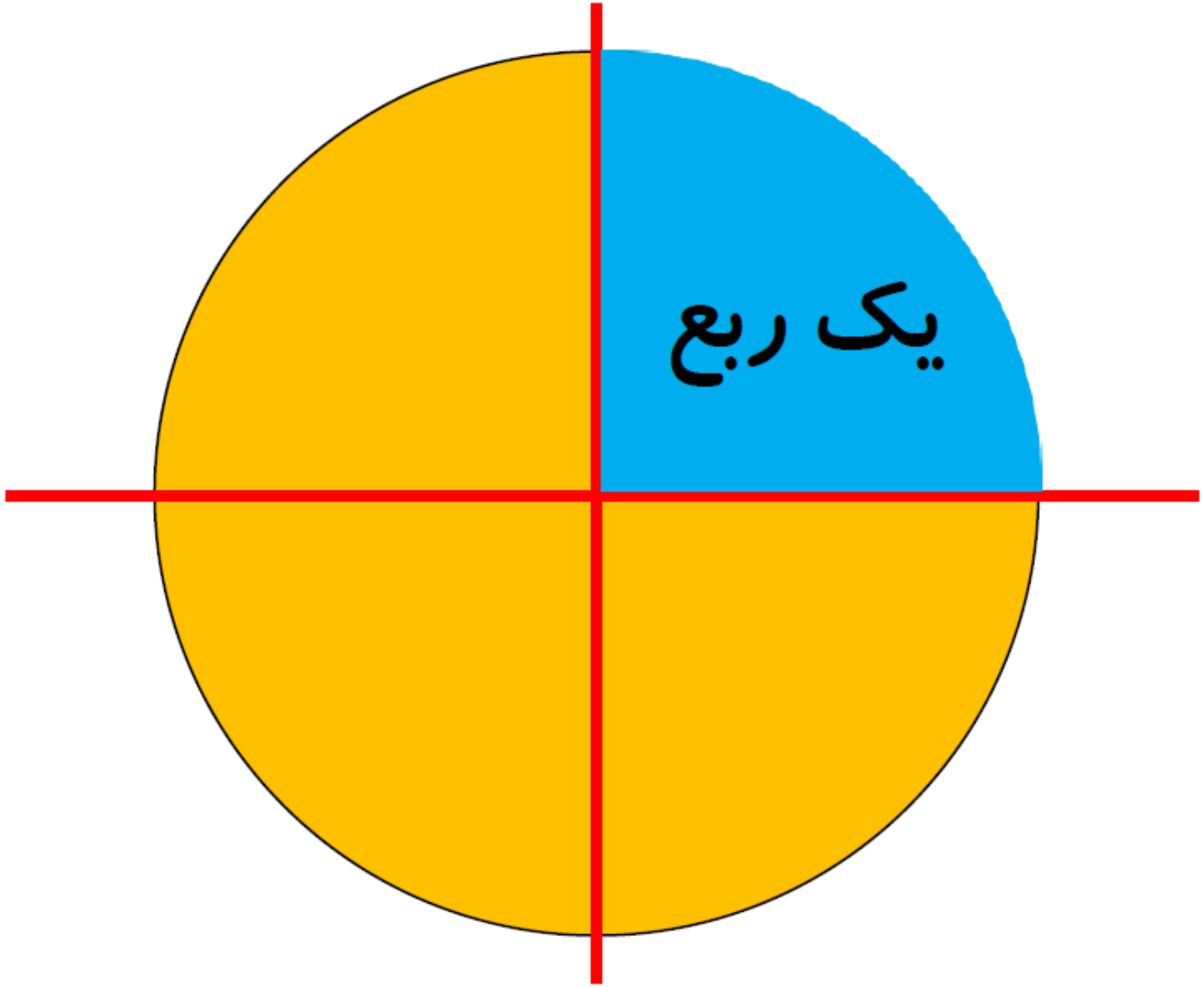
یک ربع

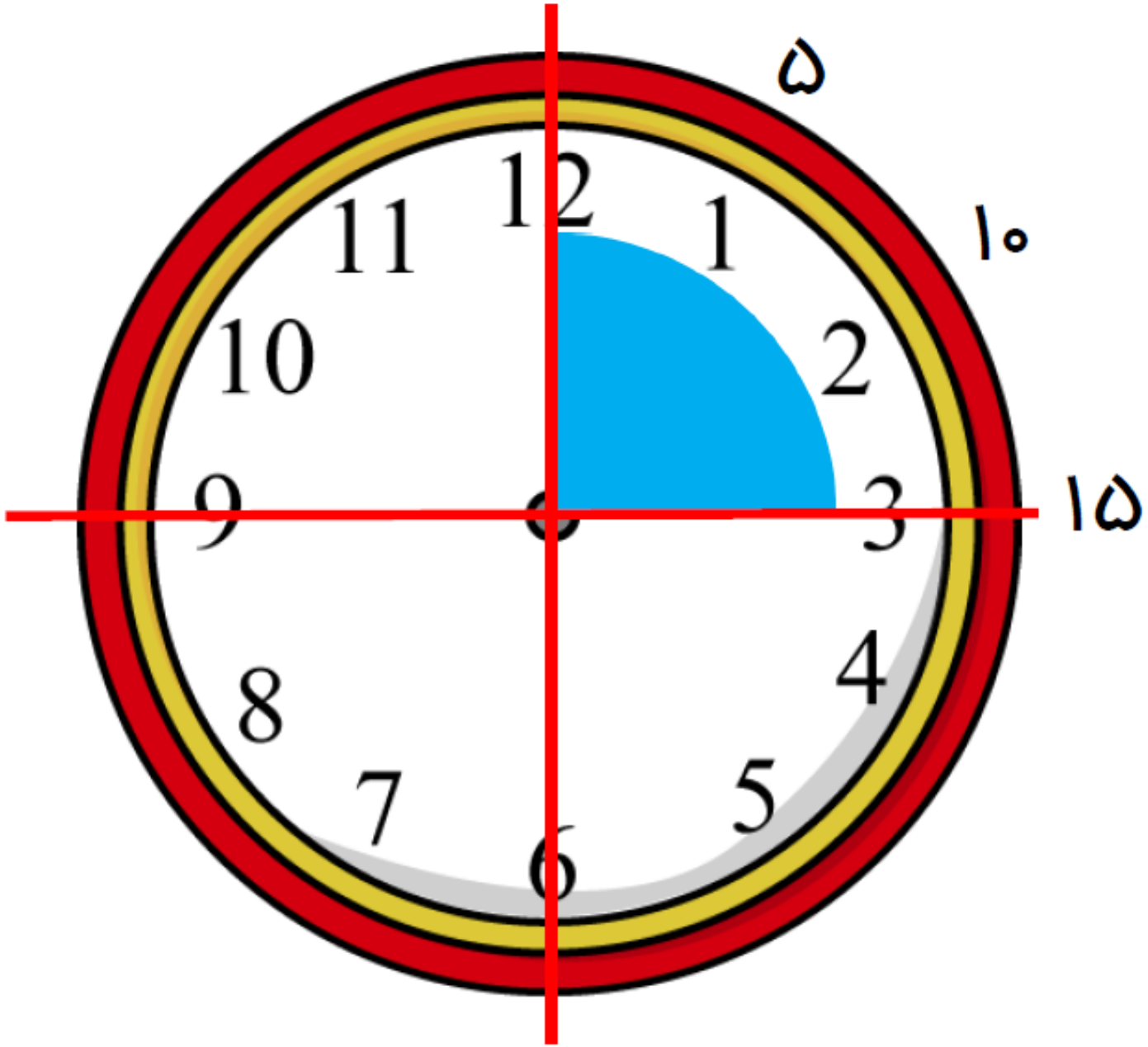
۵
۱۰
۱۵
12
1
2
3
4
5
6
7
8
9
10
11

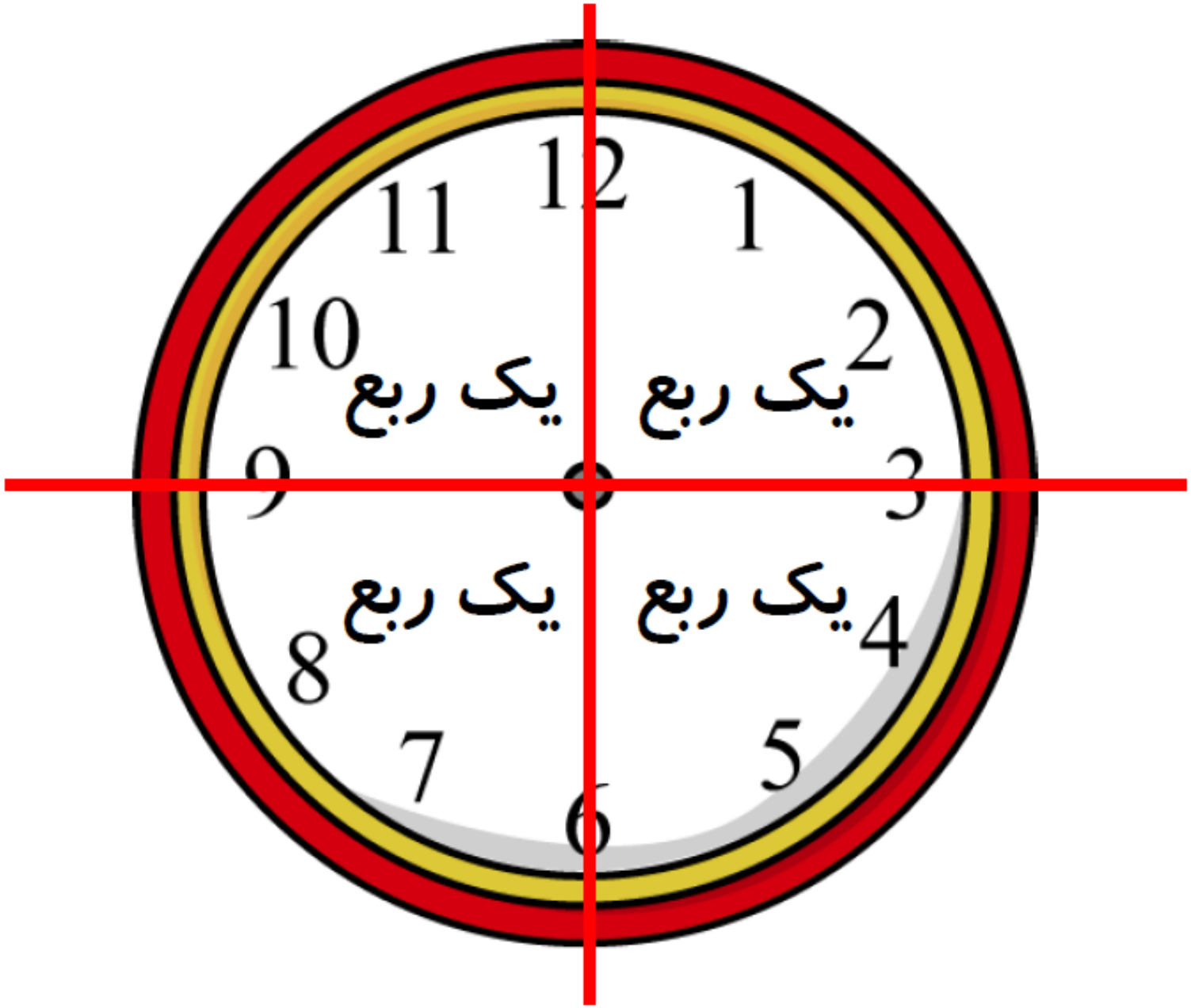
12
1
2
3
4
5
6
7
8
9
10
11
یک ربع
یک ربع
یک ربع
یک ربع

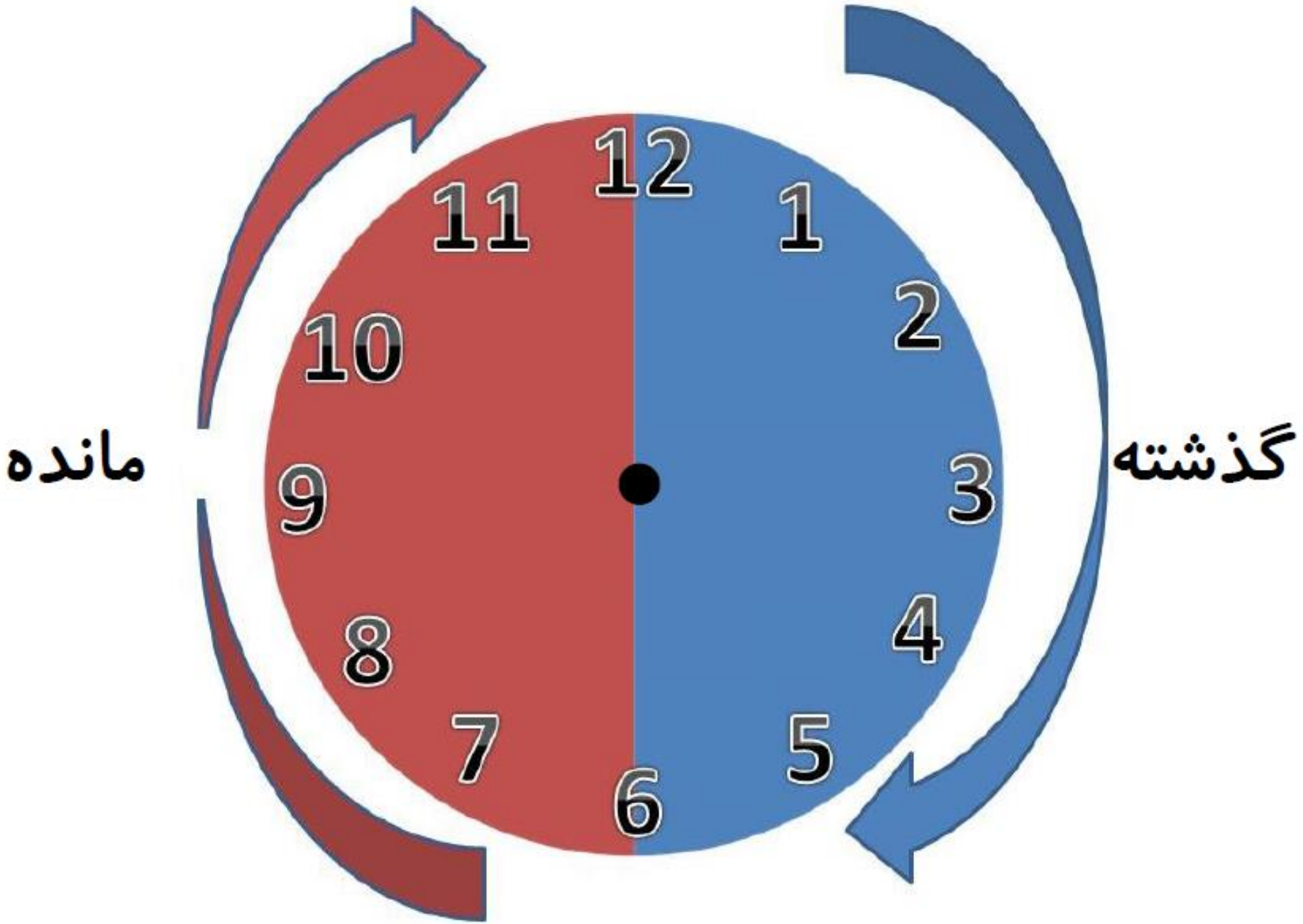
12
1
2
3
4
5
6
7
8
9
10
11
گذشته
مانده

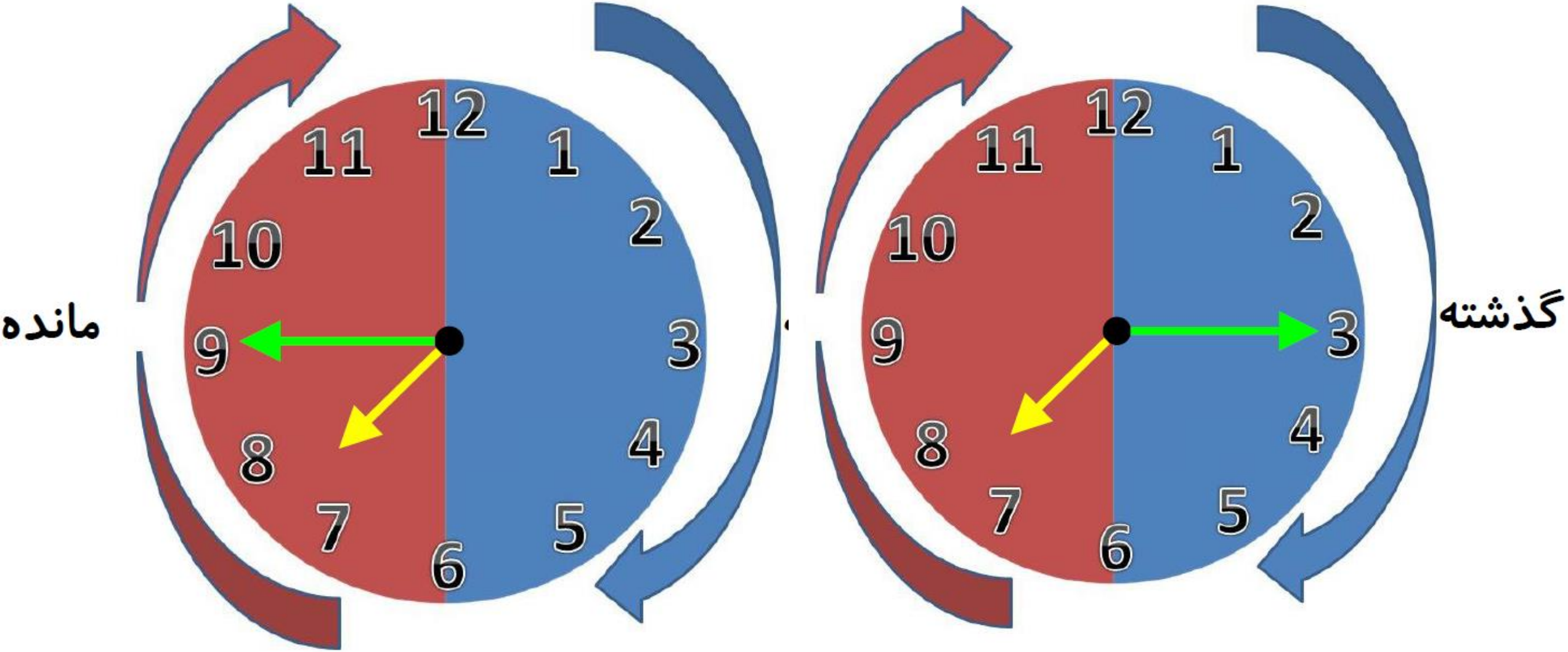
گذشته
12
1
2
3
4
5
6
7
8
9
10
11
مانده
12
1
2
3
4
5
6
7
8
9
10
11

۱) ساعت ۳۰ : ۵ دقیقه است ، ۲ ساعت بعد از آن چه ساعتی است؟

۲) ساعت ۳۰ : ۸ دقیقه است ، ۱ ساعت بعد از آن چه ساعتی است؟

۲) ساعت ۳۰ : ۲ دقیقه است ، ۶ ساعت بعد از آن چه ساعتی است؟

۱) ساعت ۳۰ : ۵ دقیقه است ، ۲ ساعت بعد از آن چه ساعتی است؟

۵ + ۲ = ۷

ساعت ۲۰ : ۷ است.

۲) ساعت ۳۰ : ۸ دقیقه است ، ۱ ساعت بعد از آن چه ساعتی است؟

۸ + ۱ = ۹

ساعت ۳۰ : ۹ است.

۲) ساعت ۳۰ : ۲ دقیقه است ، ۶ ساعت بعد از آن چه ساعتی است؟

۲ + ۶ = ۸

ساعت ۳۰ : ۸ است.

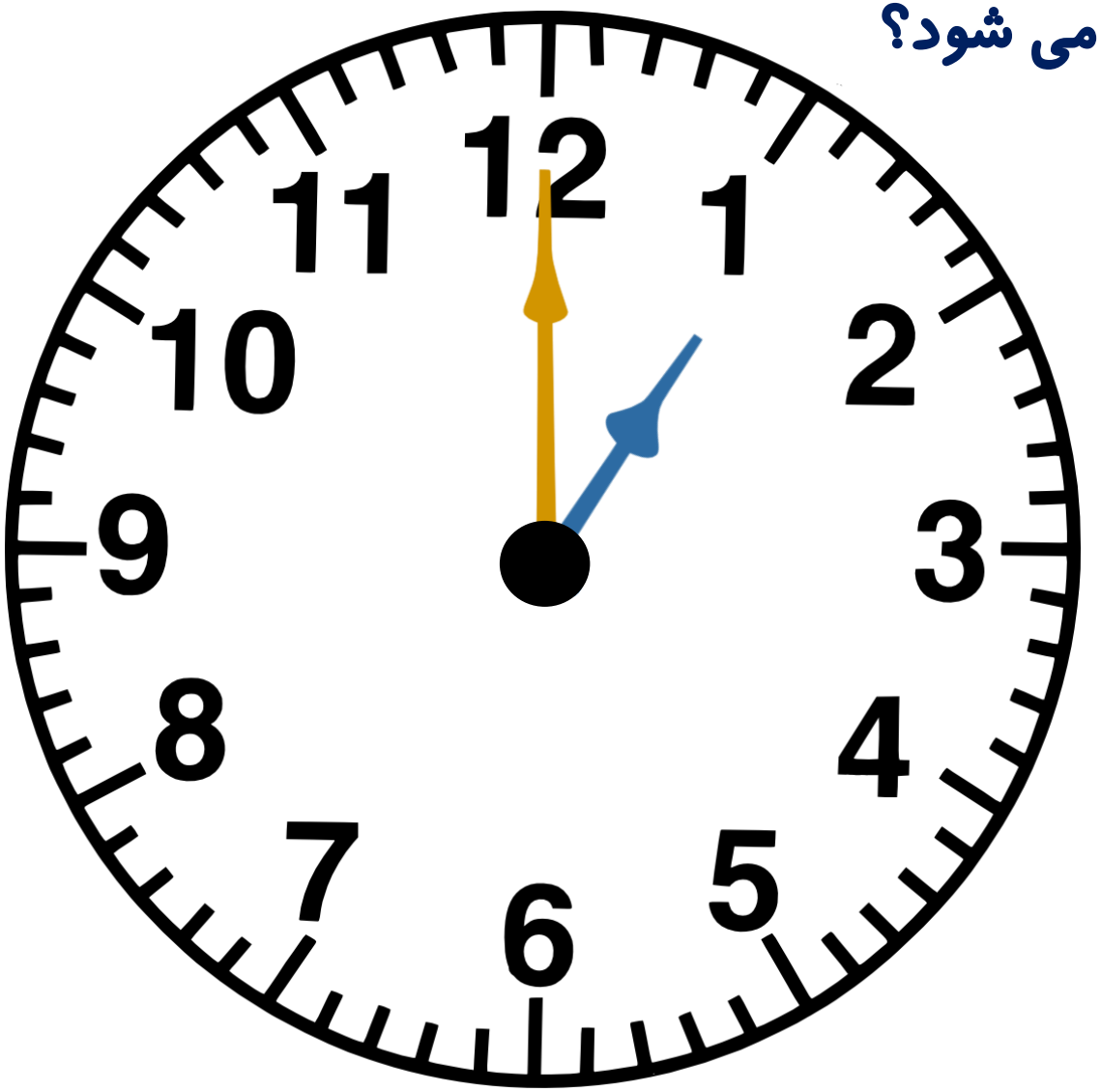

❖ ساعت ۱:۰۰ است ، ۳۰ دقیقه بعد از آن چه ساعتی می شود؟

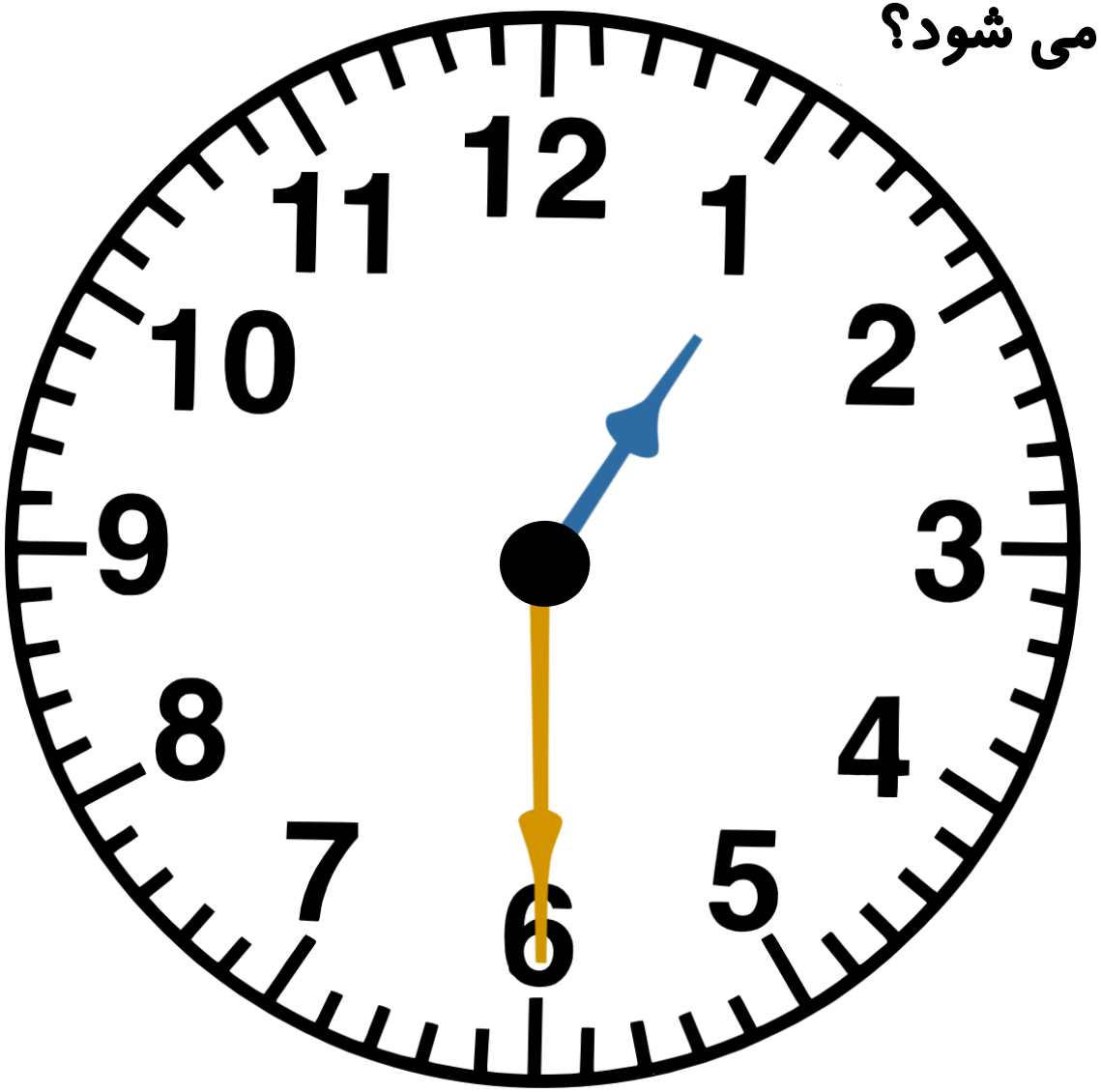

❖ ساعت ۱:۰۰ است ، ۳۰ دقیقه بعد از آن چه ساعتی می شود؟

❖ ساعت ۱:۳۰ دقیقه می شود.

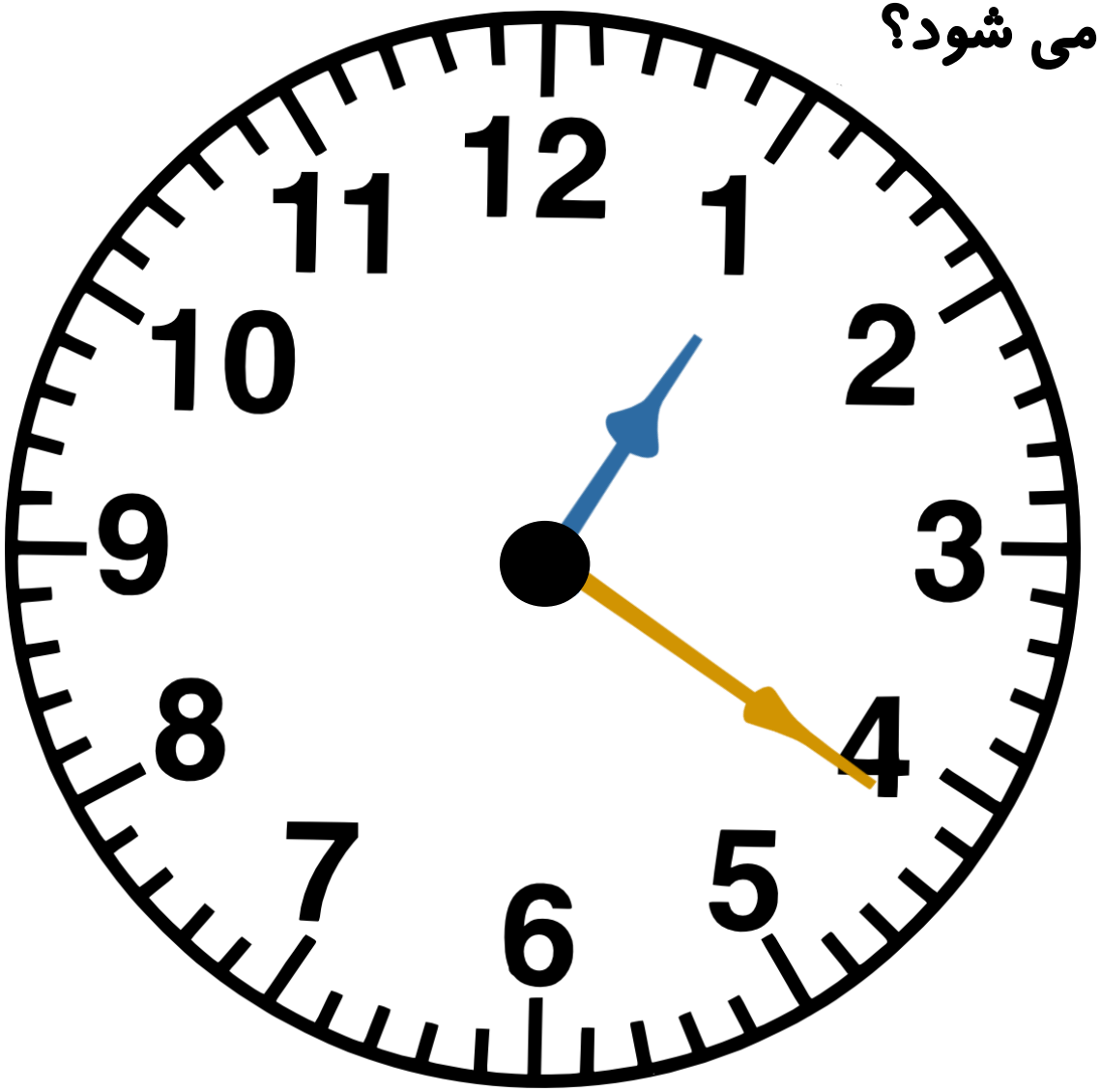

❖ ساعت ۱:۲۰ است ، ۱۵ دقیقه بعد از آن چه ساعتی می شود؟

❖ ساعت ۱:۲۰ است ، ۱۵ دقیقه بعد از آن چه ساعتی می شود؟

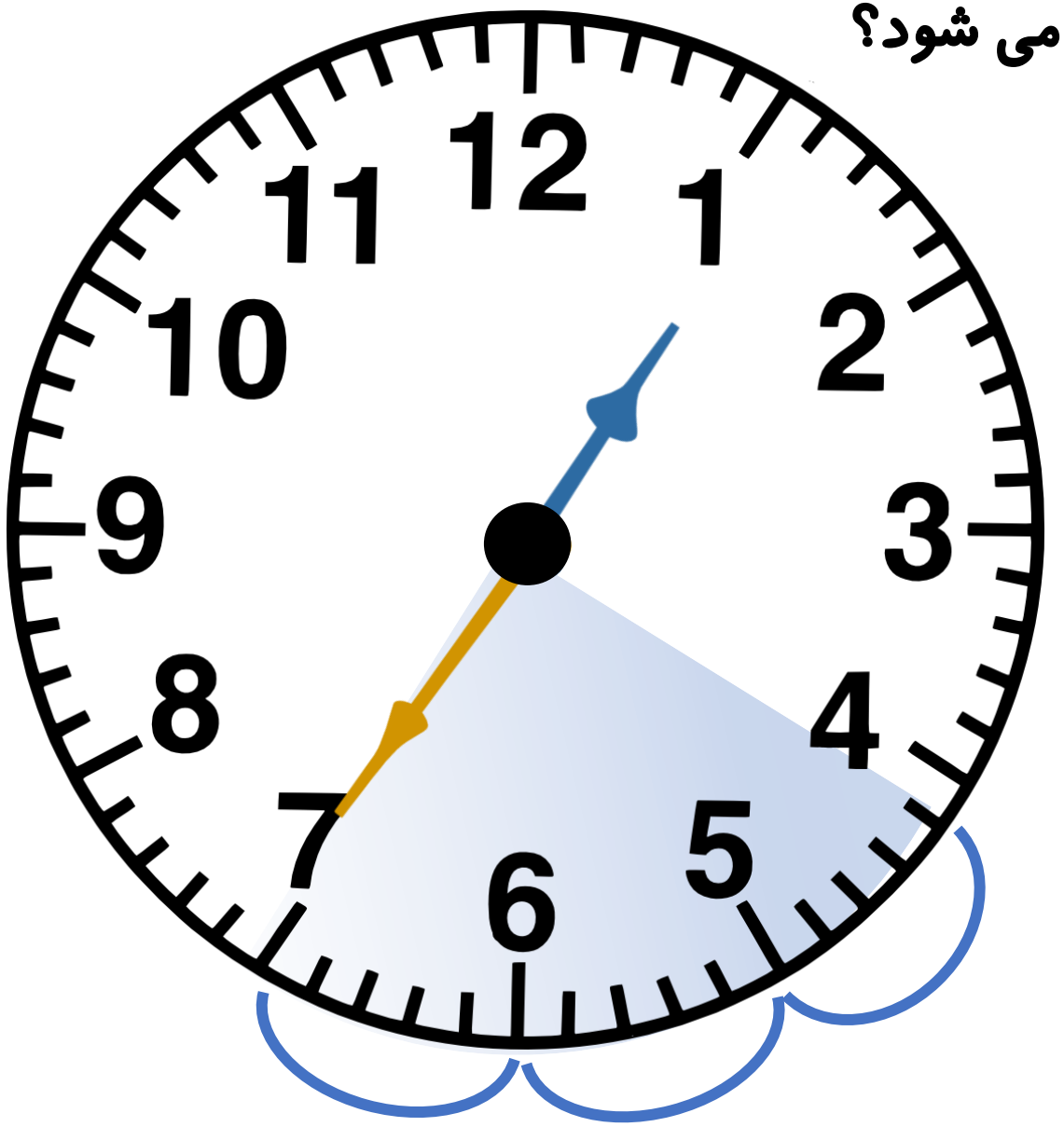

برای به دست آوردن زمان باید به اندازه ۱۵ دقیقه ۵ تا ۵ تا بعد از ساعت ۱: ۲۰ دقیقه را بشماریم.

ساعت ۱:۳۵ است.

۲ پاسخ صحیح را به گزینه‌های سمت راست وصل کن.

۲۰ دقیقه بعد از ساعت ۳:۱۰ دقیقه	۱۰ بسته‌ی ده‌تایی
۷۰+۳۰	۳:۳۰ دقیقه
۳۰ دقیقه بعد از ساعت ۷	۷:۳۰ دقیقه
۱۰ سکّه‌ی ۱۰ ریالی	۱۰۰ ریال

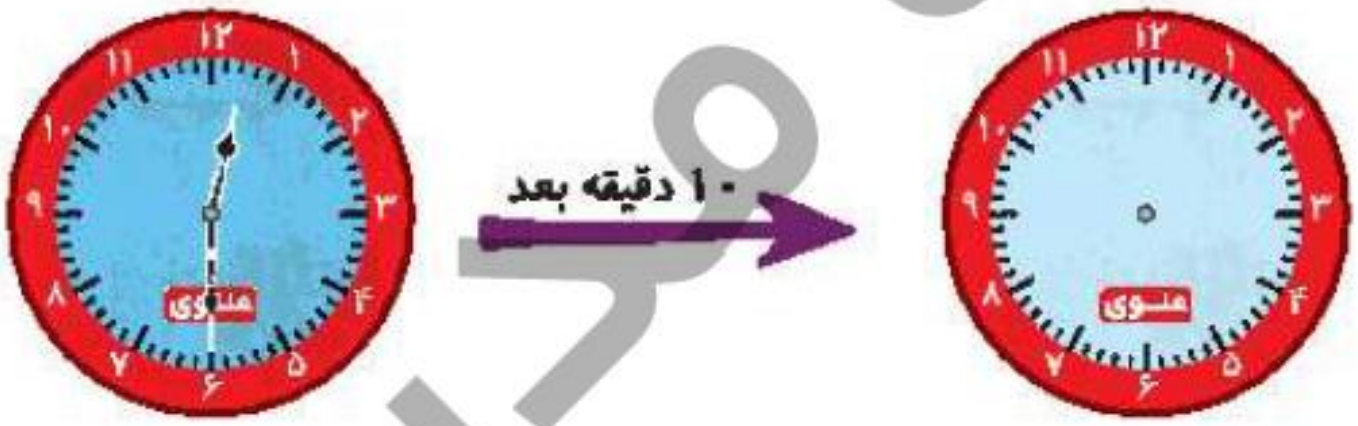

۳ به اندازه‌ی زمان خواسته شده، عقربه‌های ساعت را تغییر بده و در ساعت (۲) عقربه بکش. سپس زمان را زیر آن بنویس.

..... : .....
(۱)

..... : .....
(۲)

نسخه مدرس

۲ پاسخ صحیح را به گزینه‌های سمت راست وصل کن.

۲۰ دقیقه بعد از ساعت ۳:۱۰ دقیقه	۱۰ بسته‌ی ده‌تایی
۷۰+۳۰	۳:۳۰ دقیقه
۳۰ دقیقه بعد از ساعت ۷	۷:۳۰ دقیقه
۱۰ سکه‌ی ۱۰ ریالی	۱۰۰ ریال

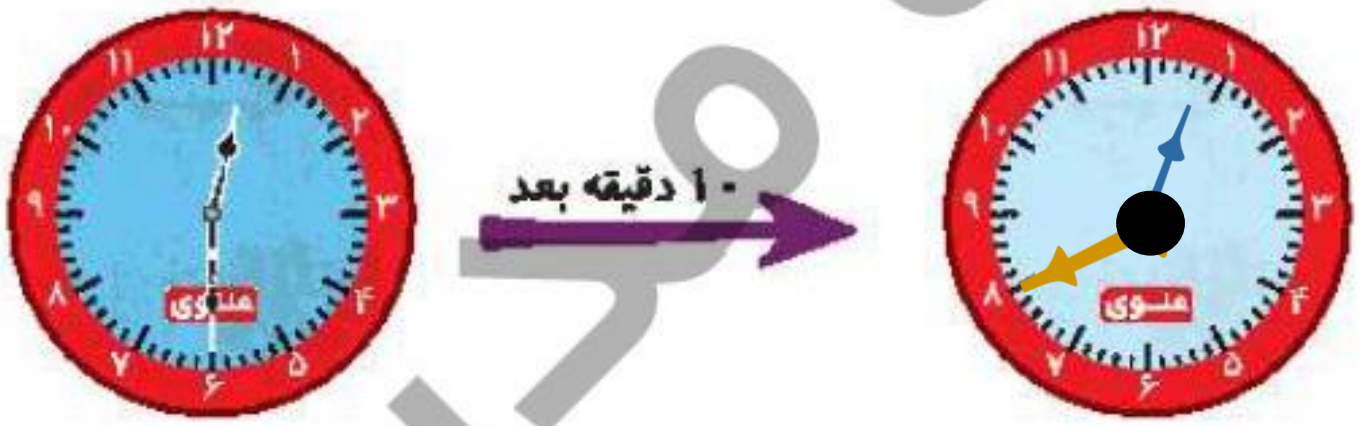

۳ به اندازه‌ی زمان خواسته شده، عقربه‌های ساعت را تغییر بده و در ساعت (۲) عقربه بکش. سپس زمان را زیر آن بنویس.

۱۲:۳۰ ..... (۱)

۱۲:۴۰ ..... (۲)

نسخه مدرس

۳ زمان را تغییر بده و برای ساعت (۲) عقربه بکش، سپس زمان آن را بنویس.

الف:

(۱)

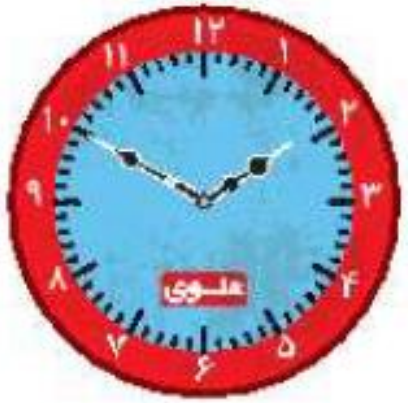

..... : .....

۵ دقیقه بعد

(۲)

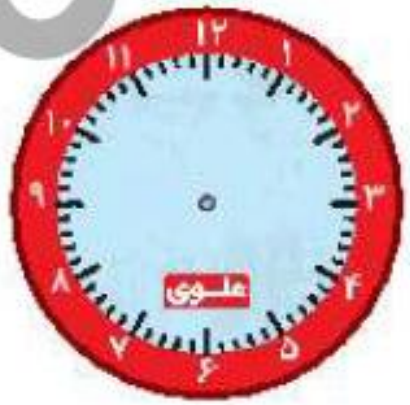

..... : .....

ب:

(۱)

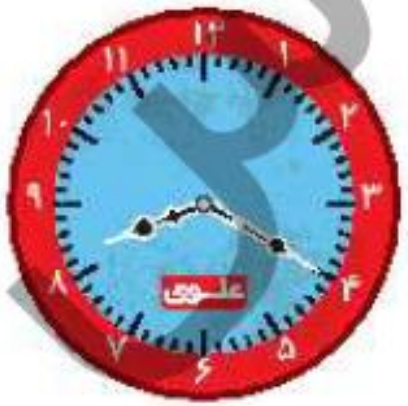

..... : .....

۴۰ دقیقه بعد

(۲)

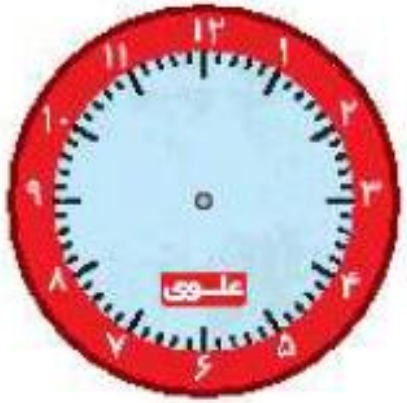

..... : .....

۳ زمان را تغییر بده و برای ساعت (۲) عقربه بکش، سپس زمان آن را بنویس.

الف:

(۱)

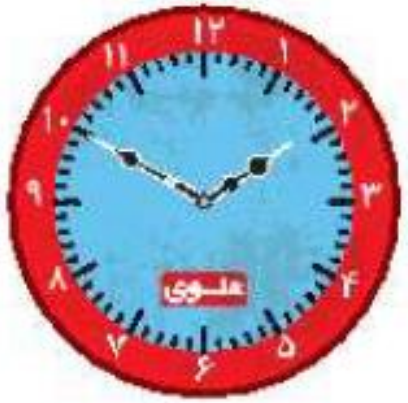

۱ : ۵۰

۵ دقیقه بعد

(۲)

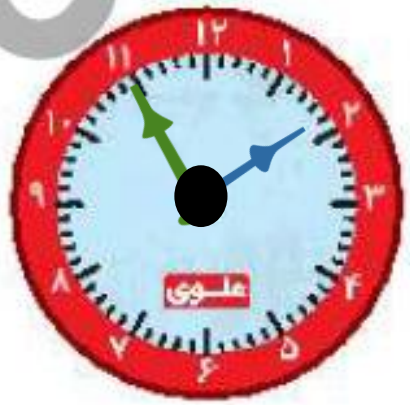

۱ : ۵۵

ب:

(۱)

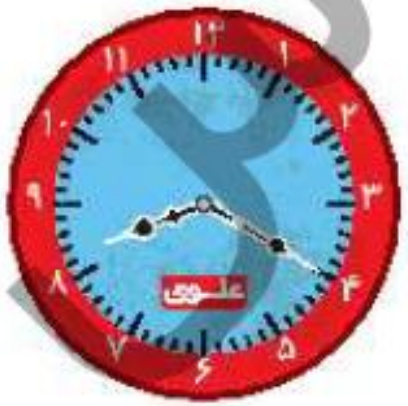

۸ : ۲۰

۴۰ دقیقه بعد

(۲)

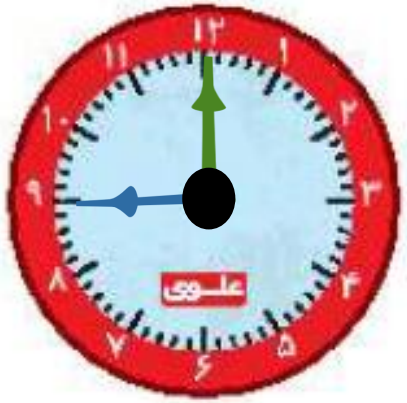

۹ : ۰۰

فعالیت کلاسی

۱ جلهای خالی را با کلمات و اعداد مناسب پر کن.

الف: یک بسته ۱۰۰ تایی= ..... ده‌تایی= ..... یکی

ب: ۵۰ سکّه‌ی ۱ ریالی= ..... سکّه‌ی ۱۰ ریالی

پ: ۲۰ سکّه‌ی ۱ ریالی= ..... سکّه ۱۰ ریالی

ت: ۱۰۰ سکّه‌ی ۱ ریالی= ..... سکّه‌ی ۵۰ ریالی

فعالیت کلاسی

۱ جلهای خالی را با کلمات و اعداد مناسب پر کن.

الف: یک بسته ۰۰ ۱ تایی= ...۱۰... ده‌تایی= ...۱۰۰... یکی

ب: ۵۰ سکّه‌ی ۱ ریالی= ...۵... سکّه‌ی ۱۰ ریالی

پ: ۳۰ سکّه‌ی ۱ ریالی= ...۳... سکّه ۱۰ ریالی

ت: ۱۰۰ سکّه‌ی ۱ ریالی= ...۲... سکّه‌ی ۵۰ ریالی