جای خالی را کامل کن.

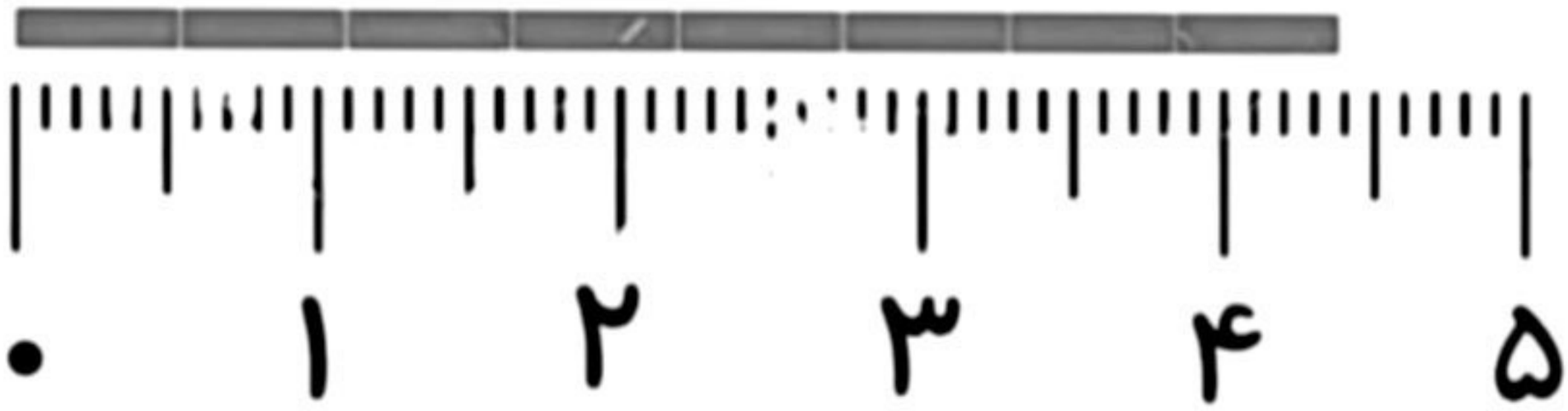

اندازه ی خط....سانتی متر و....قسمت از ۱۰ قسمت مساوی است.

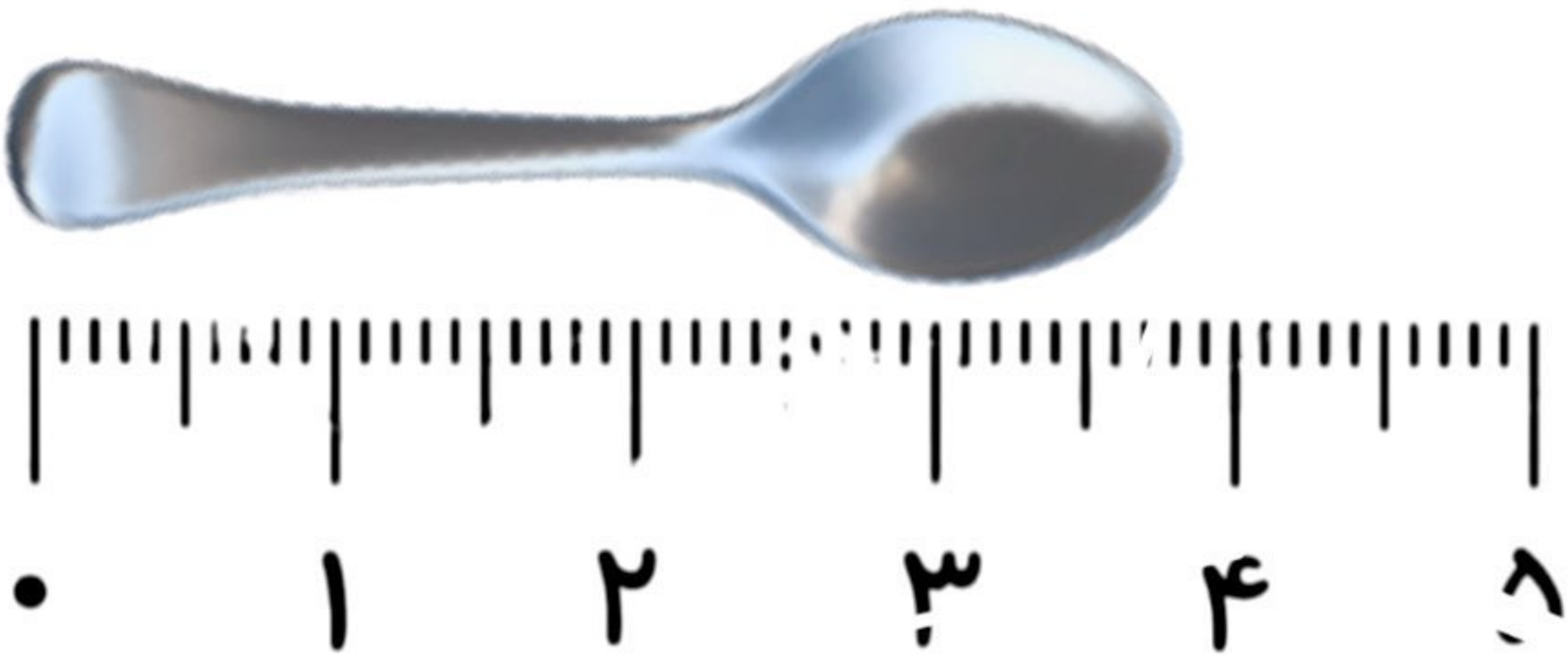

اندازه ی طول قاشق...سانتی متر و ....قسمت از ۱۰ قسمت کوچک است.

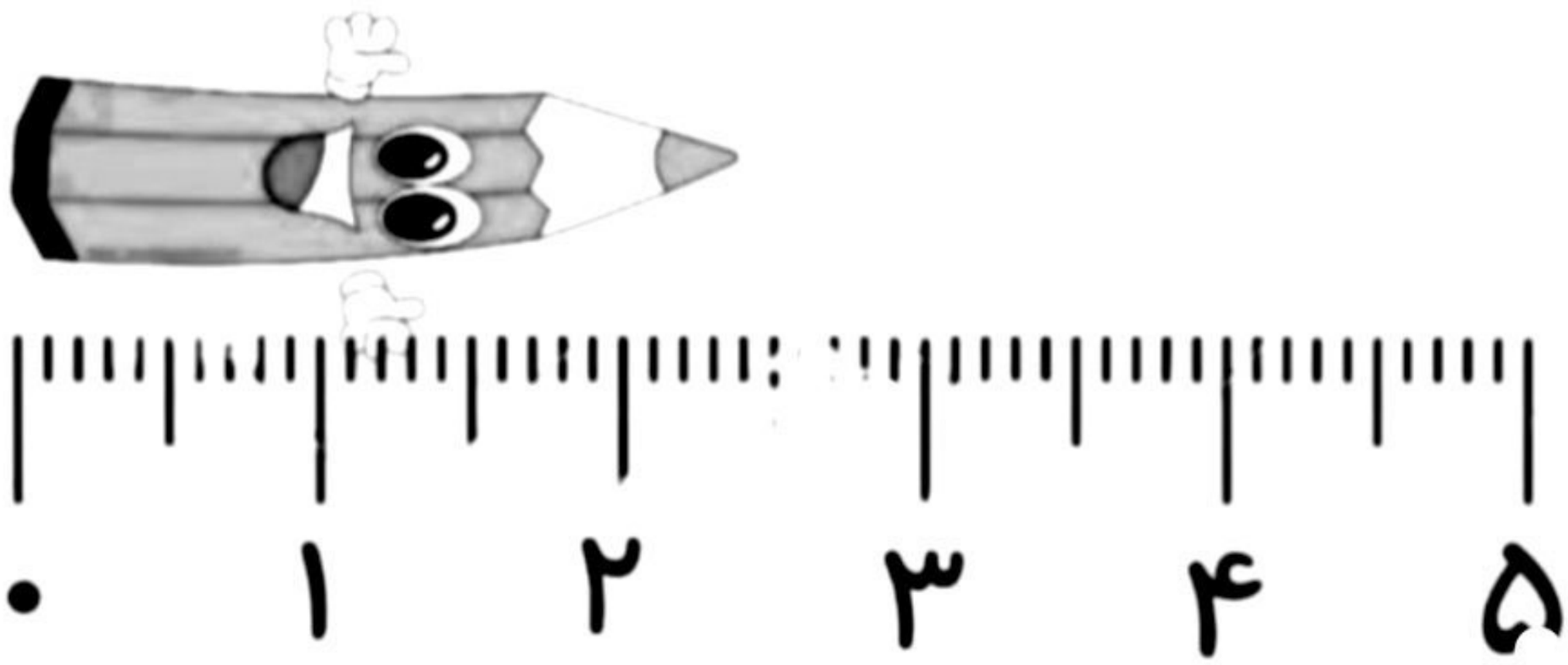

اندازه ی طول مداد...سانتی مترو...قسمت از ۱۰ قسمت کوچک است.

Scanned with CamScanner

چه کسری از شکل های زیر رنگ شده است؟

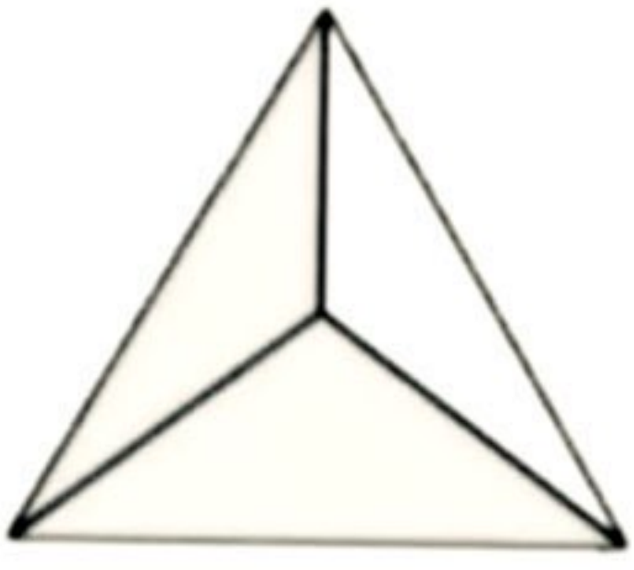

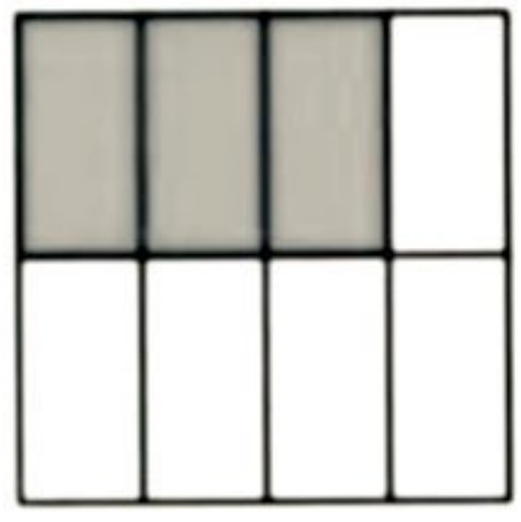

....قسمت از.....قسمت مساوی

....قسمت از ....قسمت مساوی

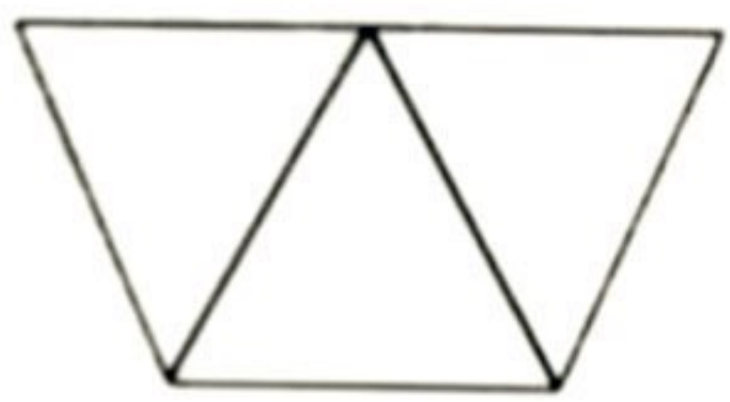

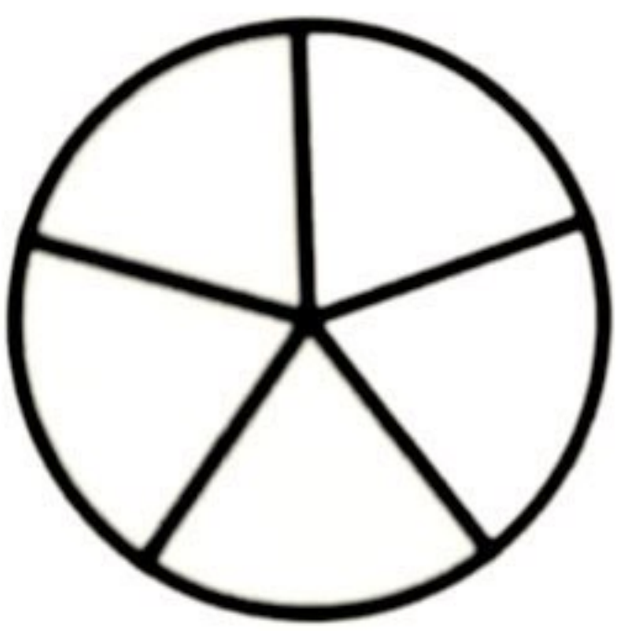

....قسمت از....قسمت مساوی

....قسمت از....قسمت مساوی

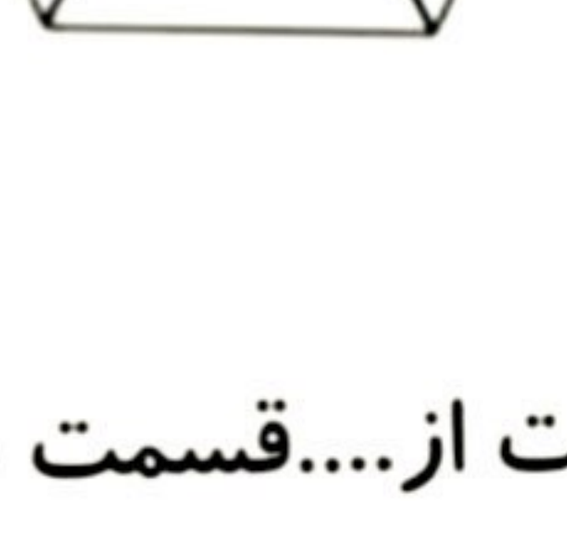

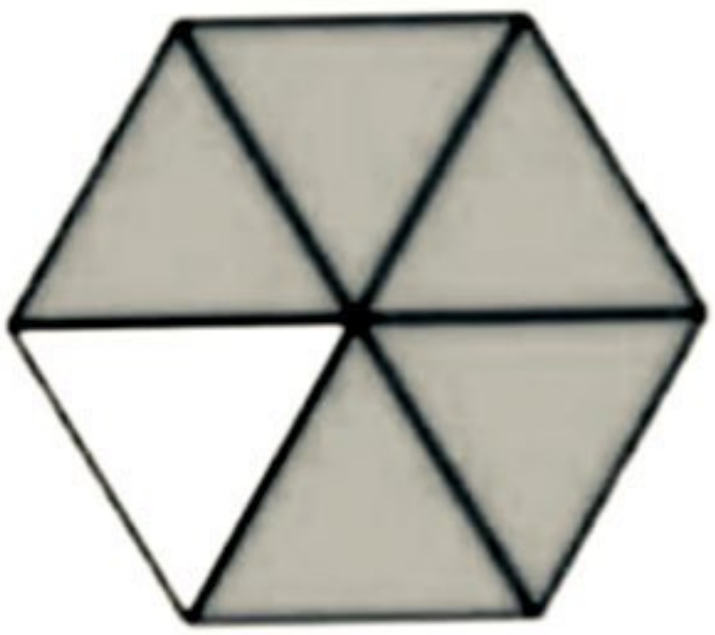

...قسمت از...قسمت مساوی

...قسمت از ...قسمت مساوی

Scanned with CamScanner