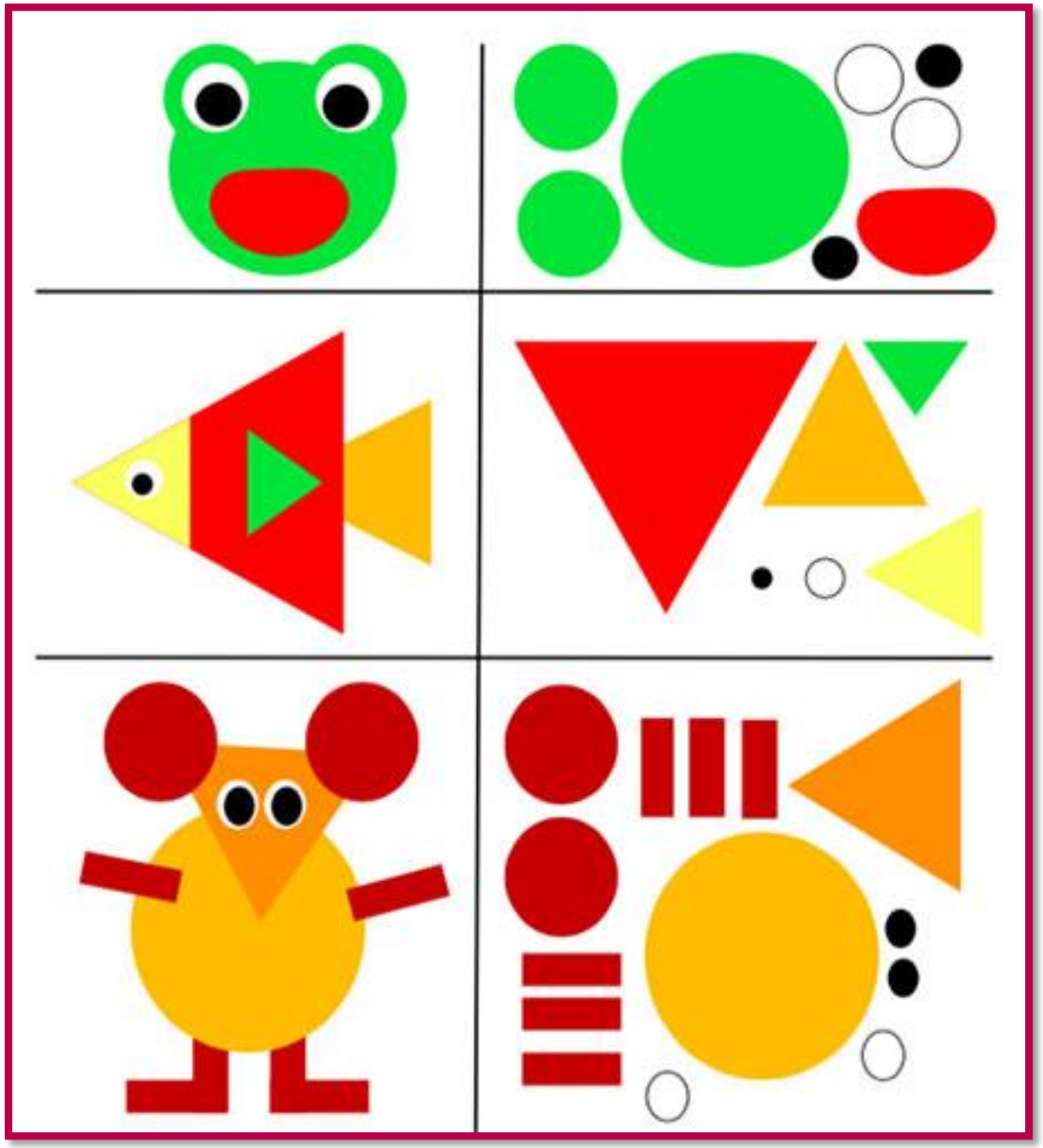

فصل سوم

یاد آوری اشکال هندسی

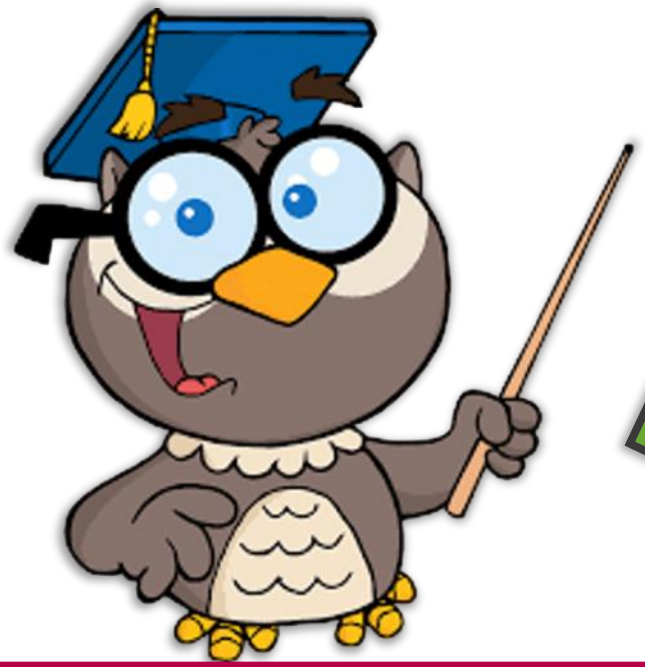

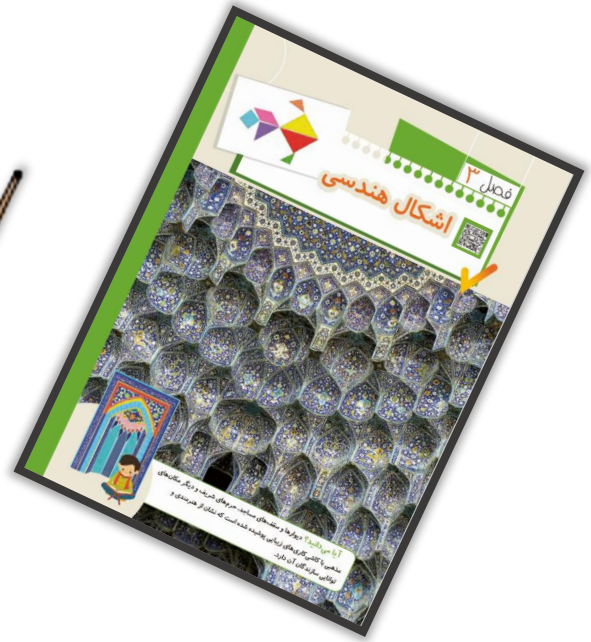

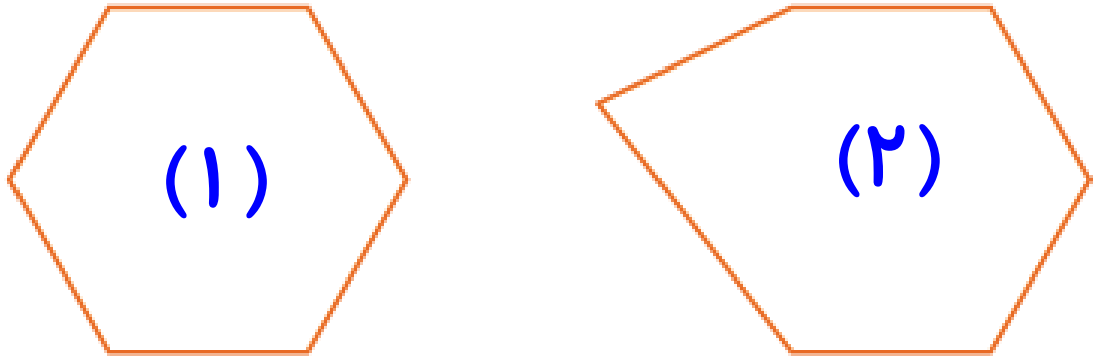

۱ــ دو شکل زیر چه تفاوت و شباهت‌هایی دارند؟

تفاوت : شماره ۱: همه ی ضلع ها برابر است.
شماره ۲ ضلع ها با هم برابر نیستند.

شباهت : هر دو ۶ ضلع و ۶ گوشه دارند.

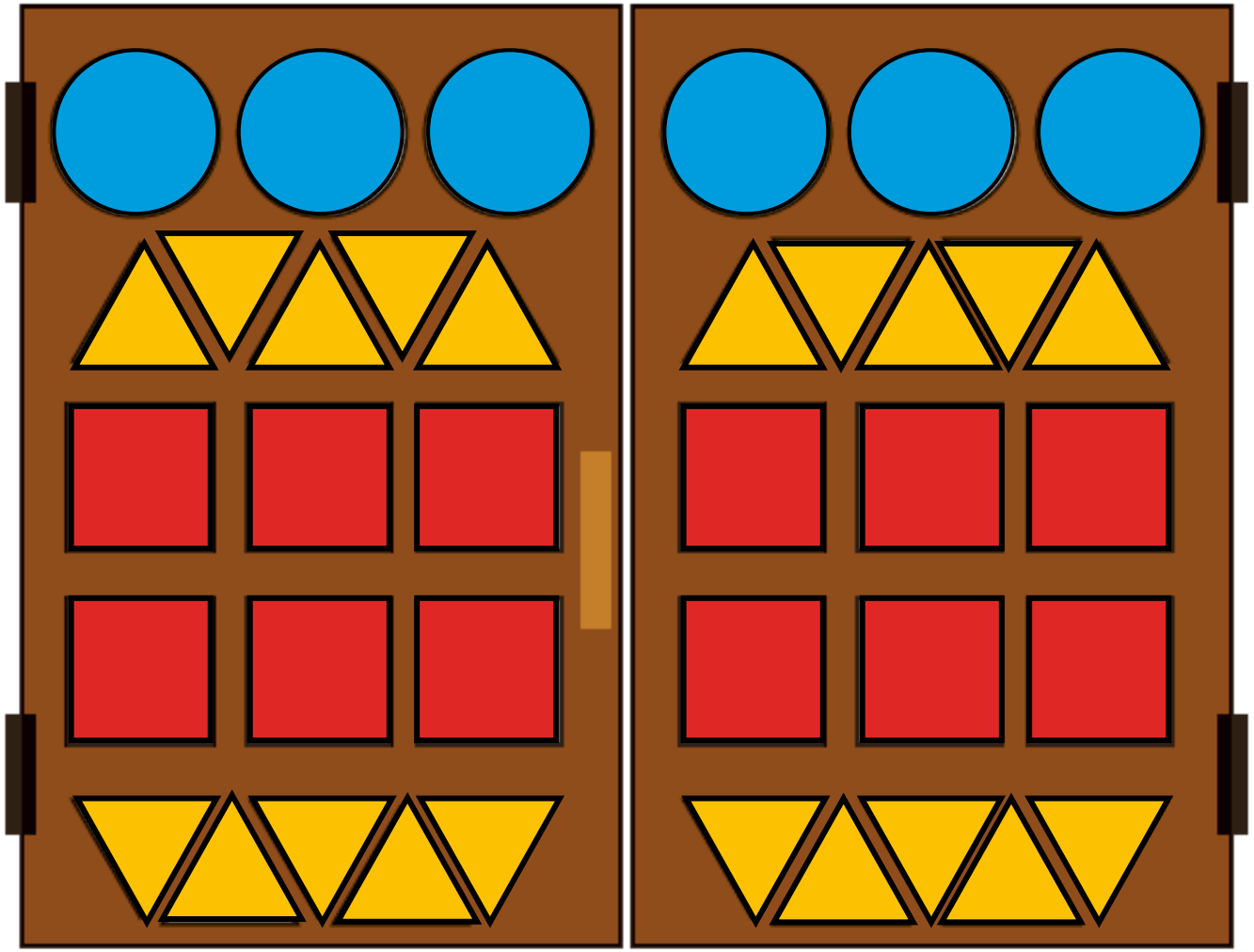

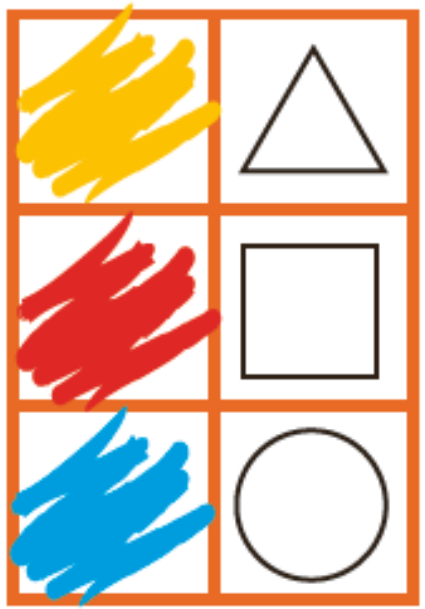

۲ــ با توجّه به جدول زیر شکل‌ها را رنگ کنید تا یک پنجره‌ی زیبا درست شود.

کامل کن

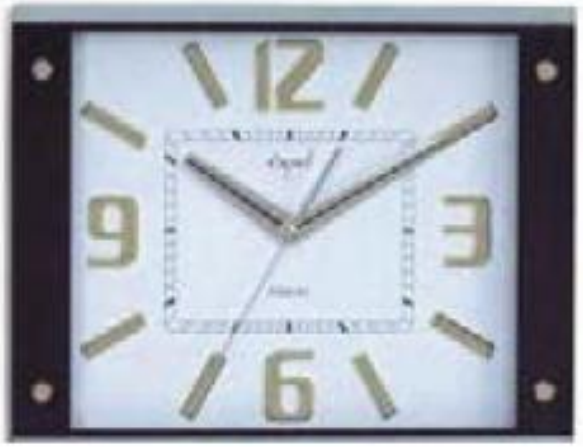

هر تصویر چه ساعتی را نشان می‌دهد؟

۱۰:۱۰

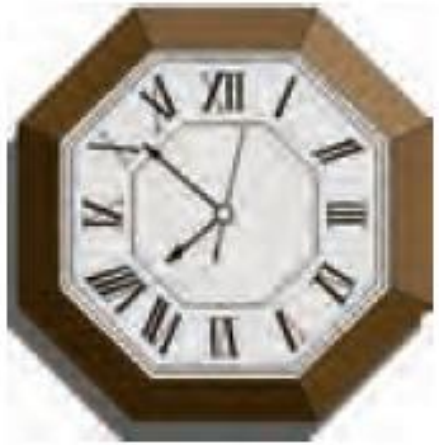

۰۷:۵۰

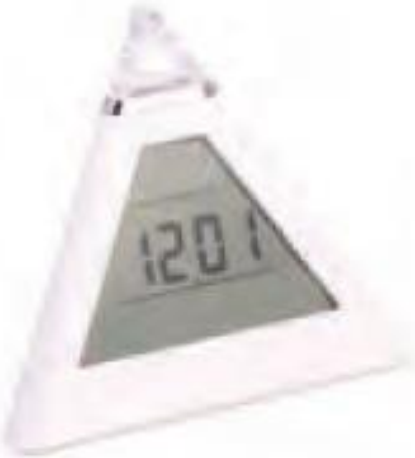

۱۲:۰۱

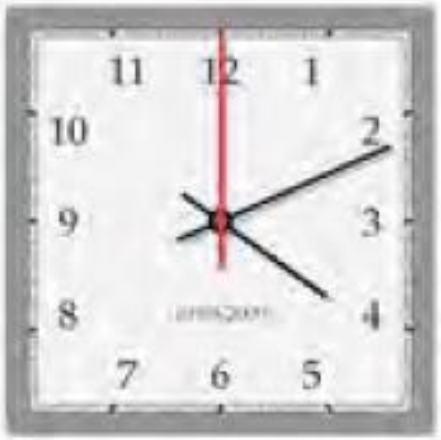

۰۴:۱۲