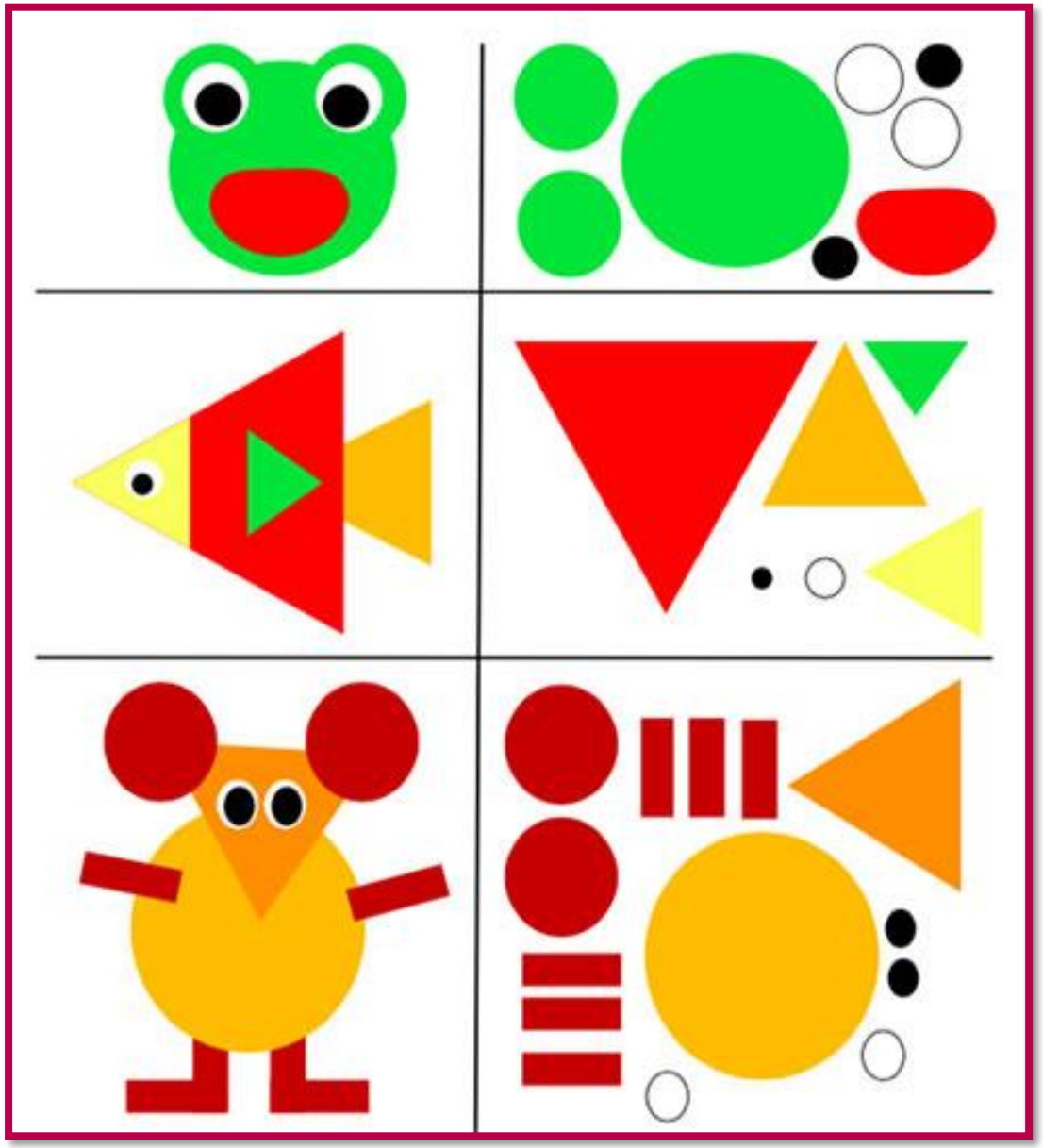

فصل سوم

تقارن

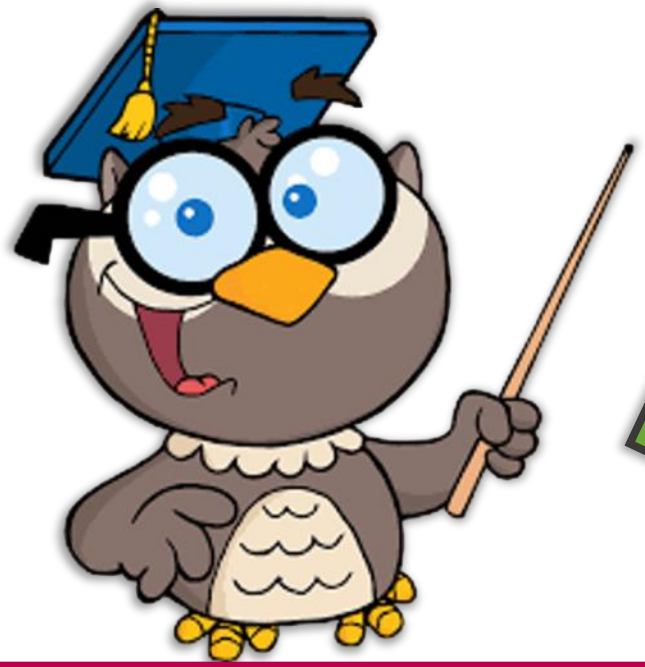

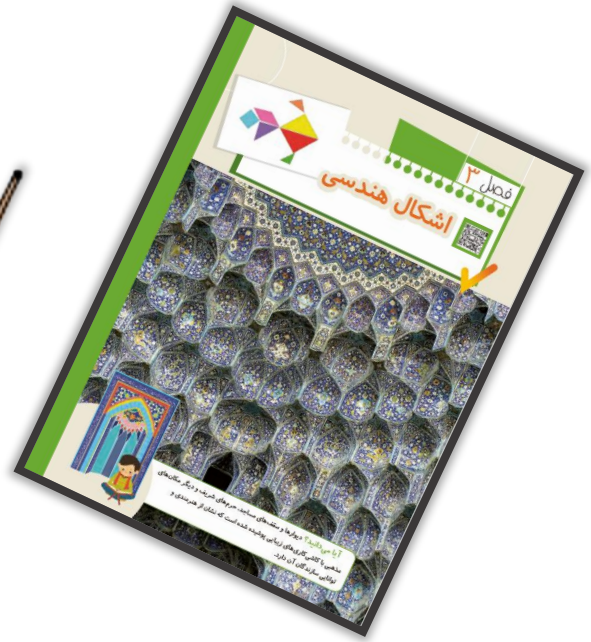

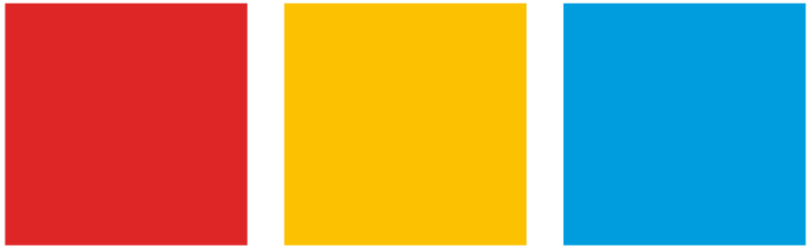

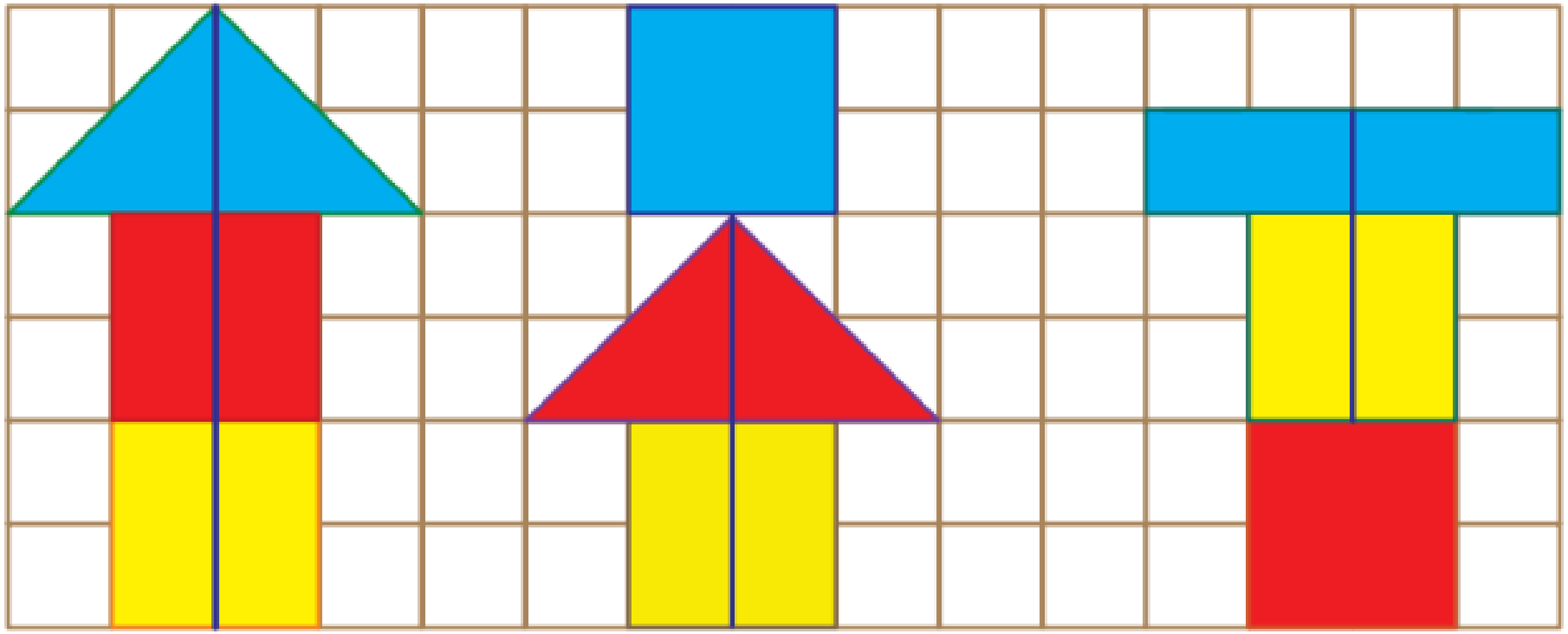

۱ــ ۳ مربّع بردارید. ۲ تا را به نیم مربّع (شکل‌های مختلف) تبدیل کنید. با استفاده از آن‌ها، شکل‌های مختلف بسازید. به کمک صفحه‌ی شطرنجی زیر، شکلی را که ساختید، مانند نمونه مشخّص کنید.

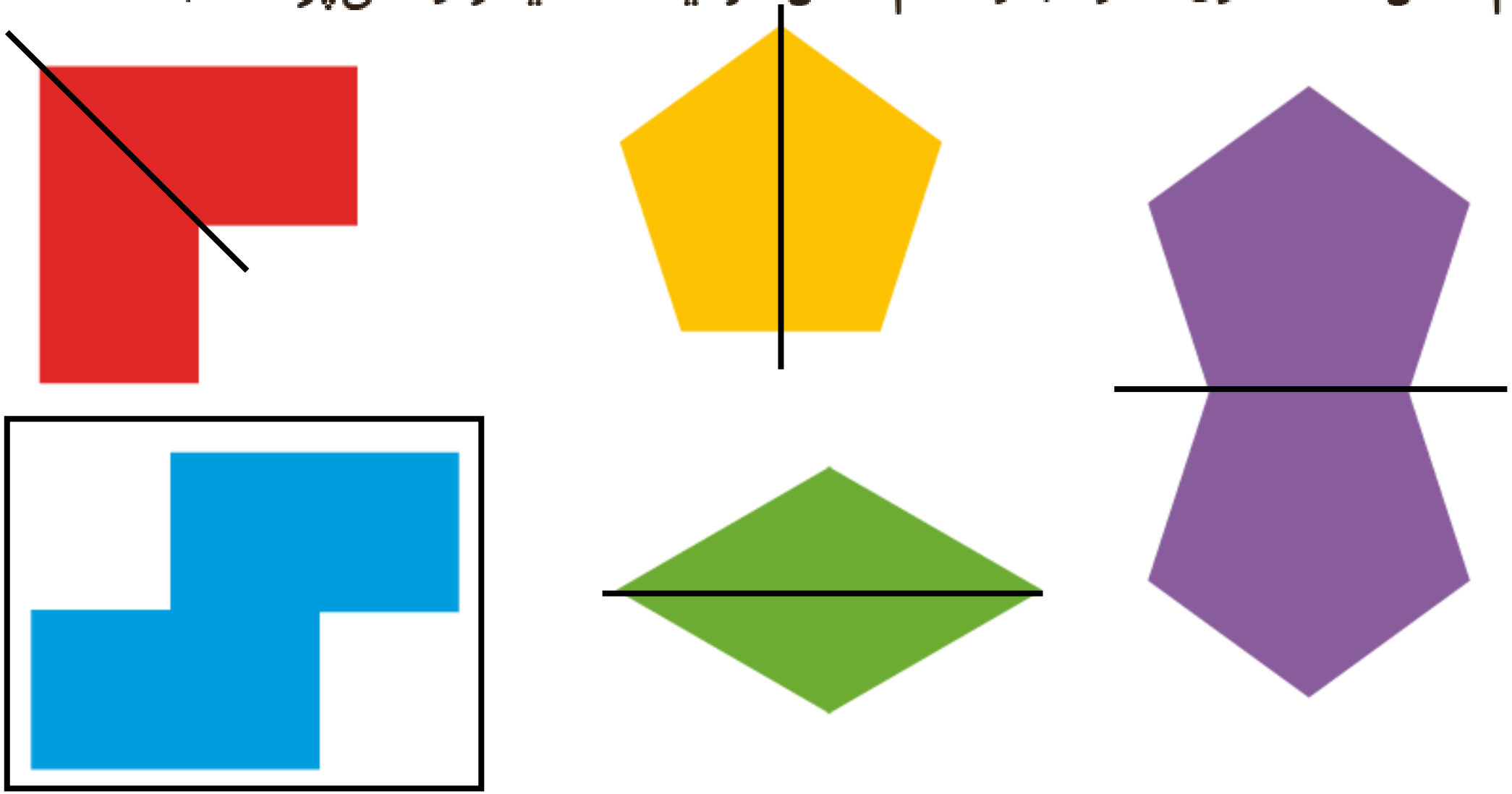

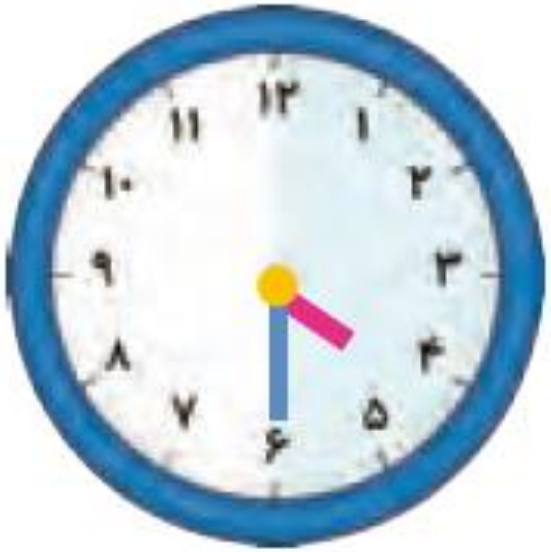

۲ــ با تا کردن، شکل‌های زیر را به دو نیمه تقسیم کنید؛ به‌طوری که یکدیگر را بپوشانند.
کدام شکل خطّ تقارن ندارد (در کدام شکل دو نیمه همدیگر را نمی‌پوشانند)؟

۳ــ ساعت چهار و نیم است. سه ساعت بعد ساعت چند است؟

۴ + ۳ = ۷

ساعت هفت و نیم است.