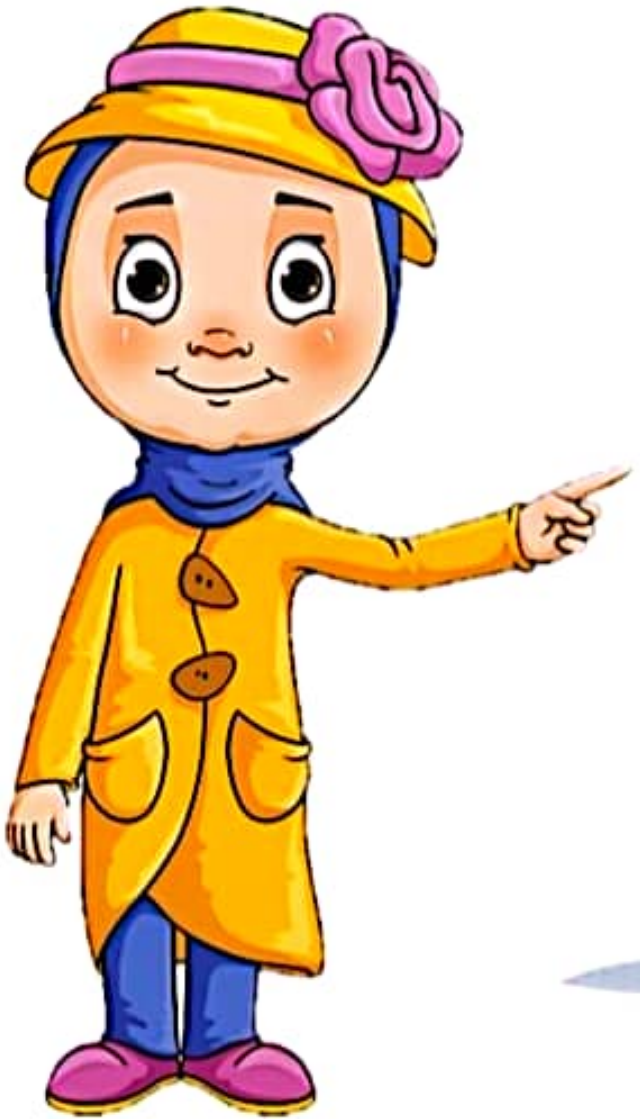

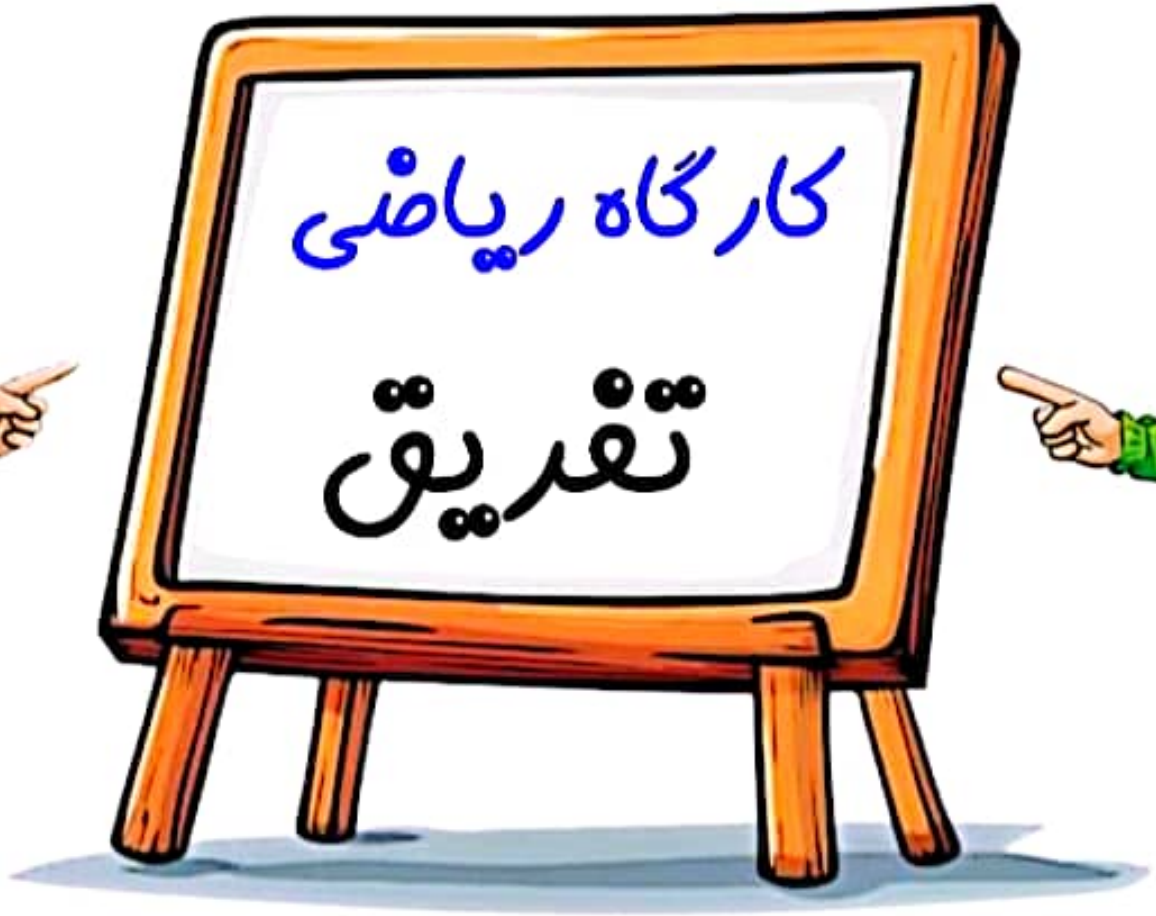

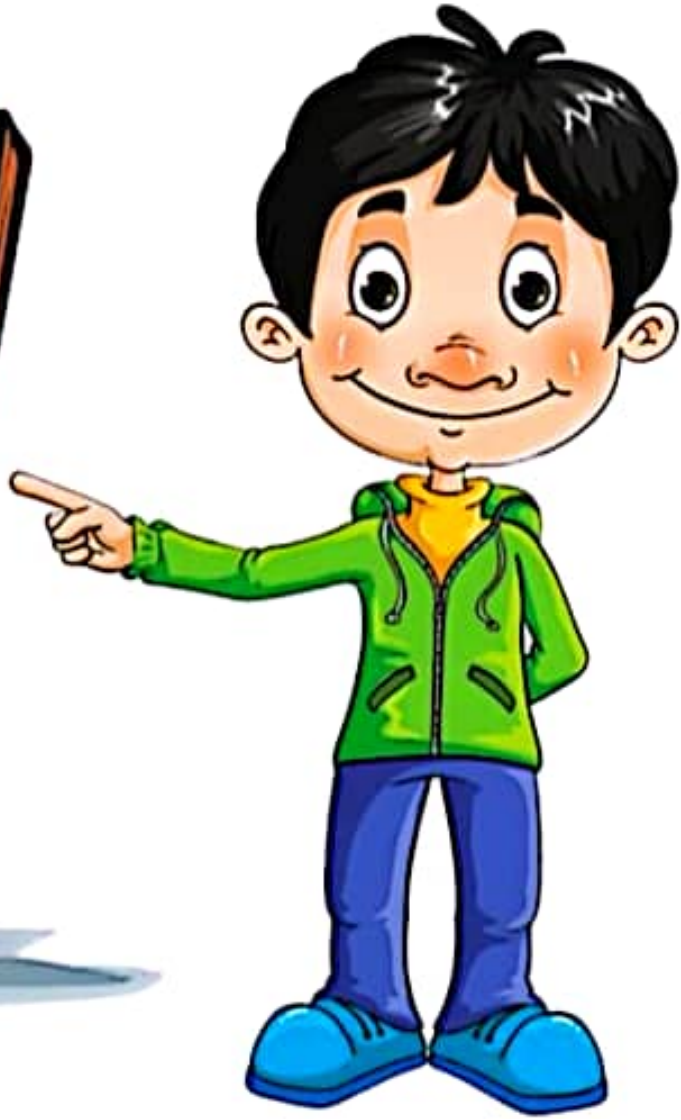

CamScanner

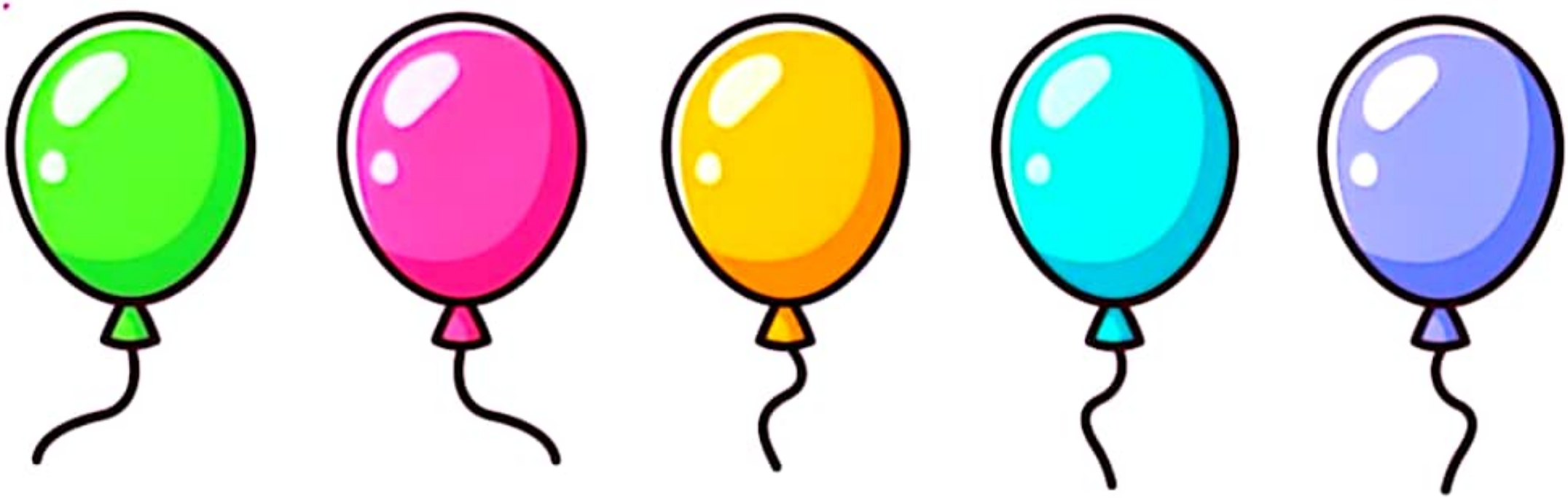

در این تصویر، چند تا بادکنک را می بینی؟

CamScanner

حالا، چند تا بادکنک را می بینی؟

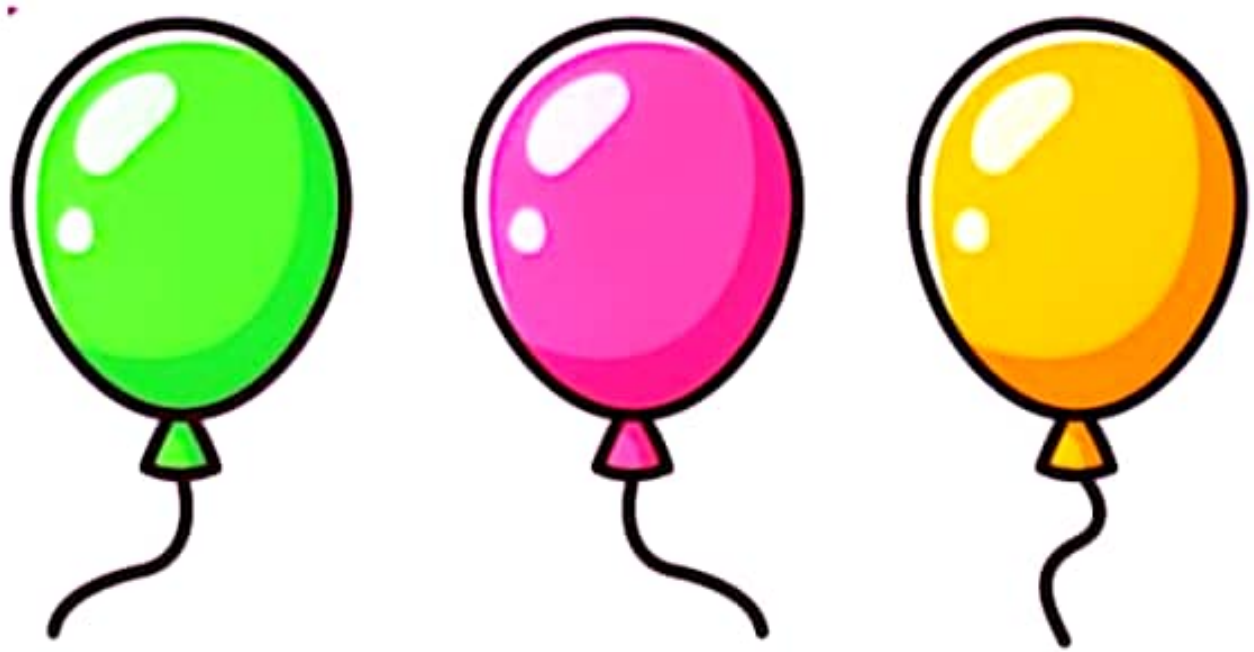

CamScanner

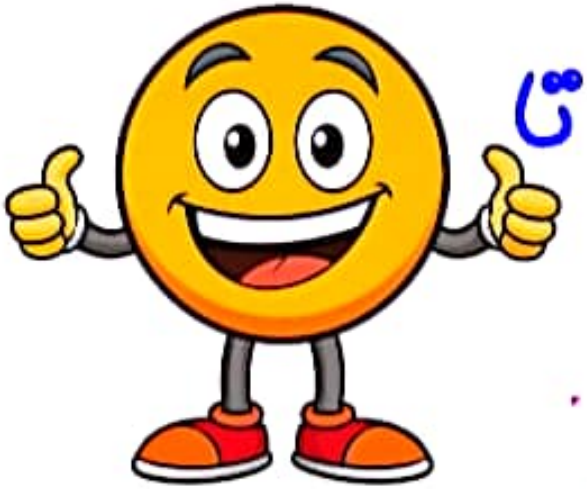

حالا ، چند تا بادکنک را می بینی؟ ۳ تا

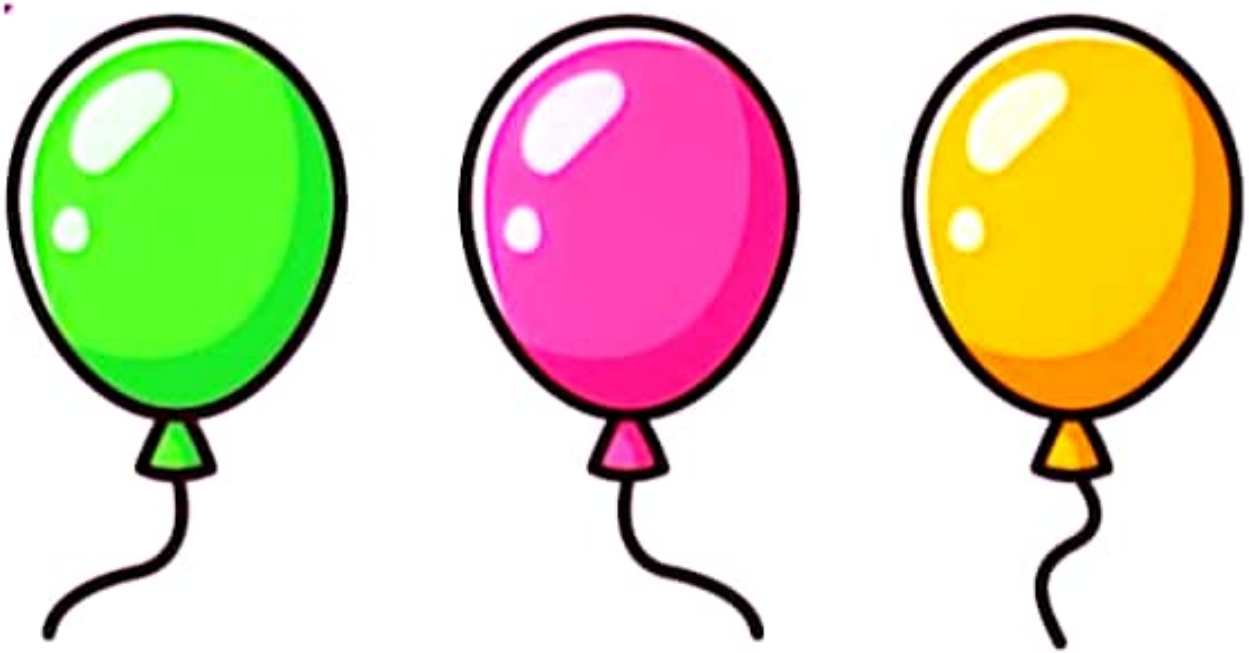

CamScanner

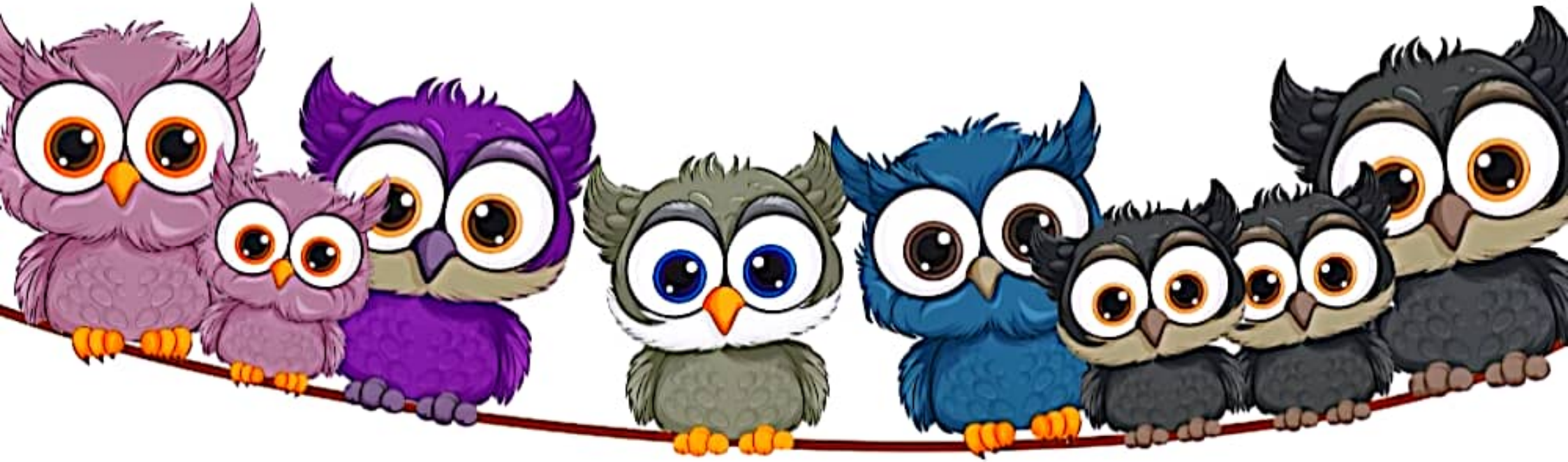

در این تصویر، چند تا جغد را می بینی؟

CamScanner

حالا، چند تا جغد را می بینی؟ ۵ تا

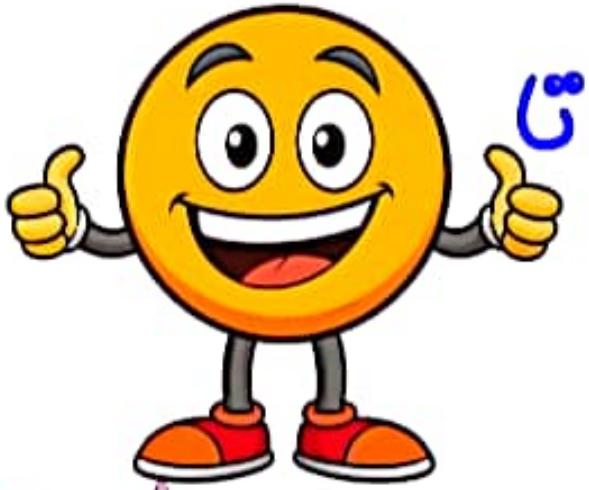

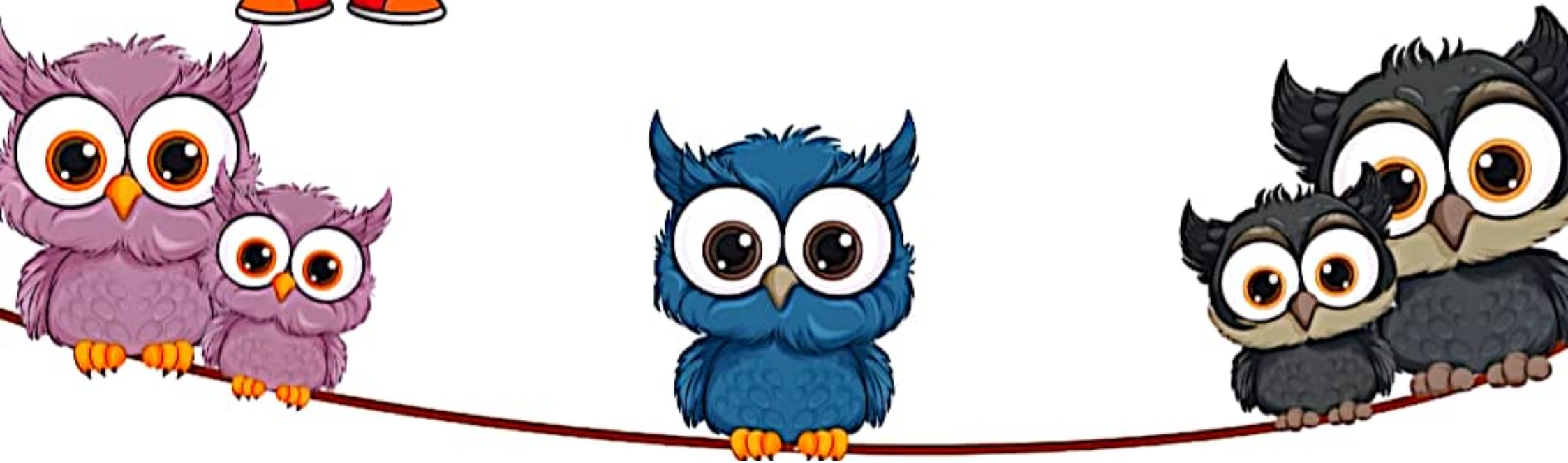

CamScanner

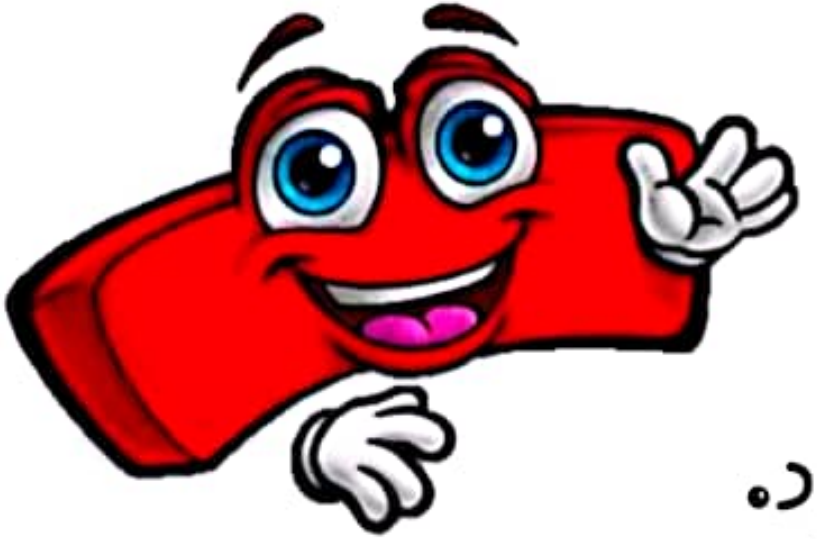

آفرین به شما!

تعداد بادکنک ها و جغدها کم شده بود.

ما در سال گذشته با علامت منها آشنا شدیم.

CamScanner

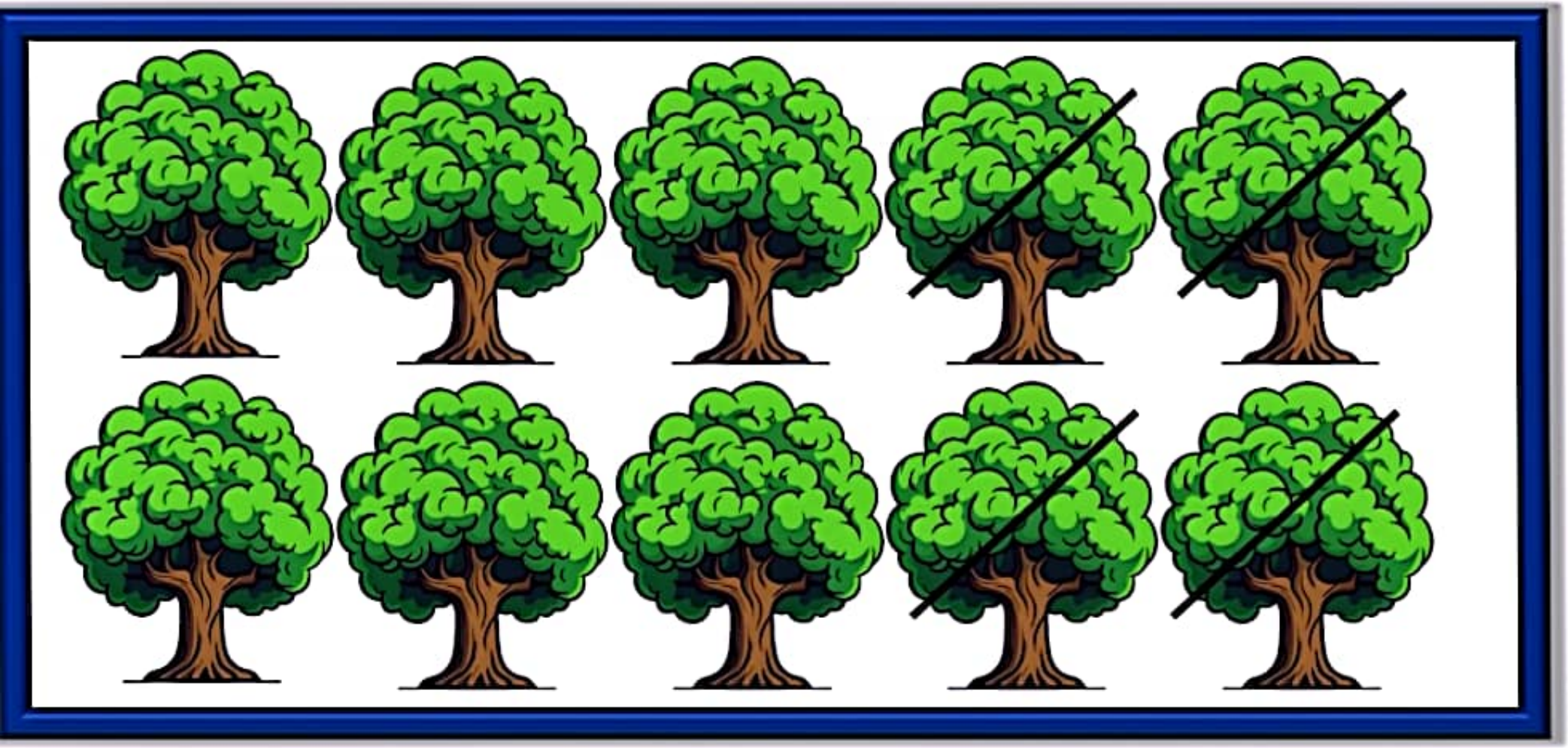

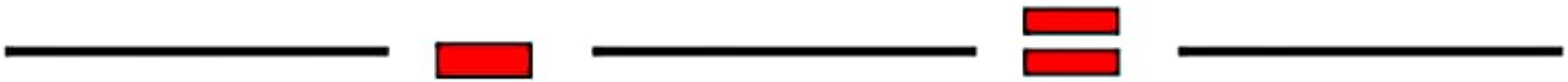

CamScanner

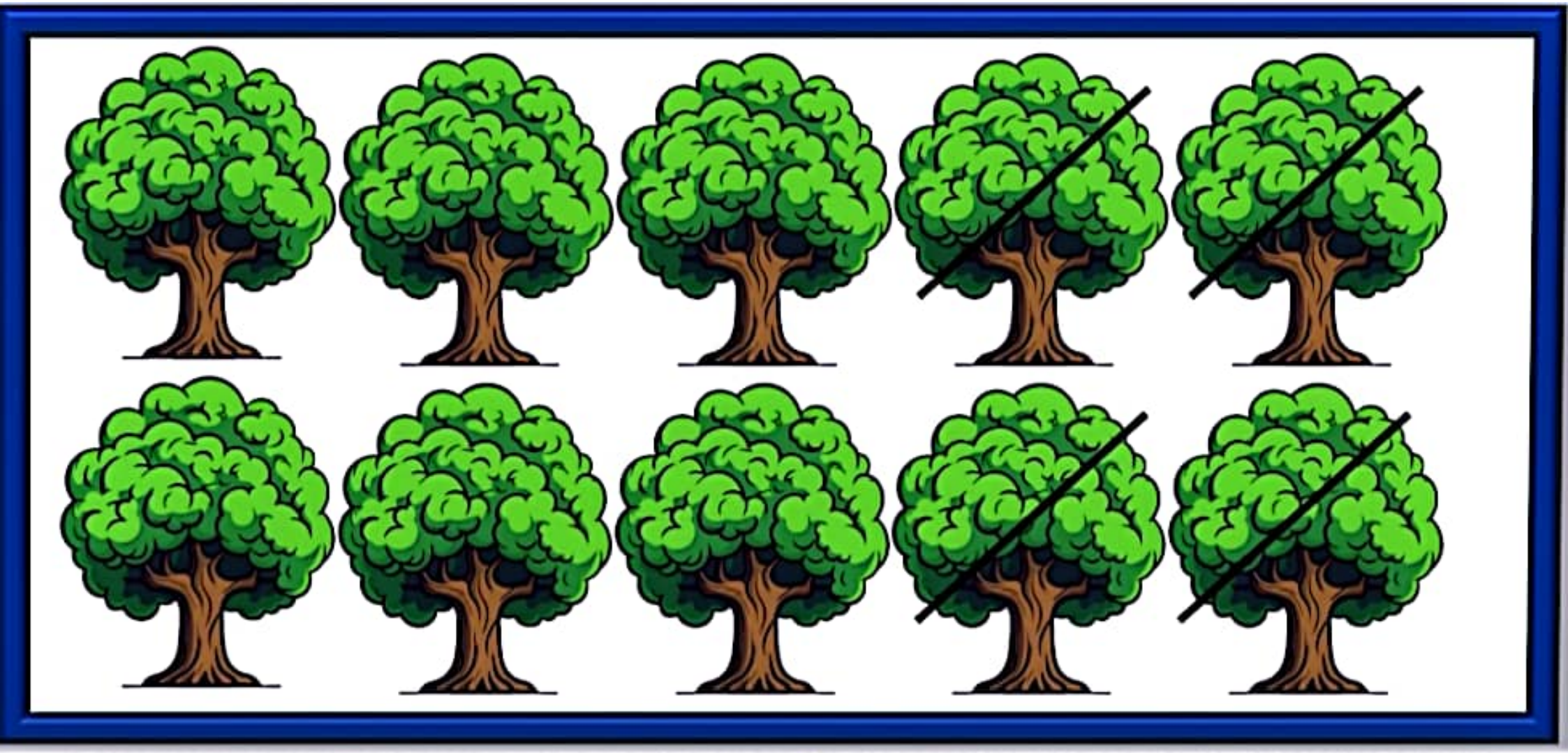

١٠ − ٤ = ٦

CamScanner

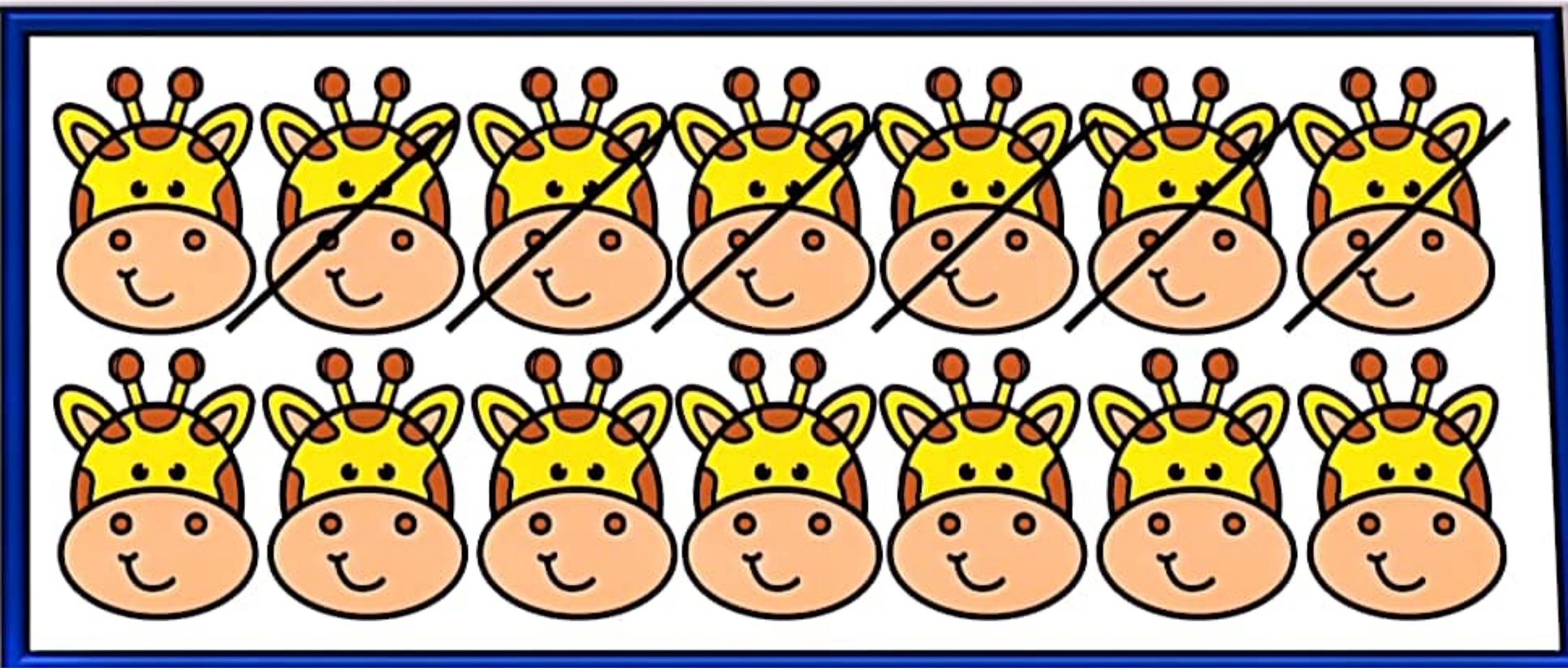

CamScanner

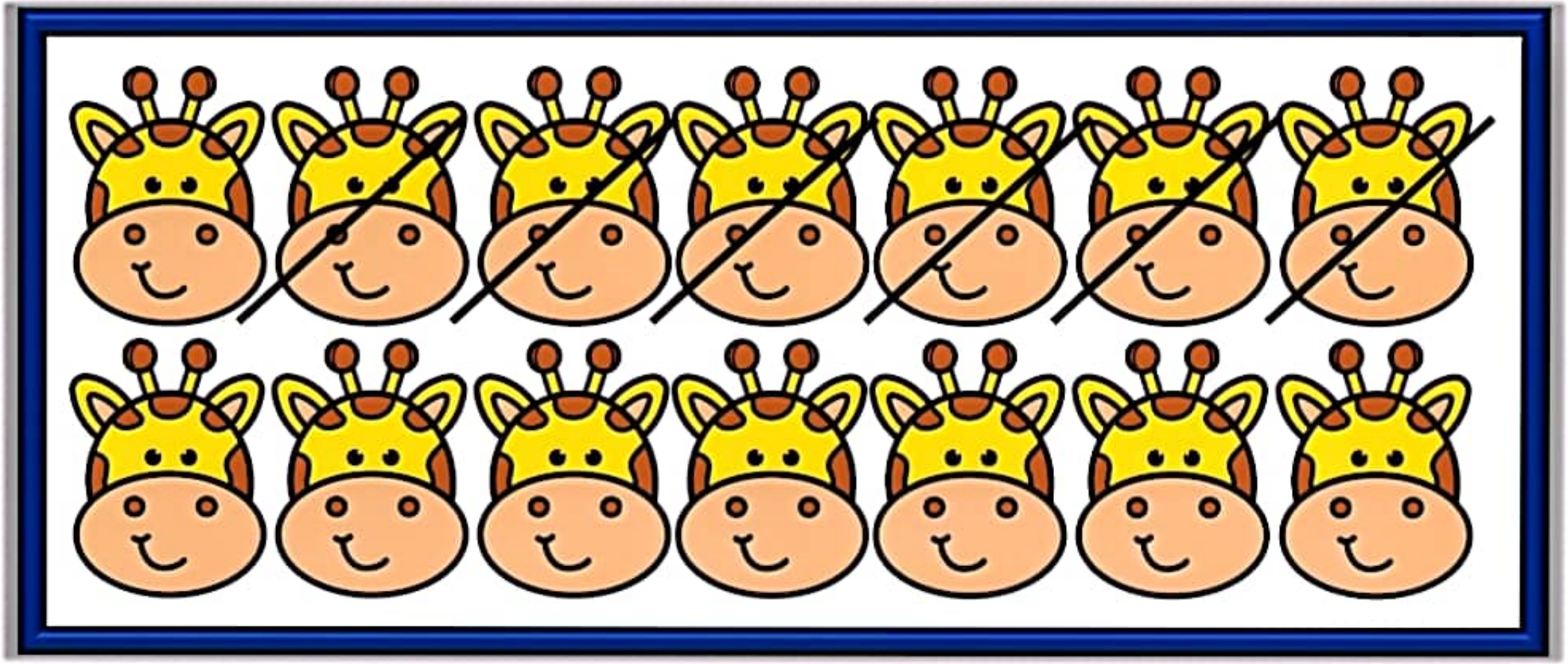

١٤ ـ ٦ = ٨

CamScanner

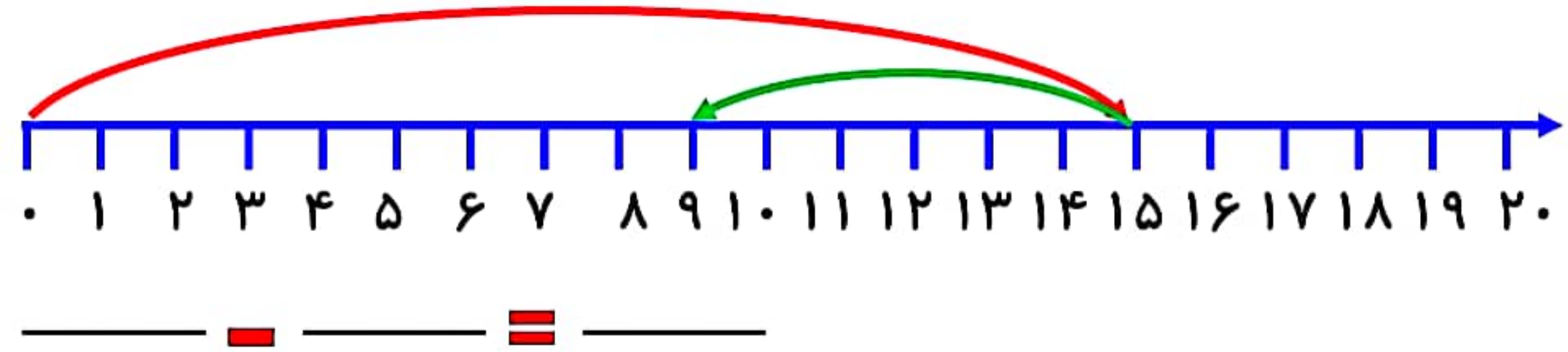
۰ ۱ ۲ ۳ ۴ ۵ ۶ ۷ ۸ ۹ ۱۰ ۱۱ ۱۲ ۱۳ ۱۴ ۱۵ ۱۶ ۱۷ ۱۸ ۱۹ ۲۰

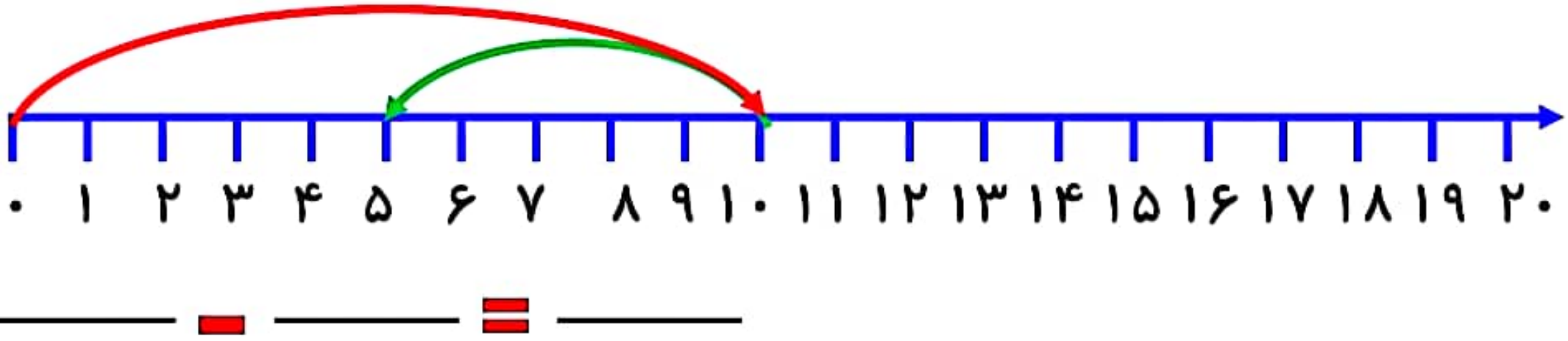
۰ ۱ ۲ ۳ ۴ ۵ ۶ ۷ ۸ ۹ ۱۰ ۱۱ ۱۲ ۱۳ ۱۴ ۱۵ ۱۶ ۱۷ ۱۸ ۱۹ ۲۰

CamScanner

۱۵ − ۵ =

۲۷ − ۴ =

۱۸ − ۶ =

۴۶ − ۲ =

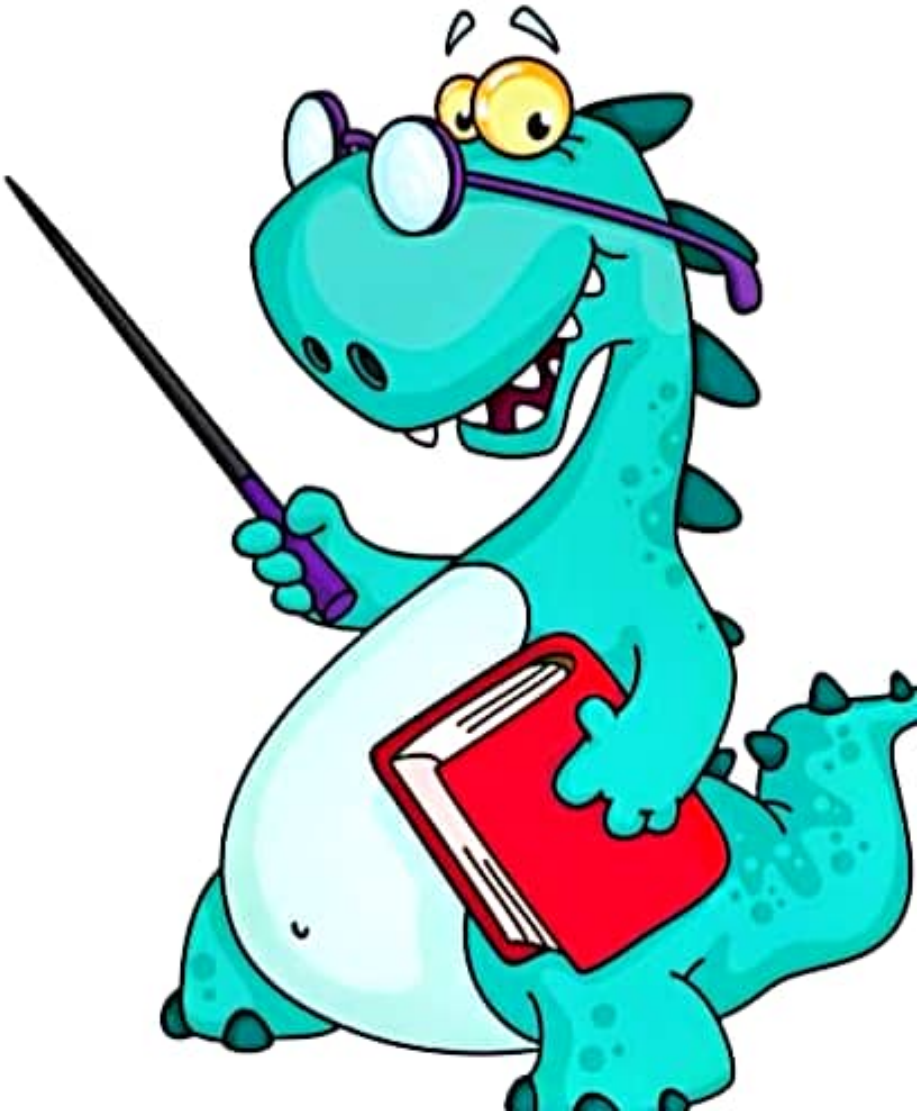

۳۴ − ۱۰ =

CamScanner

١٥ − ٥ = ١٠

٢٧ − ٤ = ٢٣

١٨ − ٦ = ١٢

٤٦ − ٢ = ٤٤

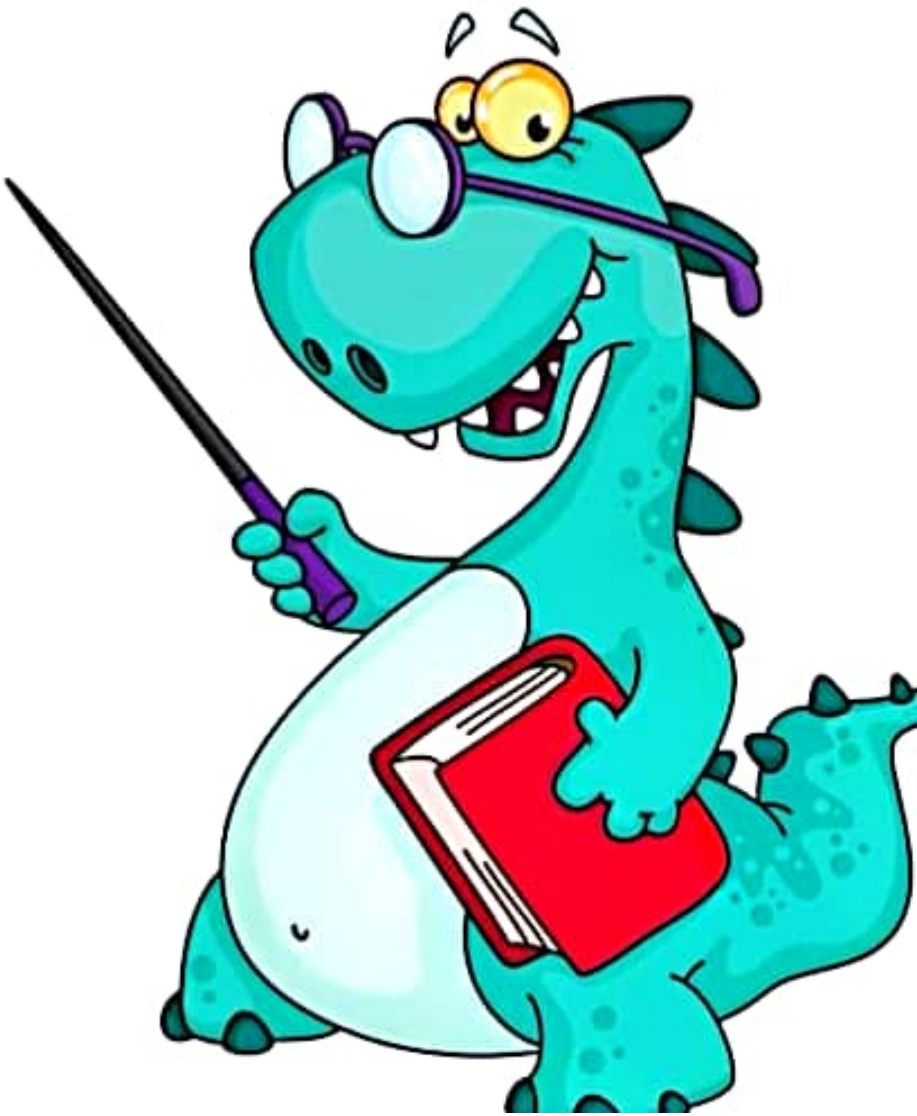

٣٤ − ١٠ = ٢٤

CamScanner