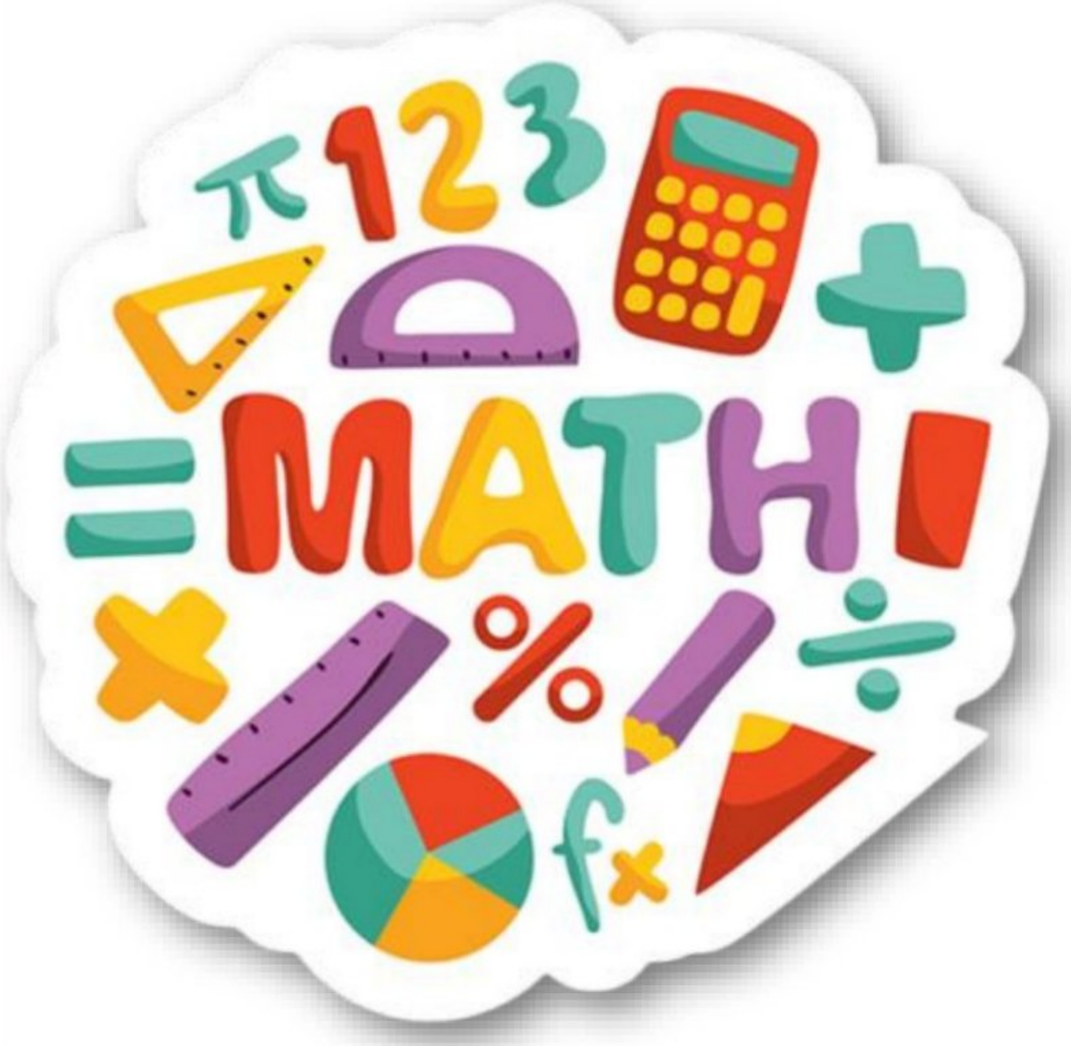

فصل دوم

جمع تفریق دو عدد دورقمی

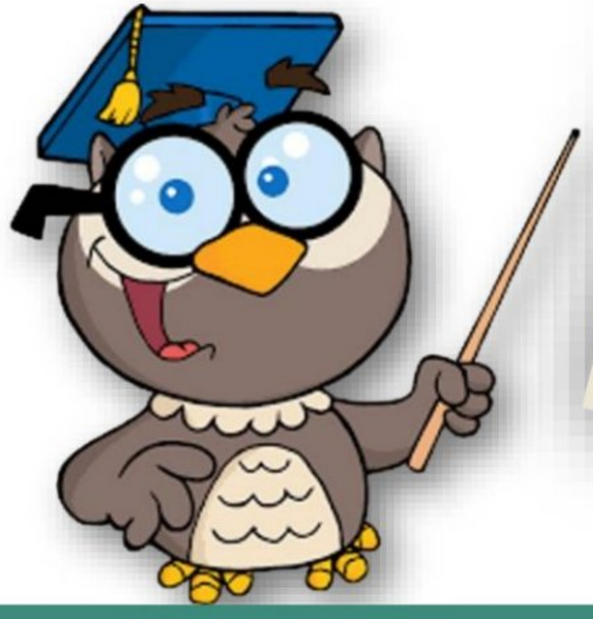

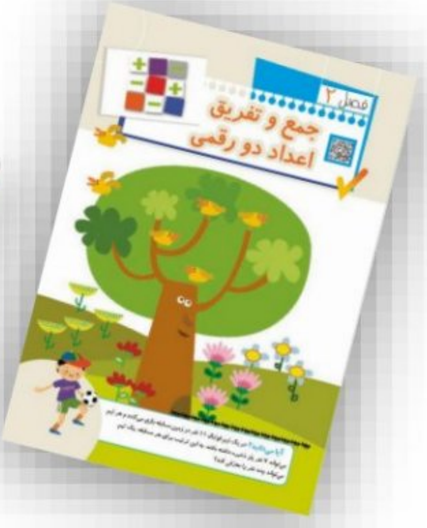

CamScanner
CamScanner

تقریب

برای به دست آوردن تقریب اعداد:

- ❖ ابتدا باید بررسی کرد که آن عدد بین کدام دسته های ده تایی قرار دارد.
- ❖ سپس باید ببینینم که آن عدد به کدام دسته ده تایی نزدیک تر است.
- ❖ اعدادی که یکان آت ها کم تر از ۵ است به عدد قبل خود تقریب زده می شوند.
- ❖ اعدادی که یکان آن ها ۵ یا بیش تر از ۵ است به عدد بعد خود تقریب زده می شوند

CamScanner
CamScanner

تقریب بزن

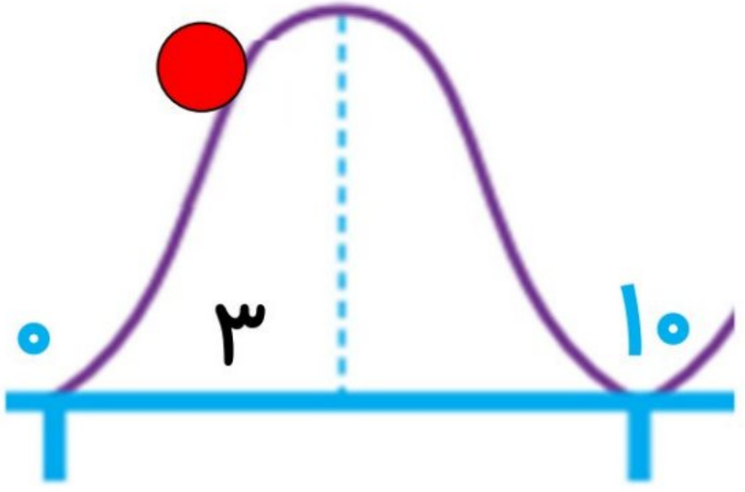

عدد ۳ را روی محور نشان دهید.

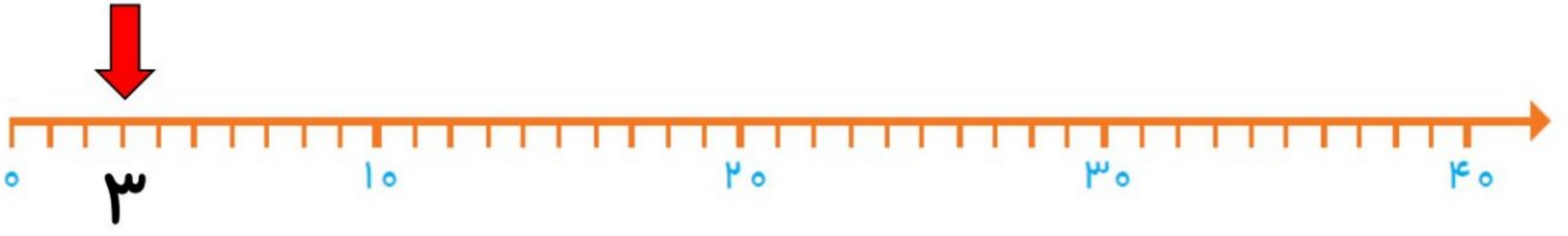

عدد ۳ به ۰ نزدیکتر است.

CamScanner
CamScanner

تقریب بزن

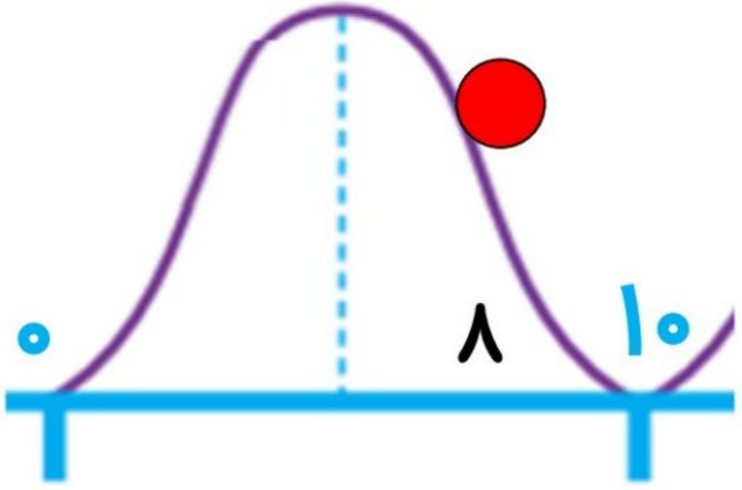

عدد ۸ را روی محور نشان دهید.

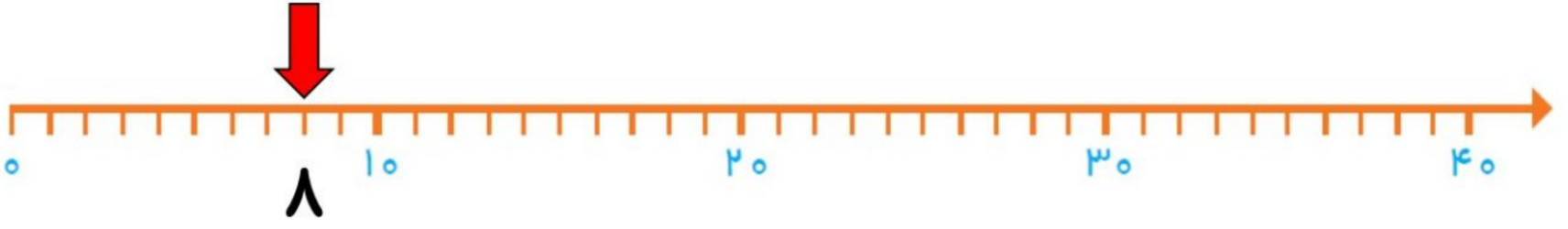

عدد ۸ به ۱۰ نزدیکتر است.

CamScanner
CamScanner

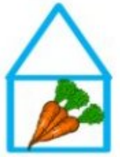

خانم خرگوشه و بچه های او باید به خانه خود بروند اما در راه در ایستگاه ۱۲ گرسنه می شوند.

هویج ها در ایستگاه های ۰ - ۱۰ - ۲۰ - ۳۰ قرار دارند.

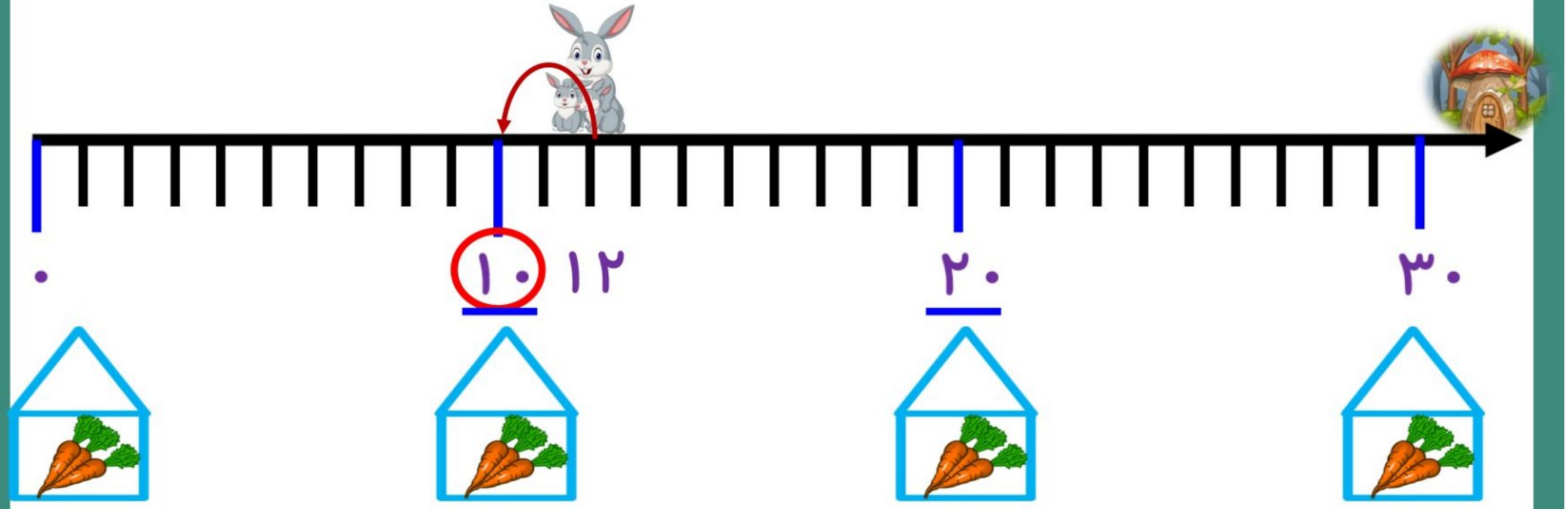

به کدام ایستگاه هویج نزدیکترند؟

CamScanner
CamScanner

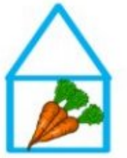

این بار خانم خرگوشه و بچه ها در ایستگاه ۲۷ گرسنه می شوند.

هویج ها در ایستگاه های ۰ - ۱۰ - ۲۰ - ۳۰ قرار دارند.

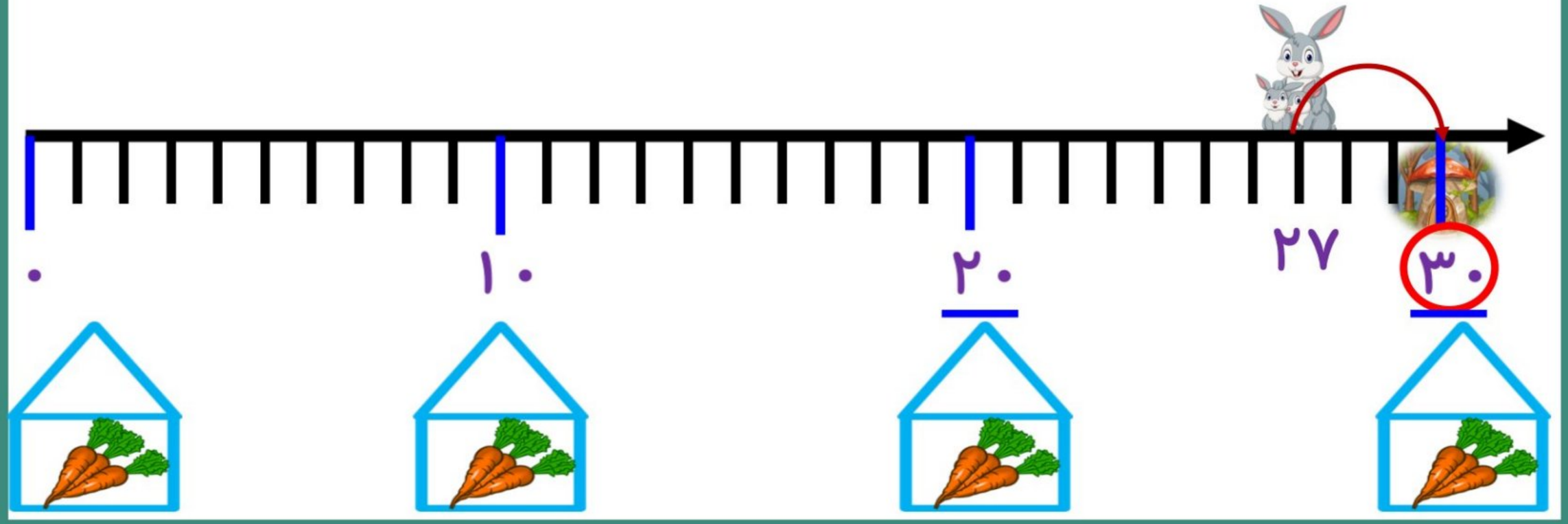

به کدام ایستگاه هویج نزدیکترند؟

CamScanner
CamScanner

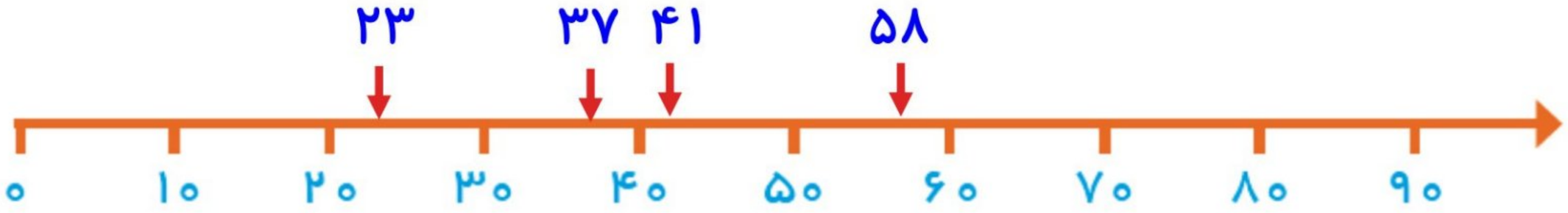

عددهای ۲۳ و ۳۷ و ۴۱ و ۵۸ را روی محور اعداد به‌صورت تقریبی نشان دهید.

حالا مشخّص کنید عدد ۲۳ به ۲۰ نزدیک‌تر است یا به ۳۰؟ ۲۰

حالا مشخّص کنید عدد ۳۷ به ۳۰ نزدیک‌تر است یا به ۴۰؟ ۴۰

حالا مشخّص کنید عدد ۴۱ به ۴۰ نزدیک‌تر است یا به ۵۰ ؟ ۴۰

حالا مشخّص کنید عدد ۵۸ به ۵۰ نزدیک‌تر است یا به ۶۰ ؟ ۶۰

CamScanner
CamScanner

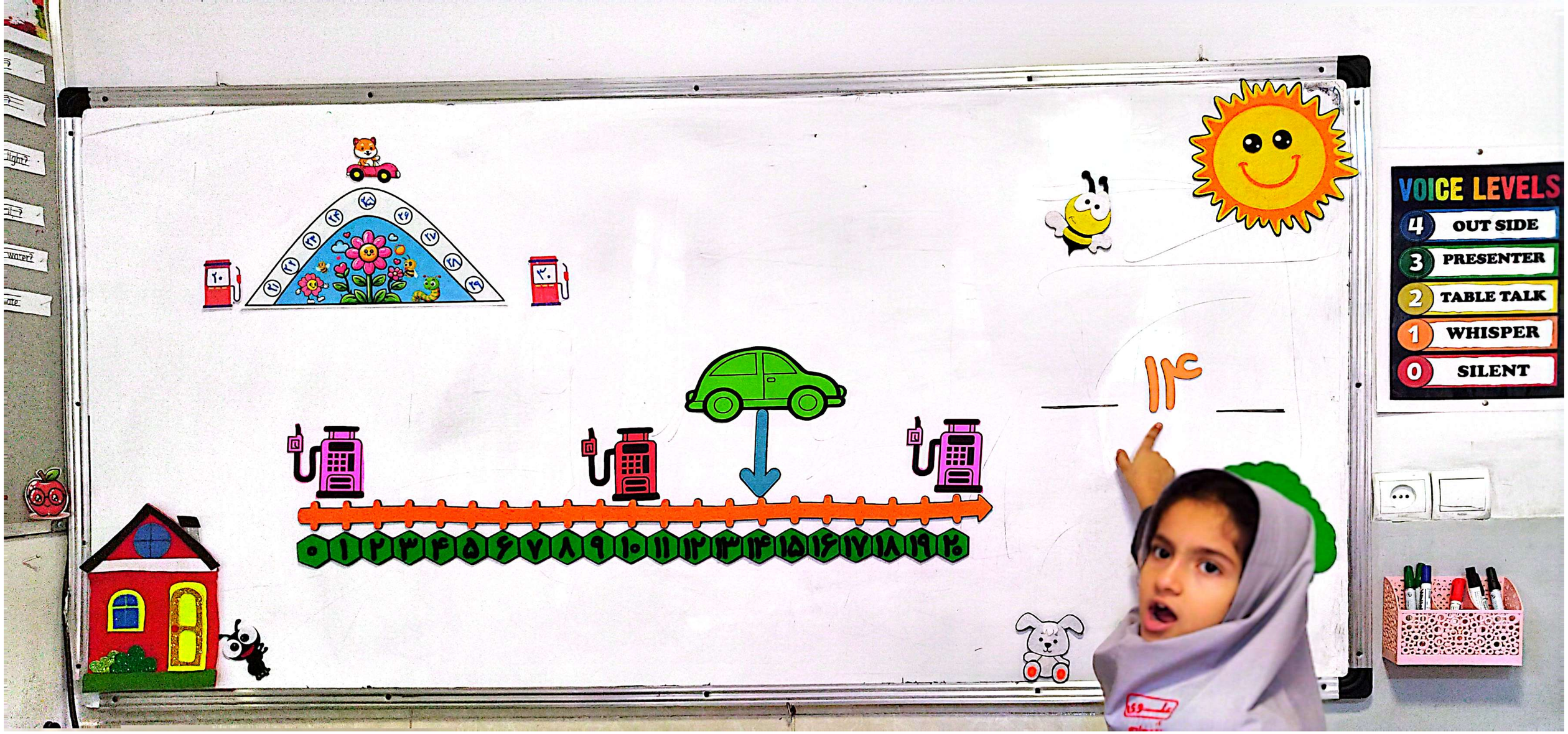
VOICE LEVELS
4 OUT SIDE
3 PRESENTER
2 TABLE TALK
1 WHISPER
0 SILENT
۱۴
۰ ۱ ۲ ۳ ۴ ۵ ۶ ۷ ۸ ۹ ۱۰ ۱۱ ۱۲ ۱۳ ۱۴ ۱۵ ۱۶ ۱۷ ۱۸ ۱۹ ۲۰

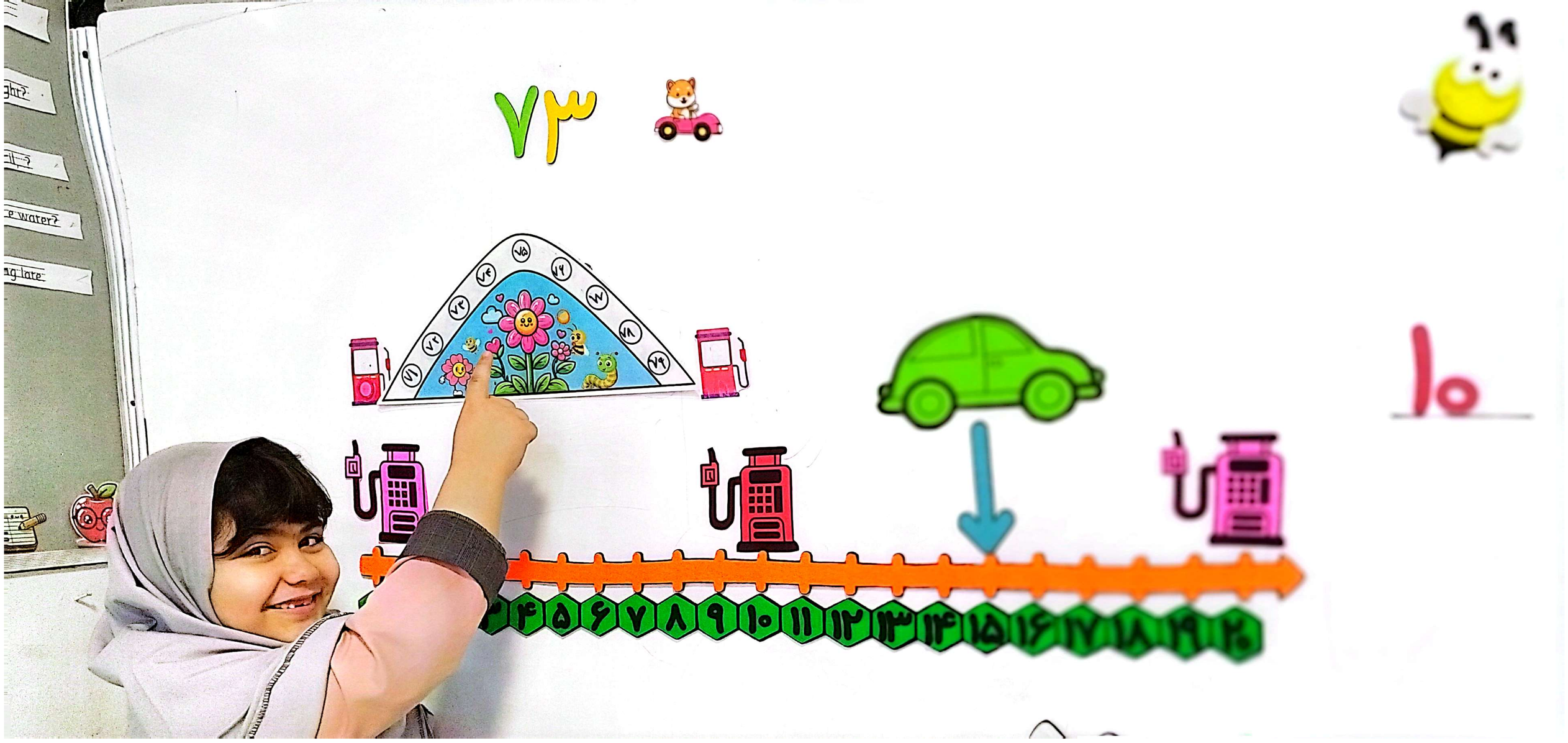

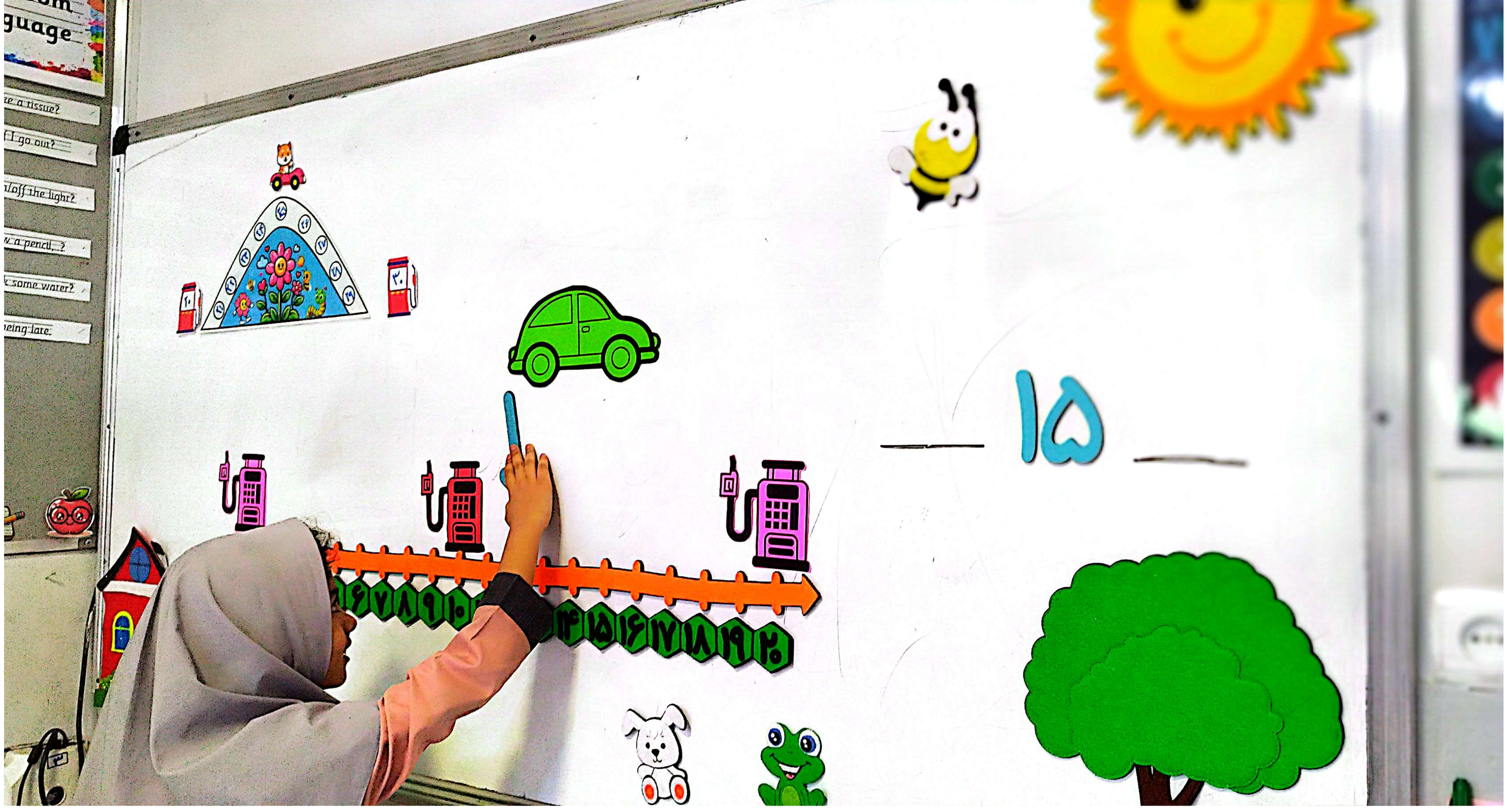

۷۳
۱۰
۴ ۵ ۶ ۷ ۸ ۹ ۱۰ ۱۱ ۱۲ ۱۳ ۱۴ ۱۵ ۱۶ ۱۷ ۱۸ ۱۹ ۲۰

guage
e a tissue?
I go out?
/off the light?
a pencil ?
some water?
eing late
١٥