فصل سوم

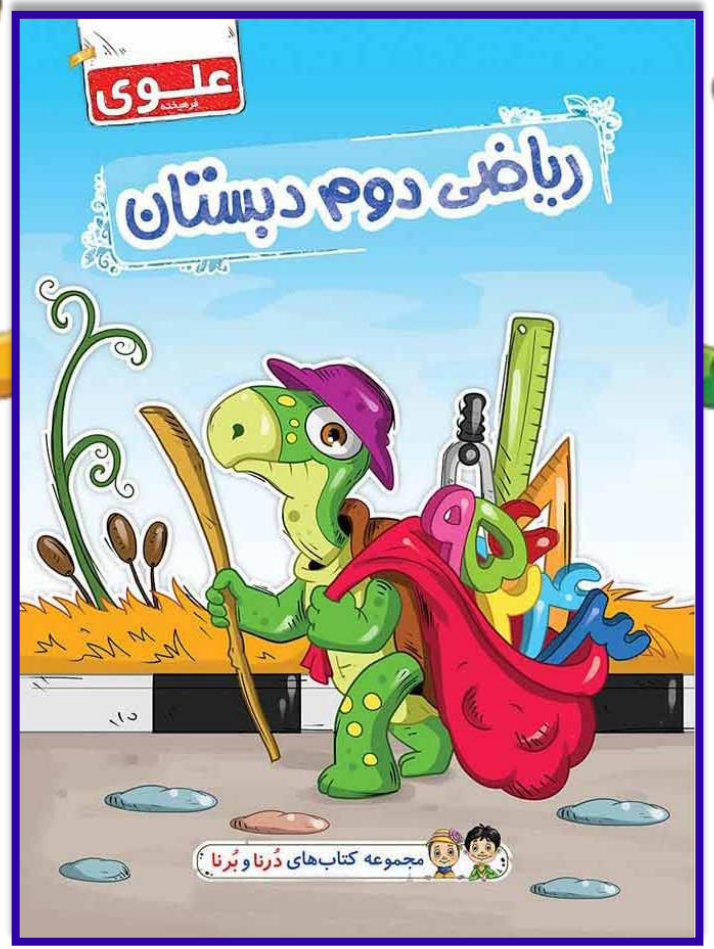

درس دوم

اشکال هندسی و خصوصیات آن

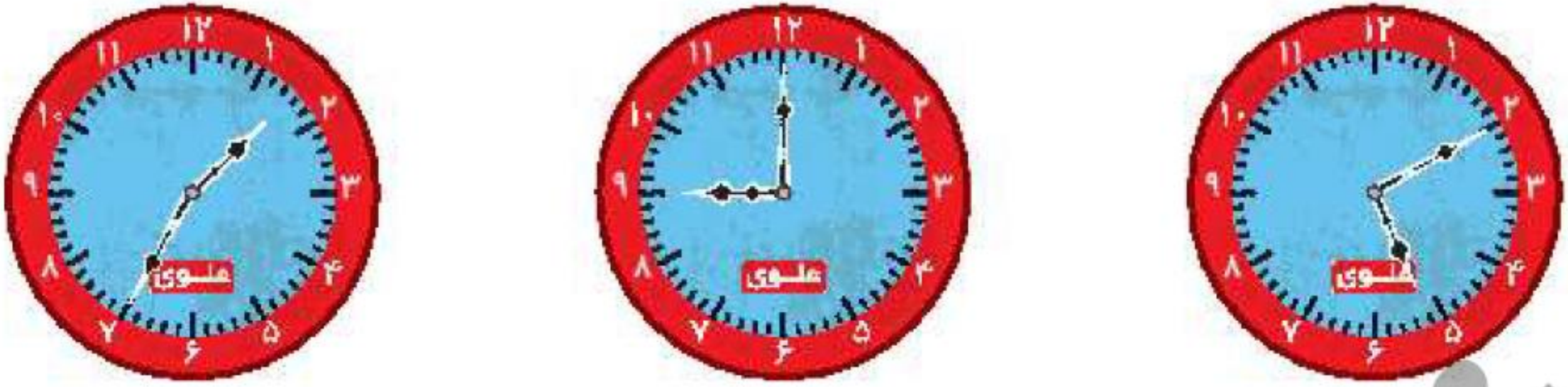

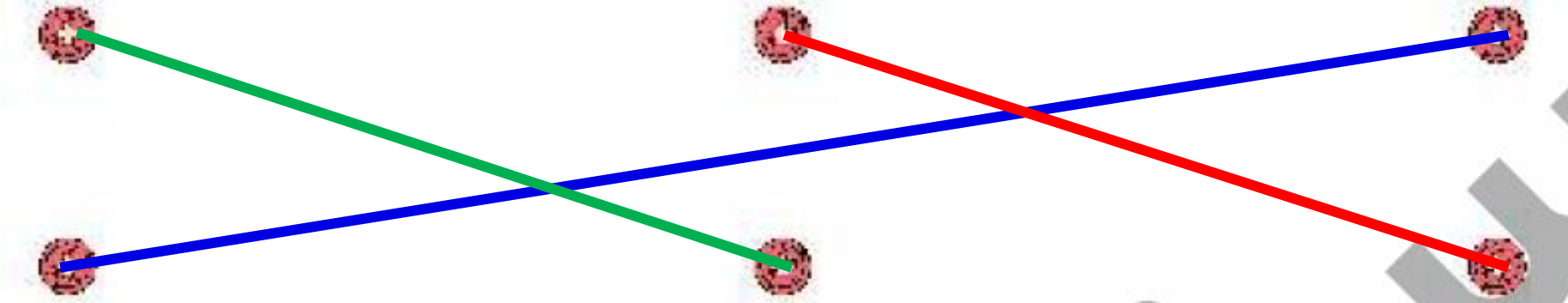

۱ با توجّه به زمان نشان داده شده در ساعت‌ها، آن‌ها را به هم وصل کن.

5:10 1:35 9:00

نسخه

۲ درستی ✓ و نادرستی ✗ هر عبارت را مشخّص کن.

الف: چهارمین عدد در الگوی عددی مقابل ۲۲ می‌باشد. (... - ... - ۱۷ - ۱۳ - ۹) ✗

ب: یک ربع بعد از ساعت ۴:۱۵، ساعت ۴:۳۰ می‌شود. ✓

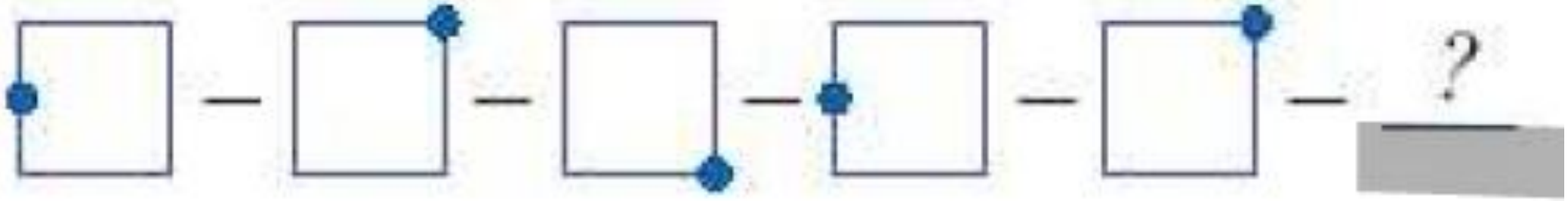

پ: در الگوی زیر شکل بعدی ⬜ می‌باشد. ✓

۴ الگوی شکل‌ها را پیدا کن و ادامه بده.

الف: 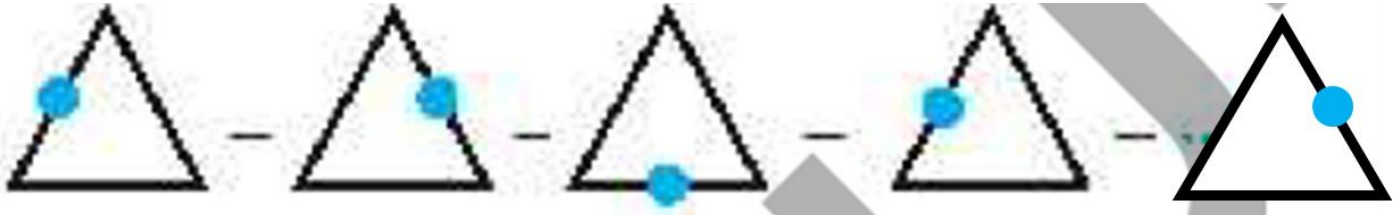

ب: 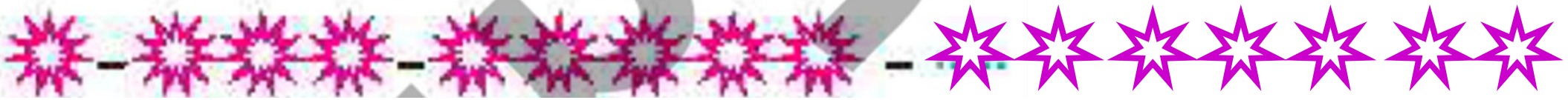

۴ الگوی عددی زیر را ادامه بده.

۱ – ۵ – ۱۰ – ۱۶ – ۲۳

+۴ +۵ +۶ +۷

+۱ +۱ +۱

۰ – ۲ – ۶ – ۱۲

+۲ +۴ +۶

+۲ +۲

۱ – ۴ – ۷ – ۱۰ – ۱۳ – ۱۶

+۳ +۳ +۳ +۳ +۳

۱ – ۳ – ۵ – ۷ – ۹ – ۱۱

+۲ +۲ +۲ +۲ +۲

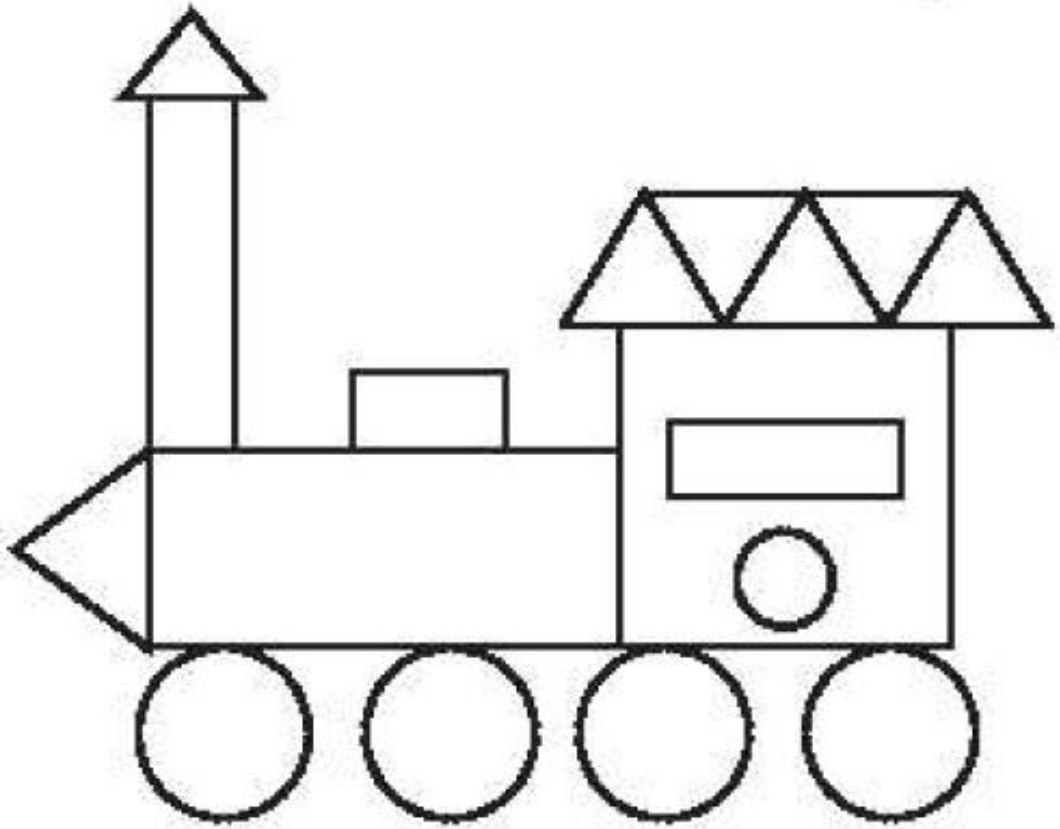

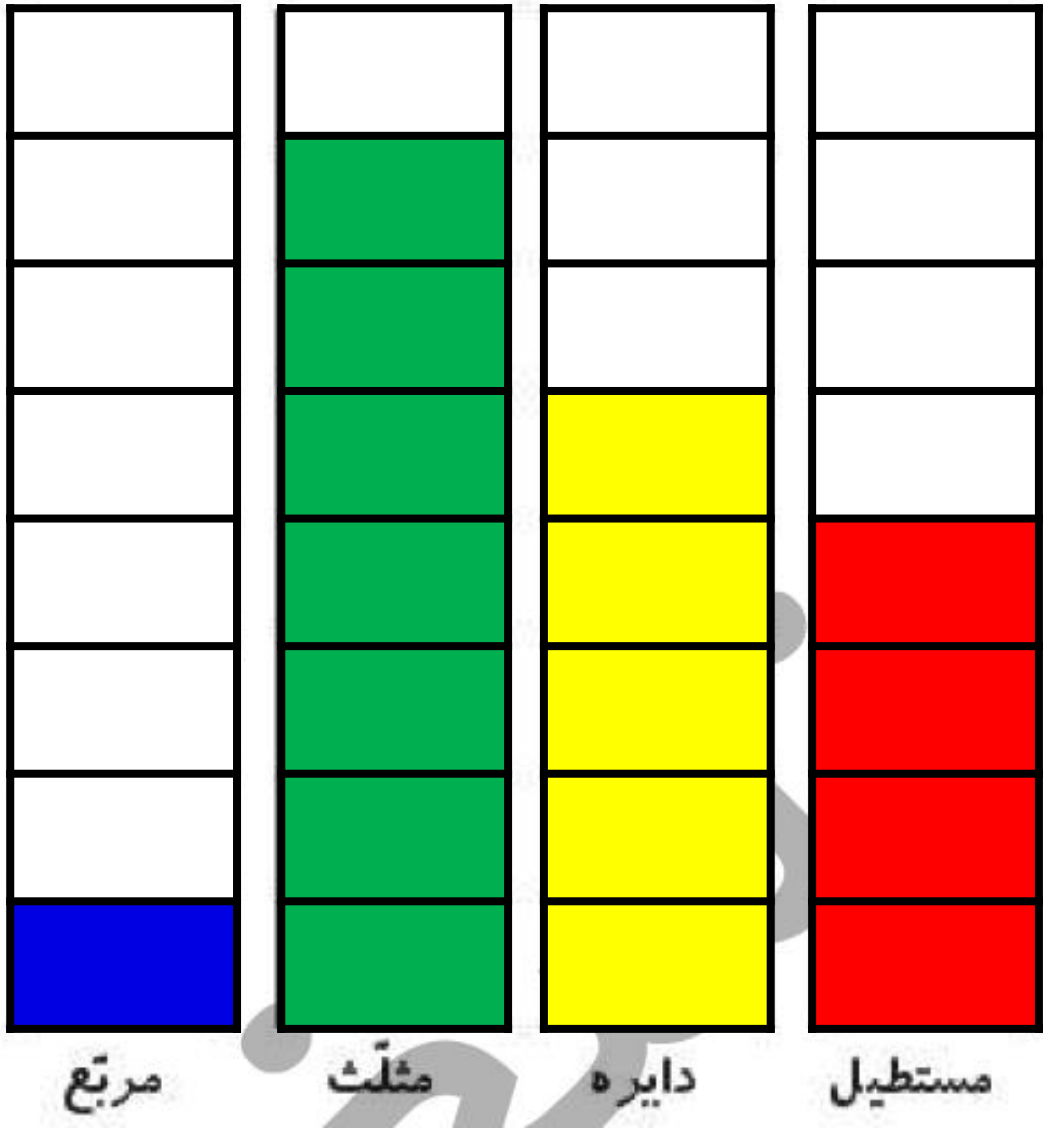

۵ با توجّه به تصویر قطار به تعداد هر کدام از شکل‌ها، خانه‌ها را رنگ کن.

۶ شکل‌های خواسته شده را با وصل کردن نقطه‌ها به هم رسم کن.

الف: ۴ ضلع و ۴ گوشه دارد، ضلع‌های رو به رو با هم برابرند.

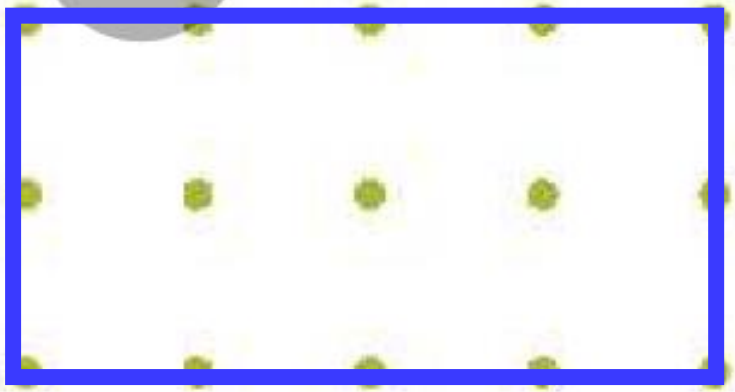

ب: ۵ گوشه دارد.

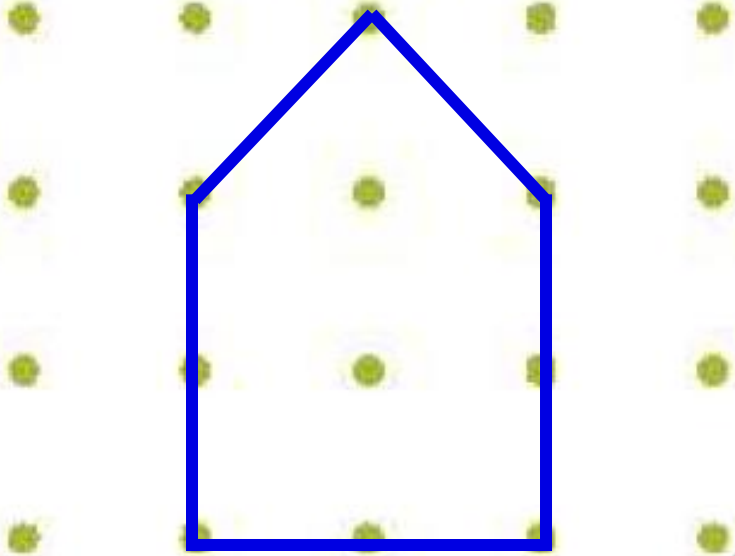

۷ با توجه به سؤالات داده شده، گزینه‌ی صحیح را انتخاب کن.

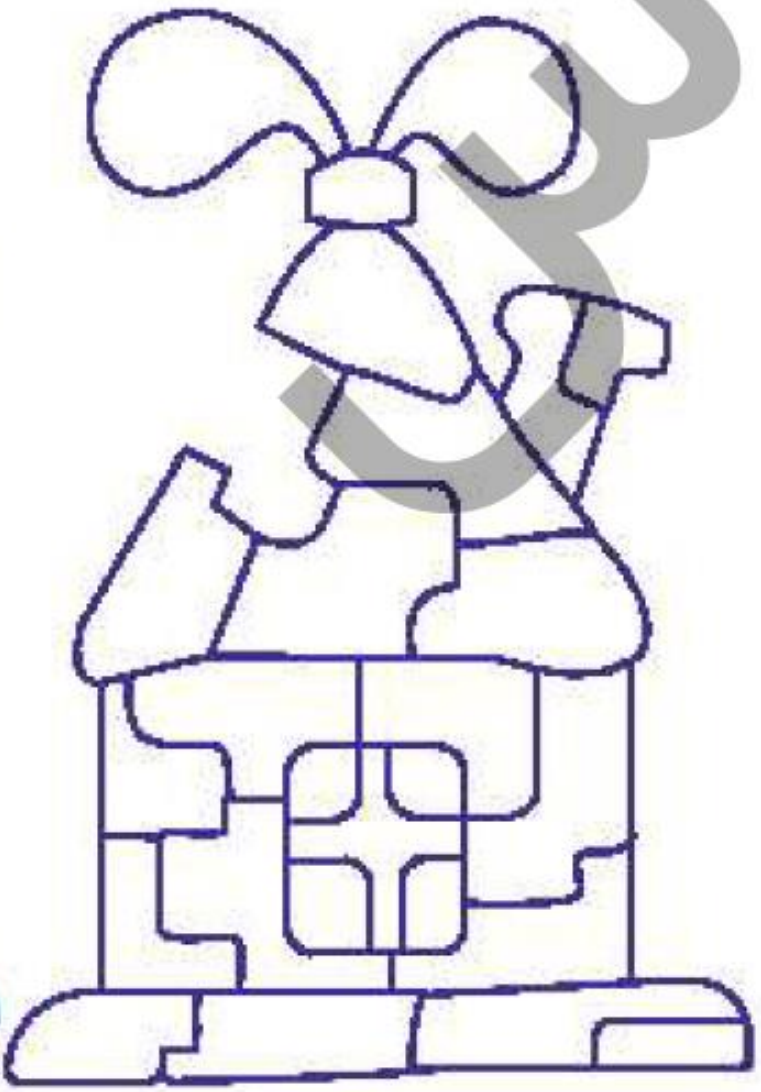

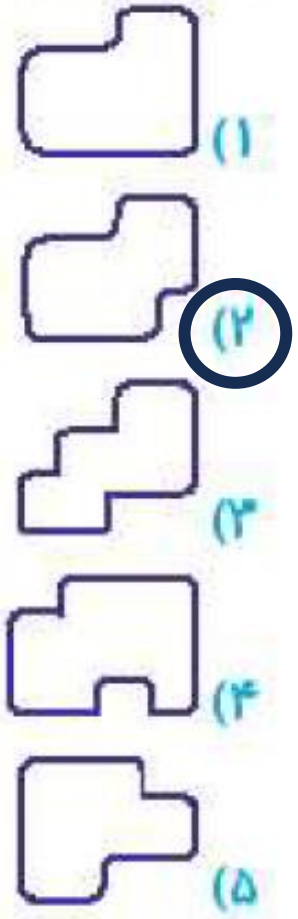

الف: تکّه‌ی گم‌شده‌ی خانه کدام است؟

ب: کدام‌یک از شکل‌های زیر را روی شکل 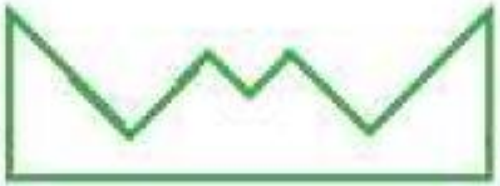 بگذاریم تا یک مستطیل ساخته شود؟

۱) 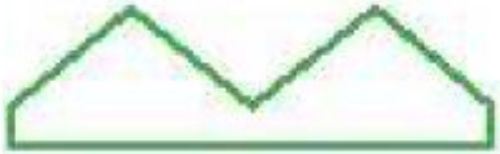

۲) 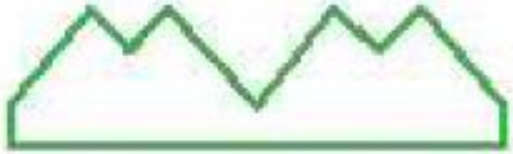

۳) 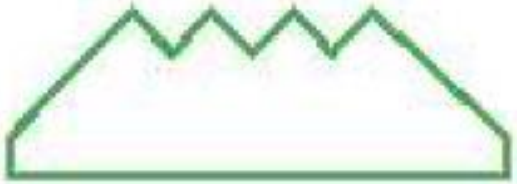

۴) 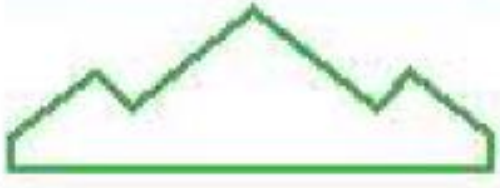

۵) 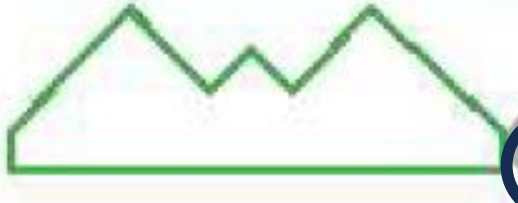