علـــوی

به نام خداوند جان و خرد

پایه:

نام و نام خانوادگی | تاریخ | موضوع: کاربرگ احتمال

هدف:

۱–

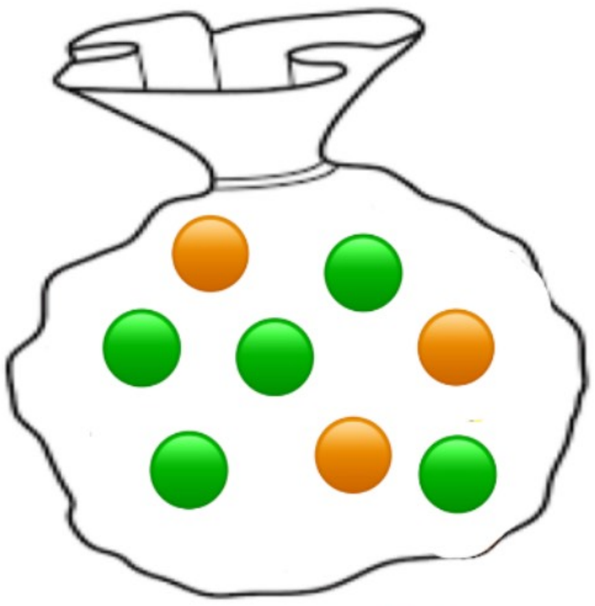

اگر ۸ مهره در کیسه باشد. جاهای خالی را کامل کنید.

___ مهره از ۸ مهره نارنجی است.

___ مهره از ۸ مهره سبز است.

احتمال بیرون آمدن کدام مهره بیشتر است ؟ چرا؟

۲–

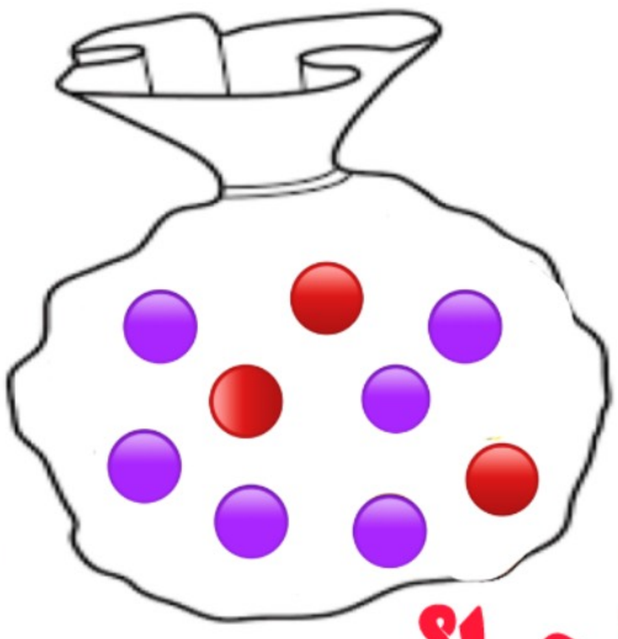

با توجه به کیسه و مهره ها جاهای خالی را کامل کنید.

___ مهره از ___ مهره بنفش است.

___ مهره از ___ مهره قرمز است.

احتمال بیرون آمدن کدام مهره بیشتر است ؟ چرا؟

۳–

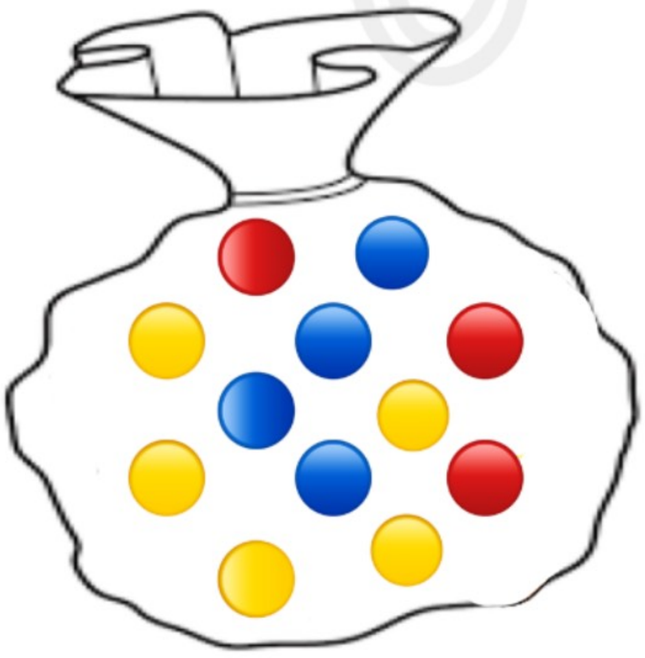

با توجه به کیسه و مهره ها جاهای خالی را کامل کنید.

___ مهره از ___ مهره زرد است.

___ مهره از ___ مهره آبی است.

___ مهره از ___ مهره قرمز است.