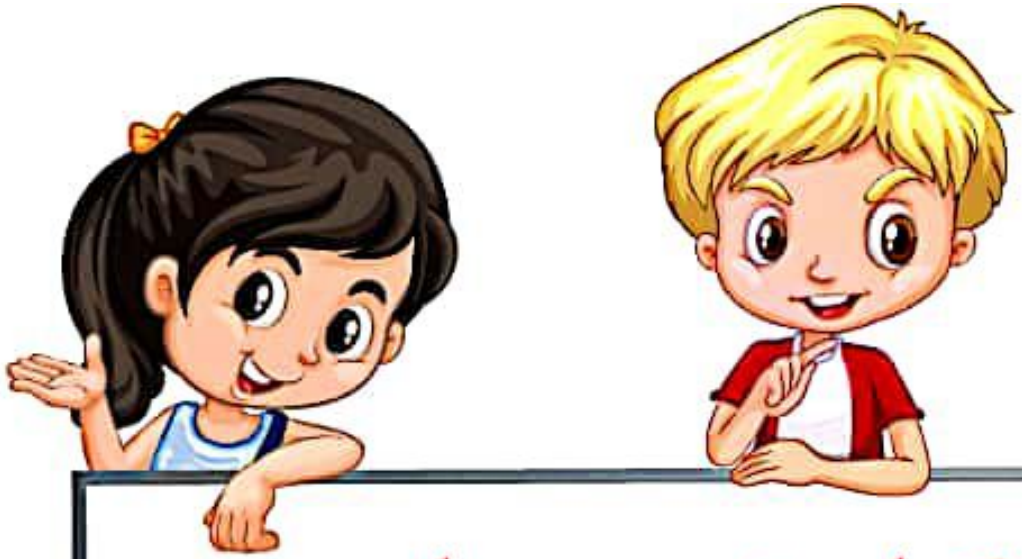

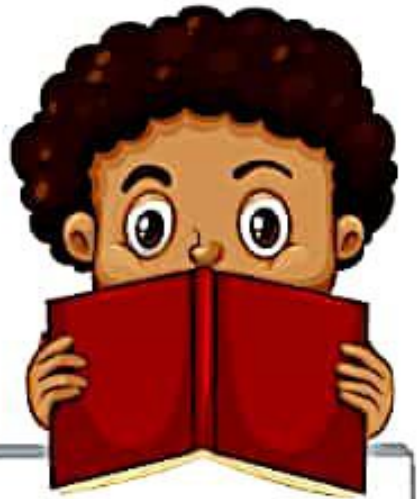

تکلیف ریاضی

با استفاده از نرم افزار
و داخل فایل انجام بده پسرم..
.در صورت تمایل بدون نیاز به نوشتن
تیتر سوال فقط پاسخها را برایم ارسال کن

بهجتی

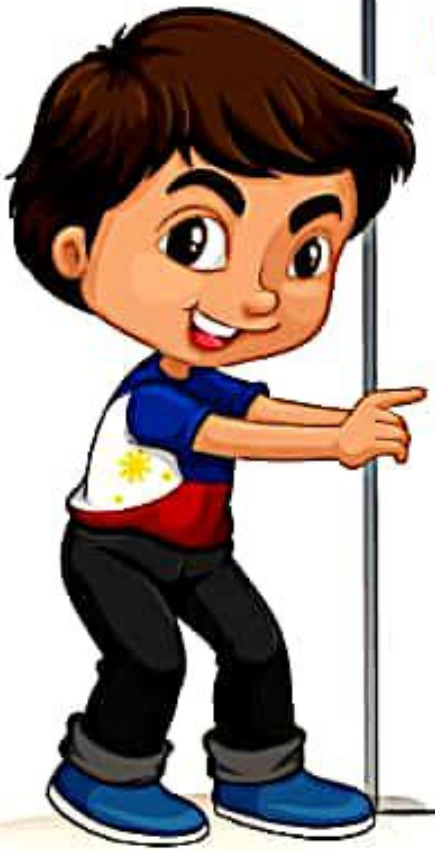
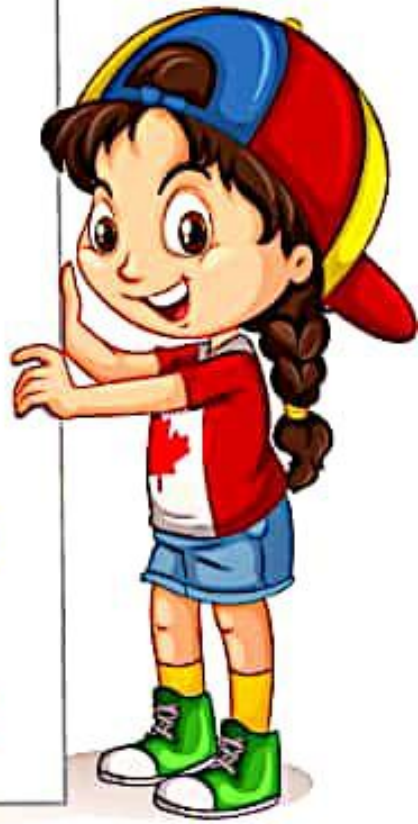

Scanned with CamScanner

کاربرگ الگویابی

۱-

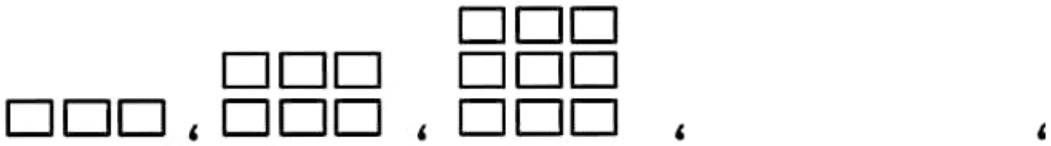

الگوی شکلی را ادامه بده و ارتباط آن‌ها را در جدول نظم بده.

شماره شکل					
تعداد مستطیل					

۲- الگوی عددی را رو به عقب ادامه بده.

۴۵، ۳۹، ۳۳، ------ ، ------ ، ------ ، ------ ، ------

۳- هتلی درتهران ۵ طبقه دارد. بالاترین طبقه‌ی آن ۳ واحد دارد . هر واحد ۲ پنجره دارد. هر طبقه که پایین می‌رویم ۲ واحد به واحدها اضافه می‌شود.

الف) بالاترین و پایین‌ترین طبقه چند واحد دارد؟

ب) در بالاترین و پایین‌ترین طبقه چند پنجره وجود دارد؟

ج) چه الگویی بین تعداد پنجره‌های طبقات متوالی وجود دارد؟

شماره طبقه					
تعداد واحد					
تعداد پنجره					

Scanned with CamScanner

تمرین ماشین ورودی خروجی

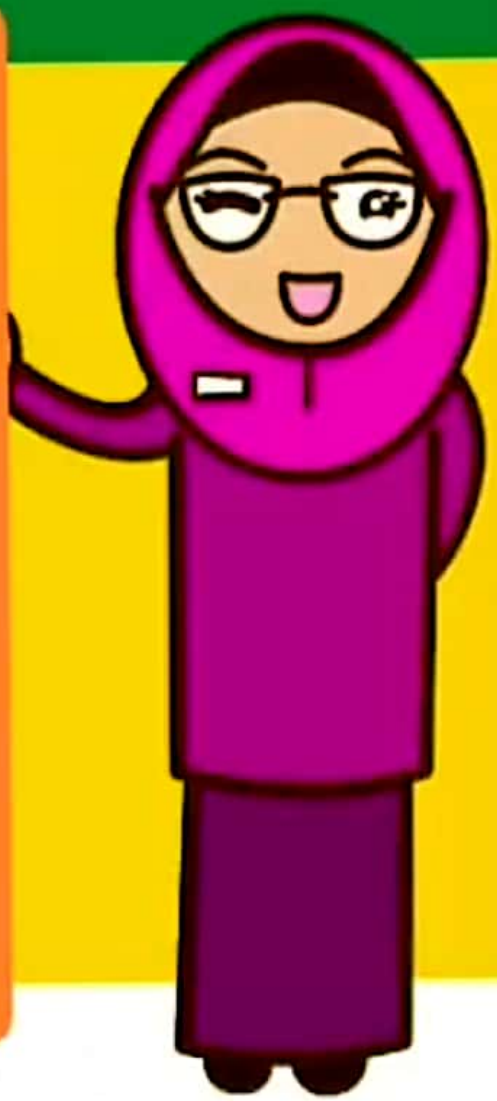

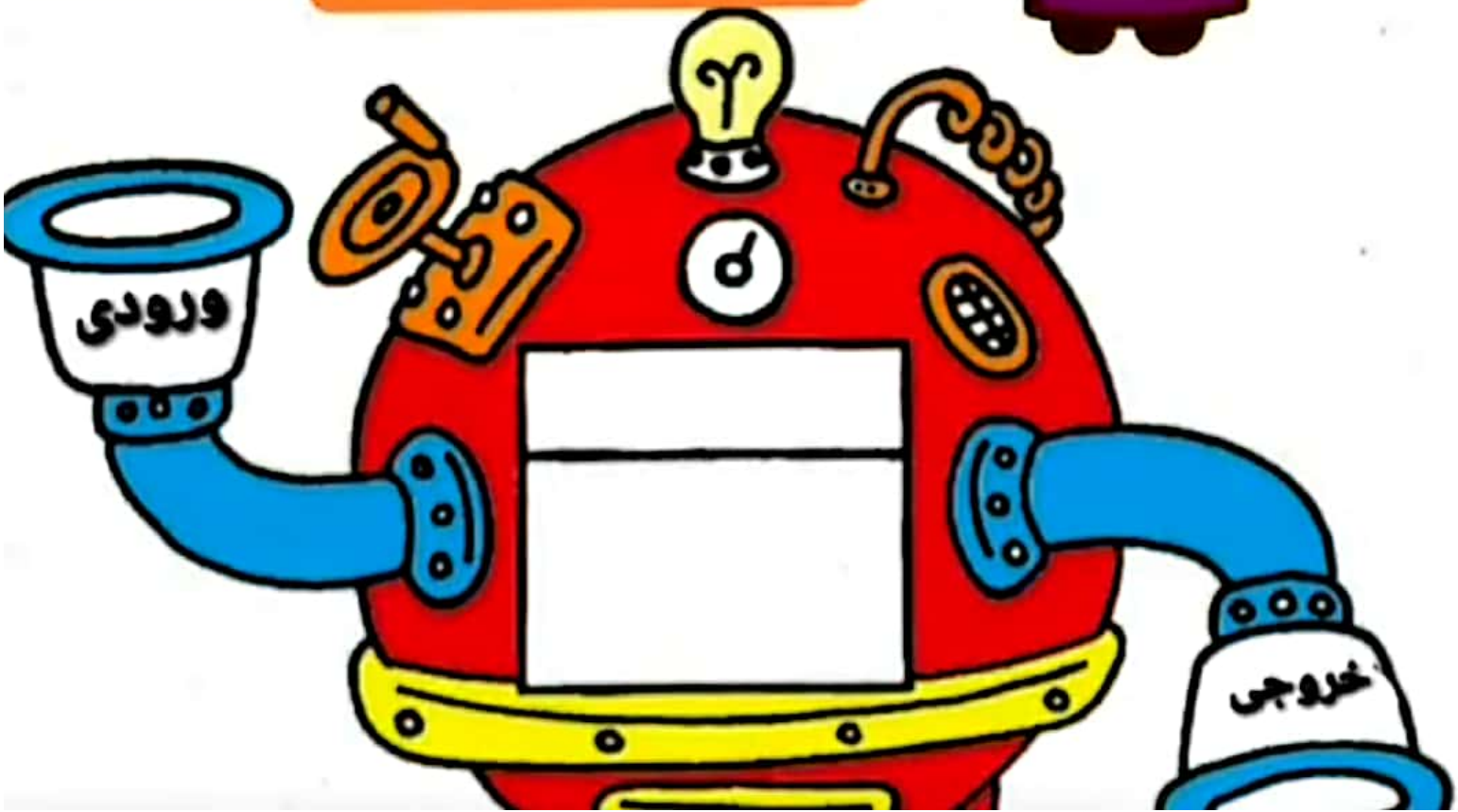

Scanned with CamScanner

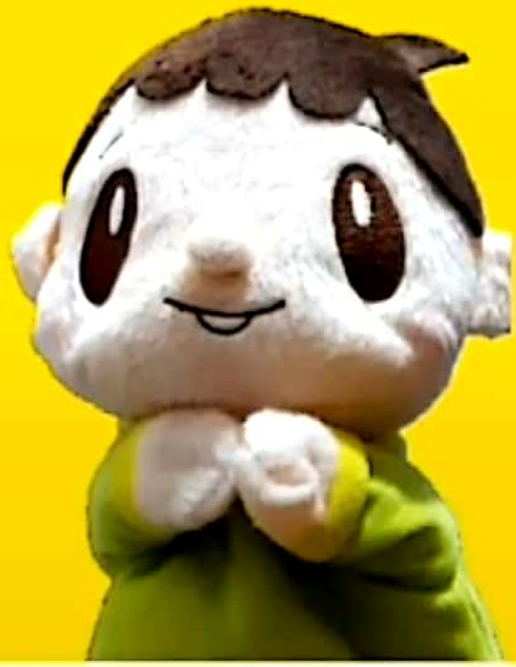

۸

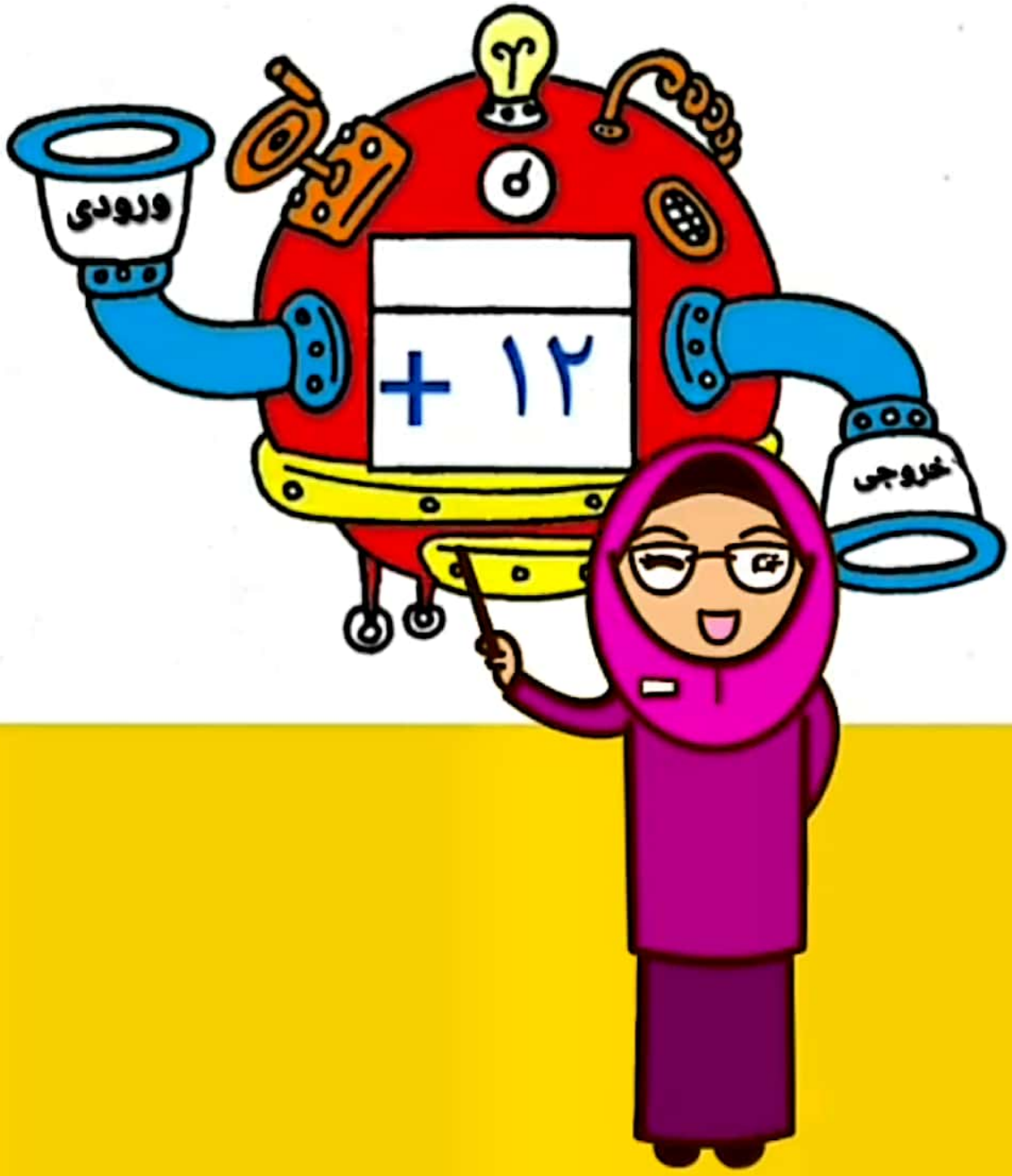

Scanned with CamScanner

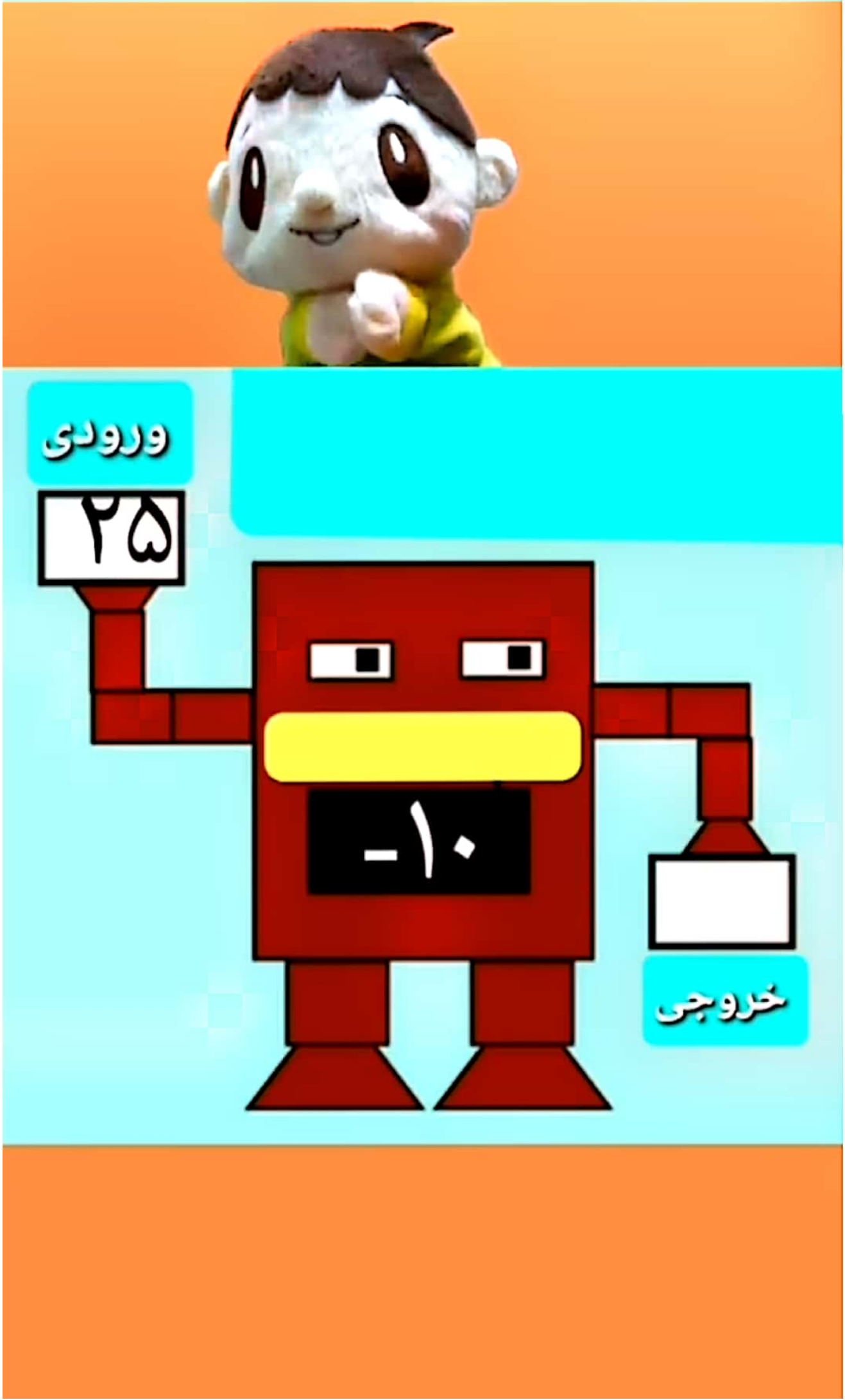

Scanned with CamScanner

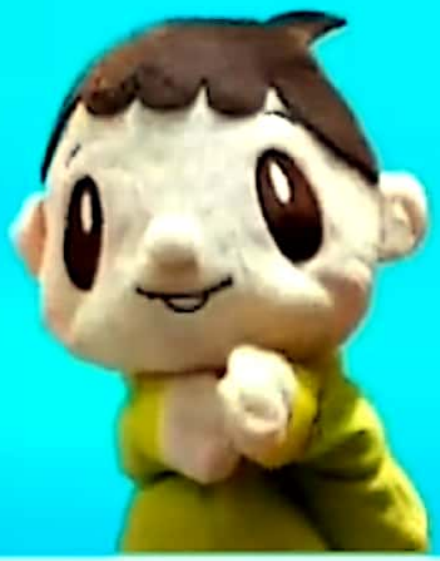

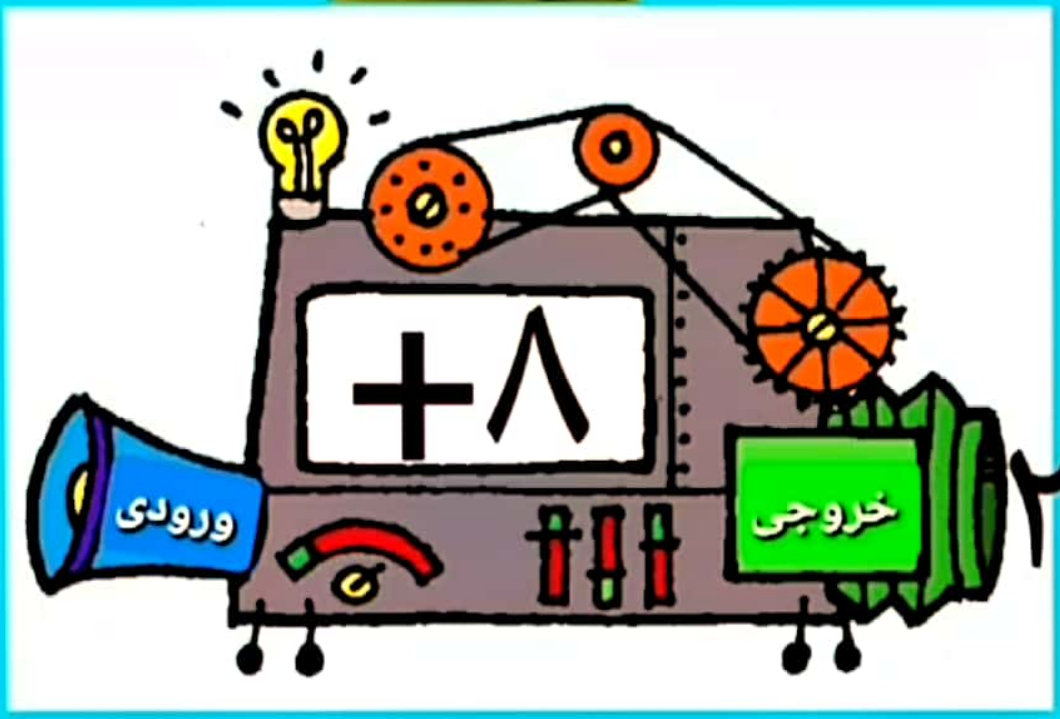

۲ ۳

Scanned with CamScanner

حالا جواب با شما

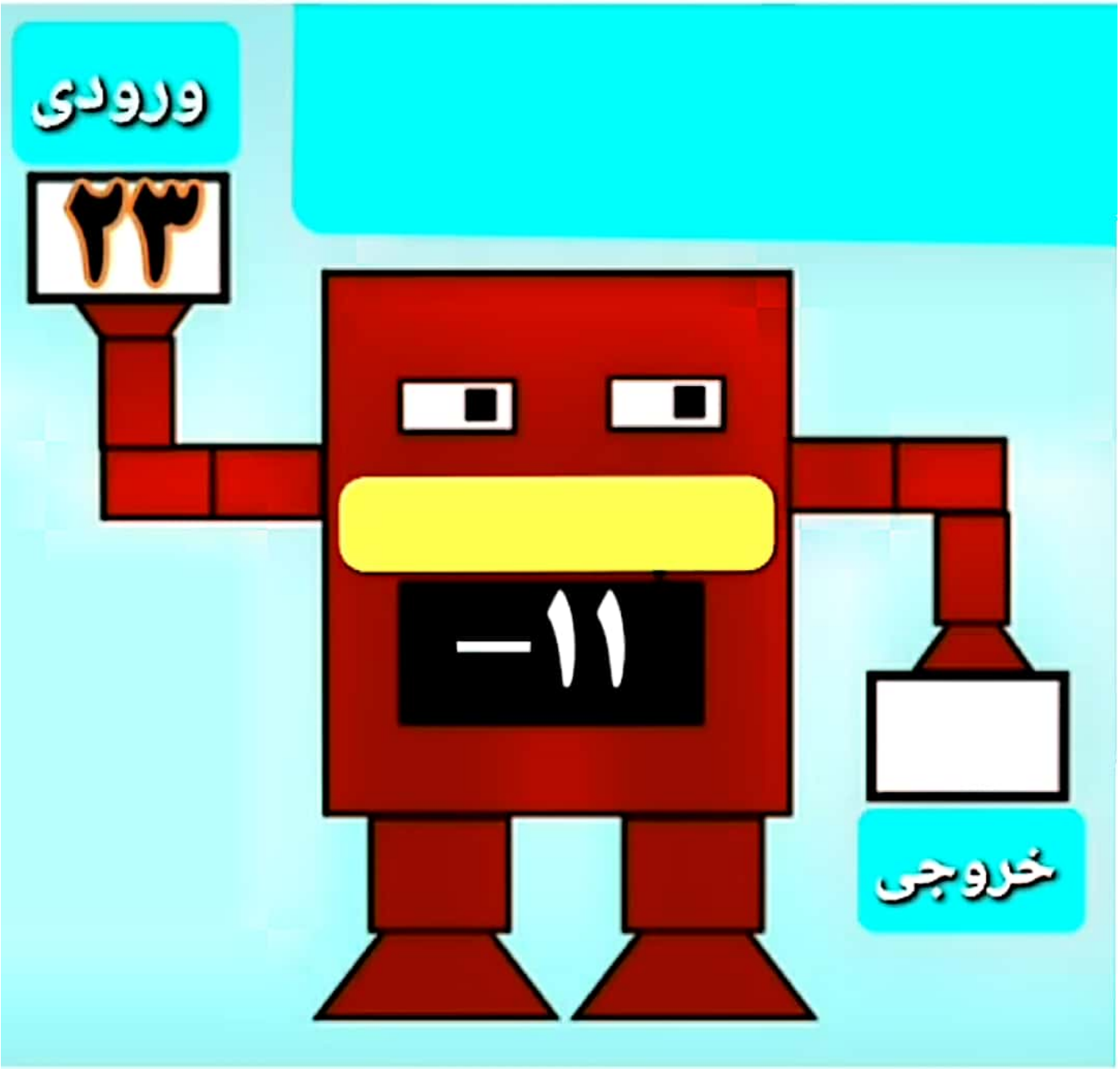

Scanned with CamScanner

حالا جواب با شما

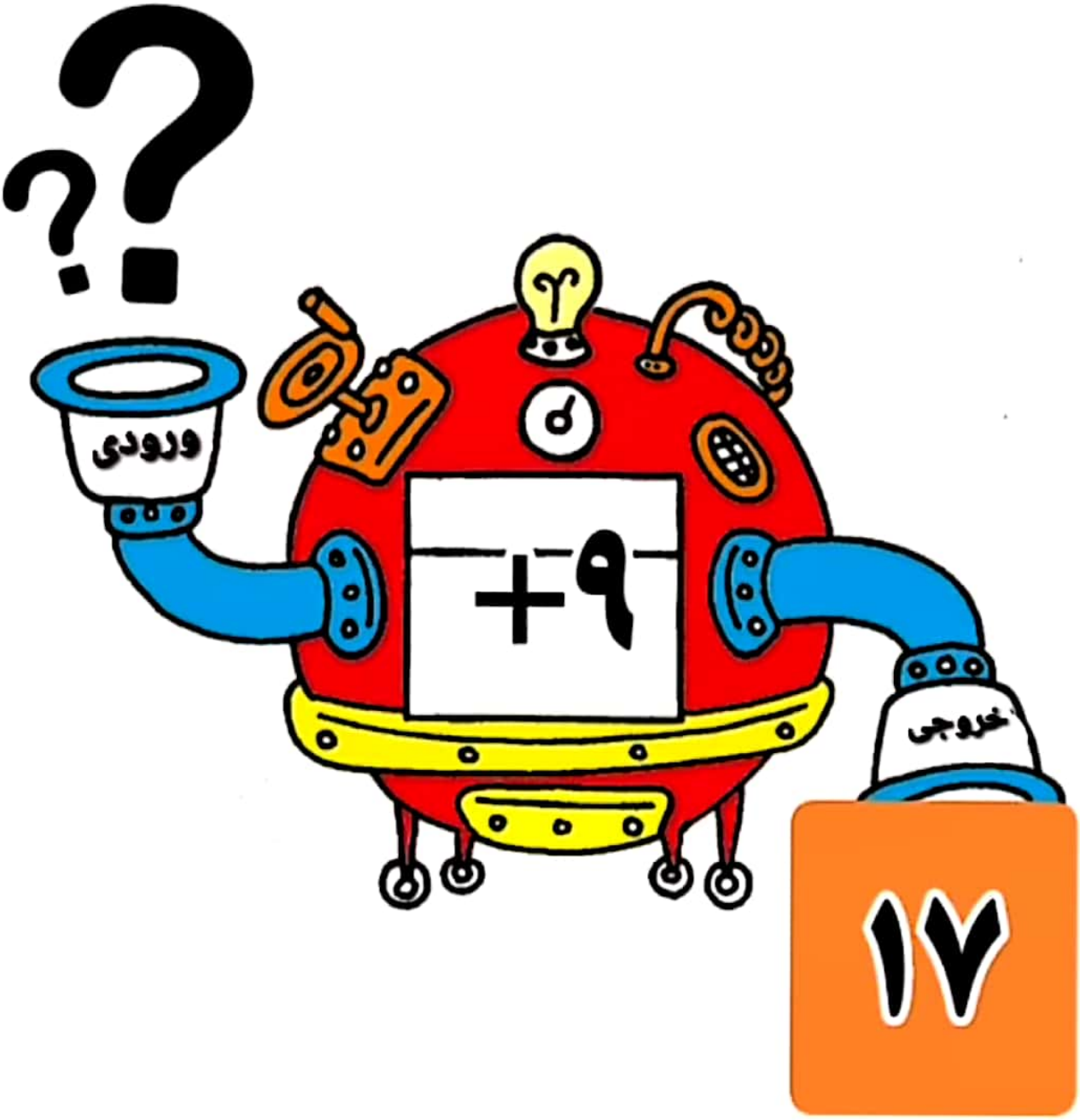

Scanned with CamScanner

حالا جواب با شما

۱۴

+۱۲

۱۶

Scanned with CamScanner