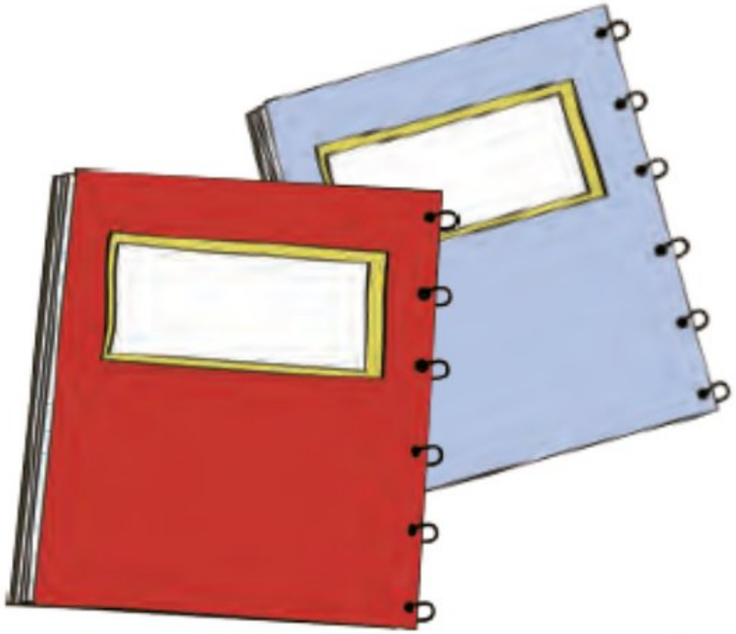

۱ــ جواد برای شرکت در جشن نیکوکاری ۲۴ دفترچه خریده است. او می‌خواهد دفترچه‌ها را بسته‌بندی کند و در هر بسته ۳ دفترچه قرار دهد.

جواد چند بسته دفترچه می‌تواند درست کند؟

با رسم شکل مسئله را حل کنید.

حالا برای شکلی که کشیده‌اید، یک عبارت ضرب بنویسید.

برای حل کردن مسئله می‌توانید از تقسیم روبه‌رو استفاده کنید.

به کمک عبارت ضرب یا شکلی که کشیده‌اید، پاسخ تقسیم را بنویسید.

۲ــ اگر جواد بخواهد دفترچه‌هایش را در بسته‌های ۴ تایی قرار دهد، چند بسته درست می‌شود؟ برای این مسئله یک عبارت تقسیم بنویسید.

برای پیدا کردن حاصل تقسیم از ضرب روبه‌رو استفاده کنید.

$\square \times ۴ = ۲۴$

Scanned with CamScanner

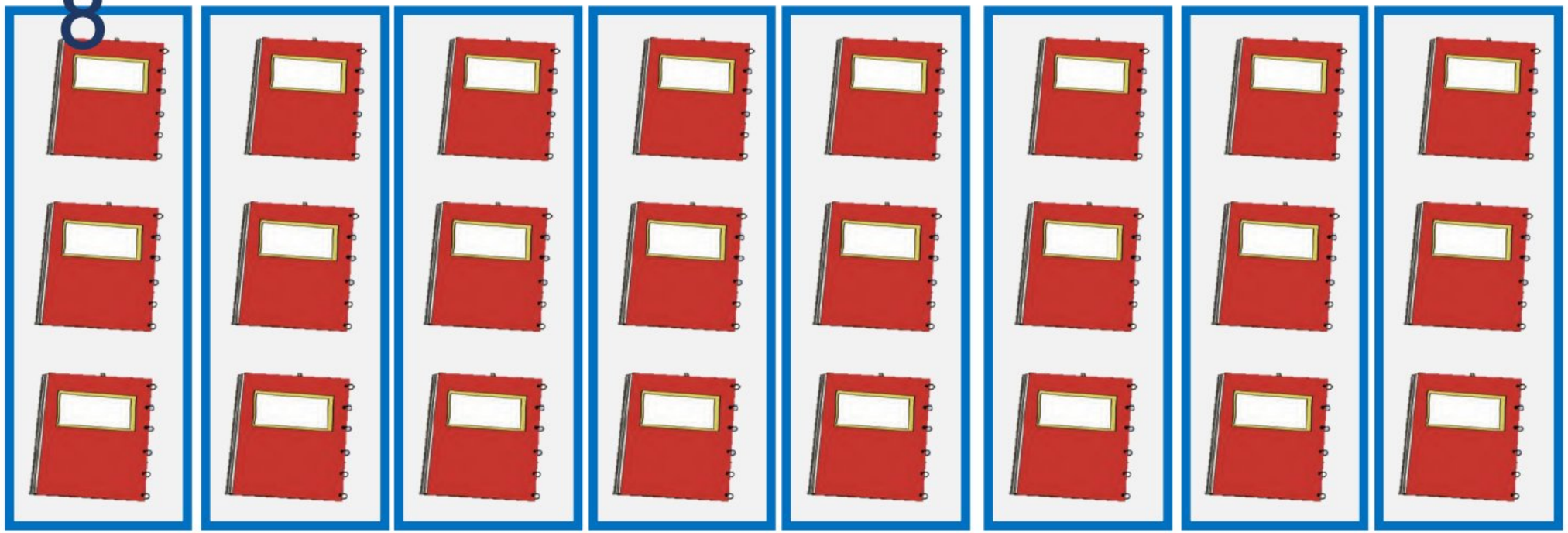

۱ــ جواد برای شرکت در جشن نیکوکاری ۲۴ دفترچه خریده است. او می‌خواهد دفترچه‌ها را بسته‌بندی کند و در هر بسته ۳ دفترچه قرار دهد.

۲۴÷۳= 8

جواد چند بسته دفترچه می‌تواند درست کند؟ 8 بسته دفترچه می تواند درست کند.

با رسم شکل مسئله را حل کنید.

حالا برای شکلی که کشیده‌اید، یک عبارت ضرب بنویسید.

3 × 8 = 24

Scanned with CamScanner

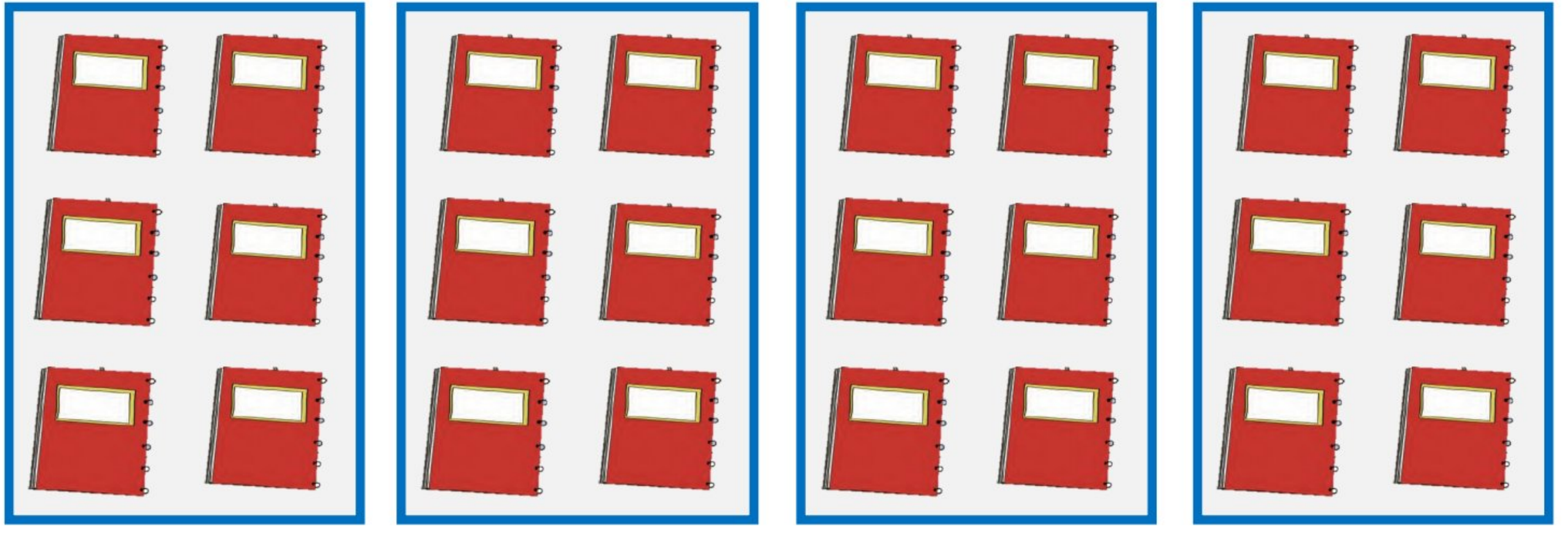

۲ــ اگر جواد بخواهد دفترچه‌هایش را در بسته‌های ۴ تایی قرار دهد، چند بسته درست می‌شود؟ برای این مسئله یک عبارت تقسیم بنویسید.

برای پیدا کردن حاصل تقسیم از ضرب روبه‌رو استفاده کنید.

$\boxed{6} \times ۴ = ۲۴$

$24 \div 6 = 4$

Scanned with CamScanner

۱ــ شکل‌های زیر را دسته‌بندی کنید. تعداد شکل‌های هر دسته در کنار آن نوشته شده است.

با نوشتن یک تقسیم، تعداد دسته‌ها را پیدا کنید.

۴

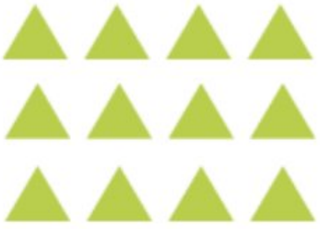

____ ÷ ____ = ____

۳

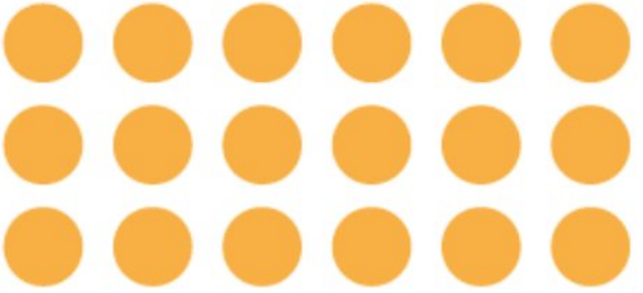

____ ÷ ____ = ____

۵

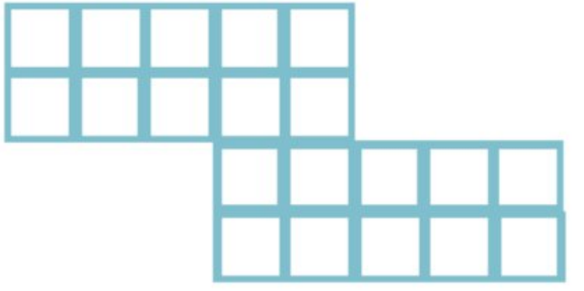

____ ÷ ____ = ____

۶

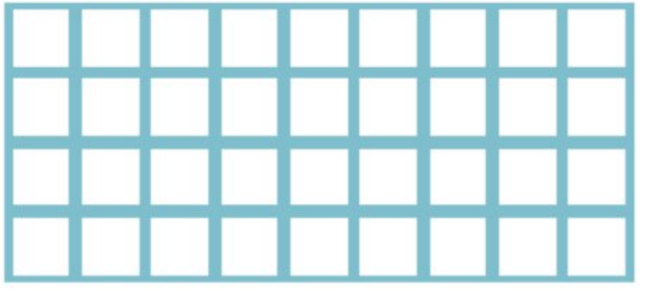

____ ÷ ____ = ____

Scanned with CamScanner

۱ــ شکل‌های زیر را دسته‌بندی کنید. تعداد شکل‌های هر دسته در کنار آن نوشته شده است.

با نوشتن یک تقسیم، تعداد دسته‌ها را پیدا کنید.

۳

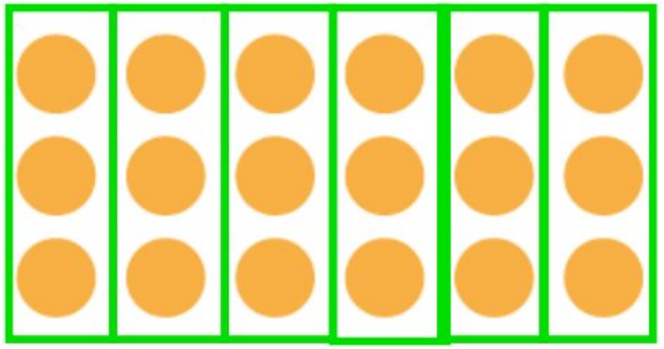

18 ÷ 3 = 6

۴

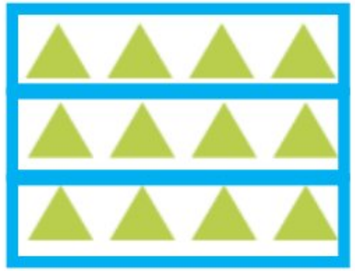

12 ÷ 4 = 3

۶

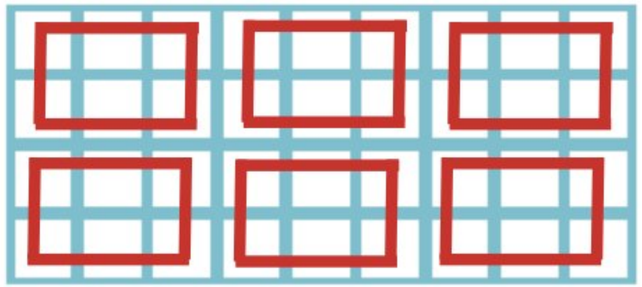

36 ÷ 6 = 6

۵

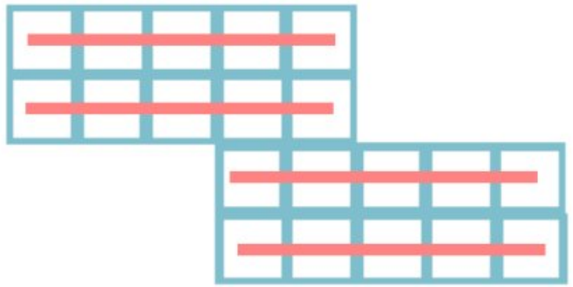

20 ÷ 5 = 4

Scanned with CamScanner

۲ــ تعداد شکلات‌ها در دایره‌ها نوشته شده است. با توجّه به تعداد بشقاب‌ها، شکلات‌ها را به‌تعداد مساوی تقسیم کنید. تعداد شکلات‌های هر بشقاب را با یک تقسیم به دست آورید.

۱۲

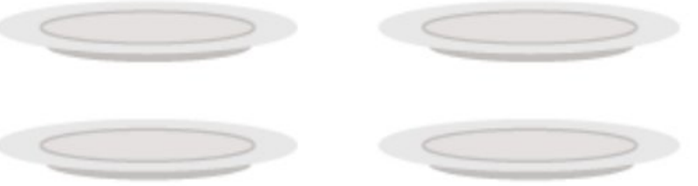

_____ ÷ _____ = _____

۱۸

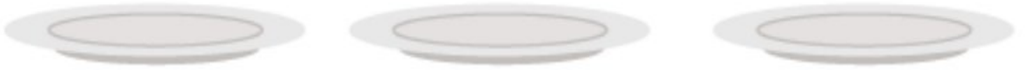

_____ ÷ _____ = _____

۳ــ برای محورهای زیر یک تقسیم بنویسید.

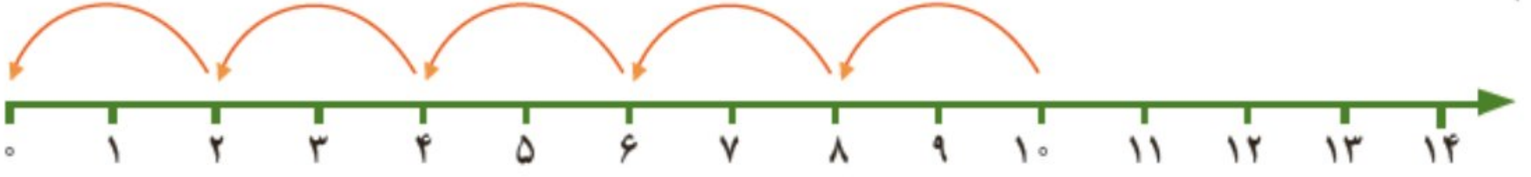

۱۰ ÷ ۲ = _____

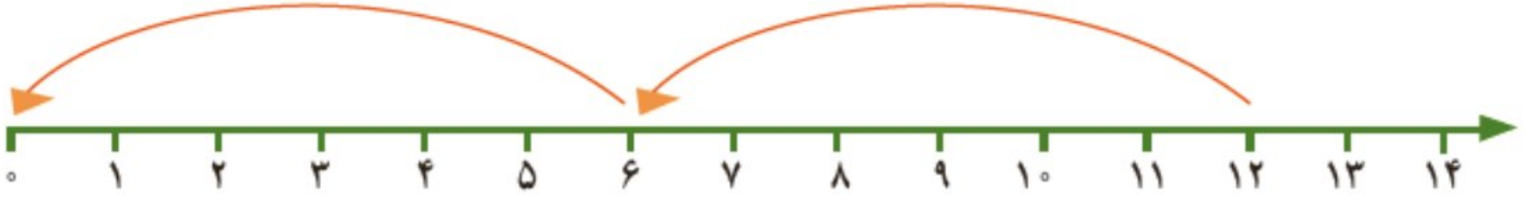

_____ ÷ _____ = _____

Scanned with CamScanner

۲ــ تعداد شکلات‌ها در دایره‌ها نوشته شده است. با توجّه به تعداد بشقاب‌ها، شکلات‌ها را به‌تعداد مساوی تقسیم کنید. تعداد شکلات‌های هر بشقاب را با یک تقسیم به دست آورید.

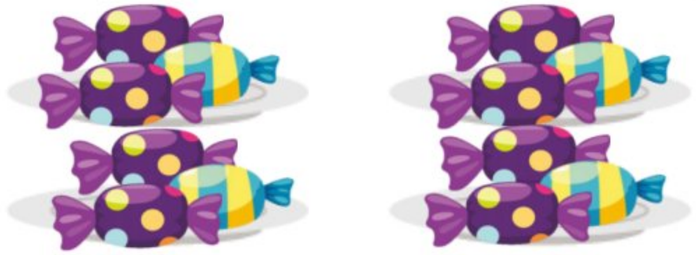

۱۲

$12 \div 4 = 3$

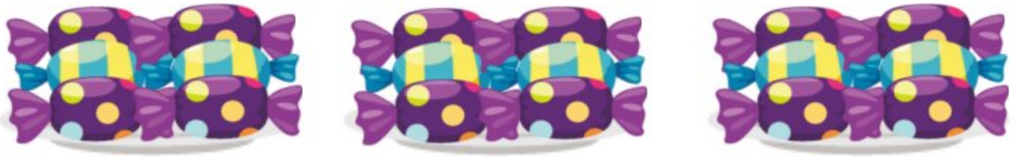

۱۸

$18 \div 3 = 6$

۳ــ برای محورهای زیر یک تقسیم بنویسید.

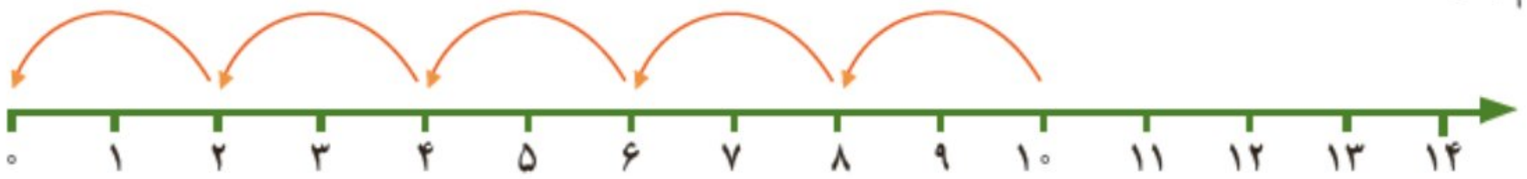

$۱۰ \div ۲ = 5$

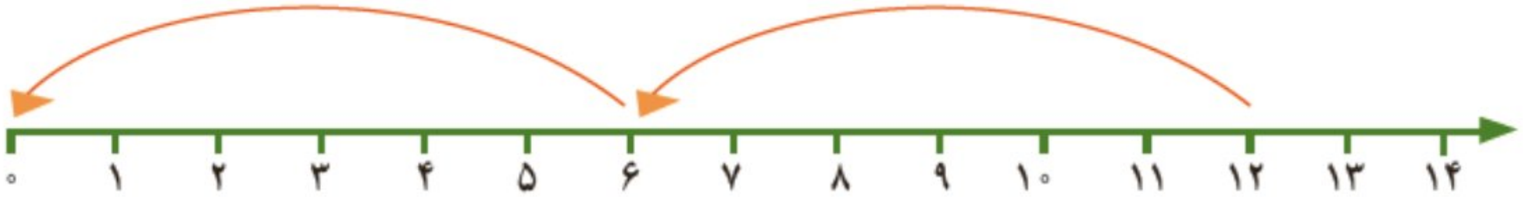

$12 \div 6 = 2$

Scanned with CamScanner