کاربرگ مساحت

۶.

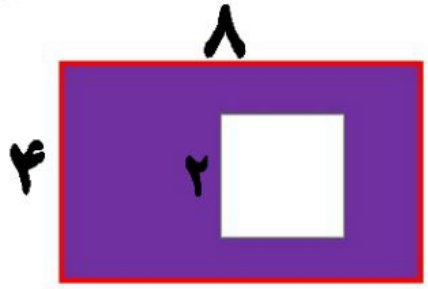

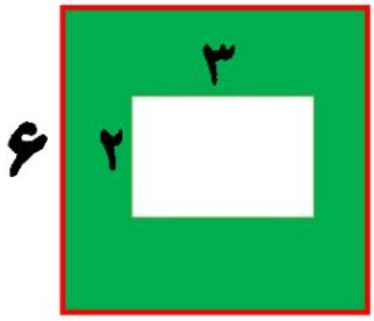

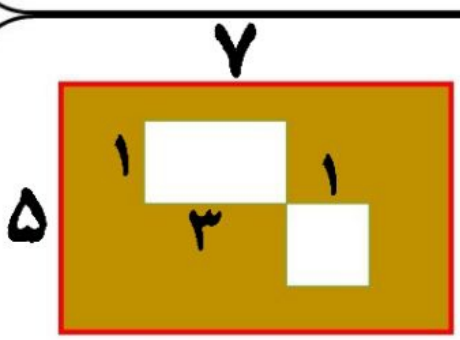

مساحت قسمت رنگی شکل های زیر را به دست آورید.

۱ –

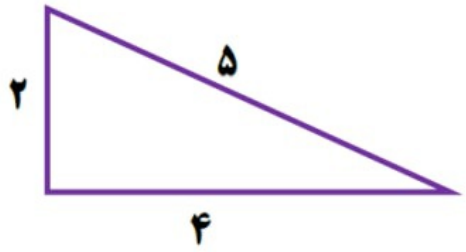

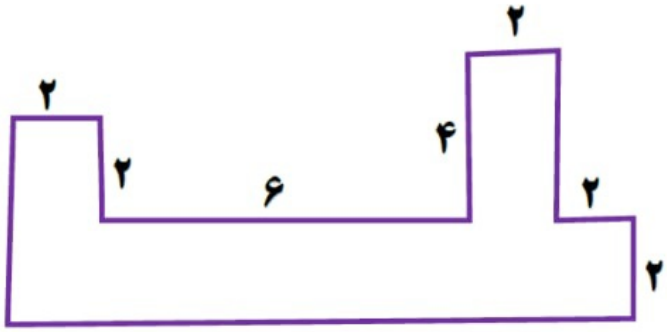

محیط شکل های زیر را حساب کن .

۲-

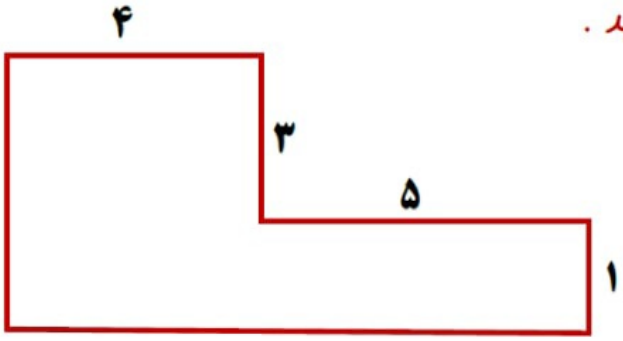

مساحت شکل زیر را حساب کنید .