۱- بین دو عدد ۲۴ تا ۸۶، چند مضرب عدد ۹ وجود دارد؟

۱) ۹ ۲) ۱۱

۳) ۴ ۴) ۷

۲- ثلث دوازده تا صدهزار چند می‌شود؟

۱) چهل تا ده‌هزار ۲) سه تا صدهزار

۳) سی تا صد هزار ۴) چهار تا ده‌هزار

۳- دهگان میلیون کوچکترین عدد ۱۰ رقمی (بدون ارقام تکراری) که طبقه‌ی هزار آن ۲۹۱ است، کدام است؟

۱) صفر ۲) ۴

۳) ۵ ۴) ۷

۴-

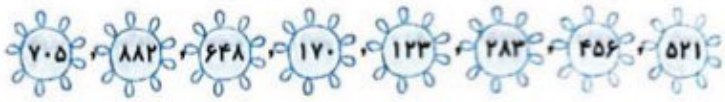

چه کسری از اعداد زیر هم بر ۳ و هم بر ۹ بخش‌پذیر هستند؟

۱) $\frac{۵}{۸}$ ۲) $\frac{۱}{۲}$ ۳) $\frac{۳}{۸}$ ۴) $\frac{۱}{۴}$

۵-

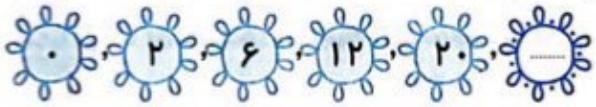

پانزدهمین عدد در الگوی عددی زیر کدام است؟

۱) ۱۲۰ ۲) ۲۱۰ ۳) ۲۲۰ ۴) ۱۱۰

۶-

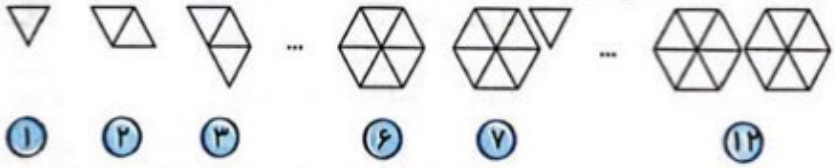

در الگوی زیر، شکل ۱۲۱ اُم از چند شش ضلعی کامل درست شده است؟

۱) ۲۱ ۲) ۲۰ ۳) ۱۹ ۴) ۲۲

۷- بین اعداد طبیعی ۱ تا ۲۵، تعداد اعداد بخش‌پذیر بر ۳، چند برابر تعداد اعداد بخش‌پذیر بر ۹ است؟

۱) ۲ ۲) ۳

۳) ۴ ۴) ۵

۸-

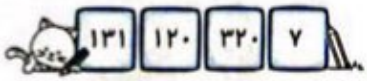

مجموع باقی‌مانده‌های تقسیم اعداد زیر بر ۵ کدام است؟

۱) ۱ ۲) ۲ ۳) ۳ ۴) صفر

Scanned with CamScanner

Scanned with CamScanner

۹- یک قورباغه روی نقطه‌ی ۱۶- محور ایستاده است. اگر در هر پرش این قورباغه ۳ واحد به سمت راست حرکت کند، قورباغه روی کدام نقطه هرگز قرار نمی‌گیرد؟

۱) ۷-
۲) ۱-
۳) ۲
۴) ۴

۱۰- چند عدد کوچک‌تر از ۴۰ و بزرگ‌تر از صفر وجود دارند که بر عدد ۳ بخش‌پذیرند، ولی بر ۹، بخش‌پذیر نیستند؟

۱) ۹
۲) ۱۳
۳) ۴
۴) ۲۰

۱۱- در مربع خالی چه رقمی باید قرار داد تا عدد حاصل بر ۱۲ بخش‌پذیر باشد؟ (۳۱۲۱ [ ])

۱) ۸
۲) ۹
۳) صفر
۴) ۲

۱۲- دمای هوای شهر ساری از روز اول زمستان دارای الگوی زیر است. دمای این شهر در روز پانزدهم زمستان چند درجه است؟

۵ ، ۸ ، ۴ ، ۷ ، ۳ ، ...

۱) ۳
۲) ۱-
۳) صفر
۴) ۲-

۱۳- اگر ساعت ۱۰ صبح را مبدأ درنظر بگیریم و هر دقیقه یک واحد صحیح باشد، کدام‌یک از گزینه‌های زیر ساعت ۲ و ۲۵ دقیقه‌ی بعدازظهر را می‌تواند درست نشان دهد؟ (جهت مثبت در جهت حرکت عقربه‌های ساعت است.)

۱) ۲۶۵+
۲) ۲۲۵-
۳) ۲۶۵-
۴) ۲۲۵+

۱۴- عددی بر ۱۲ بخش‌پذیر است، ولی بر ۱۸ بخش‌پذیر نیست. کدام گزینه در مورد این عدد همواره درست است؟

۱) بر ۸ بخش‌پذیر است.
۲) بر ۹ بخش‌پذیر است.
۳) بر ۶ بخش‌پذیر است.
۴) عدد فرد است.

۱۵- بزرگ‌ترین عدد سه رقمی که بر ۳ و ۵ بخش‌پذیر است، بر کدام‌یک از اعداد زیر حتماً بخش‌پذیر نیست؟

۱) ۳۰
۲) ۱۵
۳) ۱۲۰
۴) ۴۵

۱۶- عدد بعدی در الگوی عددی زیر، کدام است؟

۱ ، ۴ ، ۱۴ ، ۴۵ ، ؟

۱) ۱۲۷
۲) ۱۴۴
۳) ۱۶۱
۴) ۱۳۹

Scanned with CamScanner

Scanned with CamScanner

۱۷- مجموع ارقام بزرگ‌ترین عدد ۳ رقمی کوچک‌تر از ۲۰۰ که بر اعداد ۲، ۳، ۶ و ۹ بخش‌پذیر است، چقدر است؟

۱) ۱۸
۲) ۹
۳) ۱۹
۴) ۱۷

۱۸- مساحت کشور ایران، یک میلیون و ششصد و چهل و هشت هزار و یک صد و نود و پنج کیلومترمربع و مساحت کشور هندوستان، سه میلیون و دویست و هشتاد و هفت هزار و دویست و شصت و سه کیلومترمربع است. مجموع مساحت این دو کشور به کدام عدد زیر نزدیک‌تر است؟

۱) ۳۰۰۰۰۰۰
۲) ۴۰۰۰۰۰۰
۳) ۵۰۰۰۰۰۰
۴) ۶۰۰۰۰۰۰

۱۹-

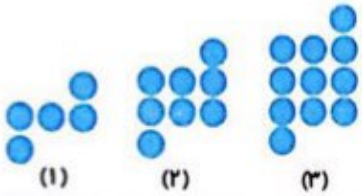

در الگوی هندسی زیر، شکل صدم از چند دایره ساخته می‌شود؟

۱) ۳۰۰
۲) ۲۹۸
۳) ۳۰۱
۴) ۳۰۲

۲۰- اگر ساعت ′۷:۲۵ صبح را مبدأ و هر دقیقه را یک واحد درنظر بگیریم، ساعت ′۲:۴۵ بعد از ظهر را با کدام عدد زیر می‌توان نمایش داد؟ (جهت مثبت در جهت حرکت عقربه‌های ساعت است)

۱) ۷۲۰
۲) -۷۲۰
۳) ۴۴۰
۴) -۴۴۰

۲۱- کدام عدد بین قرینه‌ی اعداد ۲۷ و ۱۸- قرار دارد؟

۱) ۲۰
۲) ۲۵
۳) -۳۰
۴) -۲۳

۲۲- الگوی عددهای مربعی شامل کدام‌یک از عددهای زیر است؟ (عددهای مربعی از ضرب یک عدد در خودش به‌دست می‌آیند.)

۱) ۵۱
۲) ۶۱
۳) ۷۱
۴) ۸۱

۲۳- بزرگ ترین عدد ۳ رقمی با ارقام غیرتکراری که بر ۲ و ۳ بخش‌پذیر است امّا بر ۹ بخش‌پذیر نیست، کدام است؟

۱) ۹۹۶
۲) ۹۵۶
۳) ۹۸۴
۴) ۹۸۶

Scanned with CamScanner

Scanned with CamScanner

۲۴-

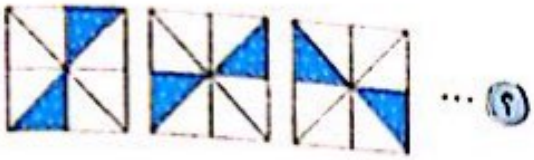

سی و هشتمین شکل الگوی زیر، کدام خواهد بود؟

؟ ...

۱) 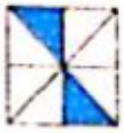

۲) 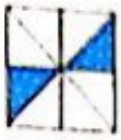

۳) 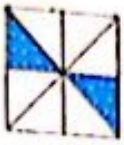

۴) 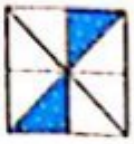

Scanned with CamScanner