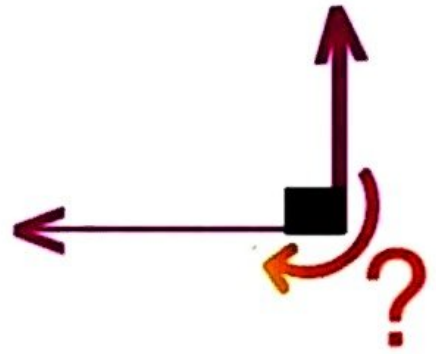


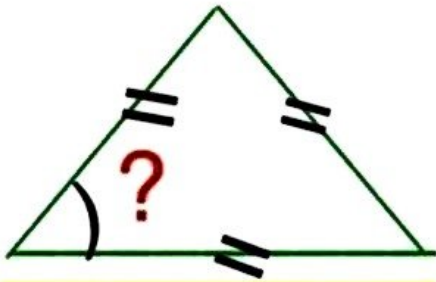
اندازه ی زاویه های مورد نظر را به دست آورید



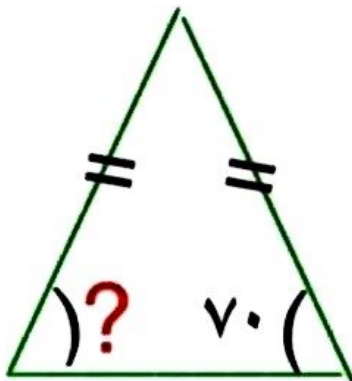
مجموع زاویه های مستطیل؟




اندازه ی زاویه های مورد نظر را به دست آورید



مثلث متساوی الاضلاع



مثلث متساوی الساقین



اندازه ی زاویه های مورد نظر را به دست آورید

