Year: Month: Day: Subject:

۱-

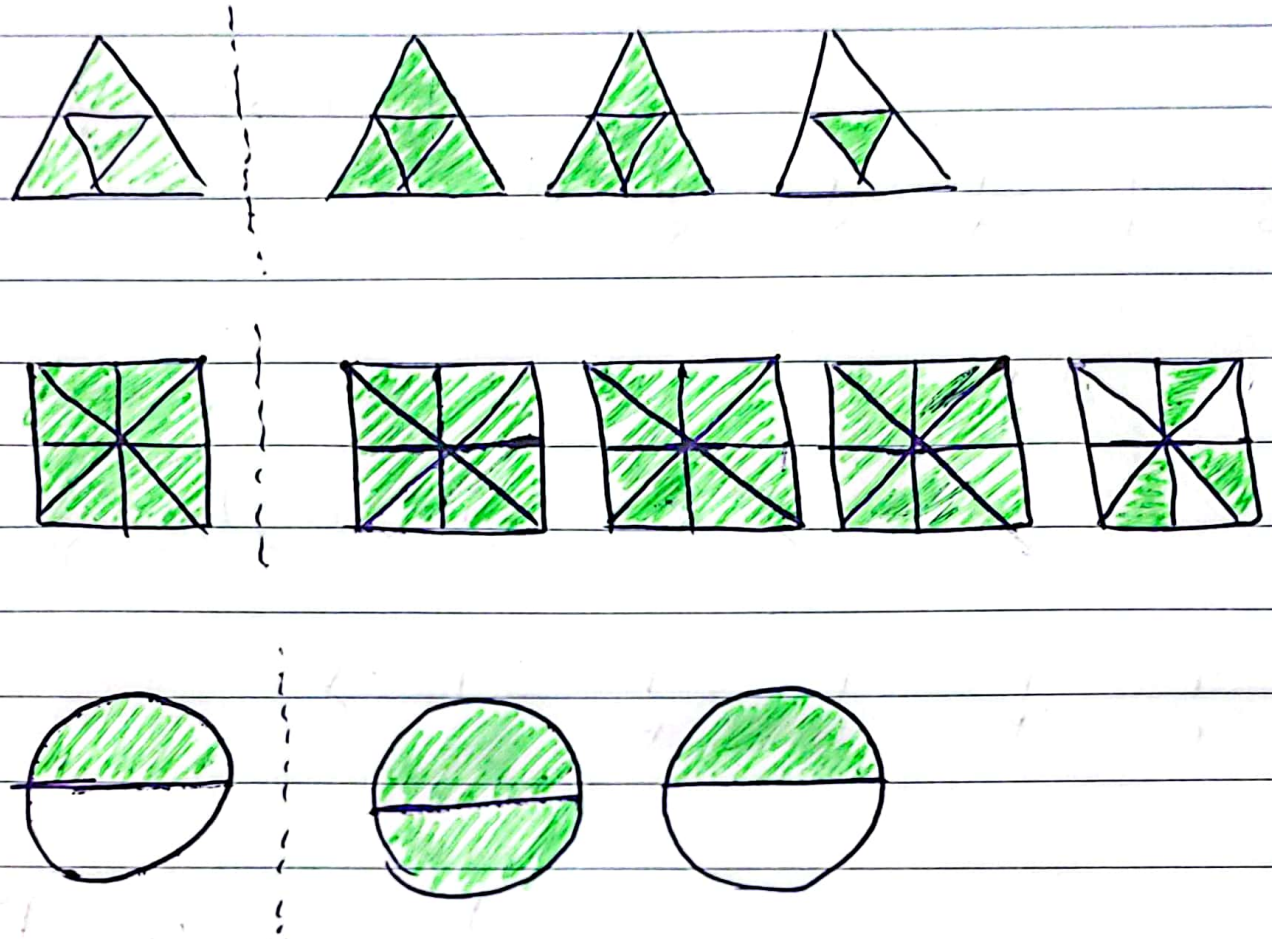

برای هر یک از شکل های زیر عدد مخلوط مناسب بنویسید.

۲- عددهای زیر را روی محور نمایش دهید.

$۲\frac{۱}{۴}$

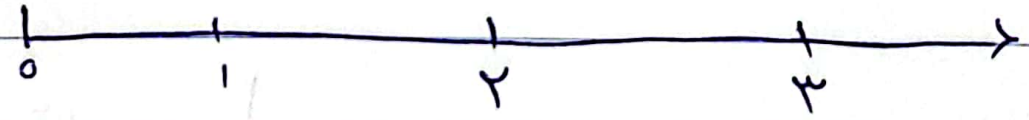

$۳\frac{۲}{۵}$

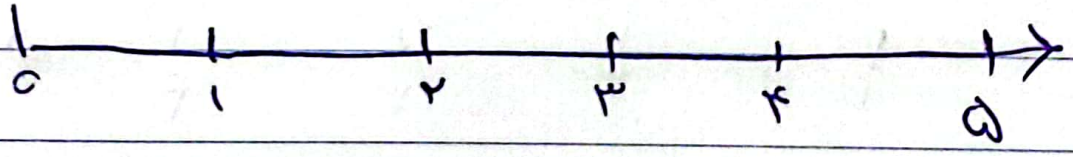

۳) عددهای زیر را روی محور نمایش دهید.

$\frac{۲}{۳}$ مانده به ۴

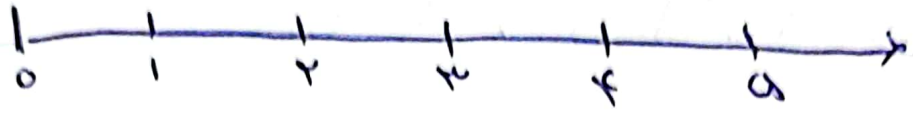

$\frac{۱}{۴}$ بعد از عدد ۲

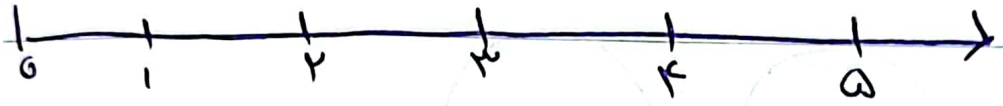

$\frac{۳}{۴}$ مانده به ۲

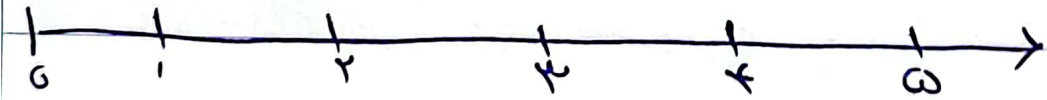

$\frac{۲}{۴}$ بعد از عدد ۳

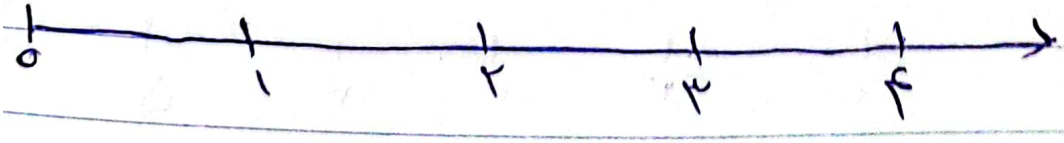