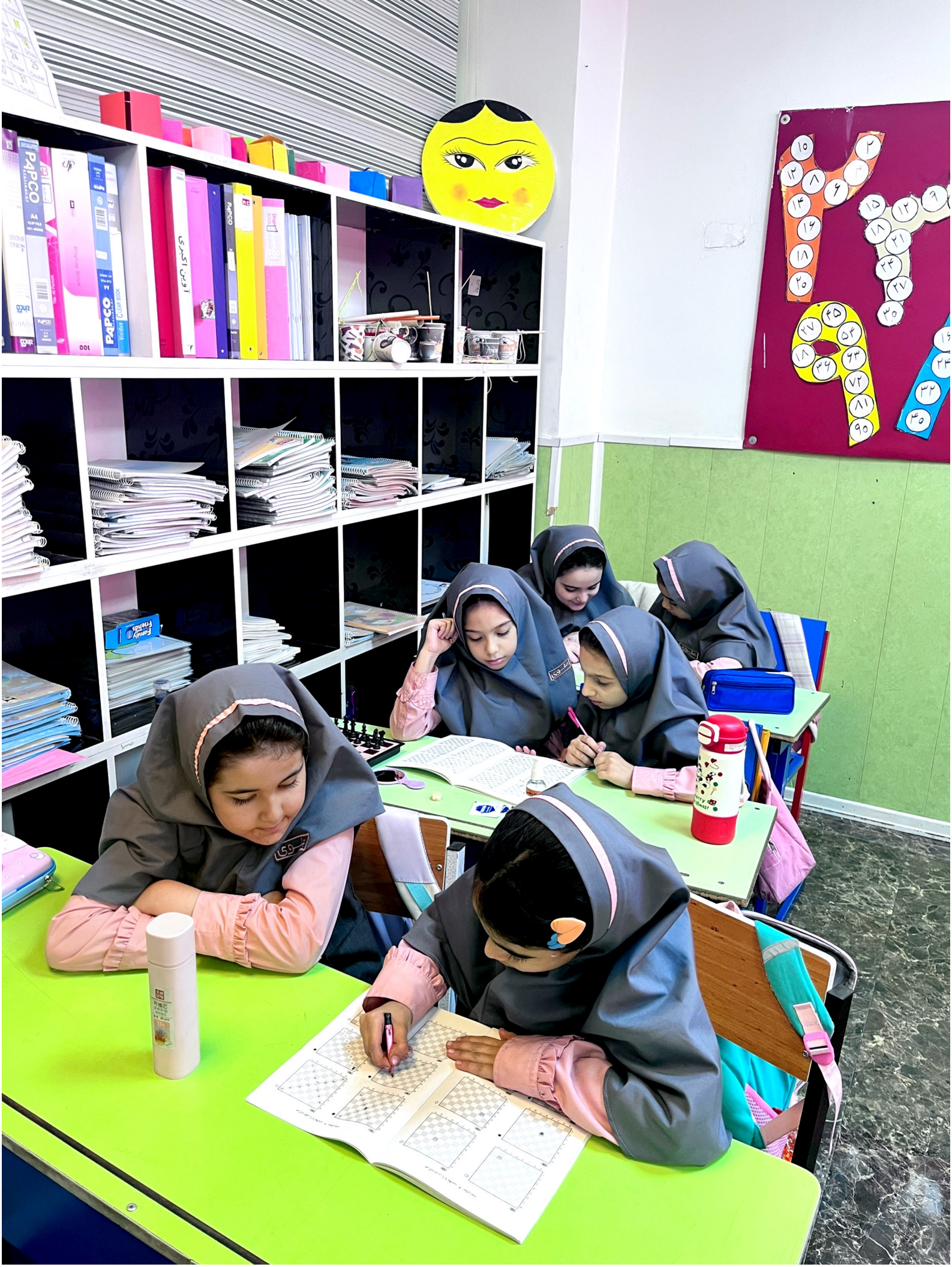

Scanned with CamScanner

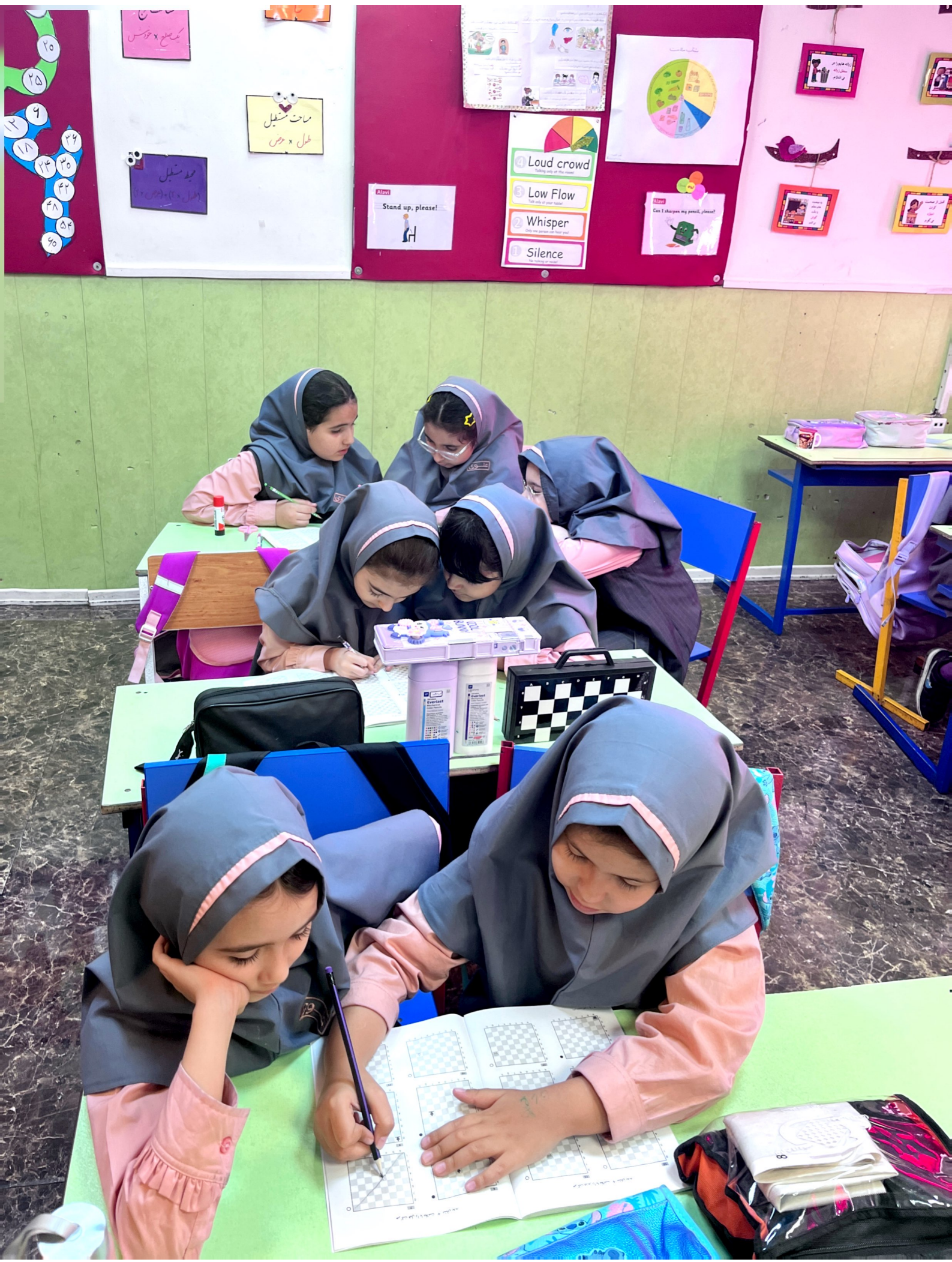

Scanned with CamScanner

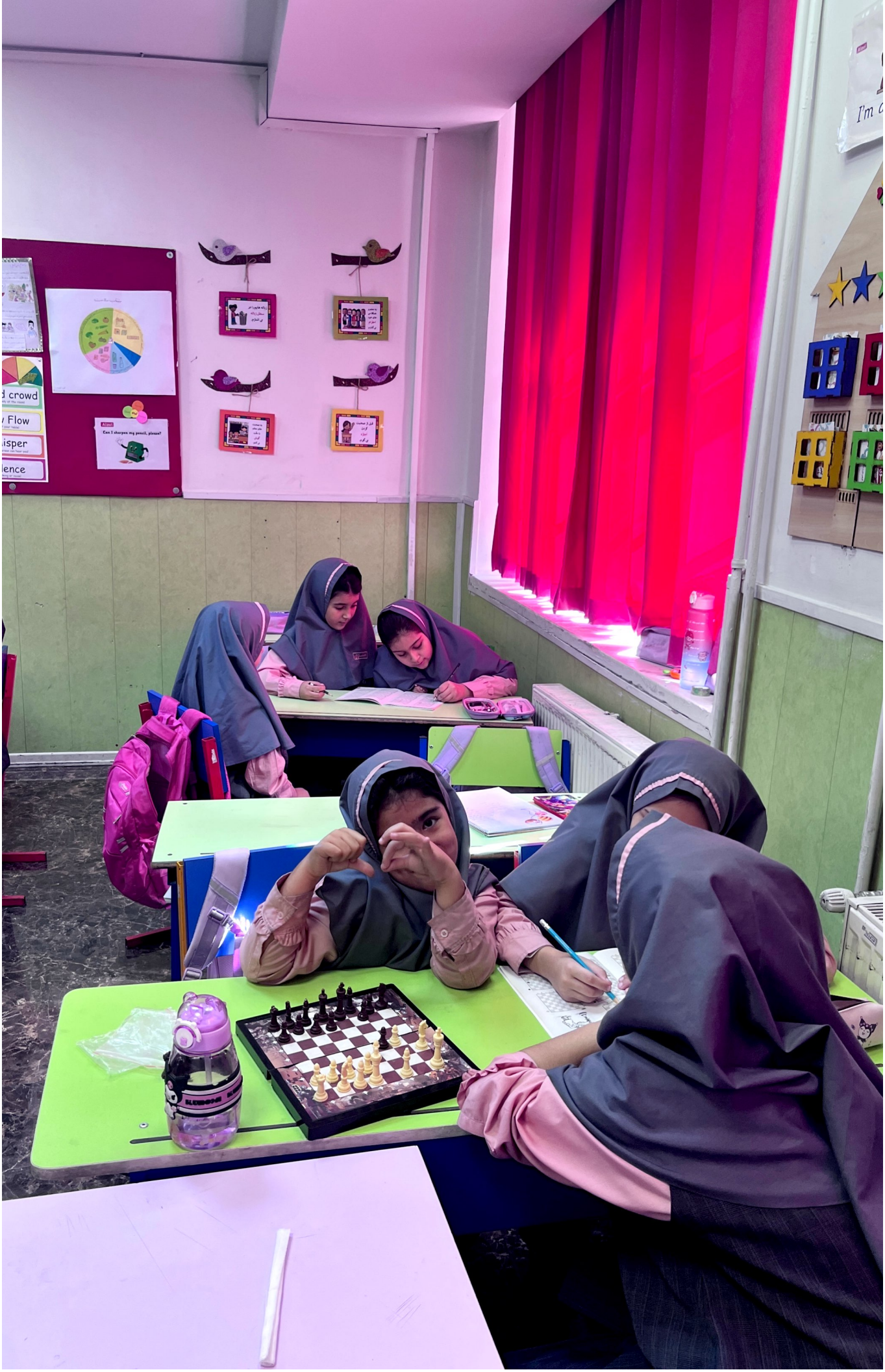

Scanned with CamScanner

کوتاه‌ترین راه(ها) را برای رسیدن به‌خانه ★ نشان بِده.

35

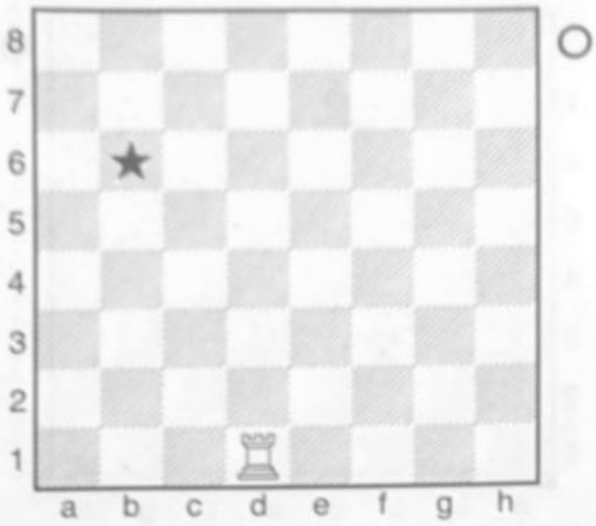

36

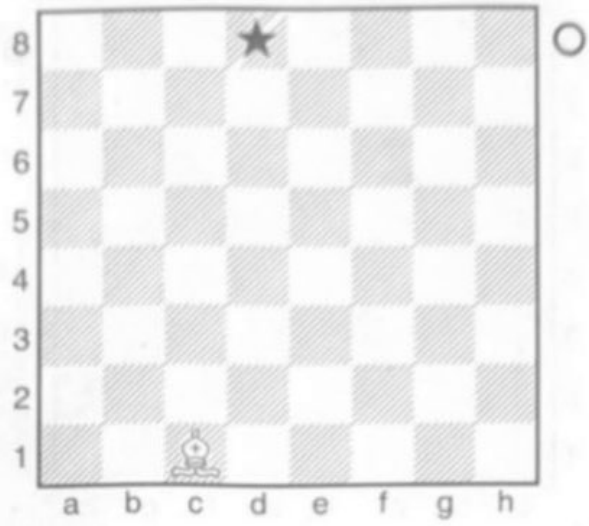

37

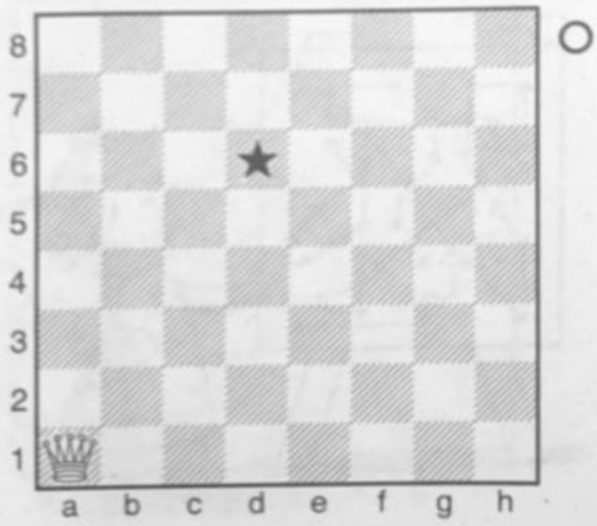

38

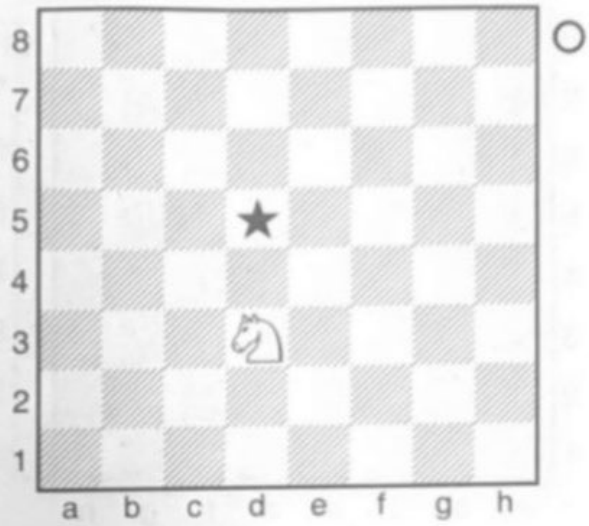

39

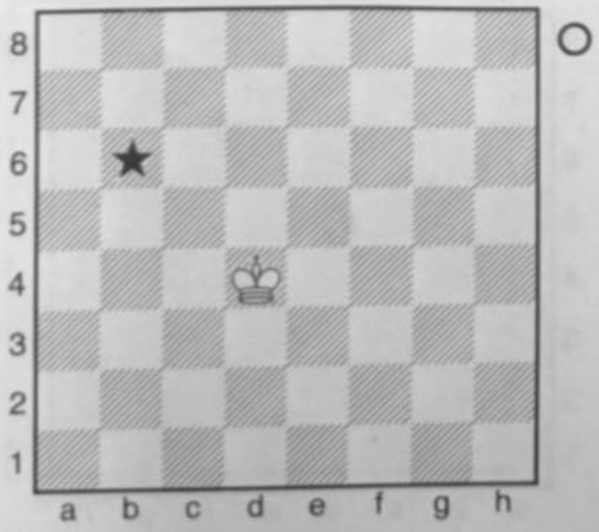

40

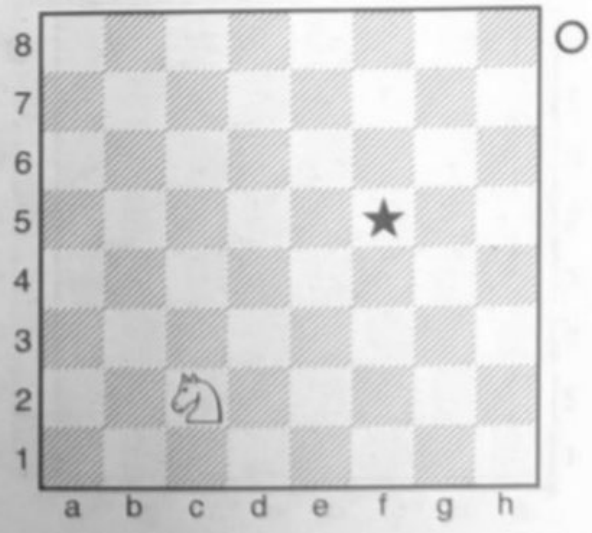

Scanned with CamScanner

Scanned with CamScanner

کوتاه‌ترین راه(ها) را برای رسیدن به‌خانه ★ نشان بده.

41

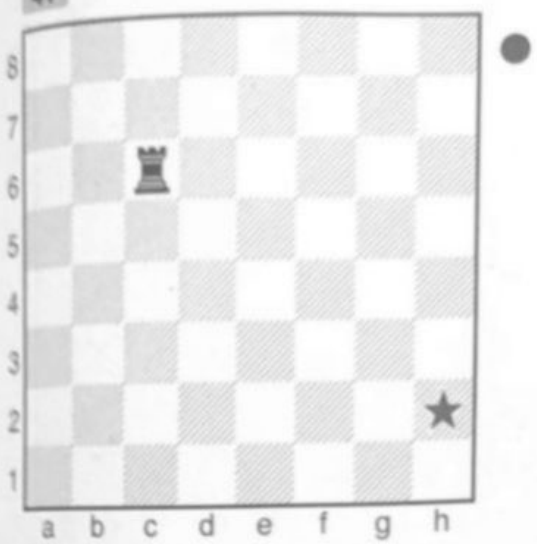

42

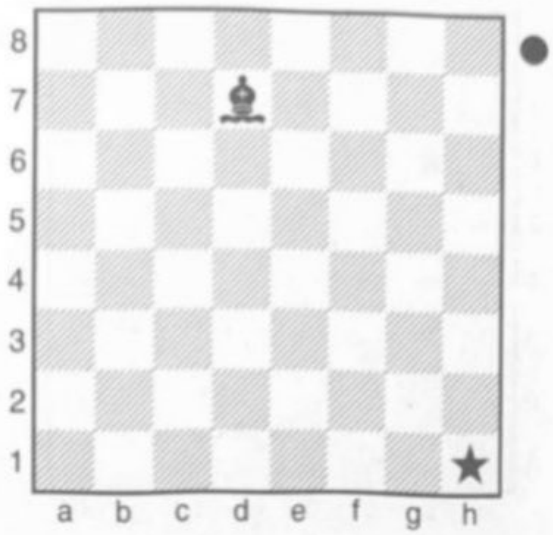

43

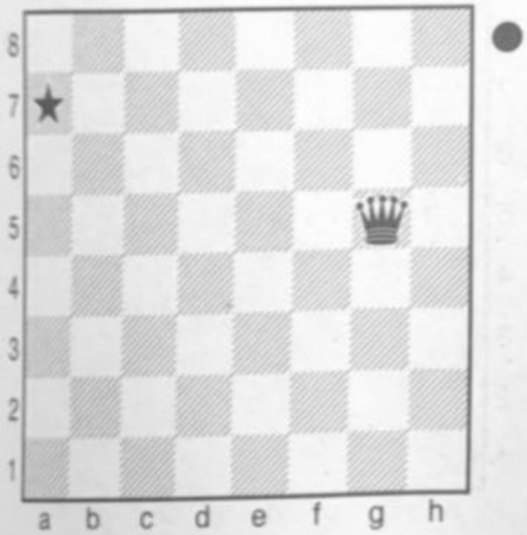

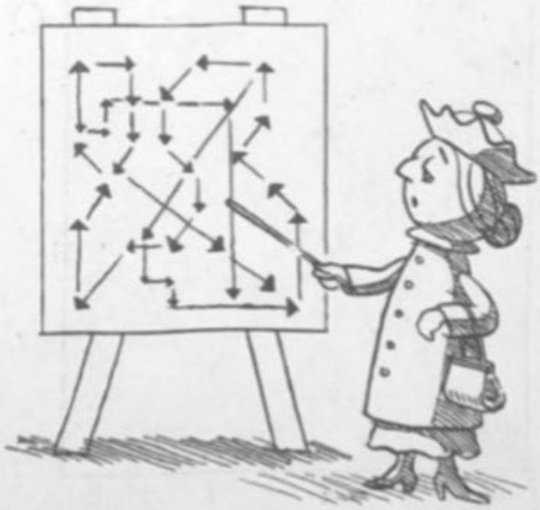

44

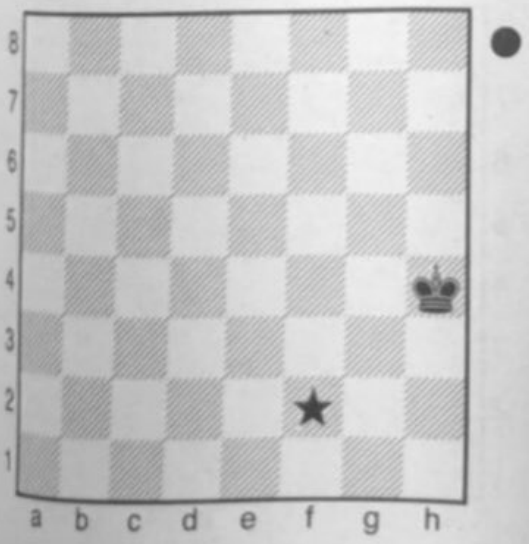

45

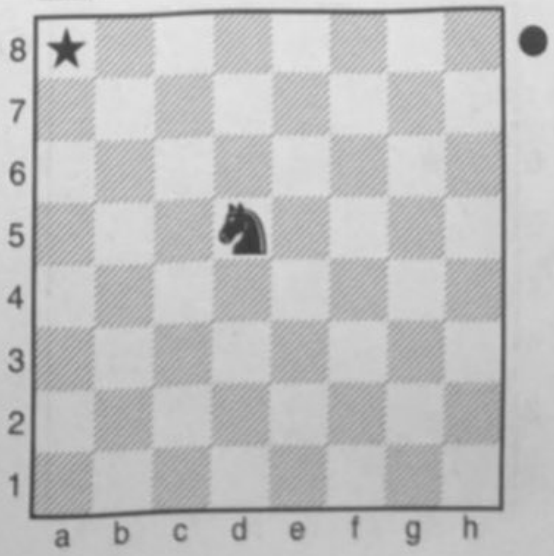

Scanned with CamScanner

Scanned with CamScanner