تمرینات دوره ای علوم
فصل ۲
آنلاین۲۶آذر ماه

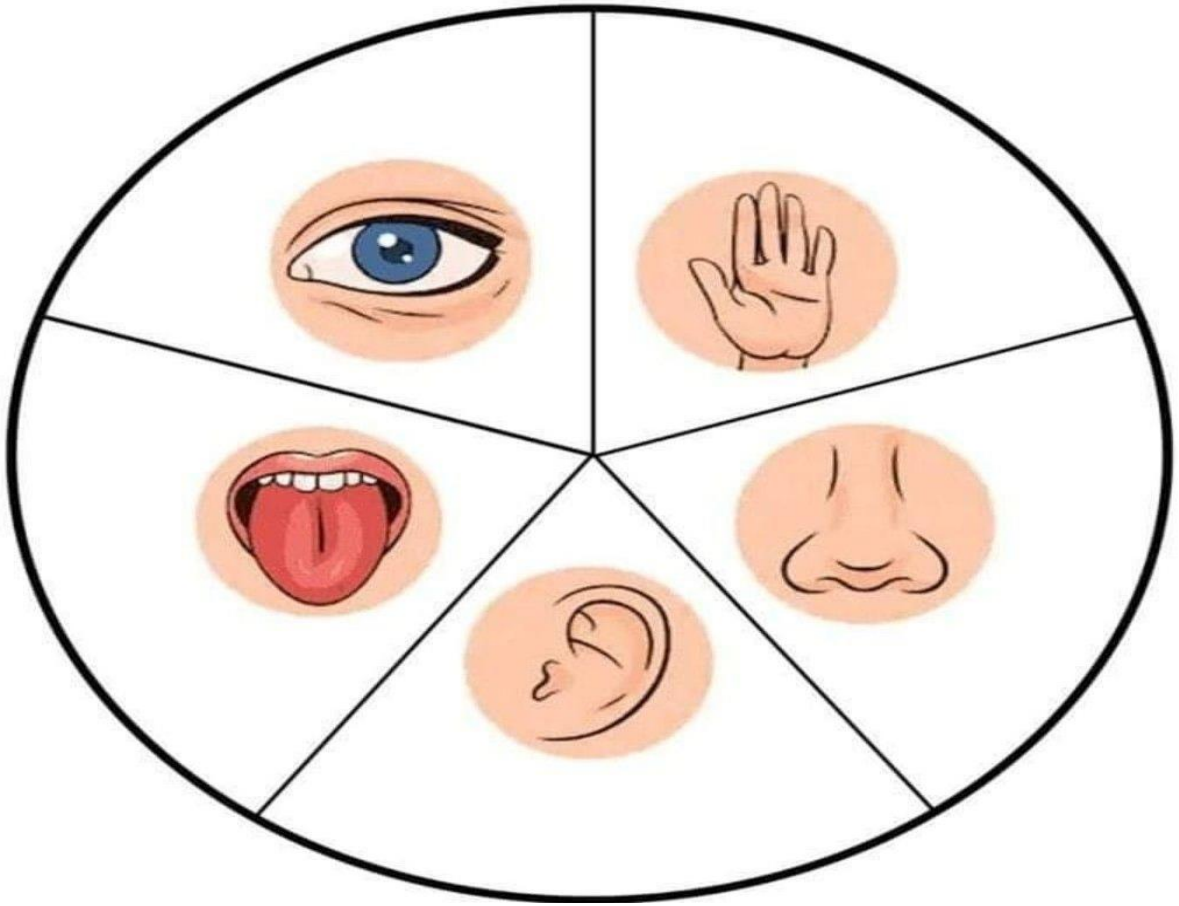

بینایی

بویایی

چشایی

شنوایی

لامسه

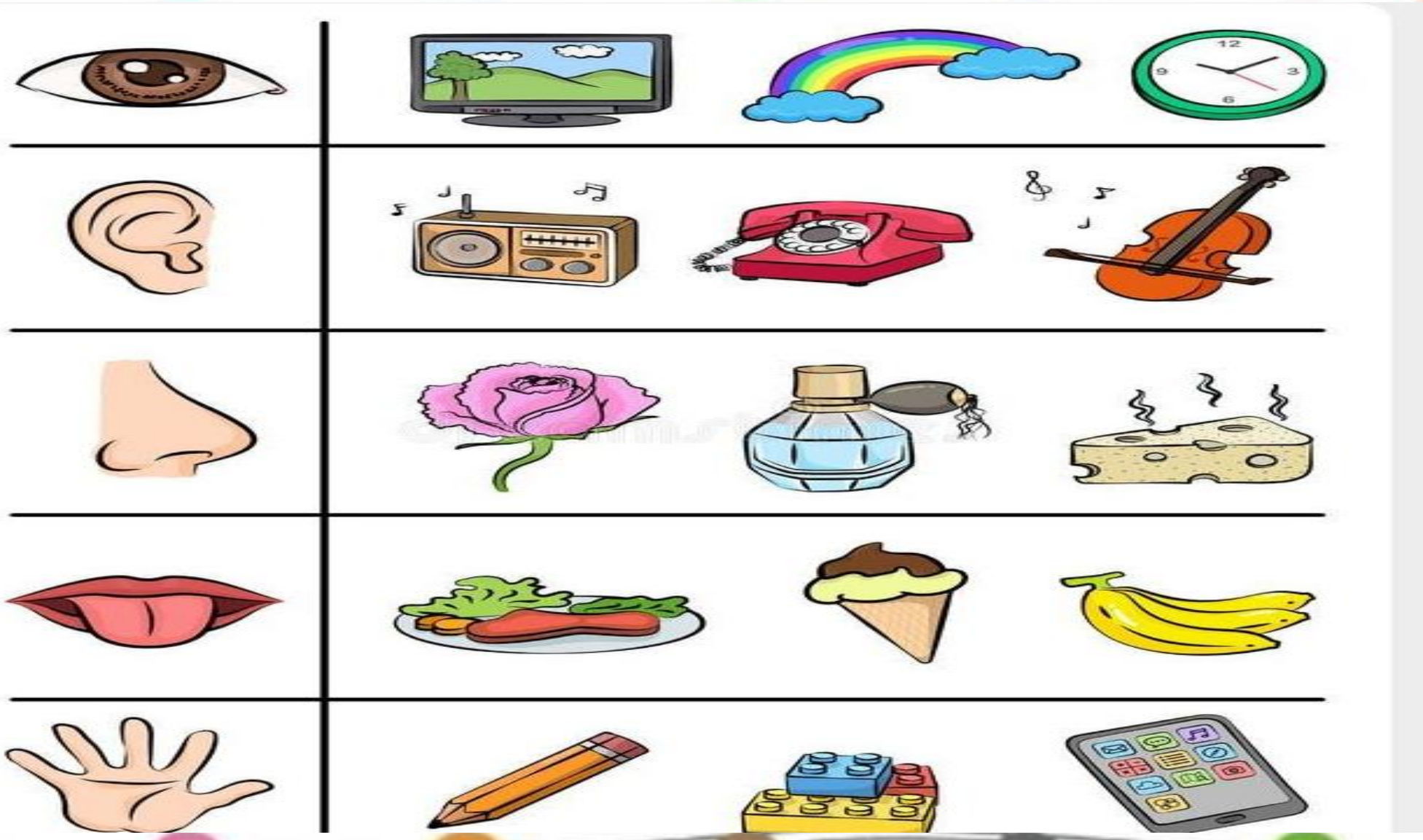

۱-

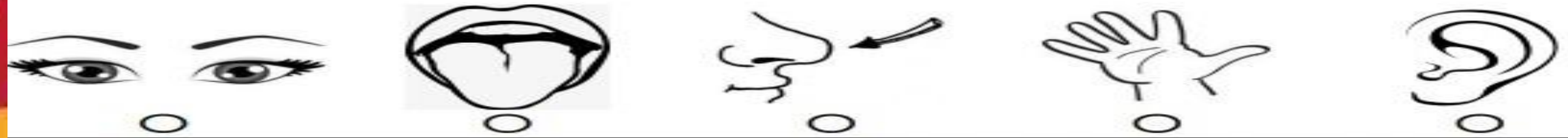

با کدام عضو می‌بینی؟ داخل ○ را رنگ کن.

۲-

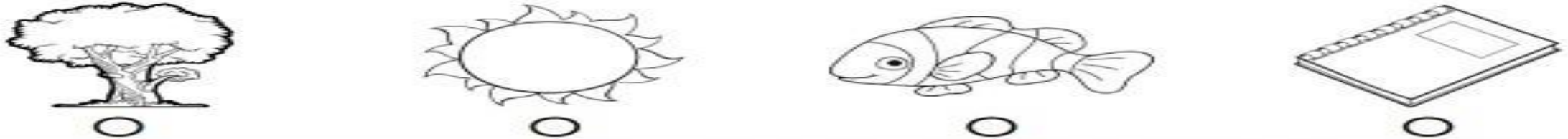

نگاه کردن به کدام یک، به چشم ما آسیب می‌رساند؟

۳-

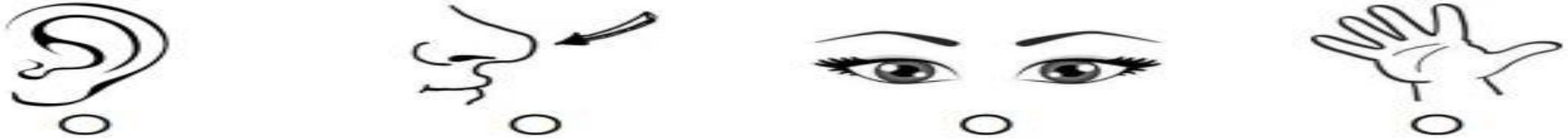

گرما و سرما را با کدام یک بهتر می‌توانی تشخیص دهی؟

۴-

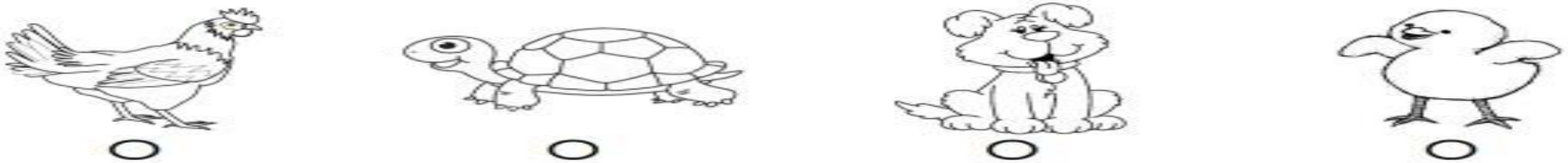

فکر می‌کنی کدام جانور حسّ بویایی قوی‌تری دارد؟

۵-

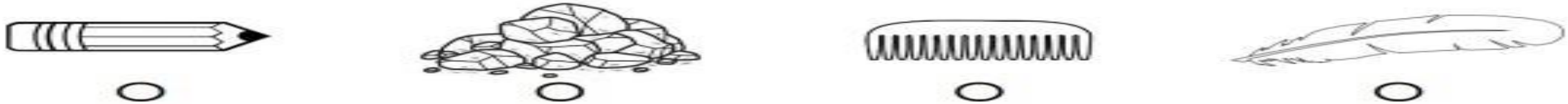

کدام یک نرم‌تر است؟

۱-

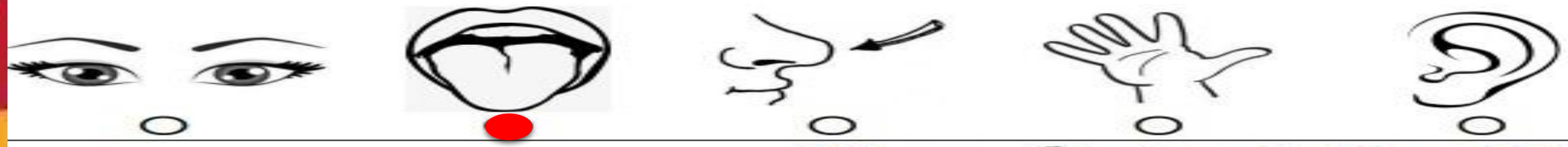

با کدام عضو می‌بینی؟ داخل ○ را رنگ کن.

۲-

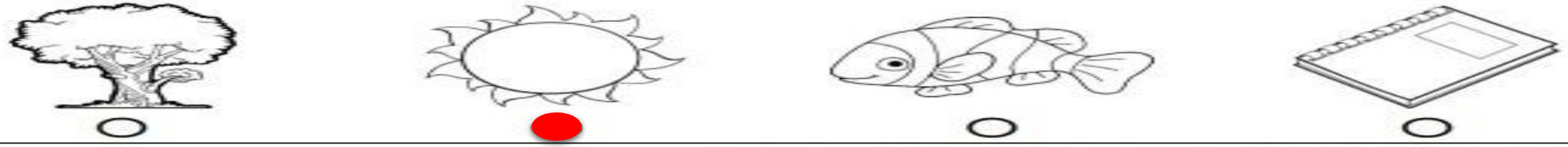

نگاه کردن به کدام یک، به چشم ما آسیب می‌رساند؟

۳-

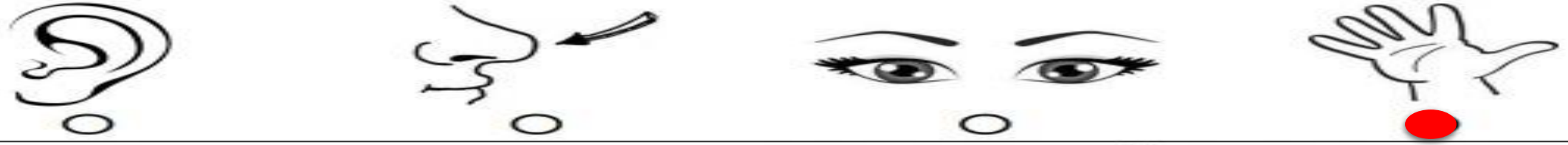

گرما و سرما را با کدام یک بهتر می‌توانی تشخیص دهی؟

۴-

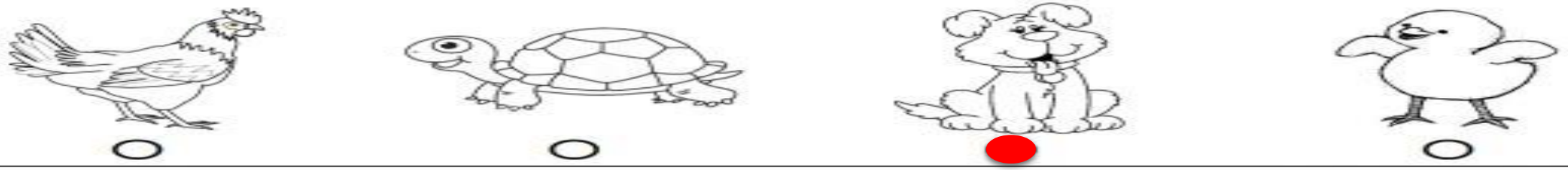

فکر می‌کنی کدام جانور حسّ بویایی قوی‌تری دارد؟

۵-

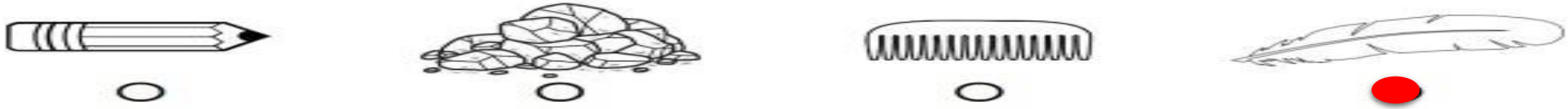

کدام یک نرم‌تر است؟

۶-

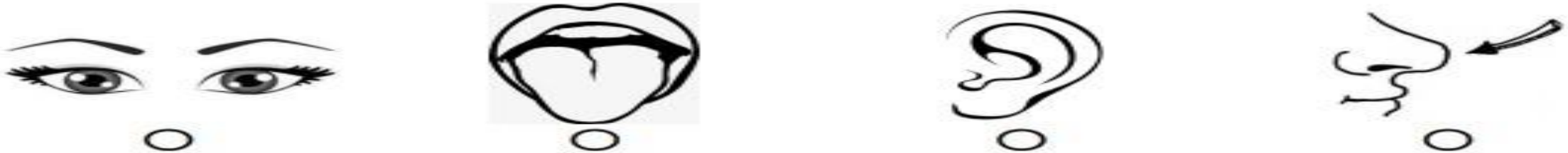

با کدام یک، مزه‌ها را تشخیص می‌دهی؟

۷-

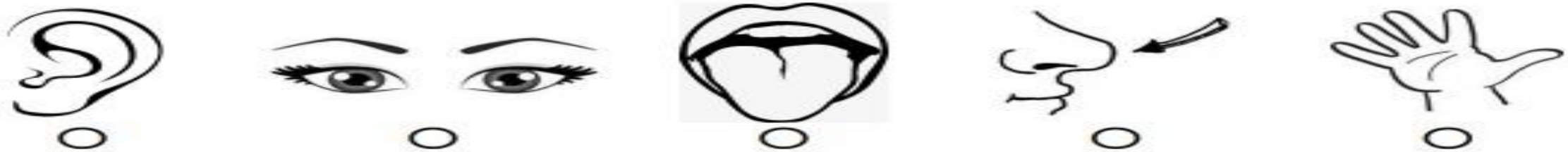

با کدام عضو صداها را می‌شنوی؟

۸-

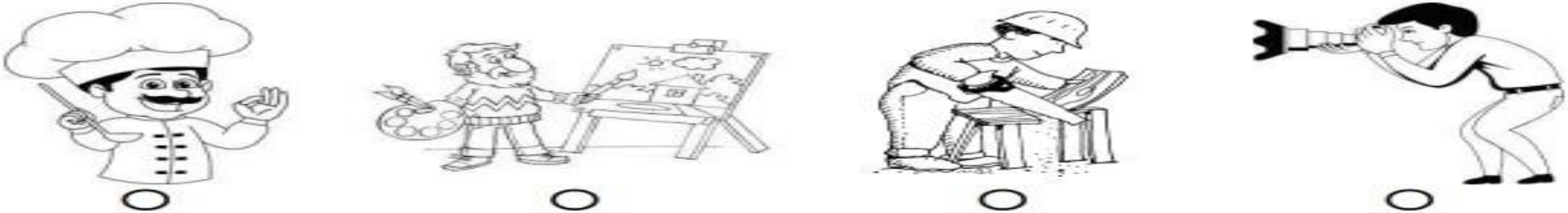

در کدام شکل، استفاده از حس چشایی، اهمیت زیادی دارد؟

۹-

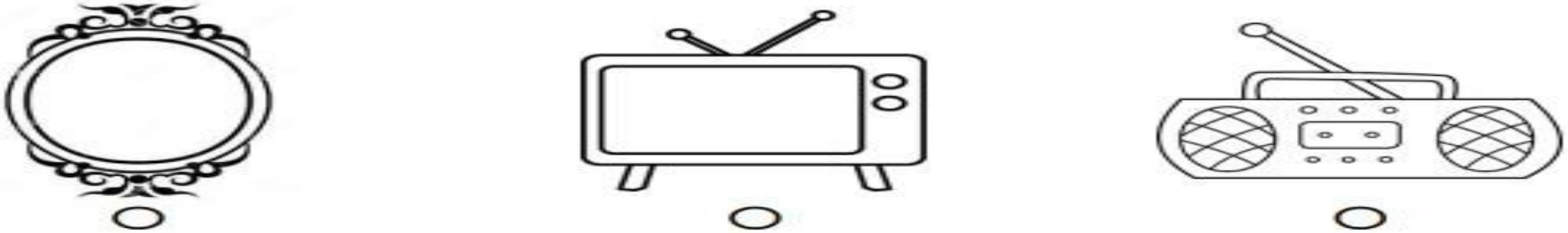

برای استفاده از کدام وسیله هم گوش و هم چشم کار می‌کند؟

۶-

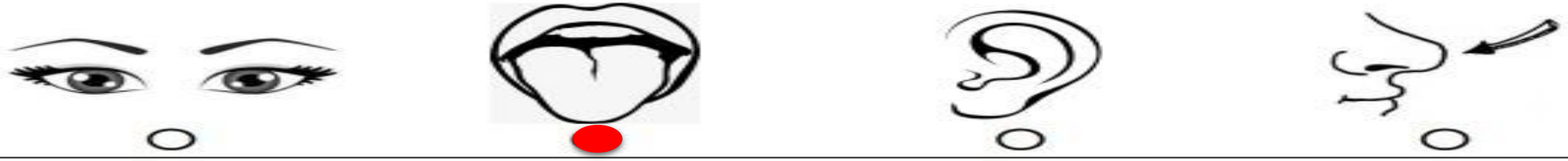

با کدام یک، مزه‌ها را تشخیص می‌دهی؟

۷-

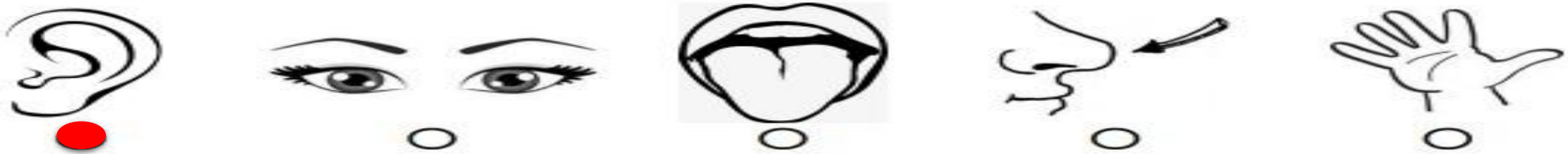

با کدام عضو صداها را می‌شنوی؟

۸-

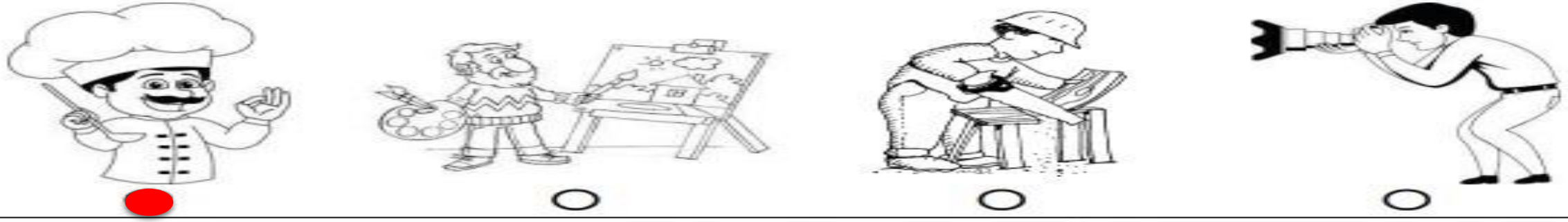

در کدام شکل، استفاده از حس چشایی، اهمیت زیادی دارد؟

۹-

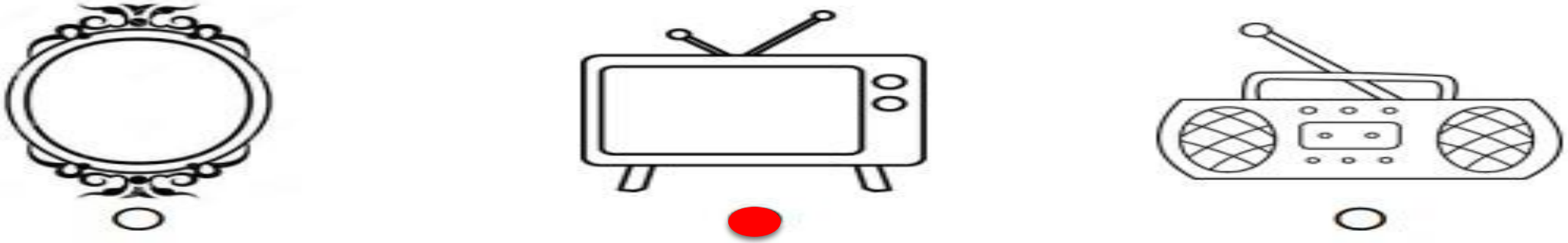

برای استفاده از کدام وسیله هم گوش و هم چشم کار می‌کند؟

	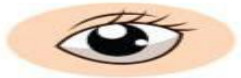	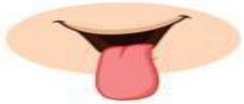	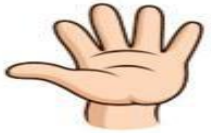	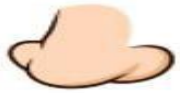	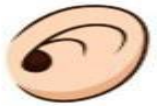
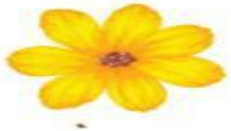					
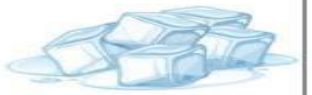					
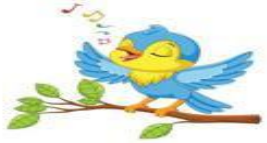					
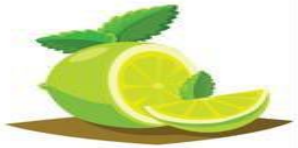					
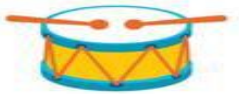					
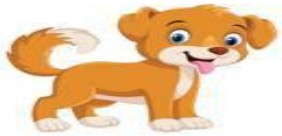					

	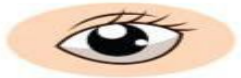	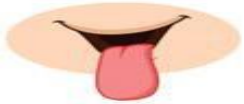	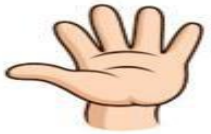	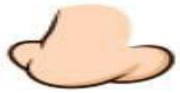	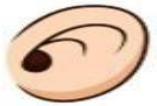
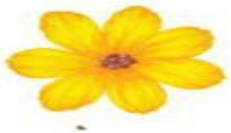				✓	
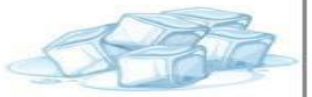			✓		
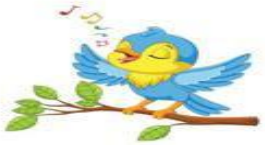				✓	
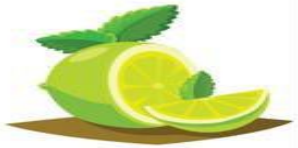		✓			
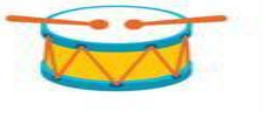					✓
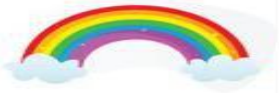	✓				
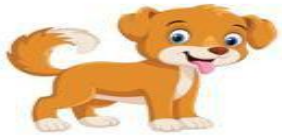			✓		