۴.

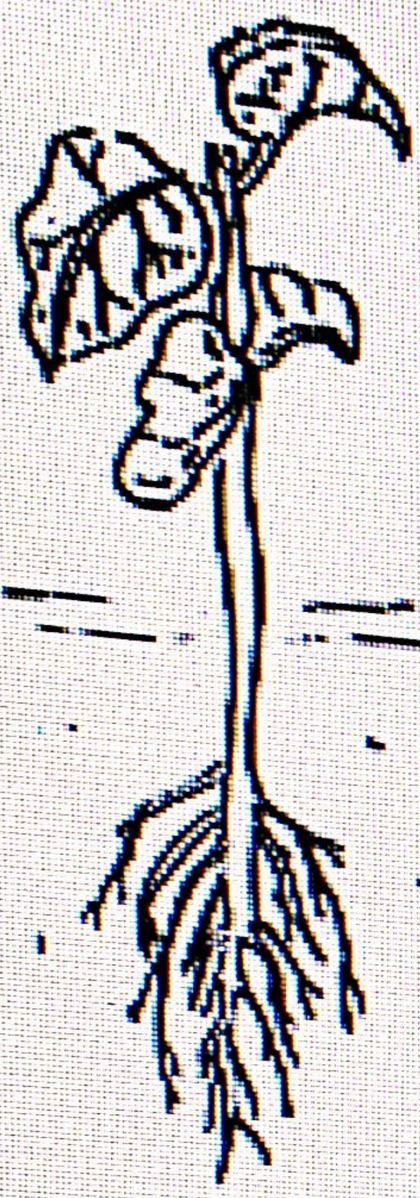

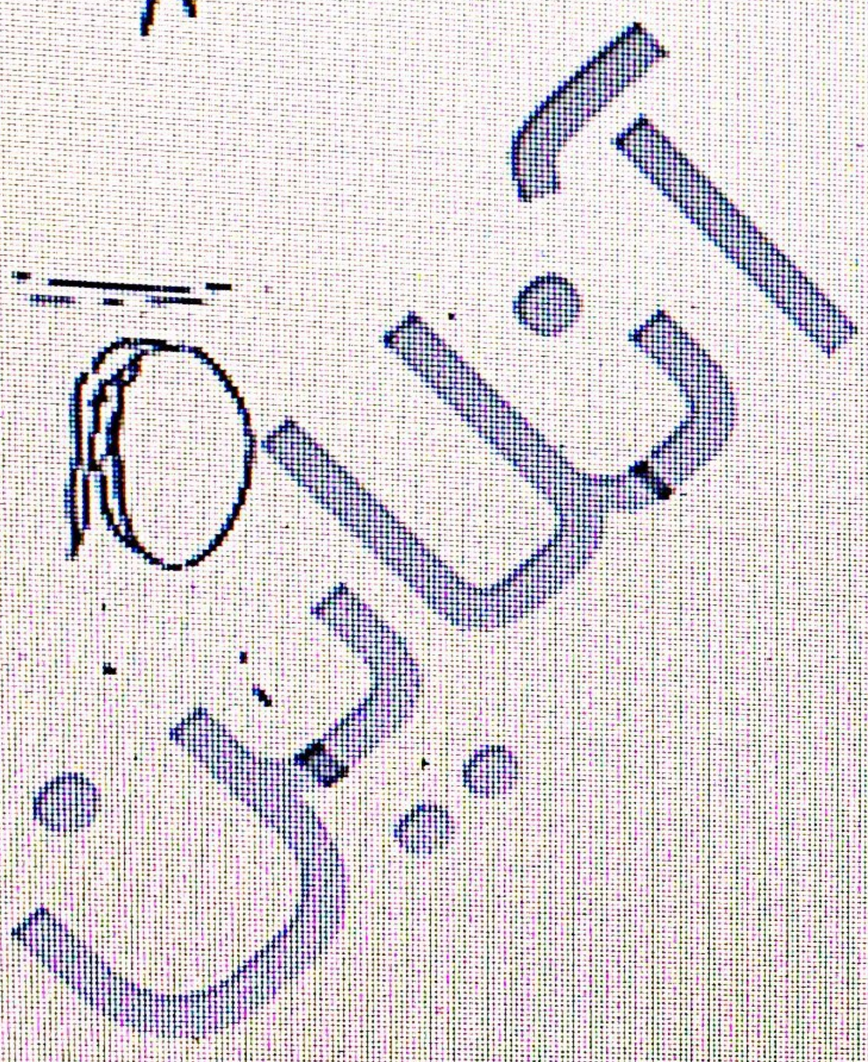

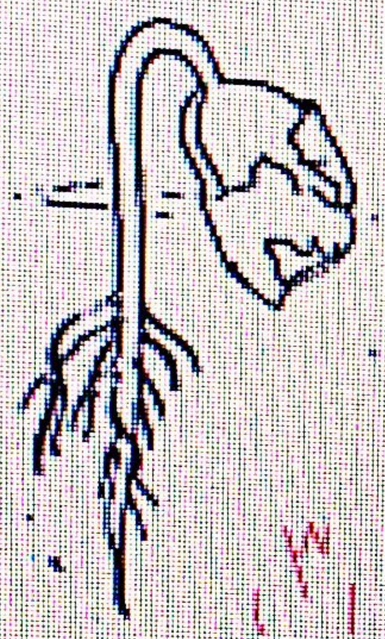

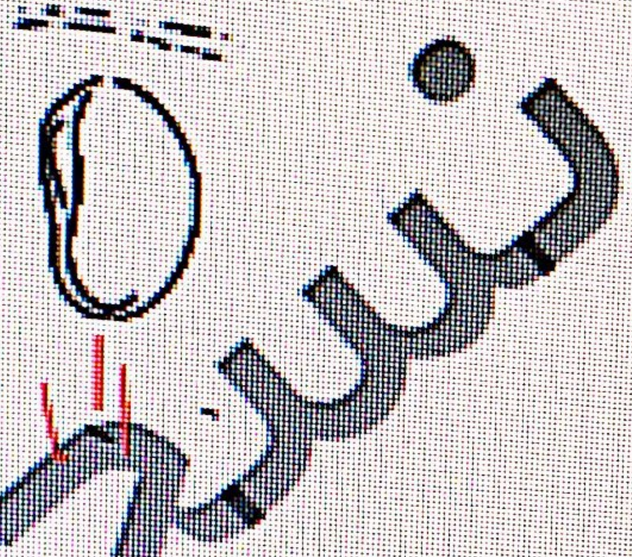

مراحل رشد دانه را به ترتیب شماره‌گذاری کن.

سپس شکل‌ها را مطابق راهنما رنگ بزن.

راهنما:

خاک: قهوه‌ای پررنگ

دانه‌ی لوبیا: نارنجی

ریشه: زرد

جوانه و برگ‌ها: سبز

Scanned with CamScanner

تمرین

۱.

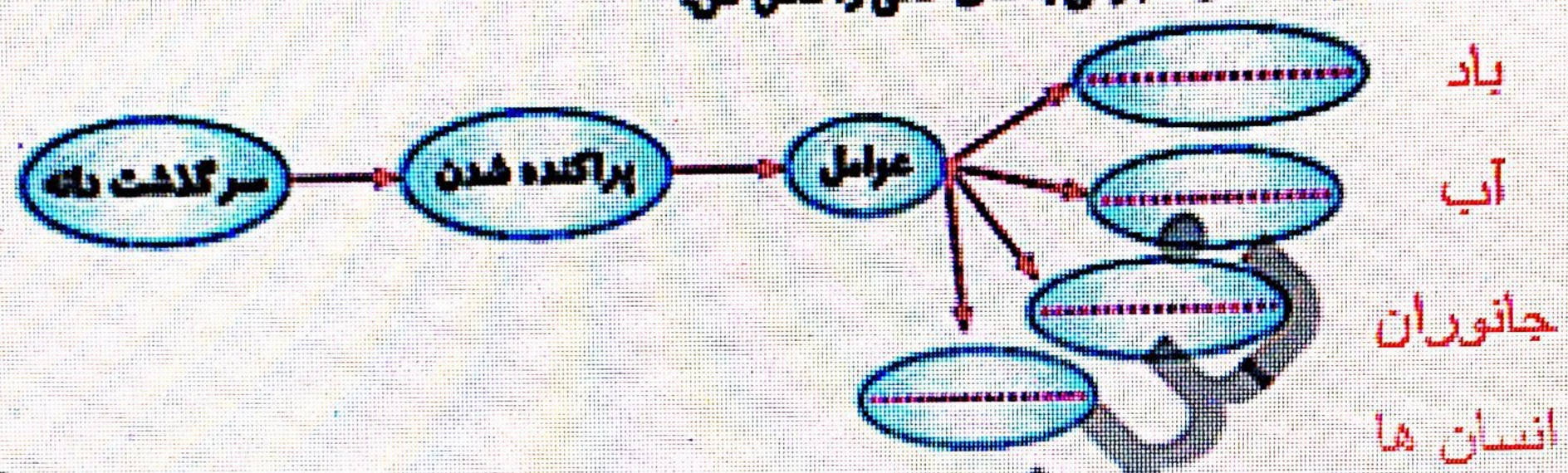

با توجه به نقشه‌ی مفهومی جاهای خالی را کامل کن.

۲. درست یا نادرست بودن جمله‌ها را مشخص کن.

الف) وظیفه‌ی دانه به وجود آوردن گیاه جدید است. ✗

ب) دانه‌ی میوه‌ی هلو قابل خوردن است. ✗

پ) قلمه زدن یکی از راه‌های زیاد کردن گیاهان است. ✗

ت) تعداد دانه‌ها در همه‌ی میوه‌ها یکسان است. ✗

ث) رویش دانه به تدریج اتفاق می‌افتد. ✗

ج) برخی دانه‌های گیاهان خوراکی هستند؛ مانند گندم و لوبیا ✗

۳.

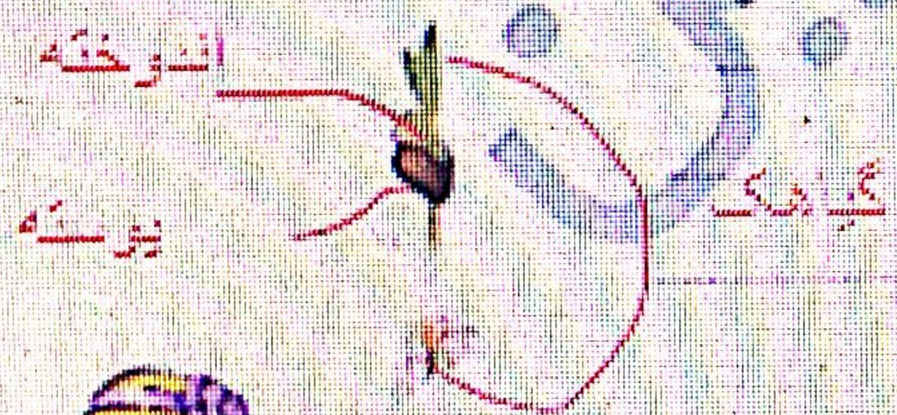

به شکل روبه‌رو نگاه کن. نام قسمت‌هایی که می‌پرسد را بنویس.

چاقک - پوسته - انشوخته

۴. دو میوه‌ی دانه‌دار

خرما - انار

Scanned with CamScanner

۵. دانه این میوه‌ها را نگاه کن. میوه‌هایی که دانه‌های شبیه به هم دارند را به دو دسته تقسیم کن و بنویس.

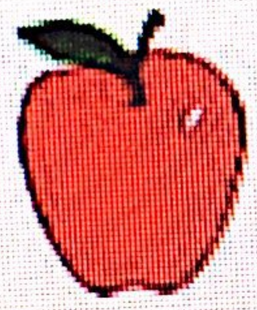
(سیب)

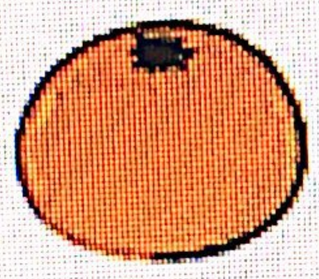
(پرتقال)

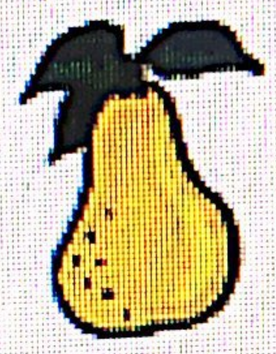
(گلابی)

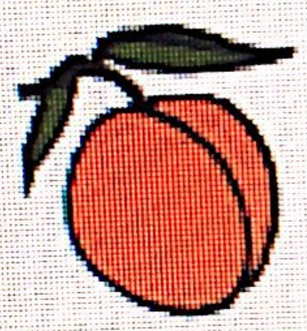
(ردآلو)

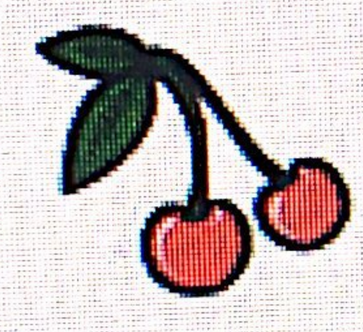
(گیلاس)

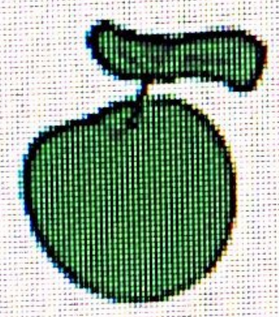
(آلو)

تک‌دانه	چنددانه
گیلاس	پرتقال
آلو	گلابی

۶. از کدام قسمت گیاه قلمه تهیه می‌کنیم، ساقه، برگ یا ریشه؟

ساقه

۷. دو میوه نام ببر که دانه‌های زیادی داشته باشد.

۱۵۵

هندوانه - خیار

۸. کدام گیاه را به روش قلمه زدن می‌توان زیاد کرد؟

۱) برنج ۲) لوبیا ۳) گندم ۴) شمعدانی

۹. از روغن کدام دانه برای تهیه کرم دست و یا صابون استفاده می‌شود؟

۱) قهوه ۲) لوبیا ۳) بادام ۴) نخود

۱۰. دانه‌ی قصدک چگونه جابه‌جا می‌شود؟

۱) به کمک جانوران ۲) توسط آب ۳) به کمک باد ۴) به کمک خورشید

۱۱. مهم‌ترین کار گل چیست؟

۱) تشکیل برگ ۲) تشکیل میوه ۳) تشکیل ساقه ۴) تشکیل ریشه

Scanned with CamScanner