نمونه سوال علوم
درس ۱ تا ۶

علوی

مدارس هزاره سوم

علوم دوم دبستان

طرح سنجش استعداد: مداد قرمز ۲ ـ توصیفی

هفته دوم دی — زمان: ۷۵ دقیقه

نام خانوادگی:.....

نام:.....

شماره ملی:.....

شعبه:..... کلاس:.....

۱۱) هر تصویر را به صدای مربوط به آن وصل کنید.

الف) 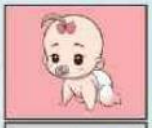

ب) 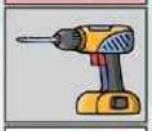

پ) 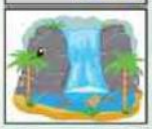

ت) 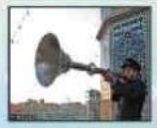

- ۱) پیام رسان
- ۲) آزار دهنده
- ۳) دلنشین

۱۲) درستی یا نادرستی جملات داده شده را مشخص کنید.

	درست	نادرست
الف) یکی از روش‌های ثبت مشاهدات یادداشت‌برداری است.		
ب) با حس چشایی می‌توان زیبایی گل‌ها را دید.		
پ) ترشی لواشک را با حس بینایی متوجه می‌شویم.		
ت) با حس لامسه متوجه‌ی زبری یا نرمی پر می‌شویم.		

۱۳) گزینه‌ی صحیح را مشخص کنید.

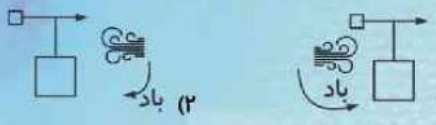

الف) کدام بادنما جهت وزش باد را به درستی نشان می‌دهد؟

۱) ۲)

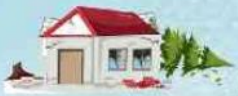

ب) کدام تصویر بر اثر طوفان به وجود می‌آید؟

۱)

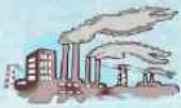

۲)

۱۴) جاهای خالی را با انتخاب کلمات مناسب کامل کنید.

الف) وسیله‌ی اندازه‌گیری سردی و گرمی، ..... نام دارد. (بادنما ـ دماسنج)

ب) دمای هوا در سایه ..... از دمای هوا در آفتاب است. (بالاتر ـ پایین‌تر)

پ) مقدار ..... از نور و گرمای خورشید به کره‌ی زمین می‌رسد. (کمی ـ زیادی)

ت) در هوای سرد مایع دماسنج به سمت ..... می‌رود. (بالا ـ پایین)

۱۵)

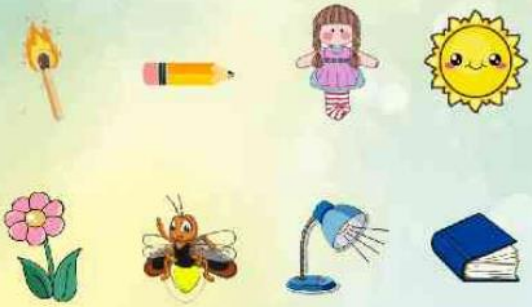

مشخص کنید کدام موارد چشمه‌ی نور هستند؟

۱۶) الف) با توجه به تصویر بنویسید روز و شب چگونه به وجود می‌آیند؟ .....

.....

.....

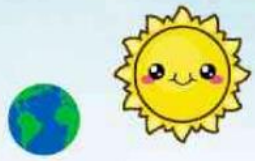

ب) در تصویر داده شده، روز و شب را مشخص کنید.

۱۷)

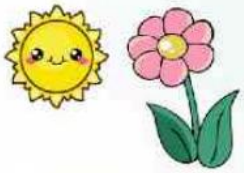

با توجه به تصویر مشخص کنید سایه‌ی گل در کدام قسمت تشکیل می‌شود؟ آن را رسم کنید.

۱۸) مراحل تصفیه‌ی آب را به ترتیب شماره‌گذاری کنید.

الف) ☐ ضدعفونی با کلر برای میکروب‌کشی

ب) ☐ جمع شدن آب پشت سد

پ) ☐ ته‌نشین شدن سنگ‌ریزه‌ها و گل و لای

ت) ☐ آب از طریق لوله‌ها به خانه می‌رسد.

۱۹)

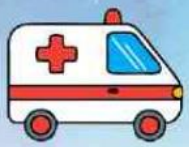

توضیح دهید راننده‌ی آمبولانس برای باز کردن مسیر چگونه پیام خود را به راننده‌ها و عابران می‌رساند؟

۲۰)

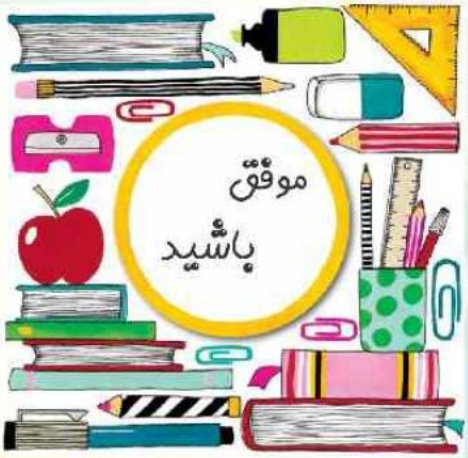

انسان‌ها از باد چه استفاده‌هایی می‌کنند؟ (دو مورد)

.....

.....

۱۱- الف) ۱ ب) ۲ پ) ۳ ۴) ۱

(۲ نمره) (هر مورد ۰/۵ نمره) (طاهره خضایی) (درس ۵ـ پیام رمز را پیدا کن (۱) ـ انواع صداها ـ صفحه ۴۴ و ۴۵ کتاب درسی) (گویه: ۷۴ و ۷۹) (آسان)

۱۲- الف) درست

ب) نادرست ـ با حس چشایی می‌توانیم مزه‌ها را متوجه شویم ـ گل‌ها را با حس بینایی می‌توانیم ببینیم.

پ) نادرست ـ ترشی لواشک را با حس چشایی متوجه می‌شویم. ت) درست

(۲ نمره) (هر مورد ۰/۵ نمره) (طاهره خضایی) (درس ۱ـ زنگ علوم (گردش در باغ) ـ حواس پنجگانه ـ صفحه ۱۲، ۱۴ و ۱۵ کتاب درسی) (گویه: ۷۳، ۷۴ و ۷۹) (متوسط)

۱۳- الف) گزینه «۲» ب) گزینه «۱»

(۲ نمره) (هر مورد ۱ نمره) (طاهره خضایی) (درس ۴ـ زندگی ما و گردش زمین (۲) ـ بادنما ـ طوفان ـ صفحه ۳۴، ۳۵ و ۳۶ کتاب درسی) (گویه: ۷۱، ۷۳، ۷۴ و ۷۹) (متوسط)

۱۴- الف) دماسنج ب) پایین‌تر پ) کمی ت) پایین

(۲ نمره) (هر مورد ۰/۵ نمره) (طاهره خضایی) (درس ۳ـ زندگی ما و گردش زمین (۱) ـ دما ـ دماسنج ـ صفحه ۲۵، ۲۶ و ۲۷ کتاب درسی) (گویه: ۷۴ و ۷۹) (آسان)

۱۵- خورشید ـ چراغ ـ حشره‌ی شب‌تاب ـ کبریت

(۲ نمره) (هر مورد ۰/۵ نمره) (طاهره خضایی) (درس ۶ـ پیام رمز را پیدا کن (۲) ـ چشمه‌ی نور ـ صفحه ۴۹ و ۵۲ کتاب درسی) (گویه: ۷۴ و ۷۹) (متوسط)

۱۶- الف) از گردش زمین به دور خودش روز و شب به وجود می‌آید. (۱ نمره)

ب) (۱ نمره)

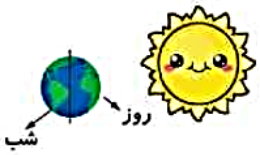

(۲ نمره) (طاهره خضایی) (درس ۳ـ زندگی ما و گردش زمین (۱) ـ پیدایش روز و شب ـ صفحه ۳۴ کتاب درسی) (گویه: ۷۱، ۷۴ و ۷۹) (متوسط)

۱۷-

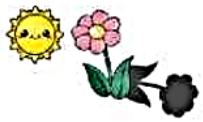

(۲ نمره) (طاهره خضایی) (درس ۶ـ پیام رمز را پیدا کن (۲) ـ تشکیل سایه ـ صفحه ۵۰ کتاب درسی) (گویه: ۷۱ و ۷۹) (متوسط)

۱۸- الف) ۳ ب) ۱ پ) ۲ ت) ۴

* نمره به جواب کامل تعلق می‌گیرد.

(۲ نمره) (هر مورد ۰/۵ نمره) (طاهره خضایی) (درس ۲ـ هوای سالم، آب سالم ـ مراحل تصفیه‌ی آب ـ صفحه ۲۰ کتاب درسی) (گویه: ۷۱، ۷۴، ۷۴ و ۷۹) (دشوار)

۱۹- راننده‌ی آمبولانس با استفاده از نور (چراغ گردان) و آژیر پیام خود را به راننده‌ها و عابران می‌رساند تا مسیر را برای او باز کنند. / راننده با استفاده از نور و صدا راه را باز می‌کند.

(۲ نمره) (طاهره خضایی) (درس ۵ـ پیام رمز را پیدا کن (۱) ـ انتقال پیام ـ صفحه ۳۹ کتاب درسی) (گویه: ۷۶، ۷۸ و ۷۹) (دشوار)

۲۰- ۱) خشک کردن لباس ۲) تولید برق ۳) حرکت قایق

* ذکر هر دو مورد صحیحی بنابرنظر آموزگار، قابل قبول است.

(۲ نمره) (هر مورد ۱ نمره) (طاهره خضایی) (درس ۴ـ زندگی ما و گردش زمین (۲) ـ کاربرد باد ـ صفحه ۳۷ کتاب درسی) (گویه: ۷۱، ۷۴ و ۷۹) (متوسط)

علوی

مدارس هزاره سوم

علوم دوم دبستان

طرح سنجش استعداد: جامدادی | ـ توصیفی

هفته سوم دی — زمان: ۷۵ دقیقه

نام خانوادگی:.....

نام:.....

شماره ملی:.....

شعبه:..... کلاس:.....

۱۱) هر کلمه را به عبارت مناسب خود وصل کنید. (یک مورد اضافی است.)

- گردش زمین به دور خود
- تابش خورشید به زمین به‌طور راست
- تابش خورشید به زمین به‌طور مایل

- بیشتر گرم شدن زمین
- کمتر گرم شدن زمین
- به وجود آمدن روز و شب
- به وجود آمدن فصل‌ها

۱۲) درستی یا نادرستی عبارات زیر را مشخص کنید.

	درست	نادرست
الف) با دیدن رنگ زرد چراغ راهنما باید حرکت کرد.		
ب) در گذشته با استفاده از سایه، ساعت آفتابی می‌ساختند.		
پ) پلیس در خیابان‌های خلوت از سوت استفاده نمی‌کند.		
ت) باد می‌تواند تپه‌های ماسه‌ای به‌وجود آورد.		
ث) راننده‌ی ناشنوا با بوق متوجه نزدیک شدن آمبولانس می‌شود.		

۱۳) کلمه‌ی مناسب را از داخل پرانتز انتخاب کنید.

الف) وقتی سرعت باد ..... می‌شود ذراتی را که با خود حمل می‌کند روی زمین می‌گذارد. (زیاد ـ کم)

ب) باد می‌تواند چیزهای .....مثل گرد و غبار را جابه‌جا کند. (سبک ـ سنگین)

پ) پره‌های توربین به‌وسیله‌ی ..... می‌چرخد و برق تولید می‌کند. (نور خورشید ـ باد)

ت) به باد ..... طوفان می‌گویند. (ملایم ـ شدید)

۱۴) الف) نور سبز چراغ راهنما چه پیامی را به راننده می‌دهد؟

۱) حرکت

۲) ایست

۳) احتیاط

ب) نور قرمز چراغ راهنما چه پیامی را به عابر پیاده می‌دهد؟

۱) احتیاط

۲) حرکت

۳) ایست

۱۵)

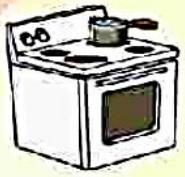

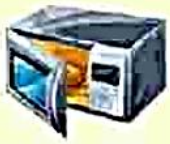

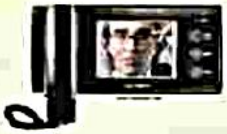

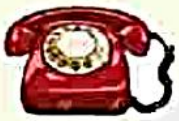

در منزل از کدام وسایل به‌عنوان پیام‌رسان استفاده می‌شود؟ دور آن‌ها را خط بکشید.

۱۶) نام هر وسیله و استفاده‌ایی که از آن می‌شود را جلوی آن بنویسید.

الف) 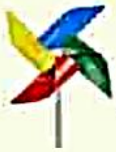 نام: ..... استفاده: .....

ب) 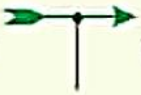 نام: ..... استفاده: .....

۱۷) برای جلوگیری از آلودگی آب‌ها چه کارهایی باید انجام دهیم؟ (دو مورد)

.....

.....

.....

.....

۱۸)

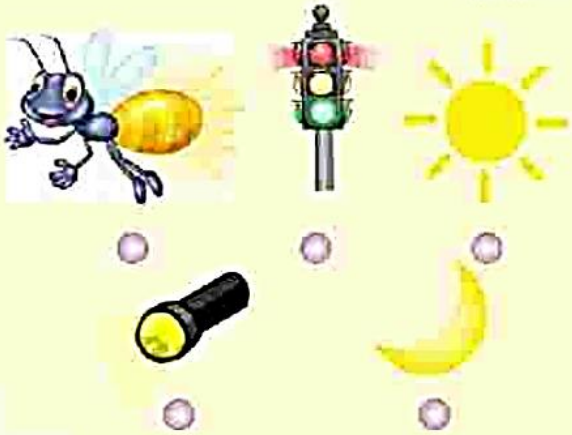

کدام تصویر چشمه‌ی نور طبیعی است؟ با علامت × آن‌ها را مشخص کنید.

۱۹) دو وسیله‌ی نقلیه نام ببرید که با بوق و نور، هشدار می‌دهند.

.....

.....

.....

.....

.....

۲۰)

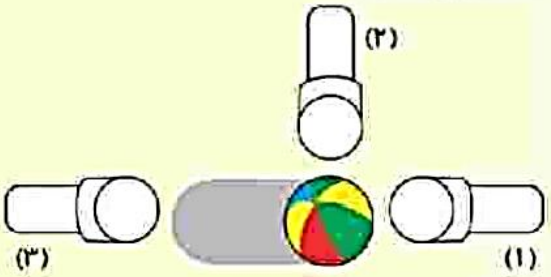

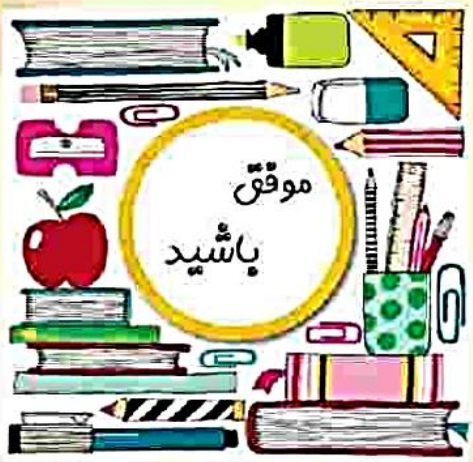

با توجه به سایه، نور کدام چراغ قوه روی توپ تابیده شده است؟ آن را رنگ کنید.

۱۱-

گردش زمین به دور خود	بیشتر گرم شدن زمین
تابش خورشید به زمین به‌طور راست	کمتر گرم شدن زمین
تابش خورشید به زمین به‌طور مایل	به وجود آمدن روز و شب
	به وجود آمدن فصل‌ها

(۱/۵ نمره) (هر مورد ۰/۵ نمره) (لیلا فخار) (درس ۳ - زندگی ما و گردش زمین (۱) و (۲) - تغییرات زمین - صفحه ۲۴ و ۳۲ کتاب درسی) (گویه: ۷۴ و ۷۴) (آسان)

۱۲- الف) × با دیدن رنگ زرد چراغ راهنما باید احتیاط کرد. ب) ✓

پ) × پلیس در خیابان‌های خلوت از سوت استفاده می‌کند. ت) ✓

ث) × راننده‌ی ناشنوا با دیدن نور چراغ آمبولانس متوجه آن می‌شود.

(۲/۵ نمره) (هر مورد ۰/۵ نمره) (لیلا فخار) (درس ۶ و ۴ - زندگی ما و گردش زمین ۲ - پیام رمز را پیدا کن (۲) - صفحه ۳۵، ۳۹، ۴۷ و ۵۱ کتاب درسی) (گویه: ۷۱ و ۷۳) (آسان)

۱۳- الف) کم ب) سبک پ) باد ت) شدید

(۲ نمره) (هر مورد ۰/۵ نمره) (لیلا فخار) (درس ۴ - زندگی ما و گردش زمین ۲ - بادها چهره زمین را تغییر می‌دهد - استفاده انسان از باد - صفحه ۳۵، ۳۶ و ۳۷ کتاب درسی) (گویه: ۷۱، ۷۳ و ۷۴) (متوسط)

۱۴- الف) گزینه‌ی «۱» - حرکت ب) گزینه‌ی «۳» - ایست

(۲ نمره) (هر مورد ۱ نمره) (لیلا فخار) (درس ۶ - پیام رمز را پیدا کن (۲) - چراغ راهنما - صفحه ۴۷ کتاب درسی) (گویه: ۷۴) (متوسط)

۱۵-

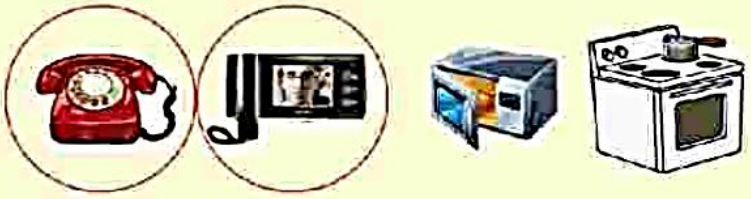

(۲ نمره) (هر مورد ۱ نمره) (لیلا فخار) (درس ۶ - پیام رمز را پیدا کن ۳ - شگفتی‌های آفرینش - صفحه ۵۲ کتاب درسی) (گویه: ۷۴ و ۷۸) (متوسط)

۱۶- الف) فرفره (۰/۵ نمره) ـ سرعت وزش باد (۱ نمره) ب) بادنما (۰/۵ نمره) ـ جهت ورزش باد (۱ نمره)

(۳ نمره) (لیلا فخار) (درس ۴ ـ زندگی ما و گردش زمین ۲ ـ ساخت بادنما ـ صفحه ۳۴ کتاب درسی) (گویه: ۷۴ و ۷۳) (دشوار)

۱۷- ۱- نریختن زباله در درون رودخانه

۲- نریختن فاضلات کارخانه‌ها به داخل رودها و دریاها

(۲ نمره) (هر مورد ۱ نمره) (لیلا فخار) (درس ۲ ـ هوای سالم، آب سالم ـ آب رودخانه ـ صفحه ۱۸ کتاب درسی) (گویه: ۷۲، ۷۳ و ۷۴) (متوسط)

۱۸- خورشید ـ کرم شب‌تاب

(۲ نمره) (هر مورد ۱ نمره) (لیلا فخار) (درس ۶ ـ پیام رمز را پیدا کن ۳ ـ شگفتی‌های آفرینش ـ فعالیت ـ صفحه ۵۲ و ۴۹ کتاب درسی) (گویه: ۷۱، ۷۲ و ۷۳) (متوسط)

۱۹- آمبولانس ـ آتش‌نشان

(۱/۵ نمره) (هر مورد ۰/۷۵ نمره) (لیلا فخار) (درس ۷ ـ اگر تمام شود ـ جایگاه سوخت ـ صفحه ۲۹ و ۴۴ کتاب درسی) (گویه: ۷۳) (دشوار)

۲۰- چراغ قوه (۱)

(۱/۵ نمره) (پاسخ ۱ نمره ـ رنگ‌آمیزی ۰/۵ نمره) (لیلا فخار) (درس ۴ ـ زندگی ما و گردش زمین (۲) ـ آزمایش کنید ـ صفحه ۳۱ کتاب درسی) (گویه: ۷۶ و ۷۸) (دشوار)

علوی

علوم دوم دبستان

طرح سنجش استعداد: جامدادی | ـ توصیفی

هفته چهارم دی — زمان: ۶۰ دقیقه

نام خانوادگی:.....

نام:.....

شماره ملی:.....

شعبه:..... کلاس:.....

۱۱)

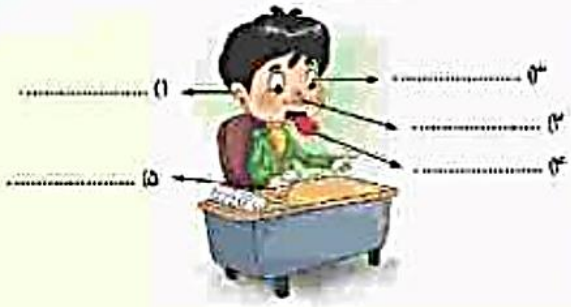

با توجه به شکل نام حواس پنجگانه را در جاهای خالی بنویسید.

۱۲)

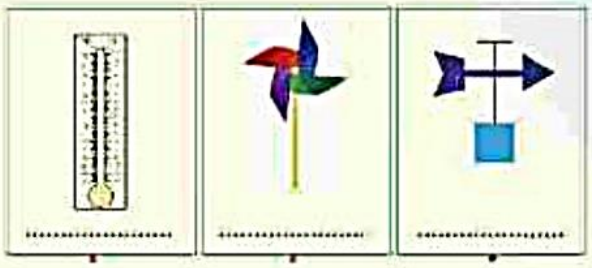

نام هر وسیله را زیر آن بنویسید سپس با وصل کردن نشان دهید از هر کدام چه استفاده‌ای می‌شود.

۱۳) الف) شب و روز چگونه به‌وجود می‌آید؟

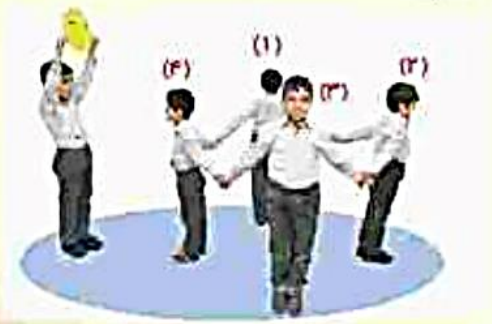

ب) کدام دانش‌آموز خود را «روز» معرفی می‌کند؟ شماره‌ی آن را رنگ کنید.

۱۴) جملات درست را با ✓ و نادرست را با × نشان دهید.

الف) دمای هوا در سایه کم‌تر از دما در قسمت آفتابی است. ☐

ب) در هنگام طلوع خورشید زمین ناگهان گرم می‌شود. ☐

پ) همیشه قسمتی از زمین که رو به خورشید است شب است. ☐

ت) در زمستان خورشید به‌طور مایل می‌تابد. ☐

۱۵) پاسخ صحیح را علامت بزنید.

الف) پدر درنا در هنگام شب موقع رانندگی در جاده از کدام طریق می‌تواند به علامت‌های تابلوهای راهنمایی رانندگی توجه کند؟

۱) صدا — ۲) پیاده شدن

۳) توجه به سوت پلیس — ۴) نور چراغ ماشین

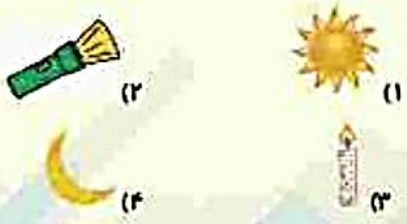

ب) کدام چشمه‌ی نور نیست؟

۱۶)

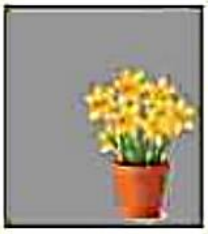

درنا و برنا دو گلدان گل مثل هم داشتند و هر روز به آن‌ها آب می‌دادند. آن‌ها یک گلدان را در اتاقی تاریک و دیگری را پشت پنجره قرار دادند. به نظر شما کدام گلدان بهتر رشد می‌کند؟ چرا؟

(۱)

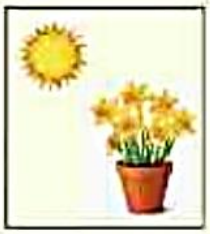

(۲)

۱۷) در هر جمله دور کلمه‌ی صحیح خط بکشید.

الف) بر اثر (گرم شدن ـ لرزش) اجسام صدا تولید می‌شود.

ب) عابر نابینا با (نور ـ صدای) آمبولانس متوجّه نزدیک شدن آن می‌شد.

پ) صدای دست زدن دو انگشتی از معمولی (آهسته‌تر ـ بلندتر) است.

ت) استفاده از گوشی به مدت (طولانی، کوتاه) به گوش آسیب می‌رساند.

۱۸) در متن زیر ۳ مورد پیدا کنید که باعث کاهش آلودگی هوا می‌شود و مانند نمونه زیر آن خط بکشید.

«درنا و برنا همراه پدرشان با مترو به مدرسه رفتند. آن‌ها در گردش علمی، در پارک یک درخت کاشتند. درنا گفت: کارخانه‌ی نزدیک خانه‌ی ما را به بیرون شهر برده‌اند و افراد با ماشین شخصی سرکار می‌روند. برنا گفت: اما من چند نفر را می‌شناسم که با اتوبوس به کارخانه می‌روند.»

.....

.....

۱۹) برای هر کدام از موارد داده شده یک نمونه بنویسید.

الف) صدای کلفت و بلند:

.....

ب) صدا نازک و کوتاه:

.....

پ) صدای پیام‌رسان:

.....

ت) صدای آزار دهنده:

.....

۲۰) مانند تصویر 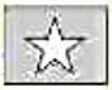 یک ستاره را روی مقوا کشیدیم و سپس با قیچی آن‌را از داخل مقوا خارج کردیم. اگر این مقوا را جلوی منبع نور قرار دهیم سایه آن چگونه روی دیوار تشکیل می‌شود؟ دور سایه‌ی درست خط بکشید.

۱) 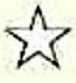

۲) 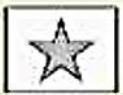

۳) 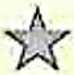

۴) 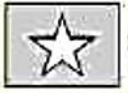

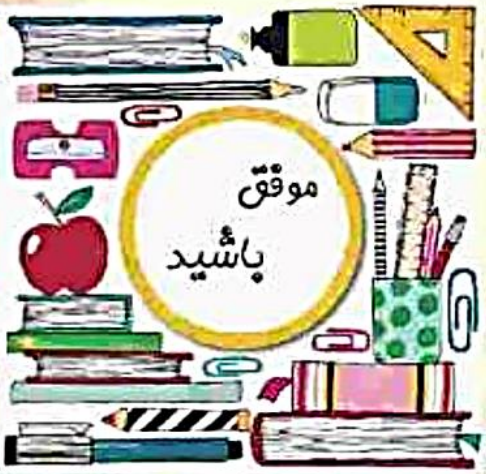

علوی

درس: علوم دوم دبستان

طرح سنجش استعداد: جامدادی ۱ - توصیفی

زمان برگزاری: هفته چهارم دی

مدت پاسخگویی: ۶۰ دقیقه

۱۱- ۱) حس شنوایی ۲) حس بویایی ۳) حس بینایی

۴) حس چشایی ۵) حس لامسه

(۲/۵ نمره) (هر مورد ۰/۵ نمره) (زینب همیر) (فصل اول - رنگ علوم - حواس پنجگانه - صفحه ۱۲ کتاب درسی) (گویه: ۳۴ و ۳۷) (آسان)

۱۲- تصویر اول بادنما: اندازه‌گیری جهت باد

تصویر دوم فرفره (بادسنج): اندازه‌گیری سرعت باد

تصویر سوم دماسنج: اندازه‌گیری سردی و گرمی هوا

(۳ نمره) (هر نام‌گذاری تصویر ۰/۵ نمره، هر کاربرد ۰/۵ نمره) (زینب همیر) (فصل سوم و چهارم - زندگی ما و گردش زمین ۱ و ۲ - شناخت باسها، بادسنج و دماسنج - صفحه ۲۵ و ۲۴ کتاب درسی) (گویه: ۷۳ و ۷۹) (متوسط)

۱۳- الف) از گردش زمین به دور خودش شب و روز به‌وجود می‌آید.

ب) دانش‌آموز شماره‌ی ۴ خود را روز معرفی می‌کند چون رو به خورشید است.

(۲ نمره) (هر قسمت ۱ نمره) (فصل سوم - زندگی ما و گردش زمین ۱ - شب و روز - صفحه ۲۴ کتاب درسی) (گویه: ۷۱) (متوسط)

۱۴- الف) ✓ درست. سایه خنک‌تر است زیرا نور خورشید غیرمستقیم به آن‌جا می‌تابد.

ب) ✗ نادرست. زمین، تدریجی و آرام آرام گرم می‌شود.

پ) ✗ نادرست. قسمتی از زمین که روبه خورشید است، روز است.

ت) ✓ درست.

(۲ نمره) (هر مورد ۰/۵ نمره) (فرخی) (فصل سوم - زندگی ما و گردش زمین (۴) - چرخش زمین (حرکات وضعی و انتقالی) - تلفیقی - صفحه ۲۴، ۲۵، ۲۶ و ۲۷ کتاب درسی) (گویه: ۷۴ و ۷۸) (متوسط)

۱۵- الف) با نور چراغ ماشین می‌توان در شب علامت‌های تابلو را خواند.

ب) ماه چشمه‌ی نور نمی‌باشد.

(۲ نمره) (هر مورد ۱ نمره) (فرخی) (فصل ششم - پیام رمز را پیدا کن (۲) - چشمه‌ی نور، پیام رسانی نور - صفحه ۴۹ و ۵۴ کتاب درسی) (گویه: ۷۶) (متوسط)

۱۶- گلدان شماره‌ی (۲) رشد بهتری دارد. چون پشت پنجره و در مقابل نور خورشید قرار گرفته است. گیاهان برای رشد به نور و گرمای خورشید نیاز دارند.

(۲ نمره) (زینب همیر) (فصل سوم - فصل زندگی ما و گردش زمین ۱ - تأثیر خورشید بر رشد گیاه - صفحه ۲۸ کتاب درسی) (گویه: ۷۲ و ۷۳) (متوسط)

۱۷- الف) لرزش

ب) صدای

پ) آهسته‌تر

ت) طولانی

(۲ نمره) (هر مورد ۰/۵ نمره) (فرخی) (فصل پنجم - پیام رمز را پیدا کن ۱ - ویژگی‌های صدا - صفحات ۴۹، ۴۱، ۴۲ و ۴۳ کتاب درسی) (گویه: ۷۳ و ۷۹) (متوسط)

۱۸- ۱) در پارک یک درخت کاشتند.

۲) کارخانه‌ی نزدیک ما را به بیرون شهر برده‌اند.

۳) من چند نفر را می‌شناسم که با اتوبوس به کارخانه می‌روند.

(۱/۵ نمره) (هر مورد ۰/۵ نمره) (هیبز) (فصل دوم - هوای سالم، آب سالم - هوای سالم - صفحه ۱۷ کتاب درسی) (گویه: ۷۵) (متوسط)

۱۹- الف) صدای کلفت و بلند (باز پاسخ): پدر - صدای طبل

ب) صدای نازک (باز پاسخ): مادر - صدای بلبل

پ) صدای پیام‌رسان (باز پاسخ): نوزاد (گریه نوزاد) - زنگ تلفن - آمبولانس و ...

ت) صدای آزار دهنده (باز پاسخ): صدای هواپیما و ... ،

(۲ نمره) (هر مورد ۰/۵ نمره) (فرخی) (فصل سوم و چهارم - پیام رمز (۱)، چگونگی ارتباط با دیگران - صدا در زندگی - صفحه ۴۱ و ۴۴ کتاب درسی) (گویه: ۷۸ و ۷۹) (دشوار)

۲۰- تصویر شماره ۴ صحیح است. نور از مقوا عبور نمی‌کند و پشت آن سایه‌ی تیره تشکیل می‌شود. اما نور از قسمت ستاره‌ای شکل عبور می‌کند.

(۱ نمره) (زینب هیبز) (فصل ششم - پیام رمز را پیدا کن ۱ - سایه - صفحه ۴۸ کتاب درسی) (گویه: ۴۴ و ۴۸) (دشوار)

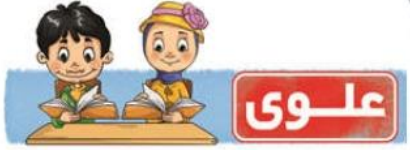

بسمه تعالی

آموزش و پرورش شهر ..... منطقه .....

دبستان غیردولتی علوی

آزمون پایان نیمسال اول

علوم دوم دبستان

تاریخ برگزاری: ...../...../.....

مدت پاسخ گویی ۶۰ دقیقه

نام و نام خانوادگی: ..... نام کلاس: ..... نام آموزگار: .....

ردیف	سؤالات علوم دوم دبستان (صفحه اول)	بارم
۱	**نام حواس پنج‌گانه را روی شکل بنویس.** 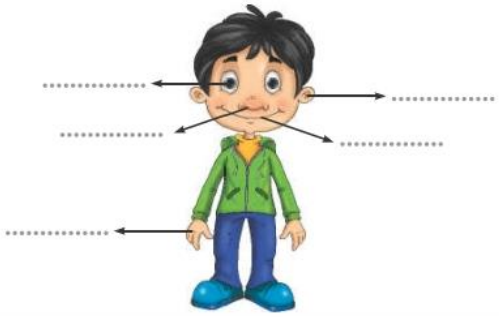	۱/۲۵ نمره
۲	**از گردش کدام‌یک به دور خودش شب و روز به‌وجود می‌آید؟ دور آن خط بکش.** 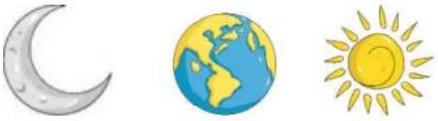	۰/۵ نمره
۳	**وصل کن.** صداهای آزاردهنده — صداهای پیام‌رسان 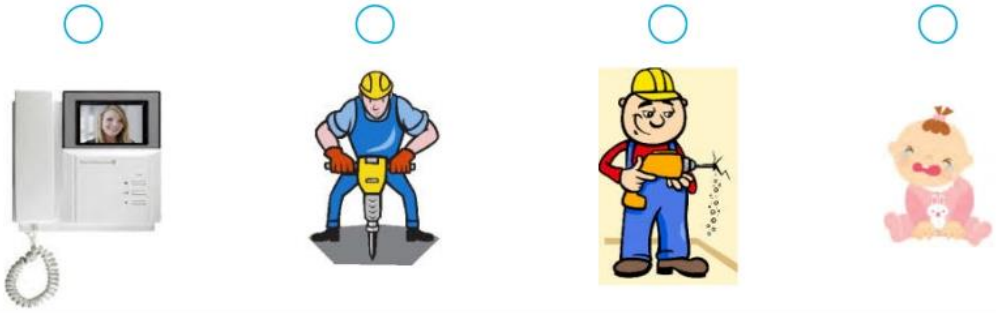	۲ نمره
۴	**نام هر وسیله را زیر آن بنویس.** 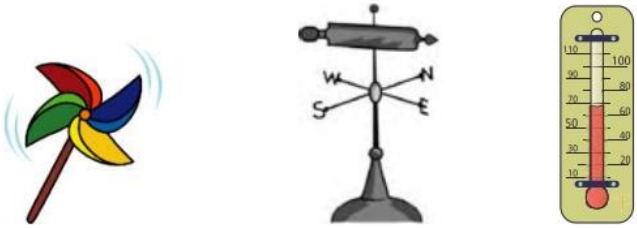 (الف) ..... (ب) ..... (ج)	۱/۵ نمره

بسمه تعالی

آموزش و پرورش شهر ..... منطقه .....

دبستان غیردولتی علـوی

آزمون پایان نیمسال اول

علوم دوم دبستان

تاریخ برگزاری: ...../...../.....

مدت پاسخ گویی ۶۰ دقیقه

ردیف	سؤالات علوم دوم دبستان (صفحه دوم)	بارم
۵	دور چشمه‌های نور خط بکش. 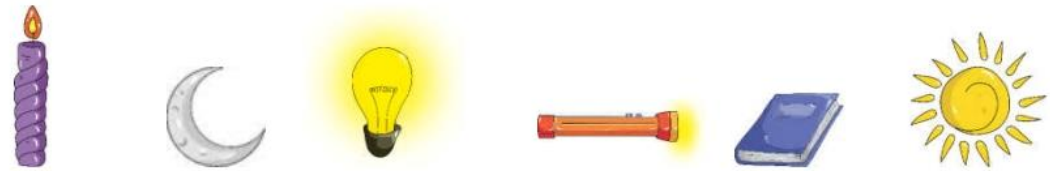	۲ نمره
۶	مراحل تصفیه آب را به‌ترتیب شماره‌گذاری کن. ☐ ته‌نشین شدن مواد و میکروب‌کشی ☐ جمع شدن آب پشت سدها ☐ ورود آب تصفیه شده به خانه‌ها ☐ ورود آب به تصفیه‌خانه	۲ نمره
۷	صدا چگونه تولید می‌شود؟	۰/۷۵ نمره
۸	درست یا نادرست بودن جمله‌ها را مشخص کن. الف) در زمان‌های گذشته از ساعت آفتابی برای تعیین زمان استفاده می‌کردند. ☐ درست ☐ نادرست ب) به وزش باد ملایم طوفان و به وزش باد شدید نسیم می‌گویند. ☐ ☐ ج) با قرار دادن دماسنج در آب در حال گرم شدن، مایع درون آن بالا می‌رود. ☐ ☐ د) در تابستان نور خورشید به‌طور مایل می‌تابد. ☐ ☐	۲ نمره
۹	در کدام تصویر سایه درخت در ظهر نشان داده شده است؟ دور آن خط بکش. 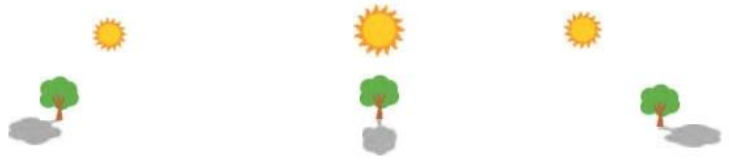 (الف) (ب) (پ)	۰/۵ نمره
۱۰	درنا و برنا برای این‌که به کاهش آلودگی هوا کمک کنند، تصمیم گرفتند همراه پدرشان و با مترو به مدرسه بروند. شما چه راه‌های دیگری را برای سالم ماندن هوا پیشنهاد می‌دهید؟ (۲ مورد)	۱ نمره

بسمه تعالی

آموزش و پرورش شهر ..... منطقه .....

دبستان غیردولتی علـوی

آزمون پایان نیمسال اول

علوم دوم دبستان

تاریخ برگزاری: ...../...../.....

مدت پاسخ گویی ۶۰ دقیقه

ردیف	سؤالات علوم دوم دبستان (صفحه سوم)	بارم
۱۱	با انتخاب کلمه‌ی مناسب از داخل کمانک جاهای خالی را کامل کن. الف) هنگام غروب خورشید، زمین ..... سرد می‌شود. (ناگهانی ـ به آرامی) ب) مقدار ..... از گرما و نور خورشید به کره‌ی زمین می‌رسد. (کمی ـ زیادی) ج) عموی درنا و برنا ..... است، او شب‌ها هم فعالیّت می‌کند. (پلیس ـ معلّم)	۱/۵ نمره

ردیف	عنوان	بارم	نمره دانش‌آموز
۱	کتاب کار علـوی	۱/۵	
۲	کاربرگ	۱	
۳	تکالیف کتاب دبستان	۱	
۴	فعالیت کلاسی	۱/۵	
۵	برگه امتحانی	۱۵	
نمره کل		۲۰	

نام و نام‌خانوادگی آموزگار: .....

تاریخ: ...../...../.....

بسمه تعالی

آموزش و پرورش شهر ..... منطقه .....

دبستان غیردولتی علوی

آزمون پایان نیمسال اول

علوم دوم دبستان

تاریخ برگزاری: ...../...../.....

مدت پاسخ گویی ۶۰ دقیقه

ردیف	پاسخنامه علوم دوم دبستان (صفحه اول)
۱	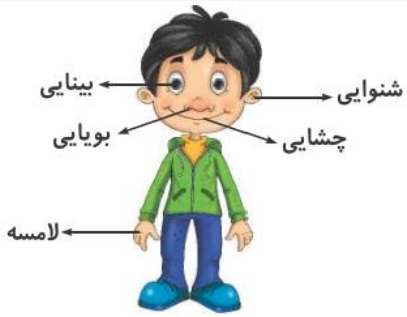 **(هر مورد ۰/۲۵ نمره)** (راضیه لاری، لیلا فخار) (فصل اول ـ زنگ علوم ـ صفحه ۱۲ کتاب درسی) (آسان)
۲	**از گردش زمین به دور خودش شب و روز به‌وجود می‌آید.** 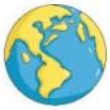 **(۰/۵ نمره)** (زینب همیز) (فصل سوم ـ زندگی ما و گردش زمین ۱ ـ صفحه ۲۳ کتاب درسی) (آسان)
۳	صداهای آزاردهنده — صداهای پیام‌رسان 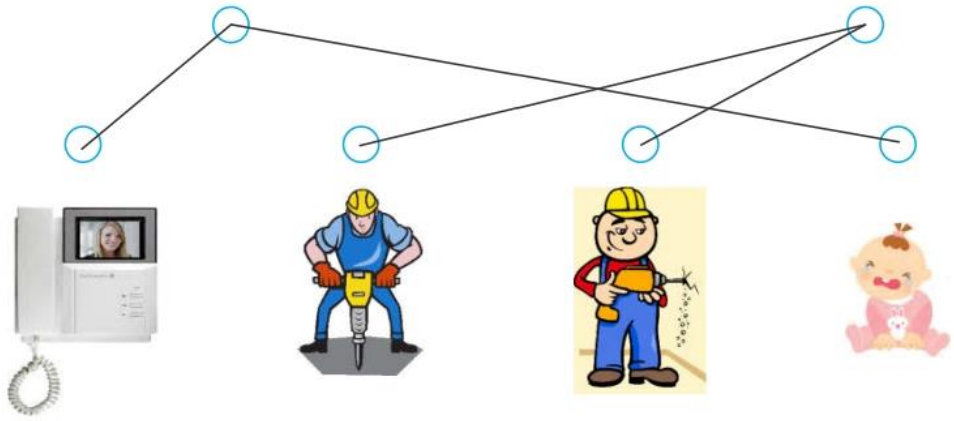 **(هر مورد ۰/۵ نمره)** (راضیه لاری، لیلا فخار) (فصل ششم ـ پیام رمز را پیدا کن ۱ ـ صفحه ۴۴ کتاب درسی) (متوسط)
۴	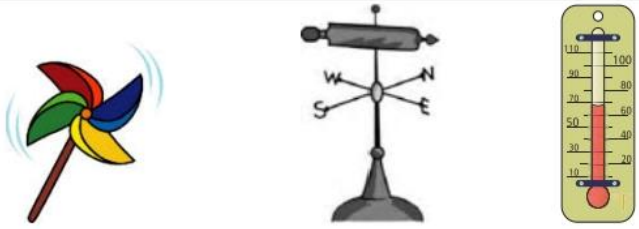 (الف) دماسنج — (ب) بادنما — (ج) بادسنج (فرفره) **(هر مورد ۰/۵ نمره)** (زینب همیز) (فصول سوم و چهارم ـ زندگی ما و گردش زمین ۱ و ۲ ـ صفحه ۲۵ و ۳۴ کتاب درسی) (متوسط)

بسمه تعالی

آموزش و پرورش شهر ..... منطقه .....

دبستان غیردولتی علوی

علوی

علوم دوم دبستان

مدت پاسخ گویی ۶۰ دقیقه

تاریخ برگزاری: ...../...../.....

آزمون پایان نیمسال اول

ردیف	پاسخنامه علوم دوم دبستان (صفحه دوم)
۵	**خورشید، چراغ قوّه، شمع و لامپ روشن چشمه‌های نور هستند، چون از خودشان نور می‌دهند.** **(هر مورد ۰/۵ نمره)** (راضیه لاری، لیلا فخار) (فصل ششم ـ پیام رمز را پیدا کن ۲ ـ صفحه ۴۹ کتاب درسی) (متوسط)
۶	(۱) جمع شدن آب پشت سدها (۲) ورود آب به تصفیه‌خانه (۳) ته‌نشین شدن مواد و میکروب‌کشی (۴) ورود آب تصفیه شده به خانه‌ها **(هر مورد ۰/۵ نمره)** (راضیه لاری، لیلا فخار) (فصل دوم ـ هوای سالم، آب سالم ـ صفحه ۲۰ کتاب درسی) (متوسط)
۷	**در اثر لرزش اجسام صدا تولید می‌شود. (۰/۷۵ نمره)** (فاطمه جعفری ـ مریم مشایخ‌نیا) (فصل پنجم ـ پیام رمز را پیدا کن ۱ ـ صفحه ۴۲ کتاب درسی) (متوسط)
۸	**الف) درست** **ب) نادرست (به وزش باد شدید طوفان و به وزش باید ملایم نسیم می‌گویند.)** **ج) درست** **د) نادرست (در تابستان نور خورشید به‌طور راست و در زمستان به‌طور مایل می‌تابد.)** **(هر مورد ۰/۵ نمره)** (راضیه لاری، لیلا فخار) (فصول دوم، چهارم و ششم ـ زندگی ما و گردش زمین ۱ و ۲ ـ صفحه ۲۵، ۳۵ و ۵۱ کتاب درسی) (متوسط)
۹	**تصویر «ب» (۰/۵ نمره)** (راضیه لاری، لیلا فخار) (فصل ششم ـ پیام رمز را پیدا کن ۲ ـ صفحه ۵۰ کتاب درسی) (متوسط)
۱۰	**(بازپاسخ) مثل: کاشتن درخت یا بردن کارخانه‌ها به بیرون شهر یا ... (هر مورد ۰/۵ نمره)** (زینب همیز) (فصل دوم ـ هوای سالم، آب سالم ـ صفحه ۱۷ کتاب درسی) (دشوار)
۱۱	**الف) به آرامی** **ب) کمی** **ج) پلیس (هر مورد ۰/۵ نمره)** (زینب همیز) (فصل سوم ـ زندگی ما و گردش زمین ۱ ـ صفحه ۲۵، ۲۷ و ۲۹ کتاب درسی) (دشوار)