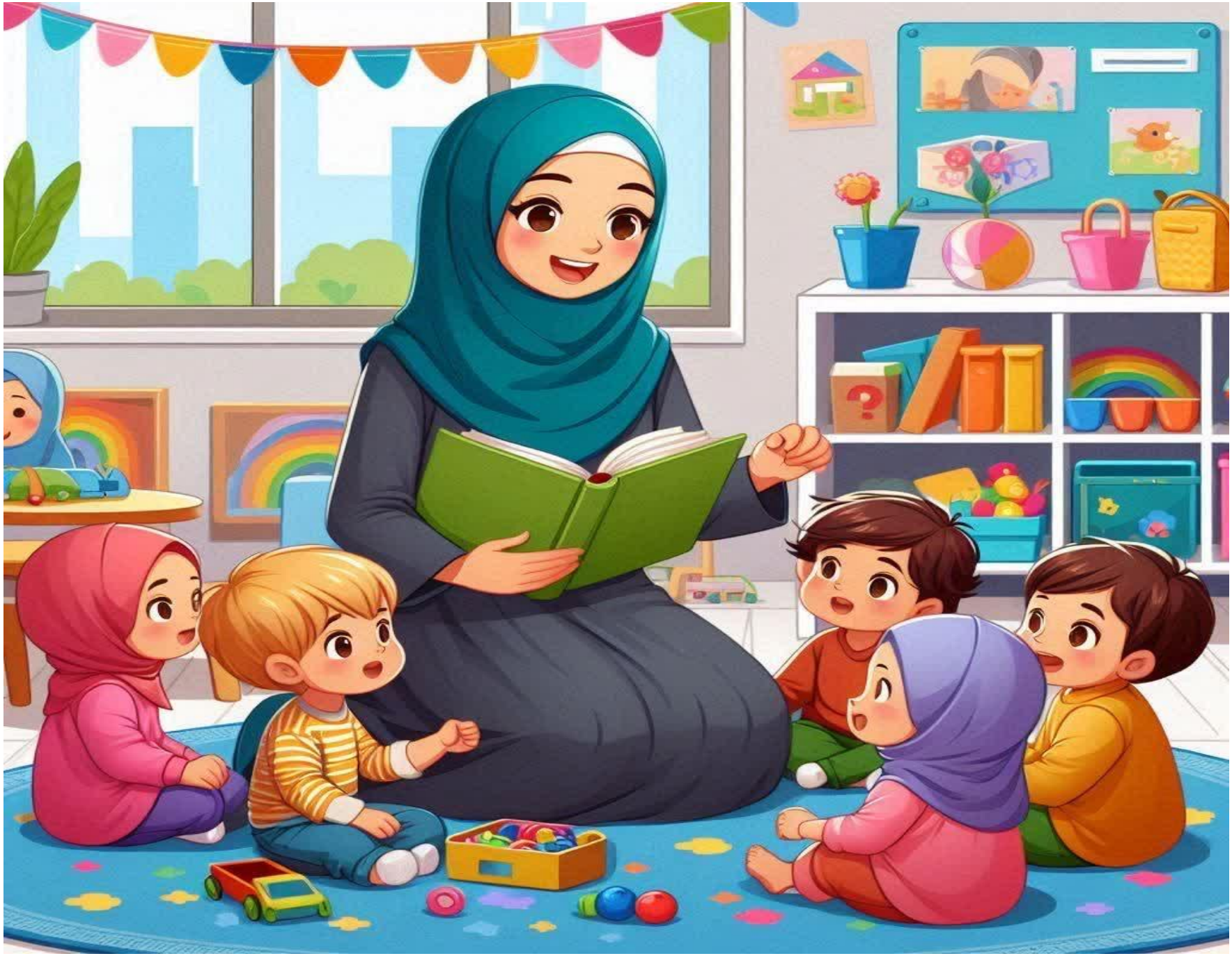

۱.

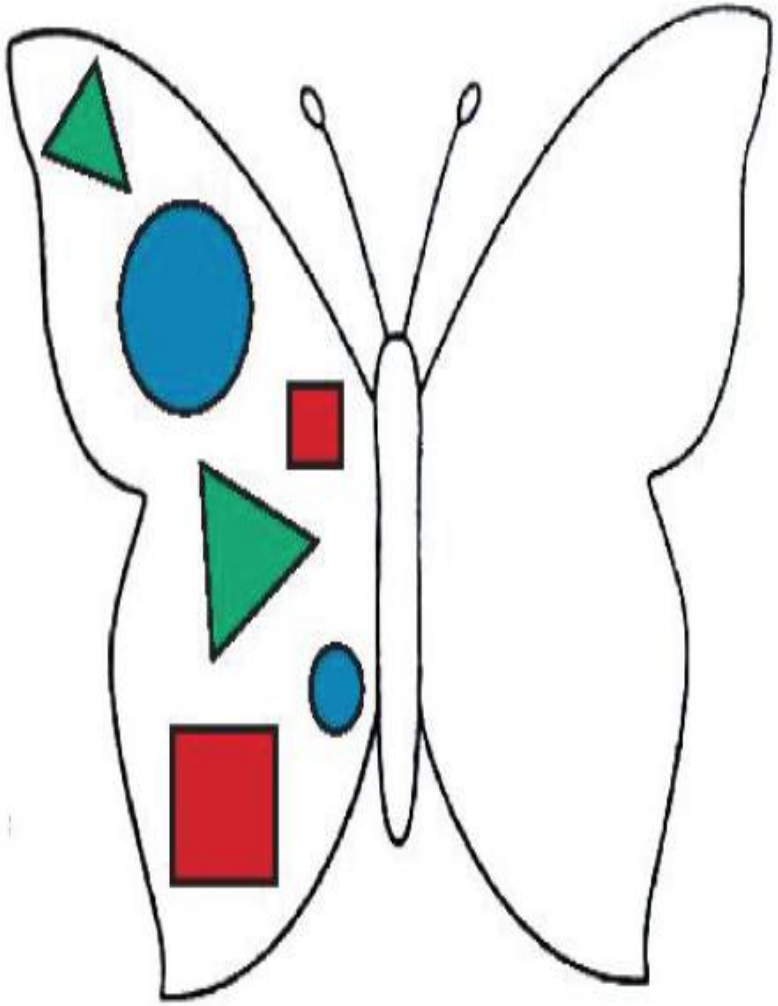

نیمه‌ی دیگر شکل را با کمک شابلون کامل کن و رنگ بزن.

نسخه دبیر

۱.

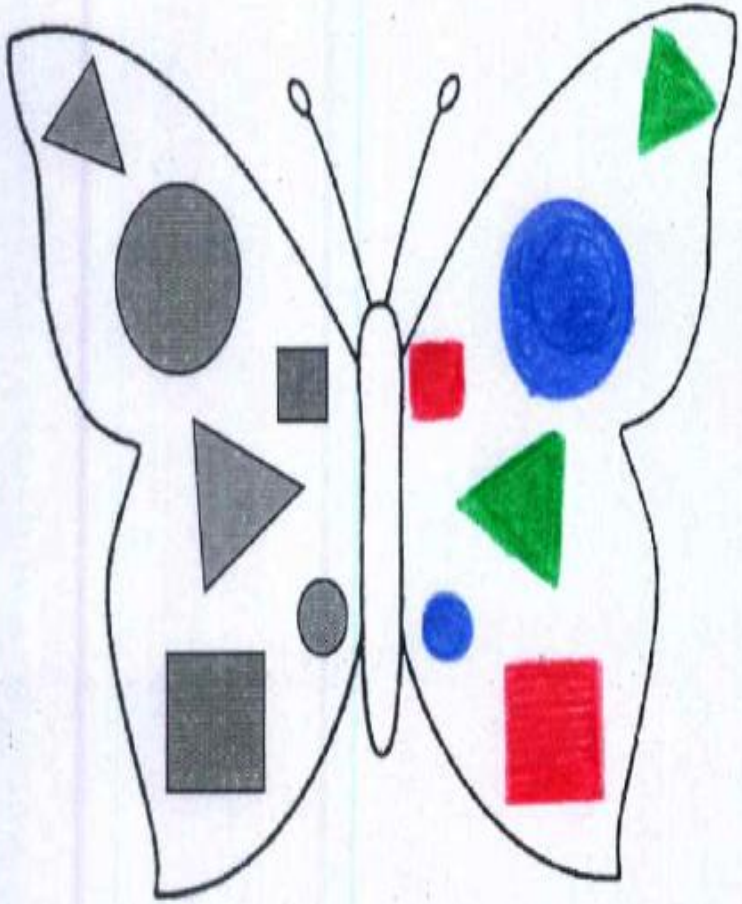

نیمه‌ی دیگر شکل را با کمک شابلون کامل کن و رنگ بزن.

۲.

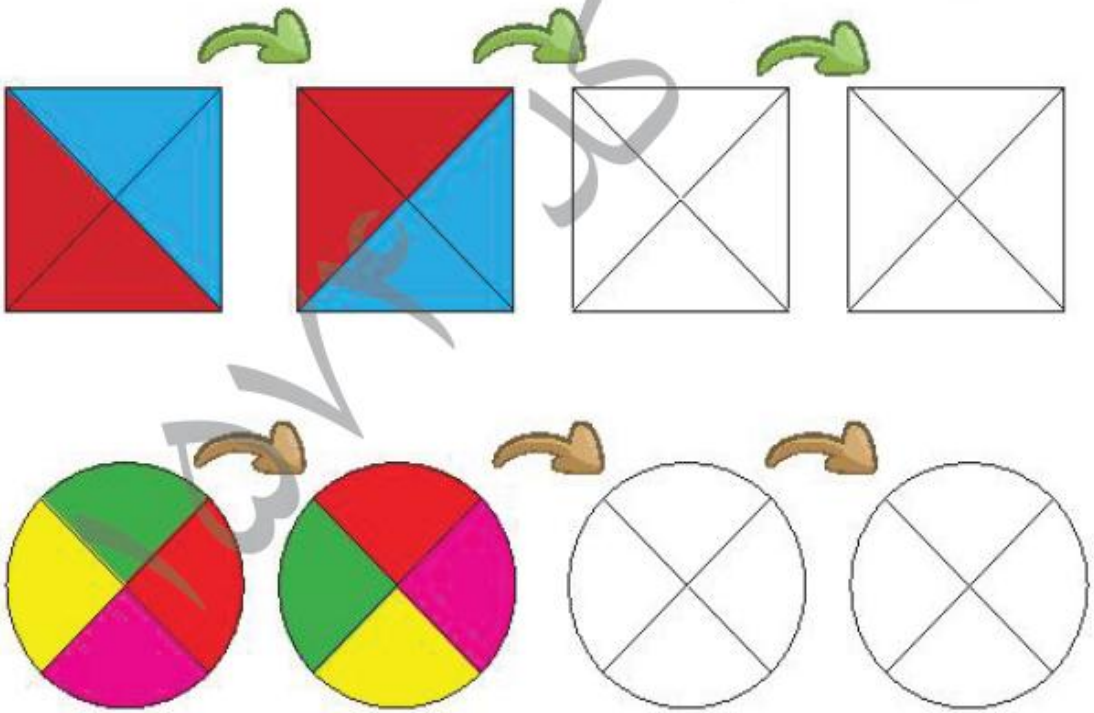

شکل‌های بعدی هر ردیف را رنگ بزن.

۲.

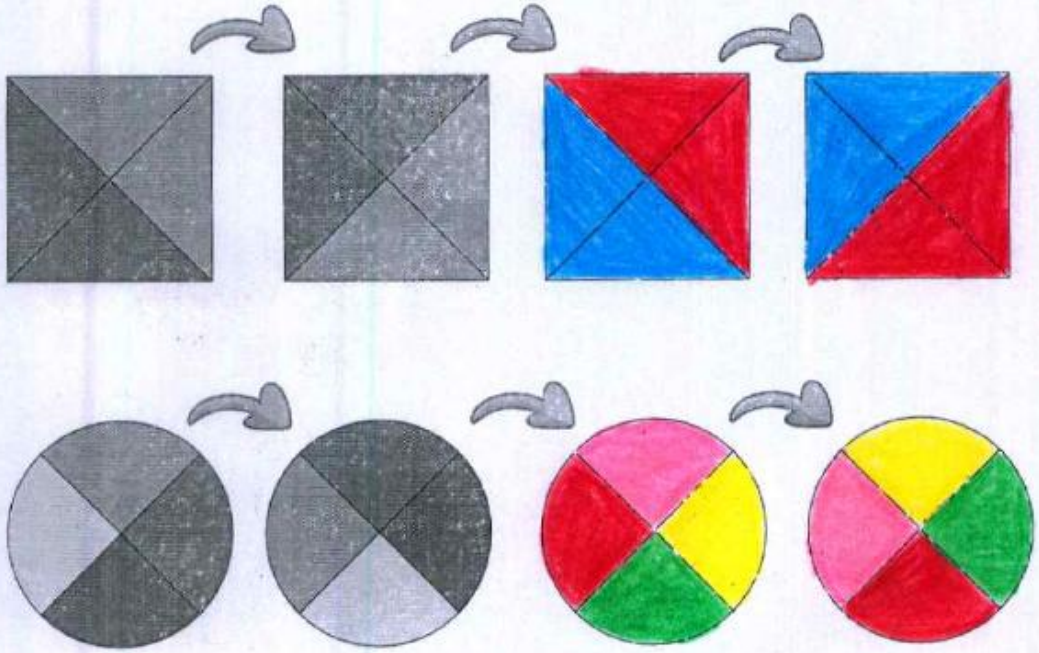

شکل‌های بعدی هر ردیف را رنگ بزن.

علوی

۳. کدام تصویر با ❁ ارتباطی ندارد؟

۱) 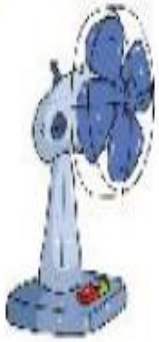

۲) 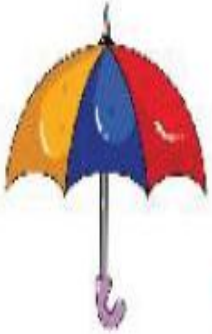

۳) 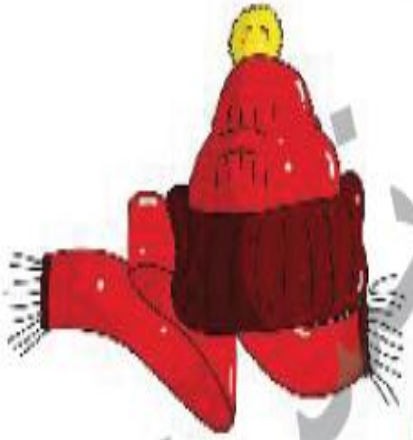

۴) 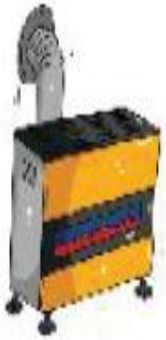

۳. کدام تصویر با ❁ ارتباطی ندارد؟

۱) 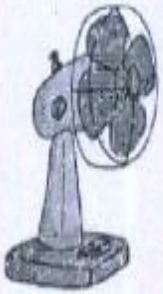

۲) 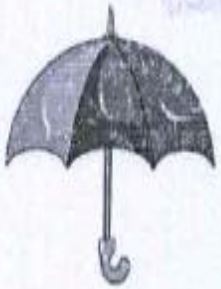

۳) 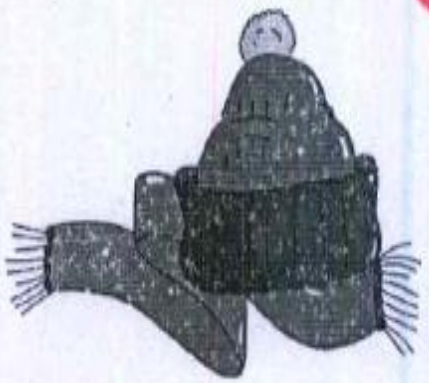

۴) 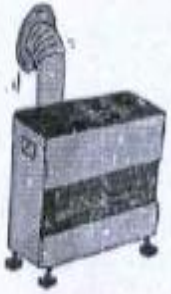

۴.

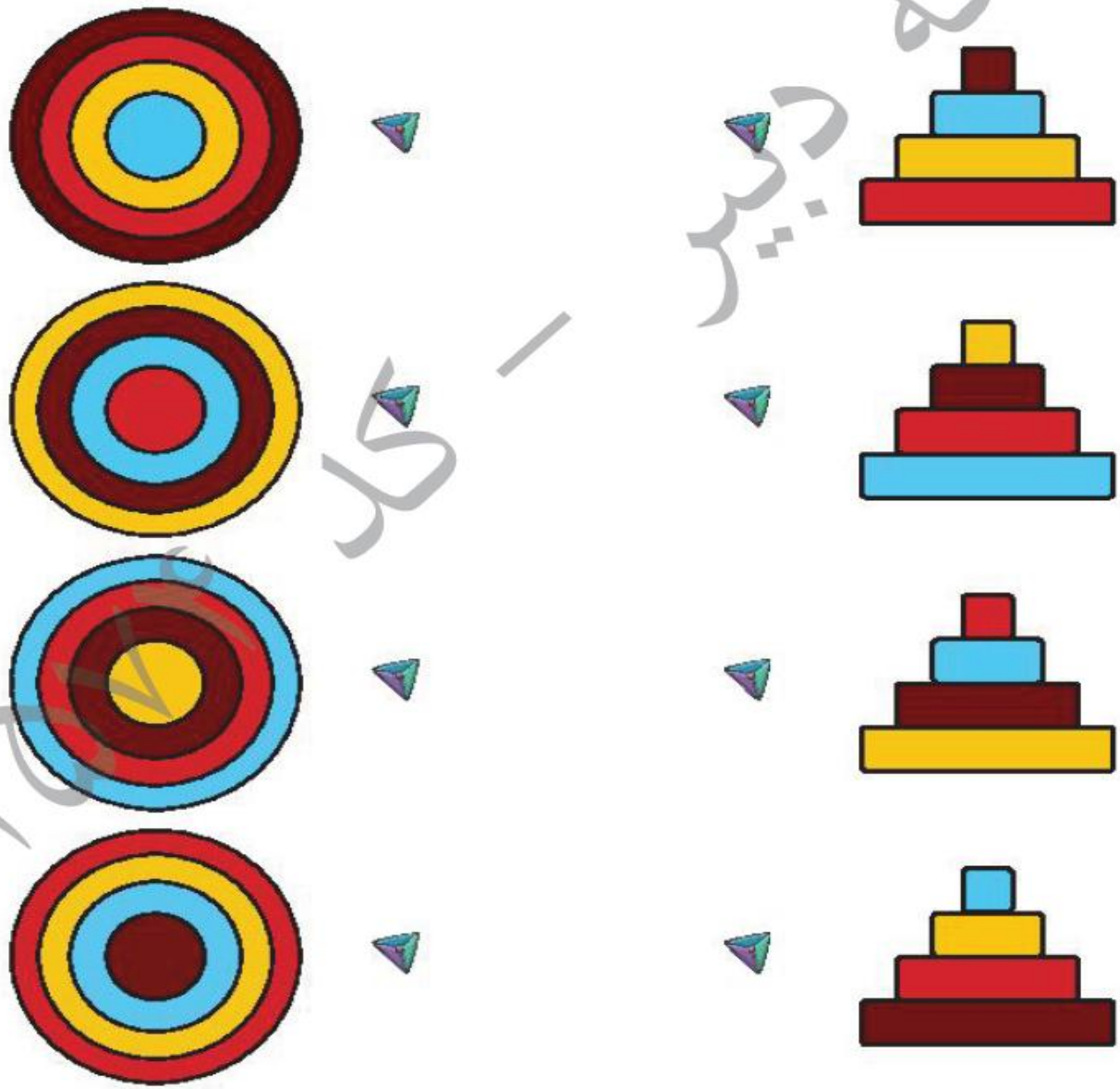

اگر شکل‌های سمت راست را از بالا نگاه کنیم، چه شکلی دیده می‌شوند؟ به هم وصل کن.

صفحه دبیر - کلاس ۱۰۷

۴.

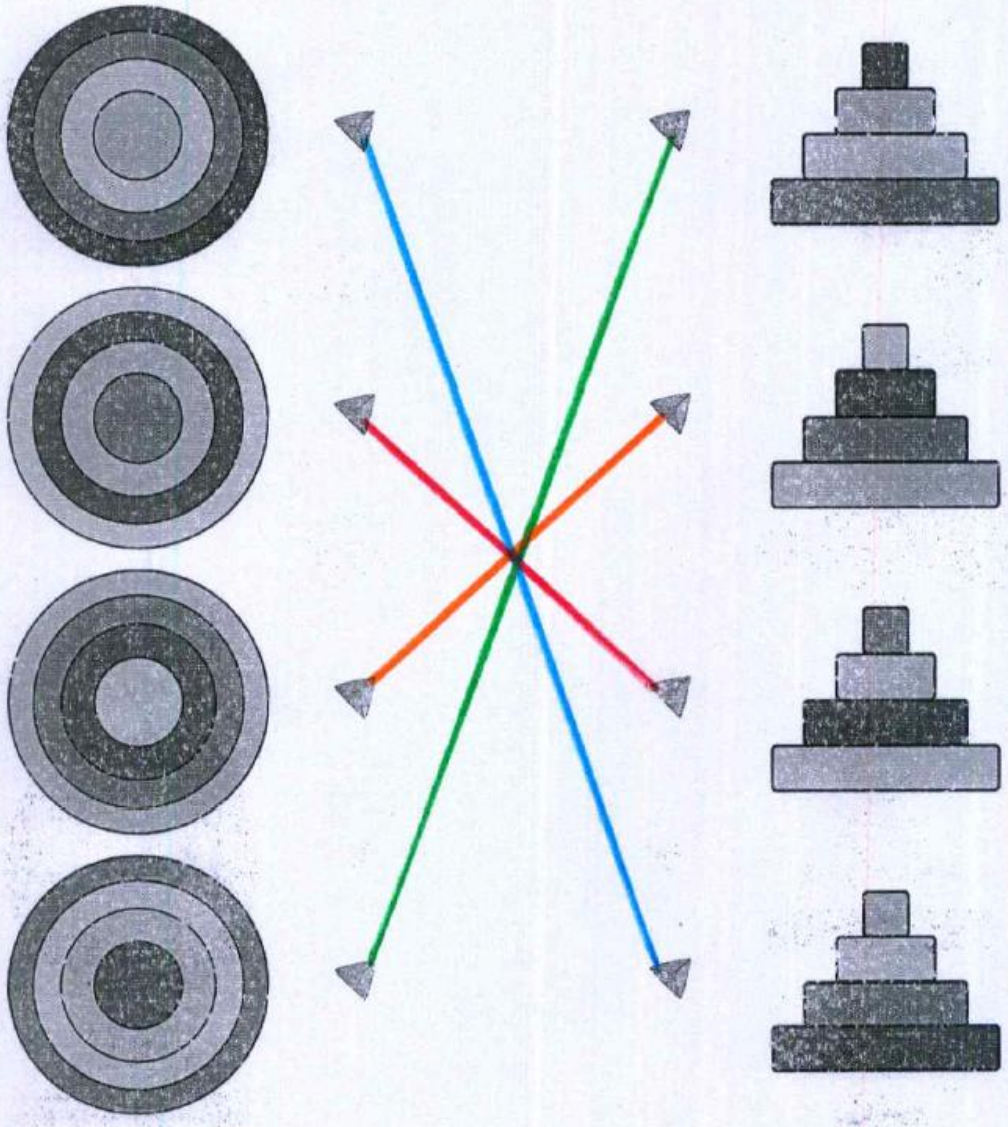

اگر شکل‌های سمت راست را از بالا نگاه کنیم، چه شکلی دیده می‌شوند؟ به هم وصل کن.

هفته آموزشی	شماره سؤال	موضوع
هشتم	۱	هوش ریاضی- درک مفهوم عدد
	۲	هوش کلامی
	۳	هوش فضایی- تجانس، بزرگ کردن شکل از روی الگوی شکل کوچک
	۴	سرعت، دقت، تمرکز
	۵	هوش فضایی- جدول شگفت‌انگیز

۱.

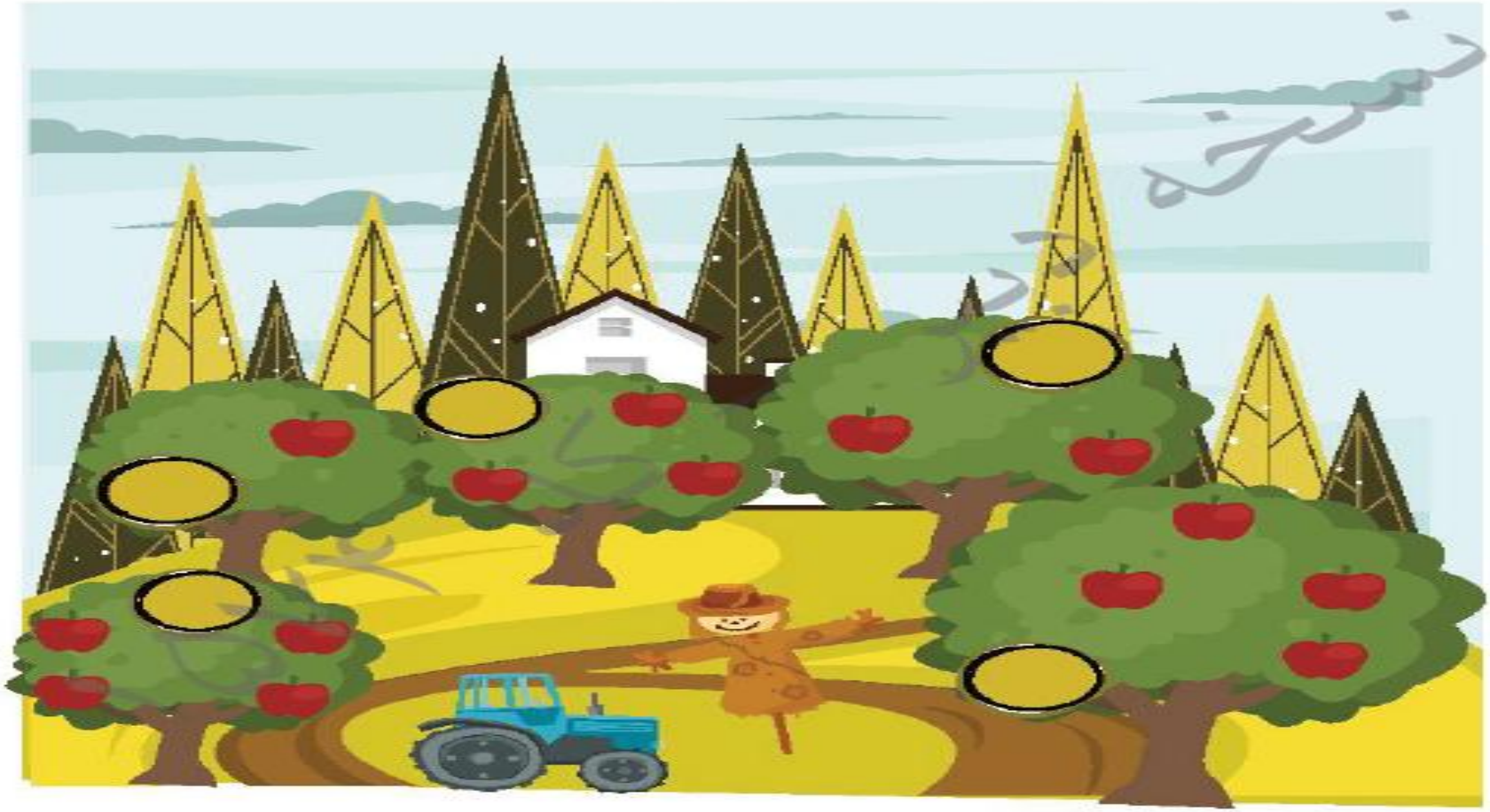

روی هر درخت چند میوه وجود دارد؟ عدد آن‌ها را بنویس.

۲. رابطه‌ی «آمده» با «دَما» مثل رابطه‌ی «سوت» با ..... است.

۱) باد ۲) توس ۳) سرما ۴) تاس

هفته آموزشی هشتم

شماره سؤال	موضوع
۱	هوش ریاضی- درک مفهوم عدد
۲	هوش کلامی
۳	هوش فضایی- تجانس، بزرگ کردن شکل از روی الگوی شکل کوچک
۴	سرعت، دقت، تمرکز
۵	هوش فضایی- جدول شگفت‌انگیز

۱.

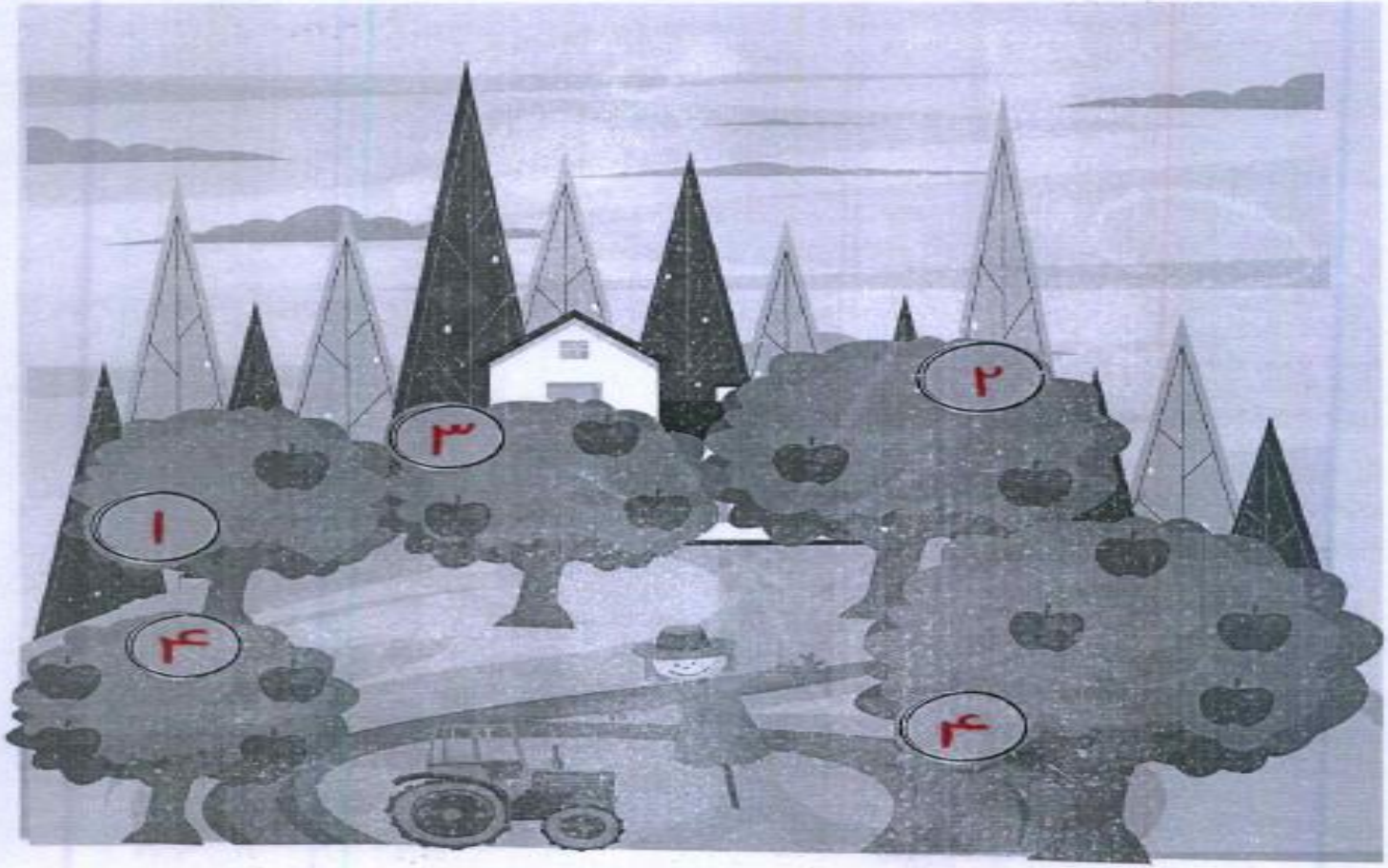

روی هر درخت چند میوه وجود دارد؟ عدد آن‌ها را بنویس.

۲. رابطه‌ی «آمد» با «دَ ـا» مثل رابطه‌ی «سوت» با ..... است.

۱) باد ۲) توس ۳) سرما ۴) تاس

علوی

۳.

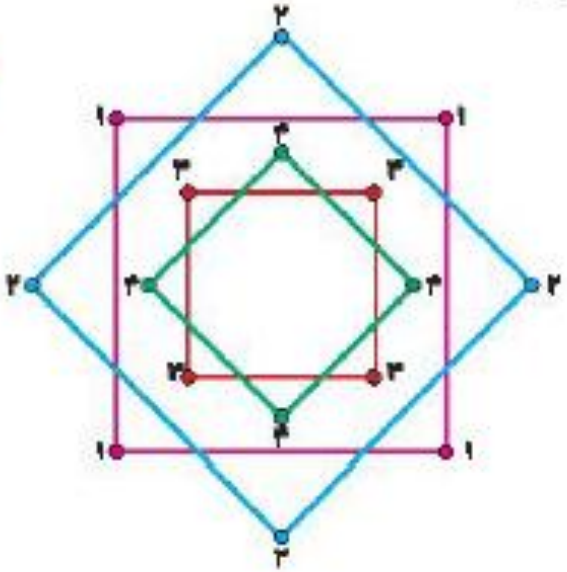

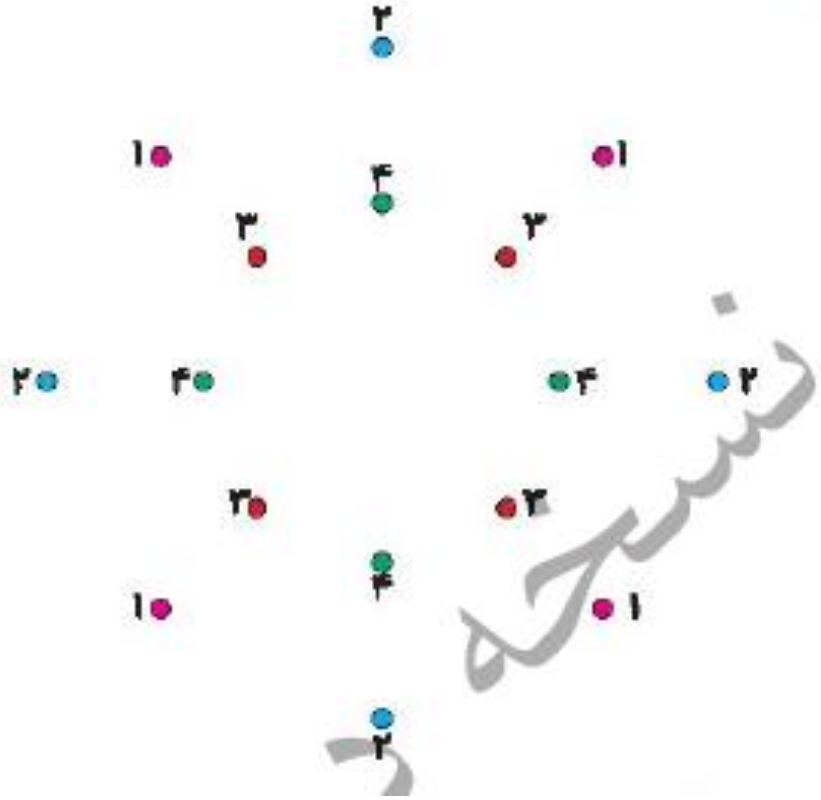

عددهای مثل هم را با خط کش به هم وصل کن تا شکل سمت چپ به دست آید.

نسخه

علوی

۳.

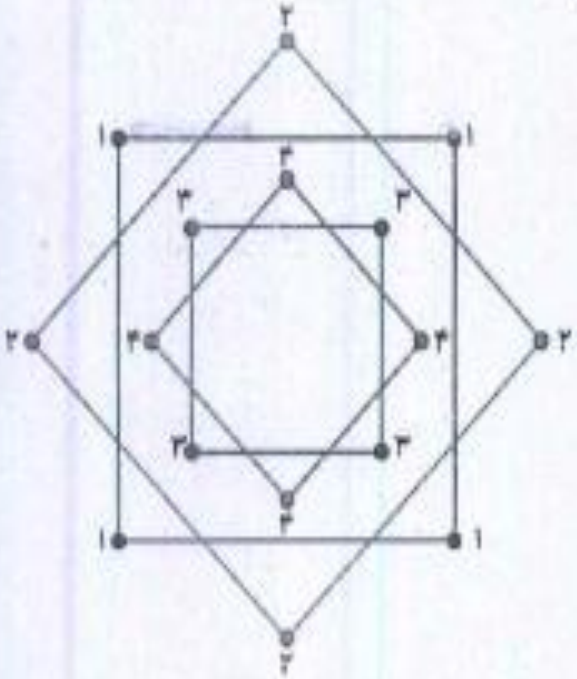

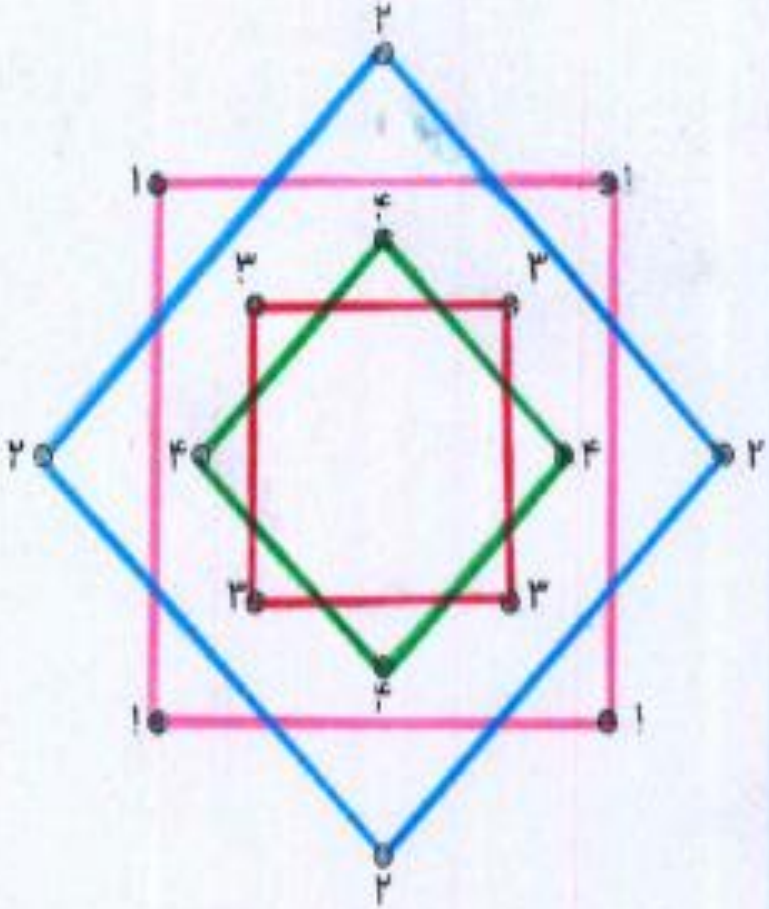

عددهای مثل هم را با خط کش به هم وصل کن تا شکل سمت چپ به دست آید.

۴.

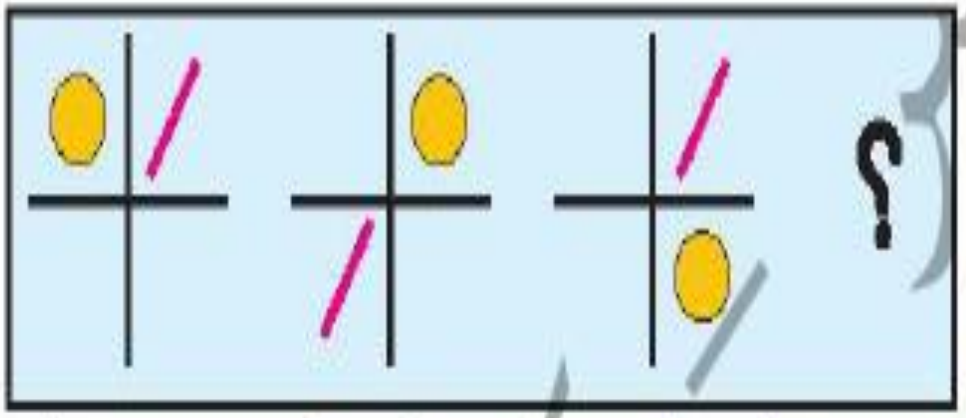

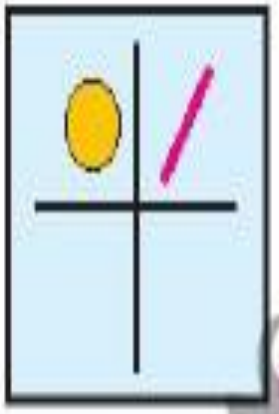

به جای ؟ کدام شکل را قرار می‌دهی؟

۴)

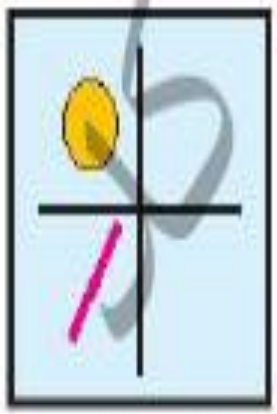
۳)

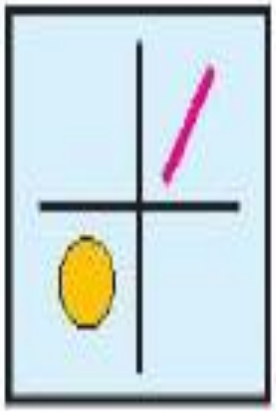
۲)

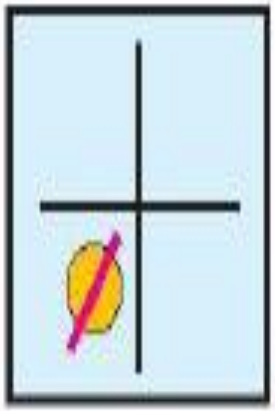
۱)

۴.

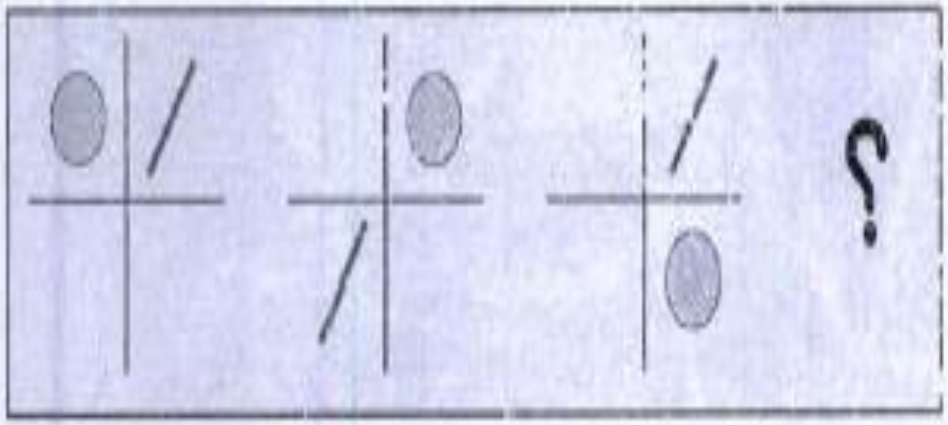

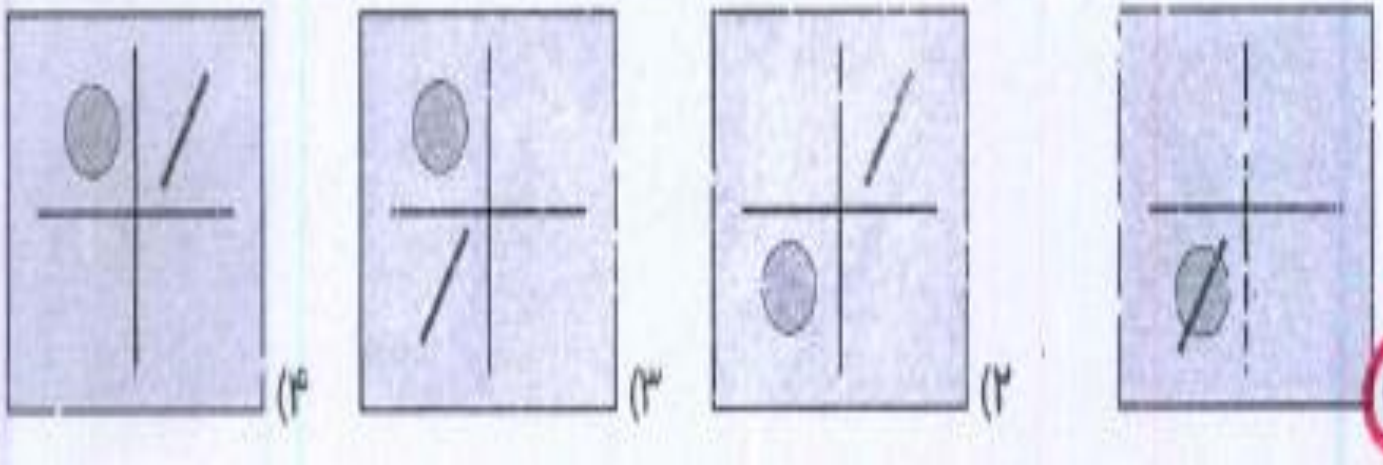

به جای ؟ کدام شکل را قرار می‌دهی؟

۵.

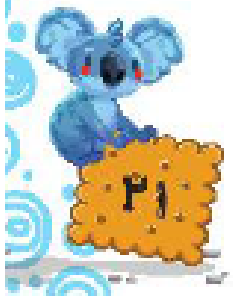

جدول شگفت‌انگیز زیر را کامل کن.

۲	۴		
	۳	۴	
		۲	
	۲	۳	۱

۵.

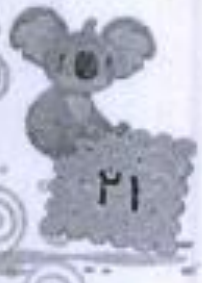

جدول شگفت‌انگیز زیر را کامل کن

۲	۴	۱	۳
۱	۳	۴	۲
۳	۱	۲	۴
۴	۲	۳	۱

هفته آموزشی	شماره سؤال	موضوع
نهم	۱	هوش ریاضی- الگویابی و رسم الگوی تکرارشونده
	۲	سرعت، دقت، تمرکز
	۳	هوش فضایی
	۴	هوش کلامی

۱.

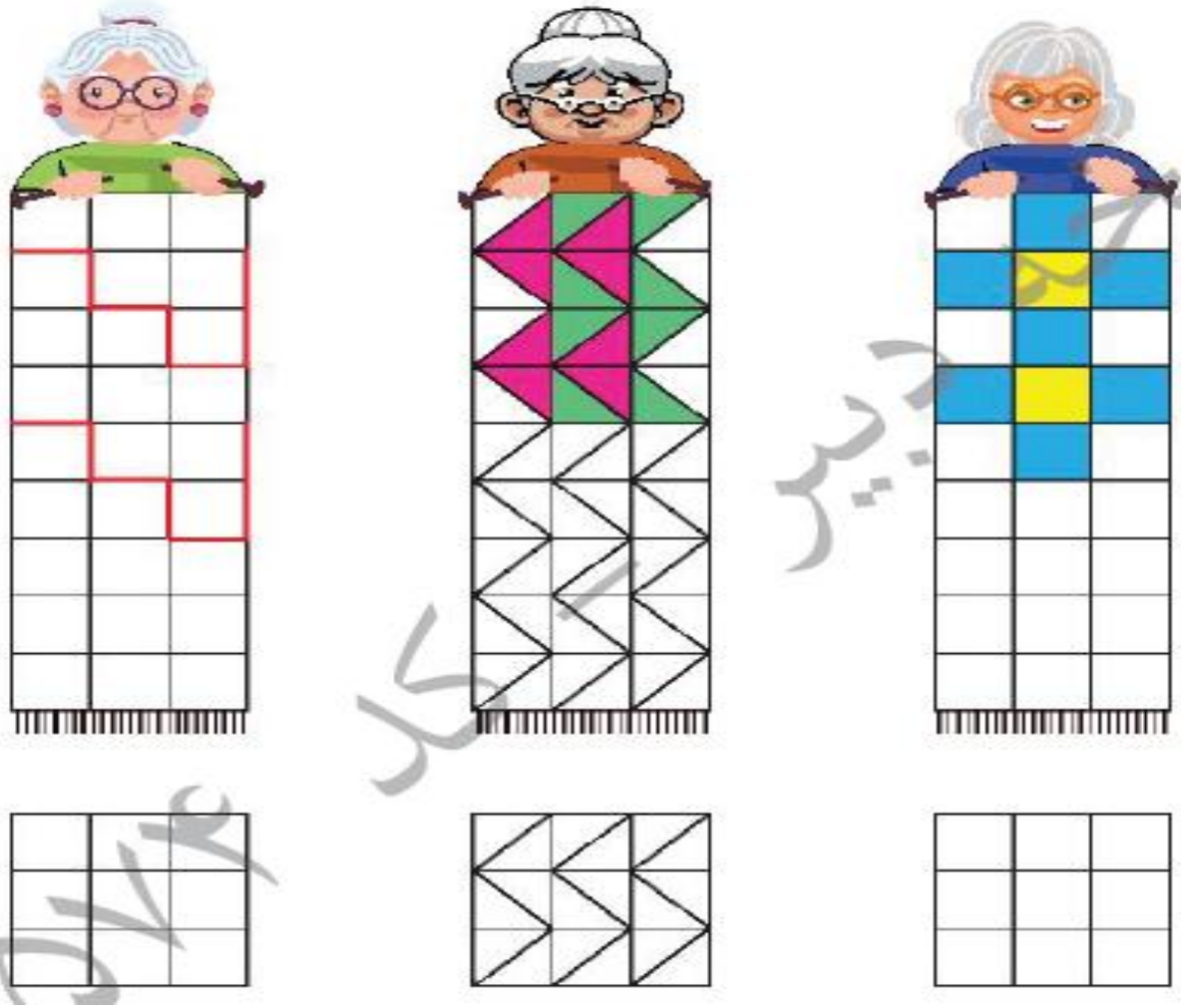

الگوها را ادامه بده و شکلی را که تکرار می‌شود، در قسمت پایین بکش.

نسخه دبیر

هفته آموزشی نهم

شماره سؤال	موضوع
۱	هوش ریاضی- الگویابی و رسم الگوی تکرارشونده
۲	سرعت، دقت، تمرکز
۳	هوش فضایی
۴	هوش کلامی

۱.

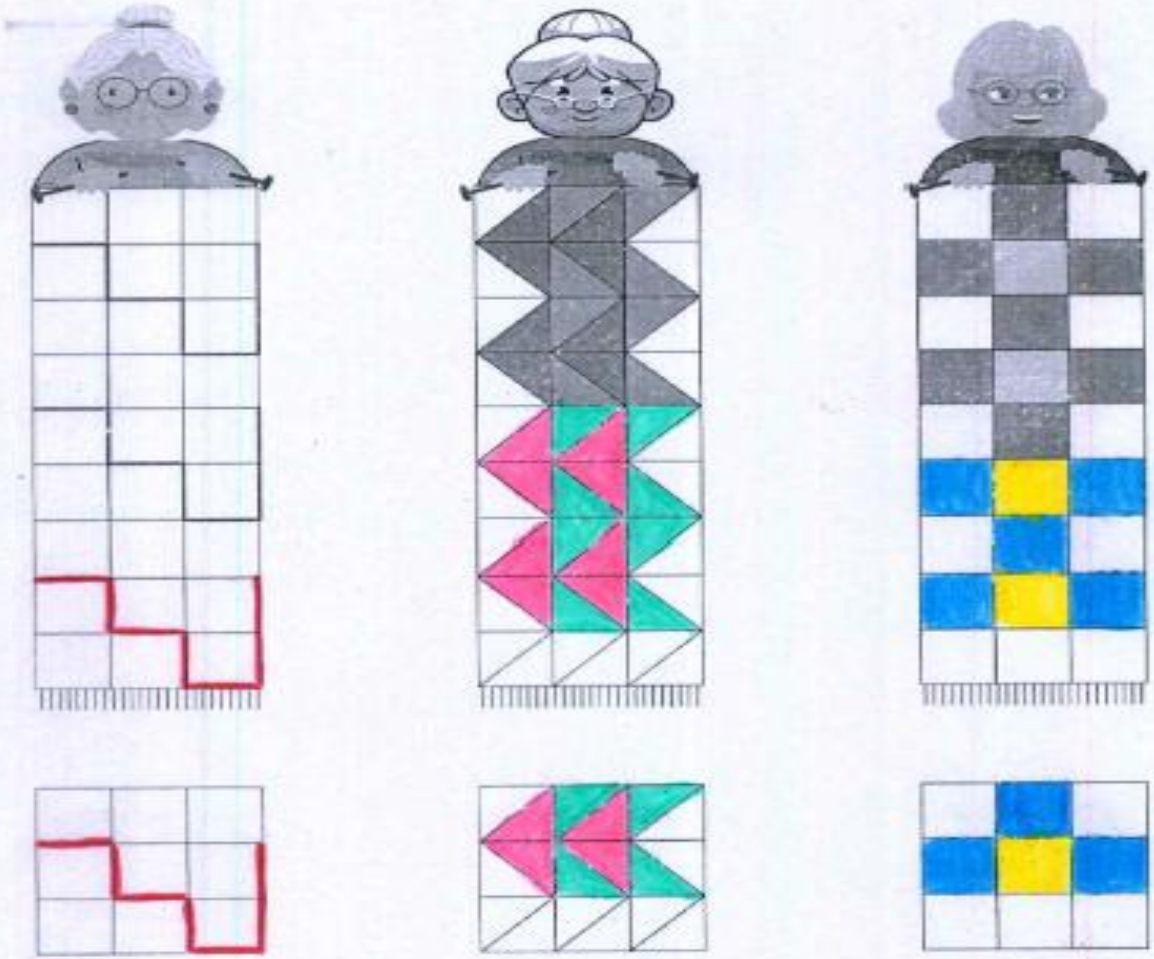

الگوها را ادامه بده و شکلی را که تکرار می‌شود، در قسمت پایین بکش.