علوی
مدارس هزاره سوم

درس ریاضی

تم 12

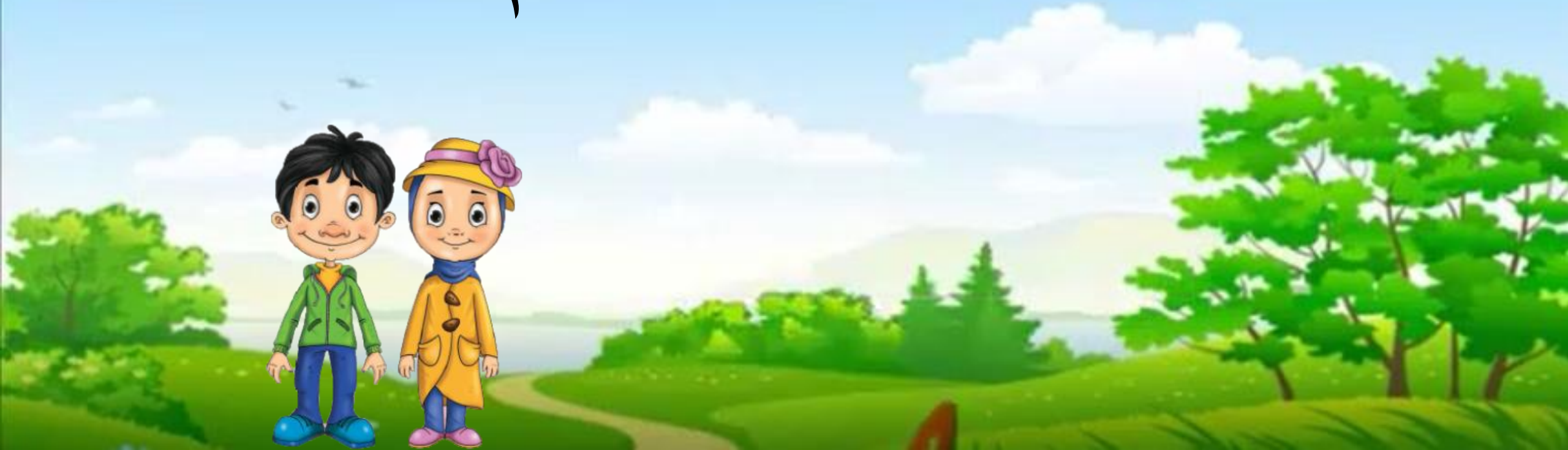

علوی
مدارس هزاره سوم

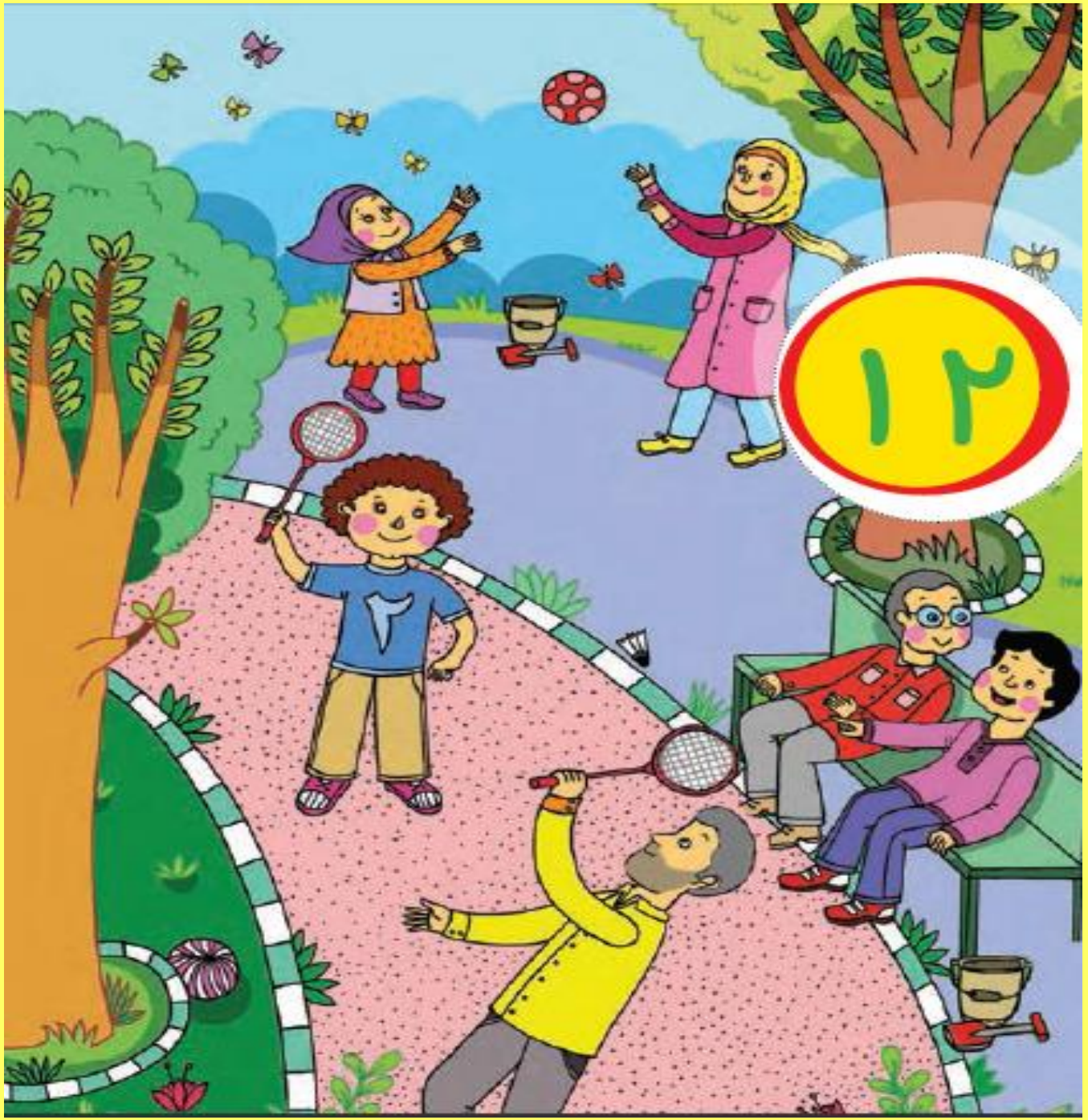

رفتن به بوستان

علوی
مدارس هزاره سوم

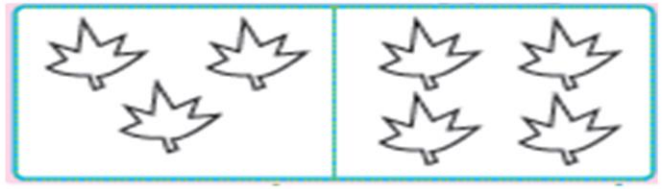

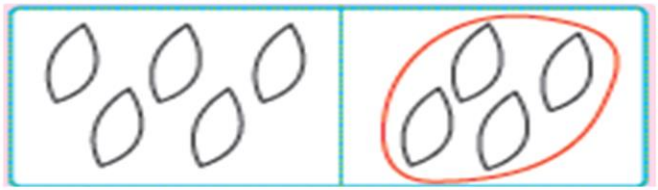

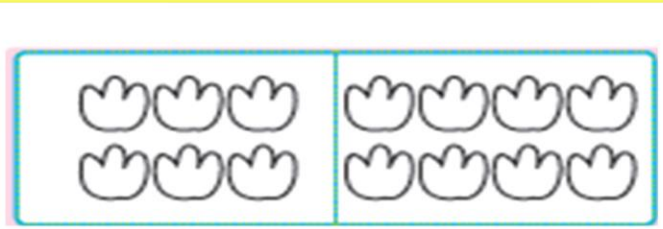

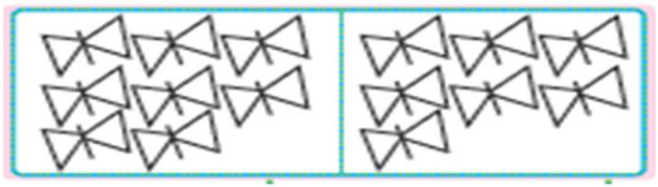

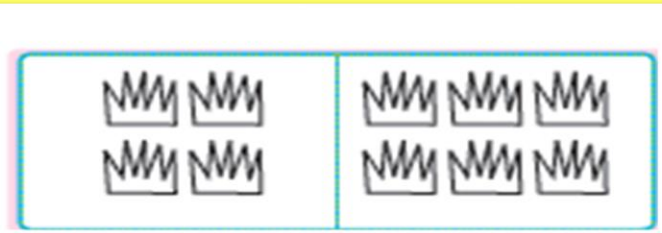

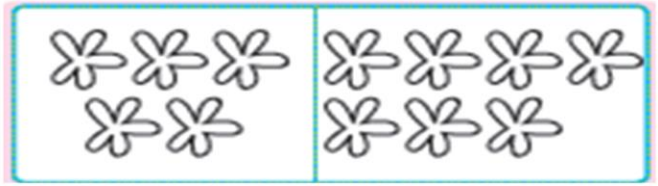

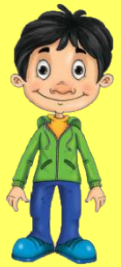

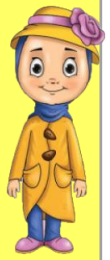

عدد هر دسته را بنویس . دور شکل های دسته کمتر خط بکش .

علوی
مدارس هزاره سوم

عدد هر دسته را بنویس . دور شکل های دسته کمتر خط بکش .

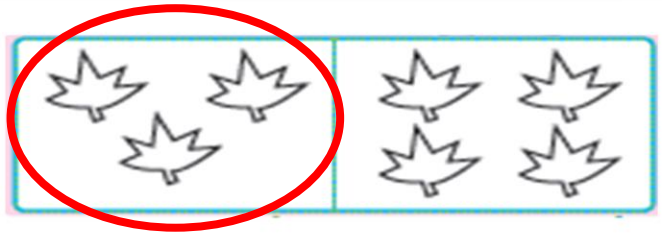

۴ ۳

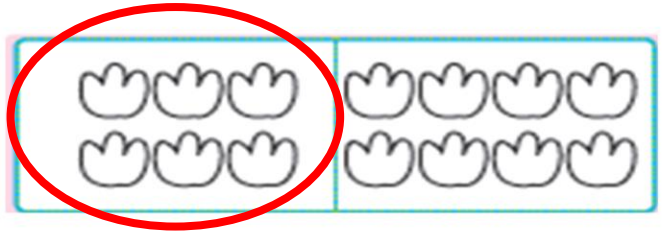

۸ ۶

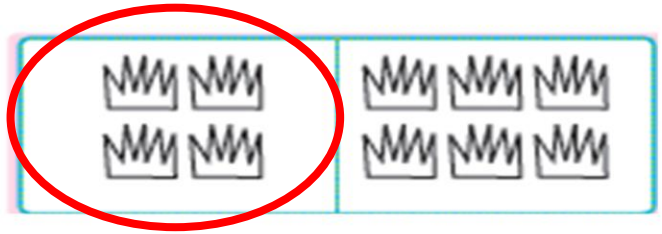

۶ ۴

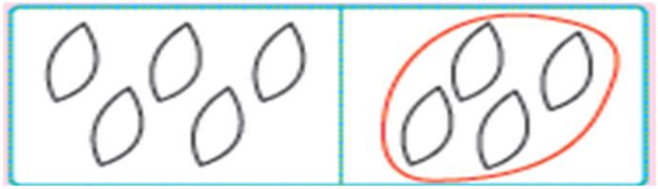

۴ ۵

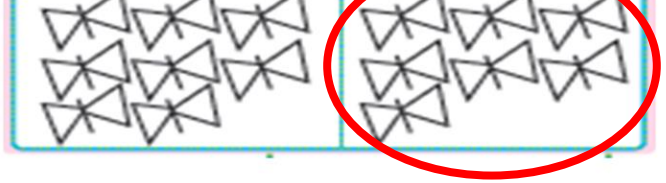

۷ ۸

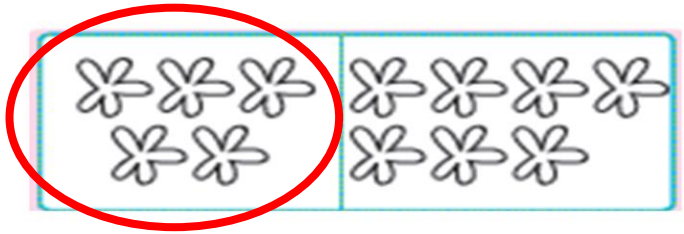

۷ ۵

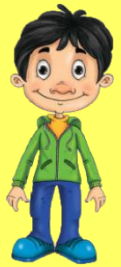

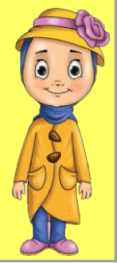

علوی
مدارس هزاره سوم

مثل نمونه از علامت کمتر ، بیشتر یا مساوی استفاده کن .

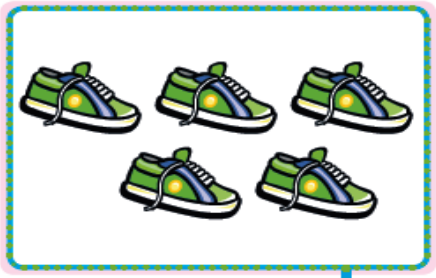

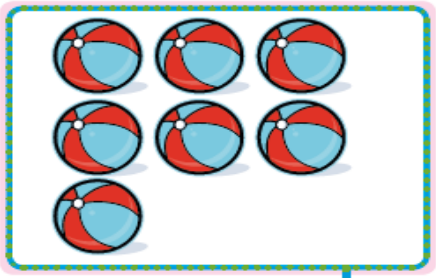

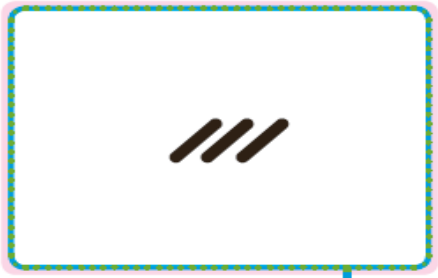

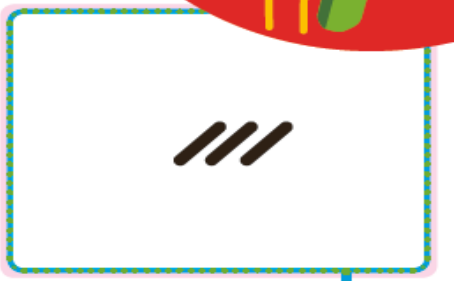

۵ < ۷

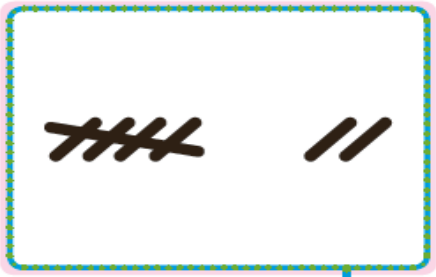

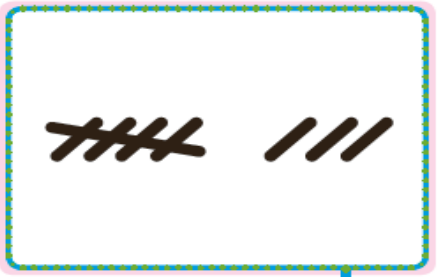

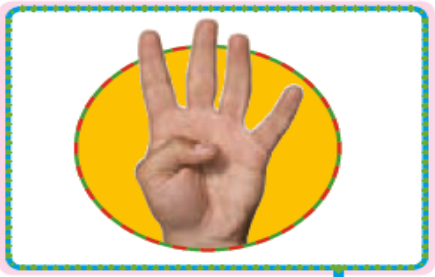

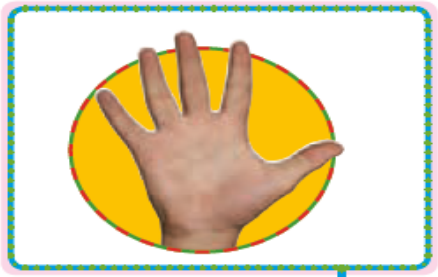

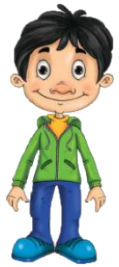

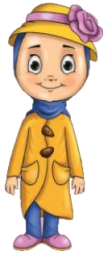

مثل نمونه از علامت کمتر ، بیشتر یا مساوی استفاده کن .

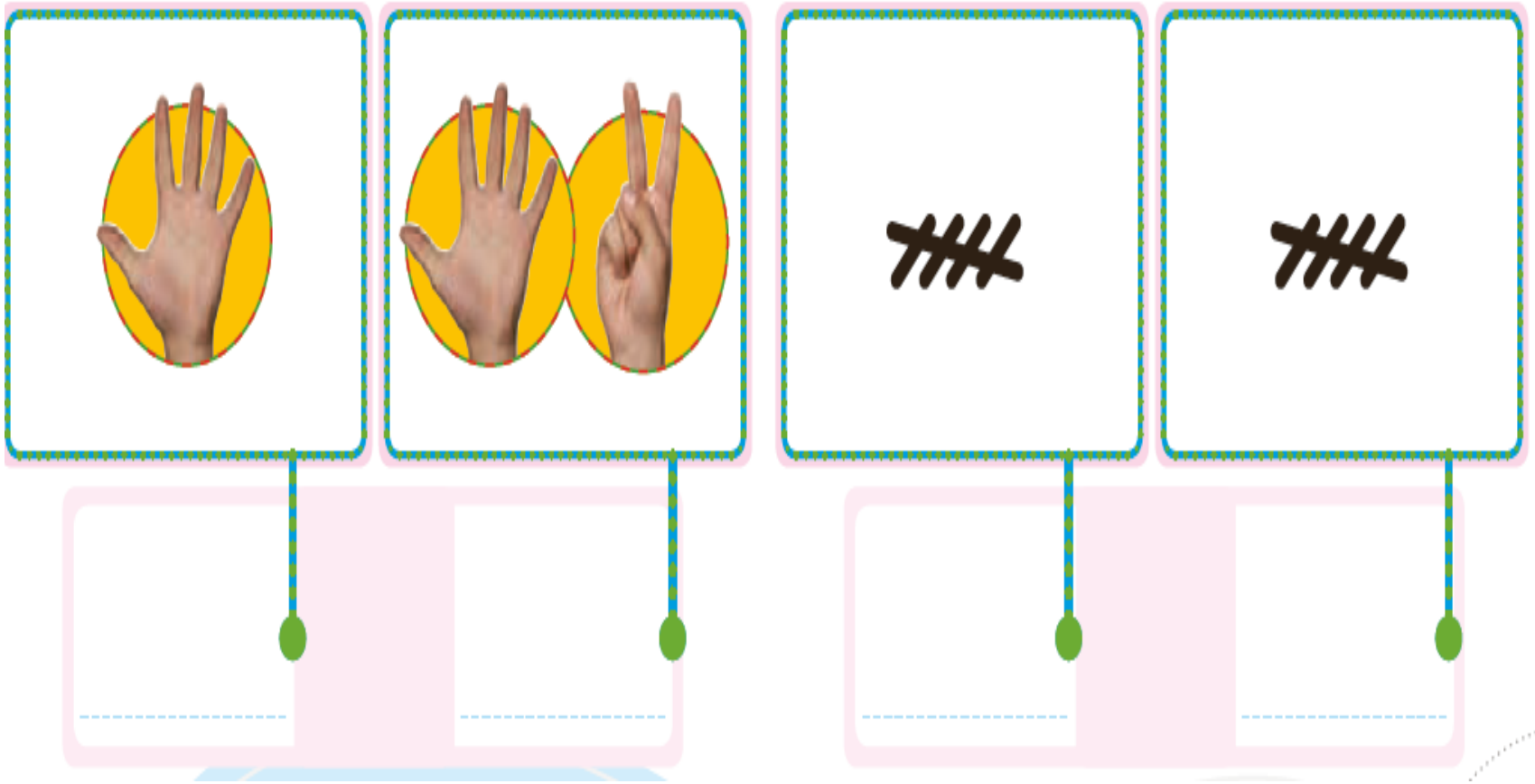

علوی
مدارس هزاره سوم

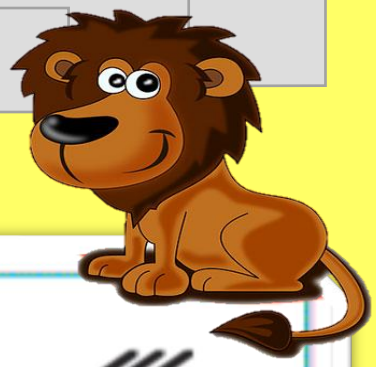

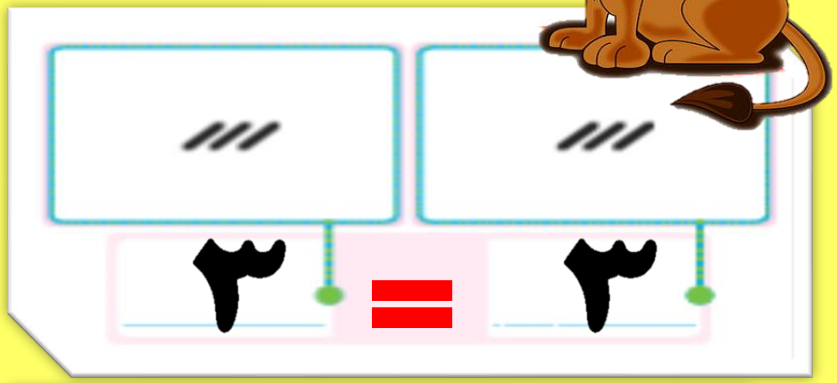

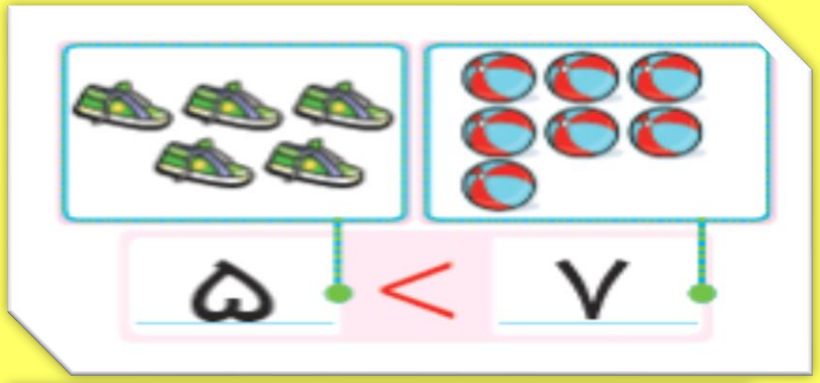

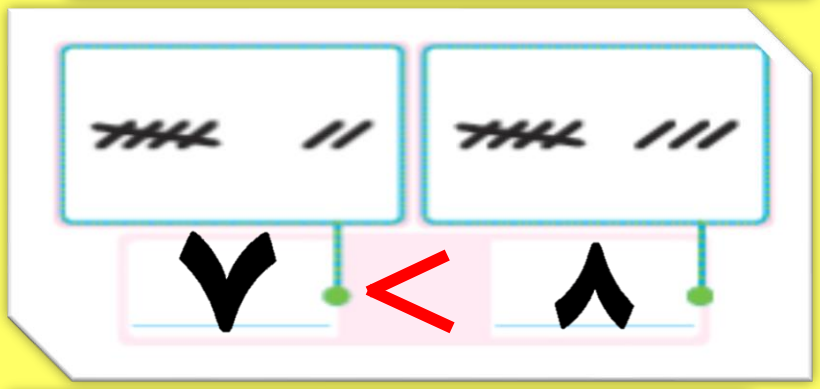

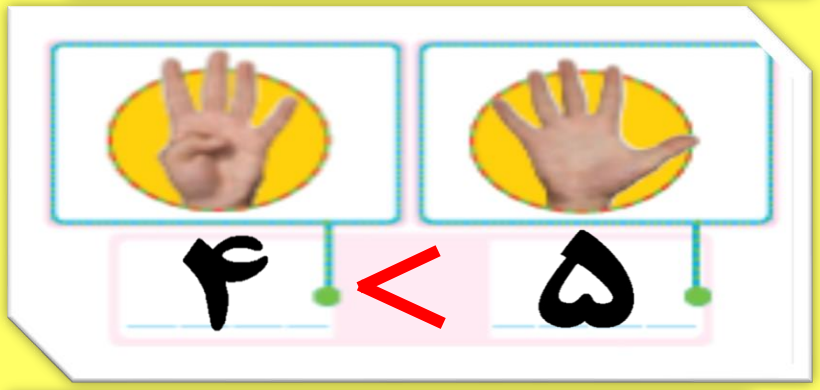

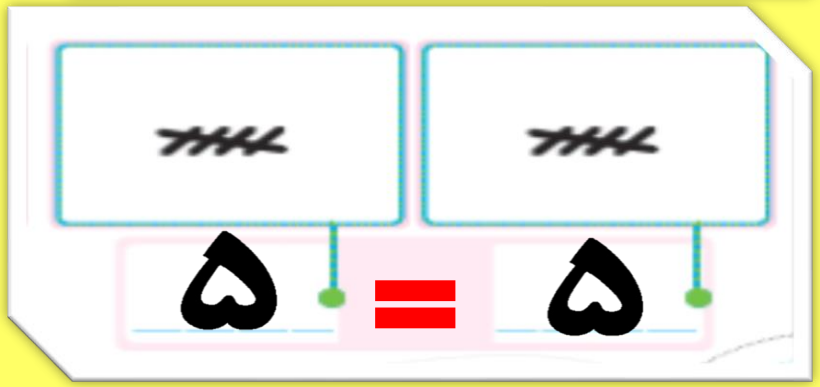

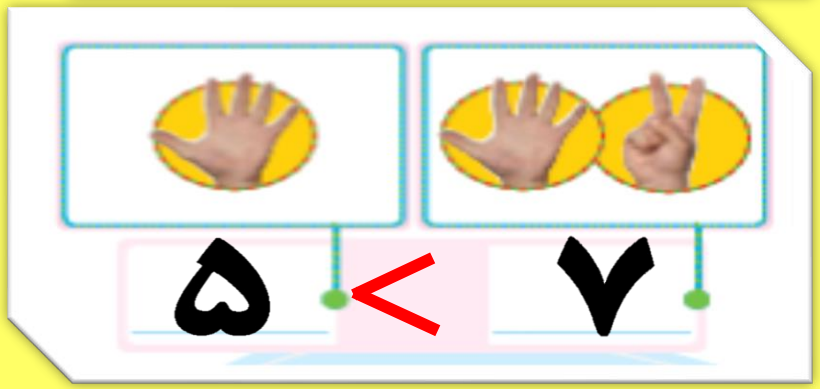

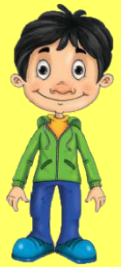

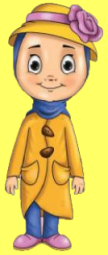

مثل نمونه از علامت کمتر ، بیشتر یا مساوی استفاده کن .

عدد هر قسمت را بگو .

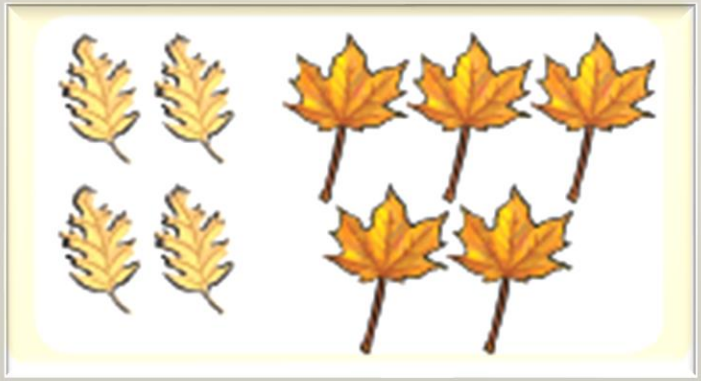

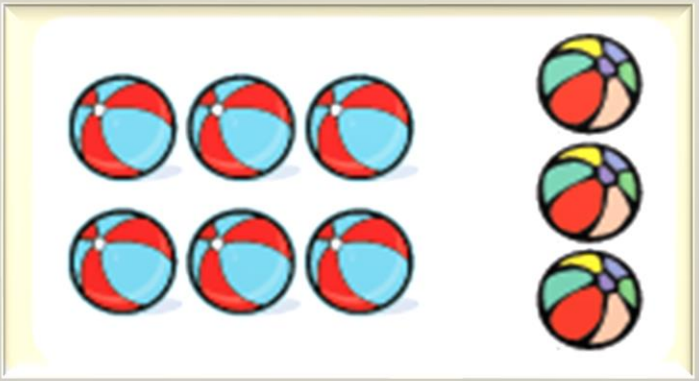

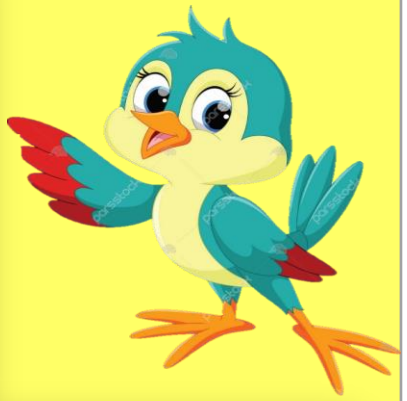

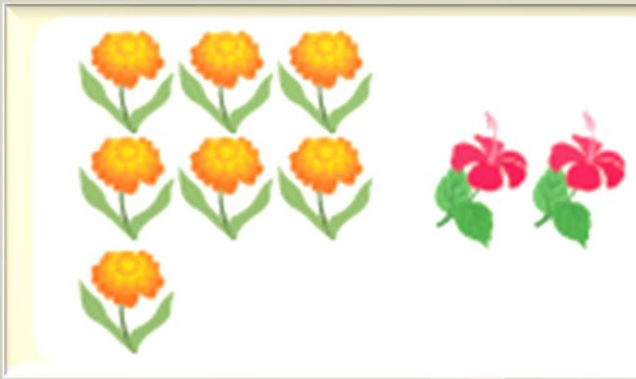

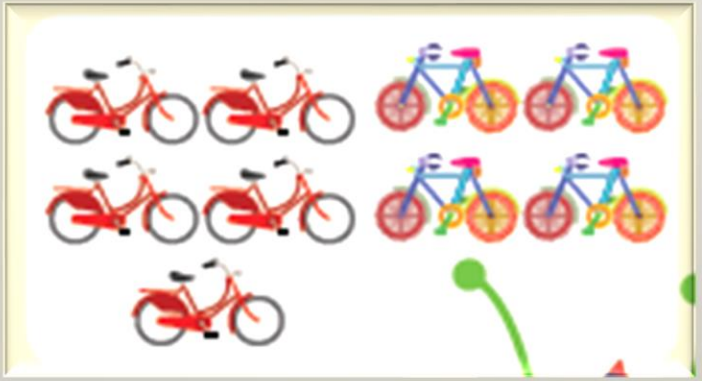

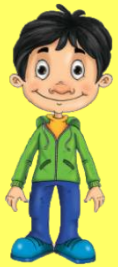

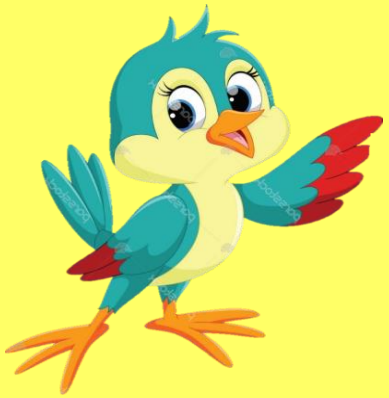

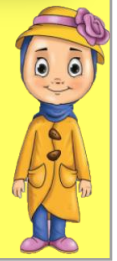

علوی
مدارس هزاره سوم

۹ _ ۹ _ ۹ _ ۹

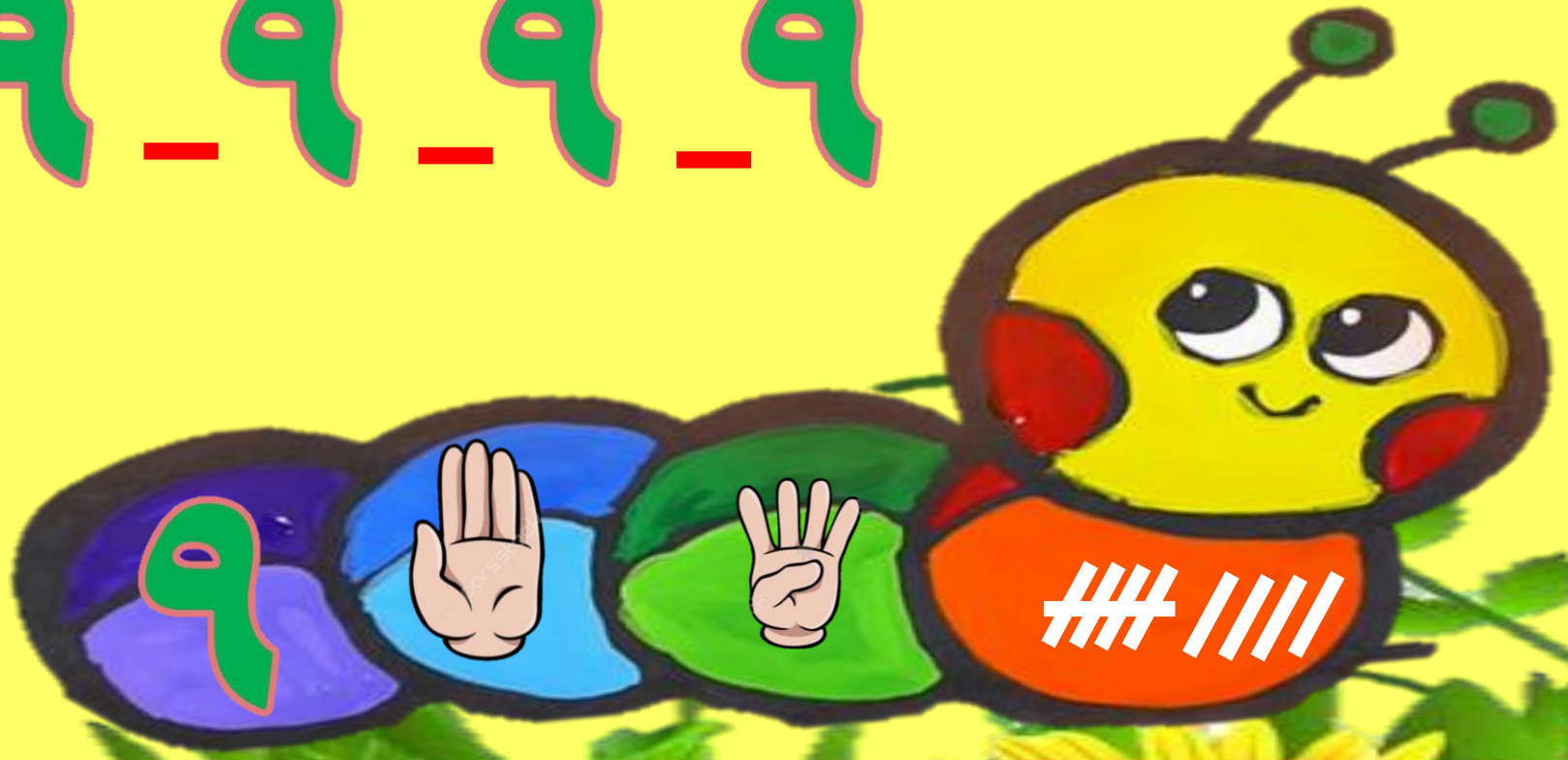

علوی
مدارس هزاره سوم

عدد هر دسته را بنویس و از علامت کمتر – بیشتر به طور مناسب استفاده کن .

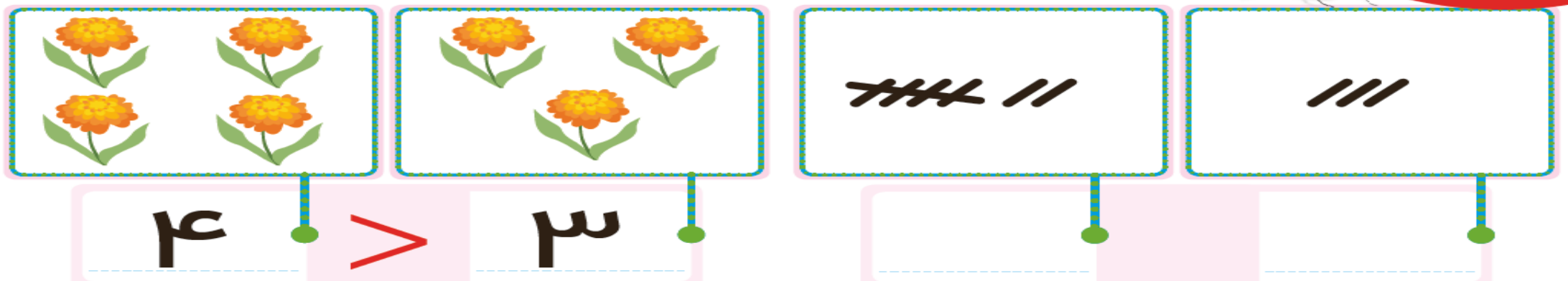

۴ > ۳

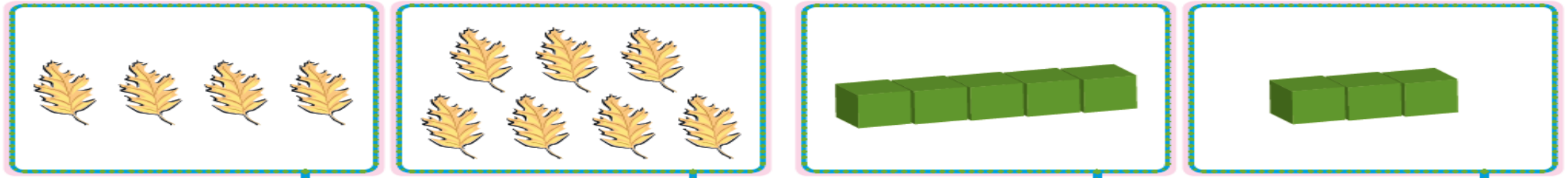

علوی
مدارس هزاره سوم

عدد هر دسته را بنویس و از علامت کمتر – بیشتر به طور مناسب استفاده کن .

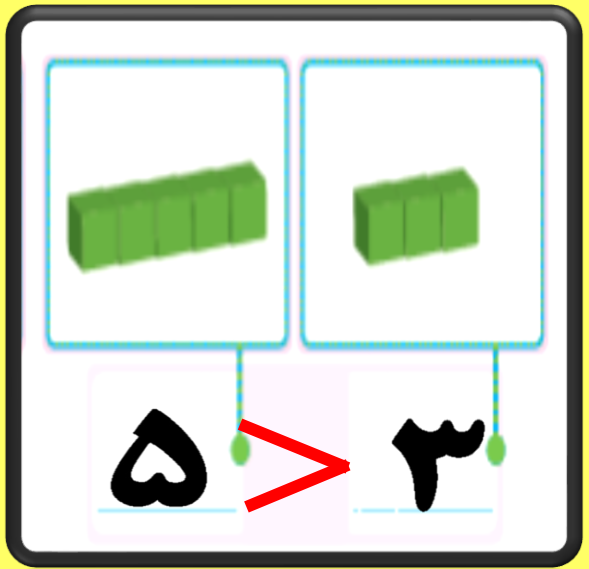

۳ > ۵

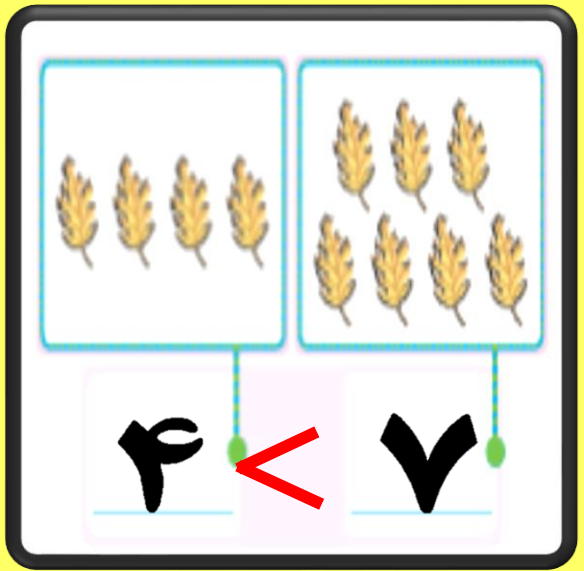

۷ > ۴

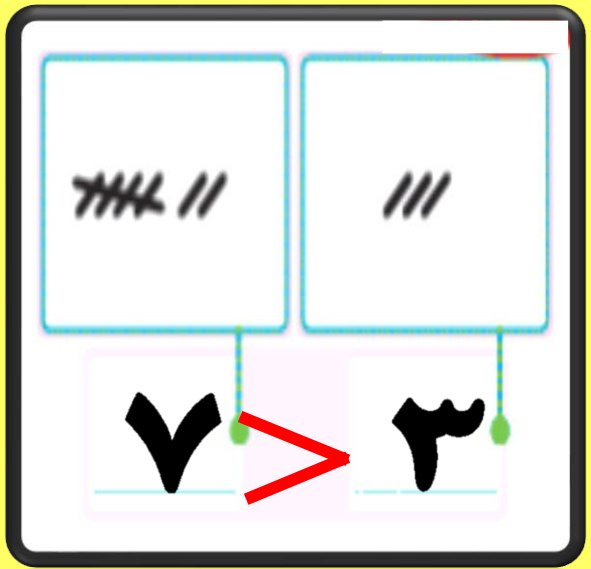

۳ < ۷

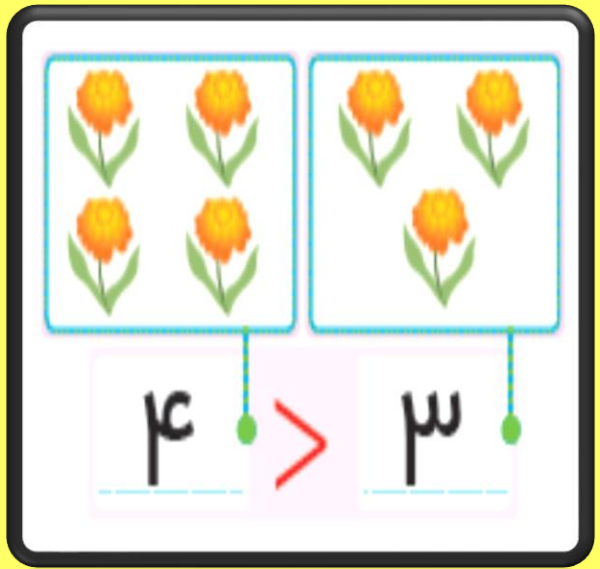

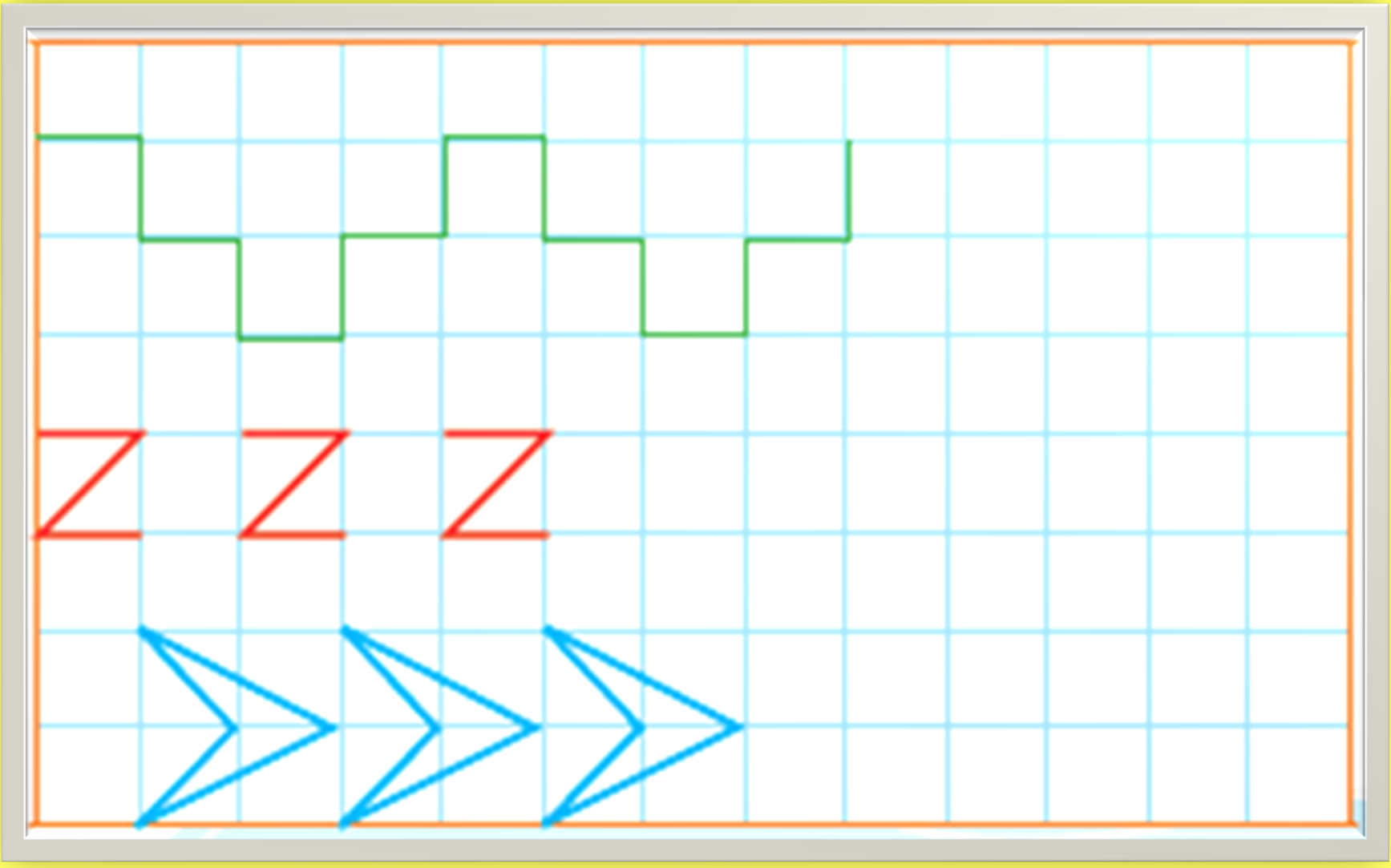

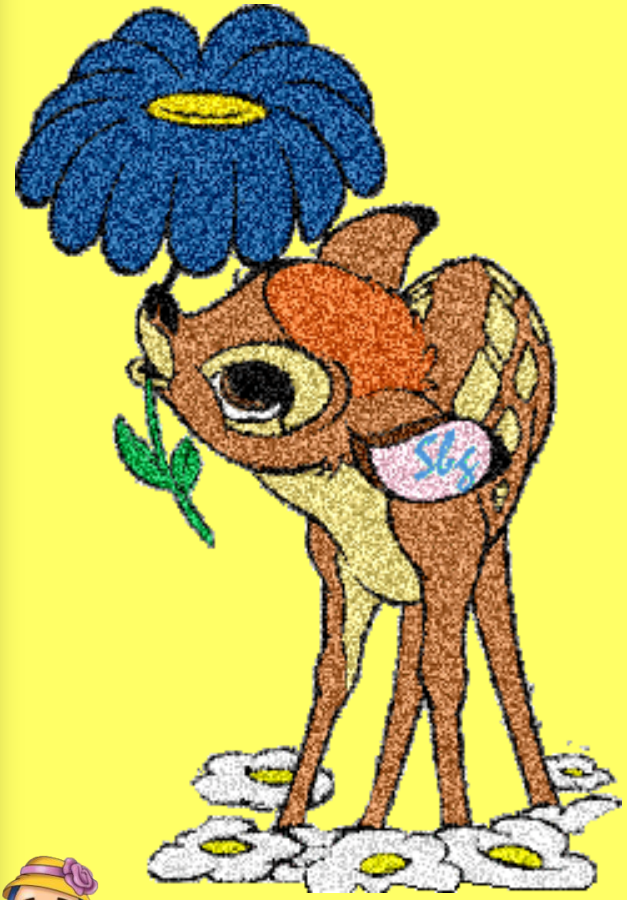

۳ < ۴

علوی
مدارس هزاره سوم

علوی
مدارس هزاره سوم

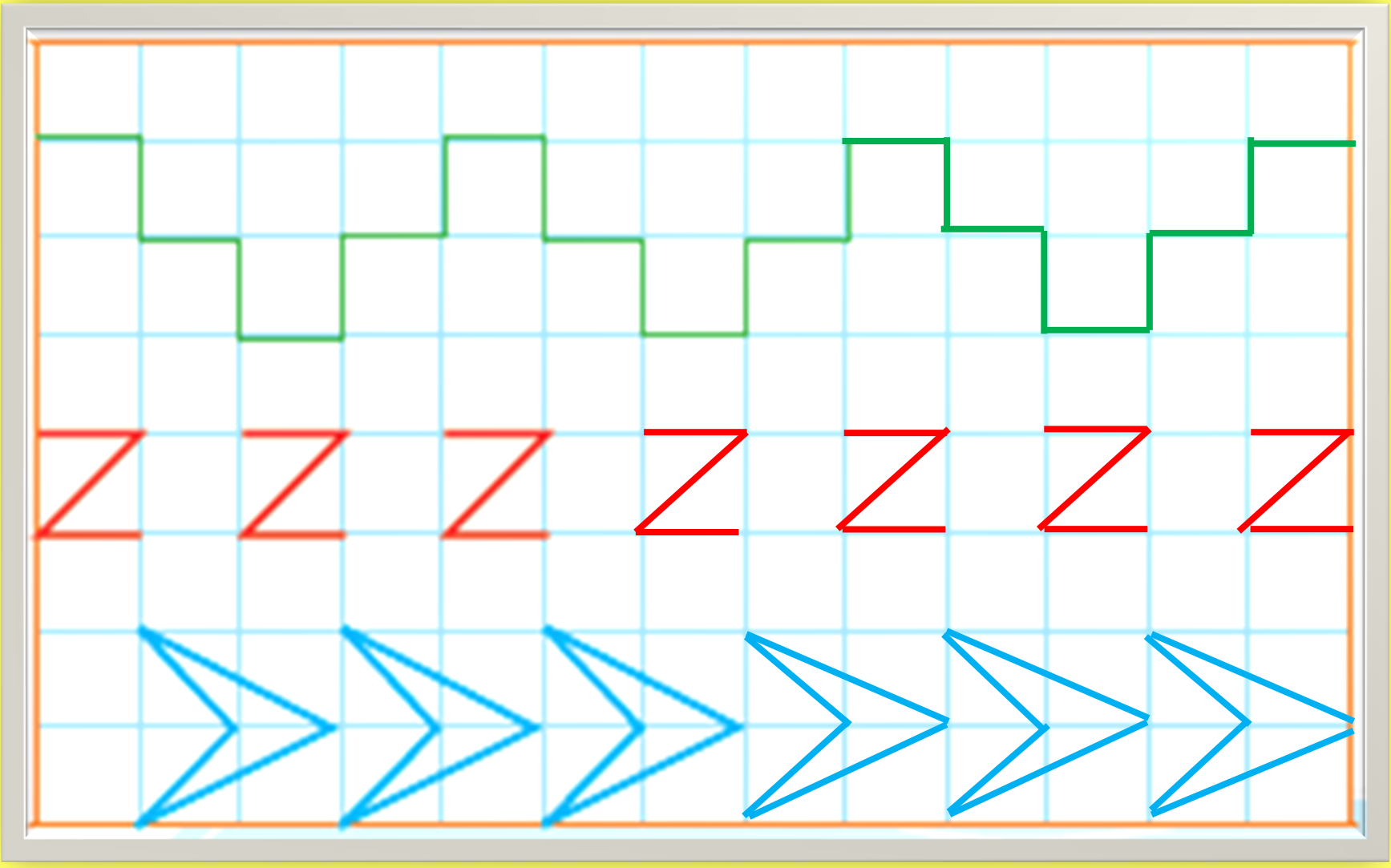

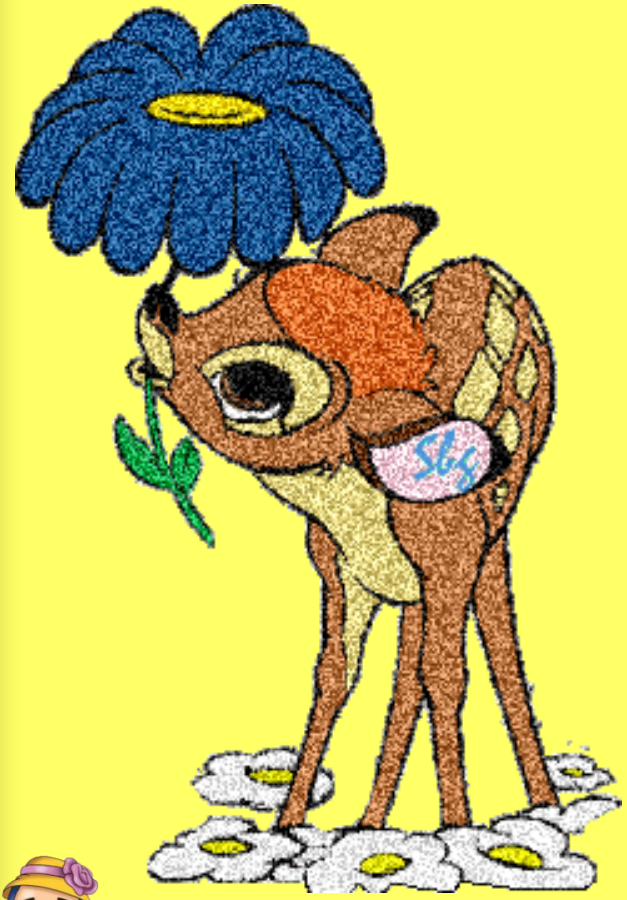

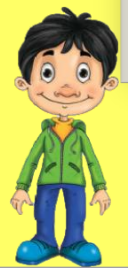

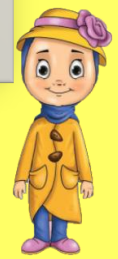

علوی
مدارس هزاره سوم

جدول شگفت انگیز اعداد را با توجه به ردیف ها و ستون ها کامل کن .

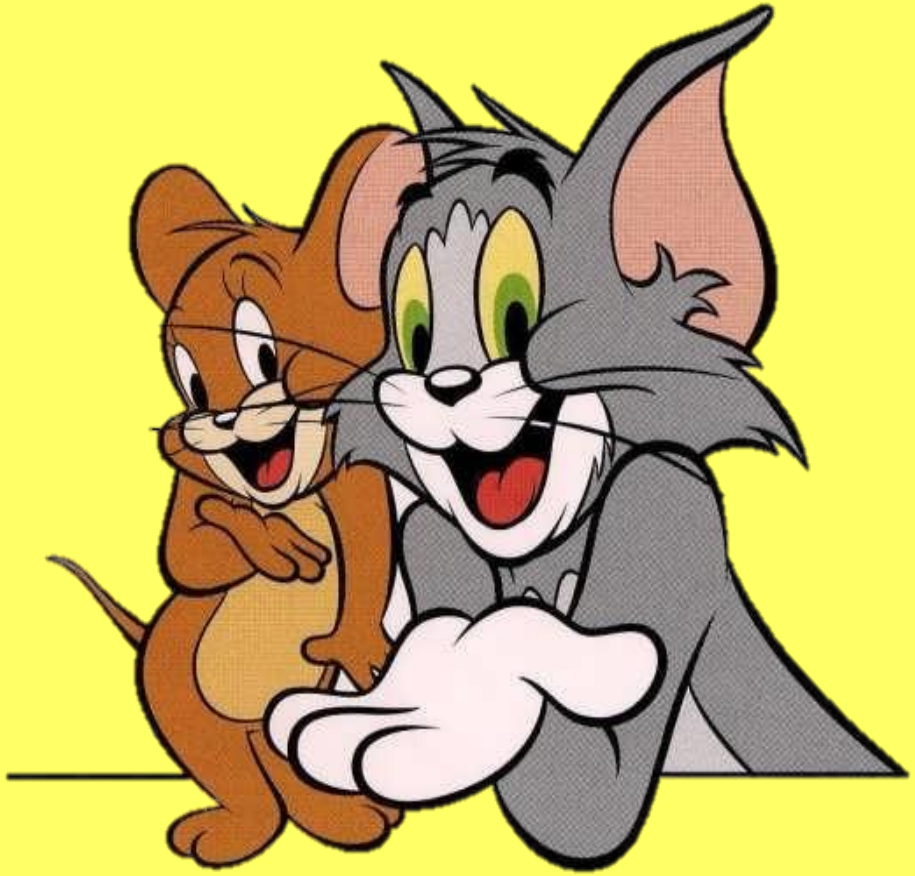

۳	۱	۲		۹	۵	۴	۷	۶
۵	۶	۹	۱		۷	۳	۸	۲
۴	۸	۷	۲	۶		۵	۱	۹
۹	۵	۱	۷	۳	۶		۴	۸
۷	۲	۸	۵	۱	۴	۶		۳
۶	۳	۴	۹	۸	۲	۱	۵	
	۴	۵	۶	۷	۹	۸	۳	۱
۱		۶	۳	۵	۸	۹	۲	۴
۸	۹		۴	۲	۱	۷	۶	۵

علوی
مدارس هزاره سوم

جدول شگفت انگیز اعداد را با توجه به ردیف ها و ستون ها کامل کن .

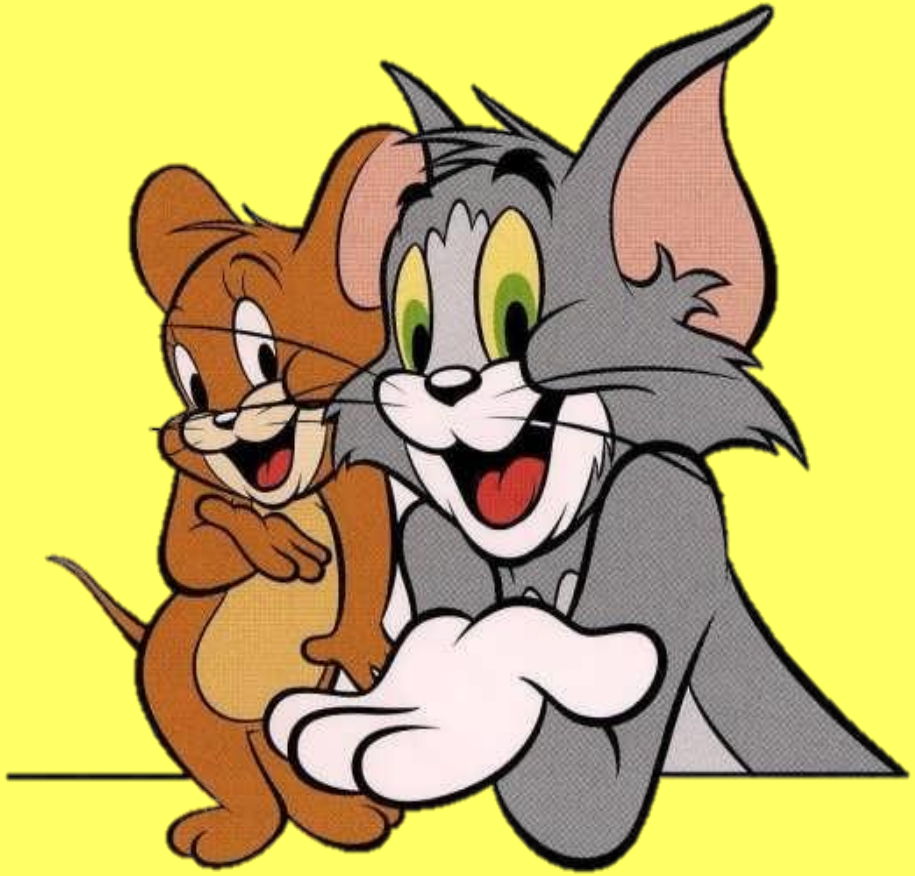

۳	۱	۲	۸	۹	۵	۴	۷	۶
۵	۶	۹	۱	۴	۷	۳	۸	۲
۴	۸	۷	۲	۶	۳	۵	۱	۹
۹	۵	۱	۷	۳	۶	۲	۴	۸
۷	۲	۸	۵	۱	۴	۶	۹	۳
۶	۳	۴	۹	۸	۲	۱	۵	۷
۲	۴	۵	۶	۷	۹	۸	۳	۱
۱	۷	۶	۳	۵	۸	۹	۲	۴
۸	۹	۳	۴	۲	۱	۷	۶	۵

علوی
مدارس هزاره سوم

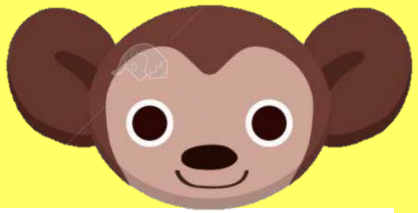

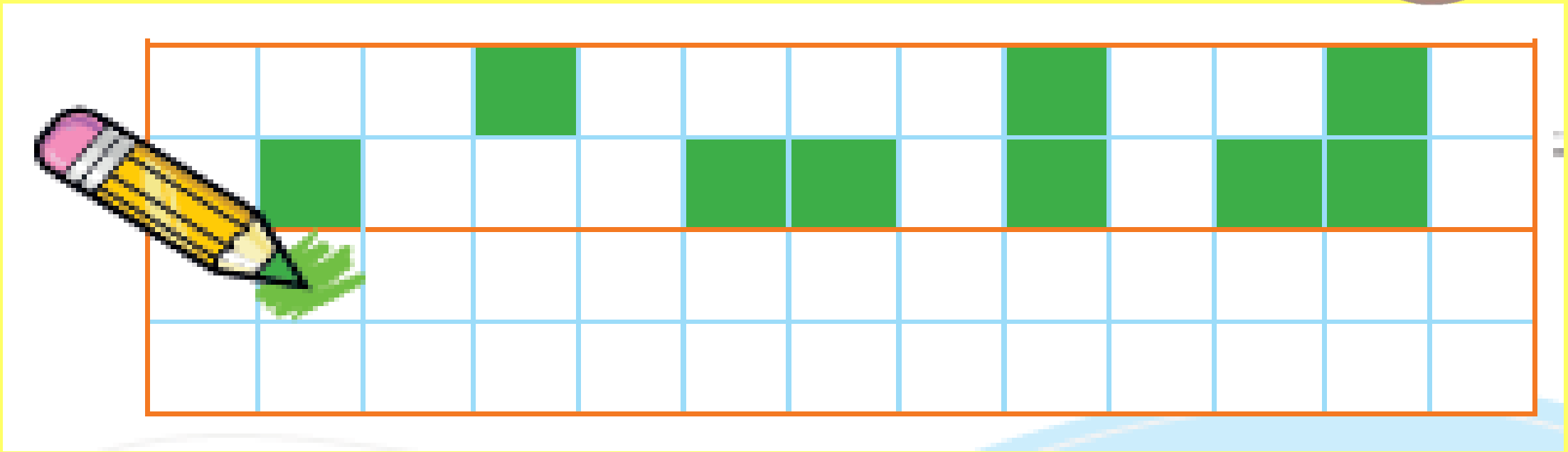

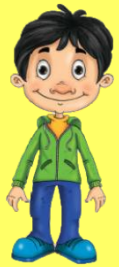

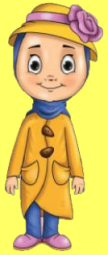

شکل را طوری کامل کن که دو نیمه آن مثل هم باشد .

علوی
مدارس هزاره سوم

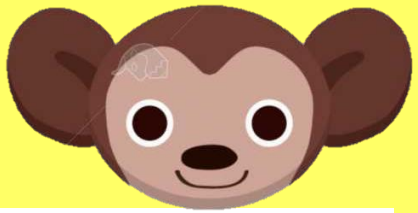

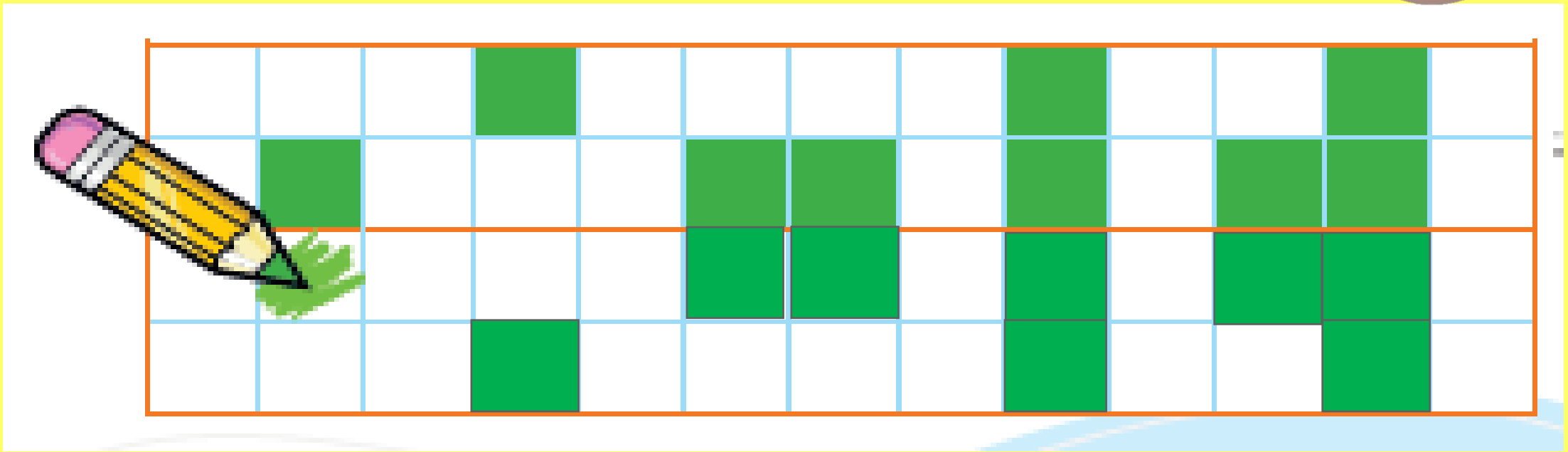

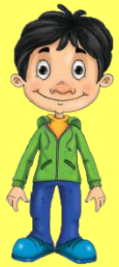

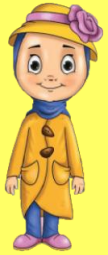

شکل را طوری کامل کن که دو نیمه آن مثل هم باشد .

علوی
مدارس هزاره سوم

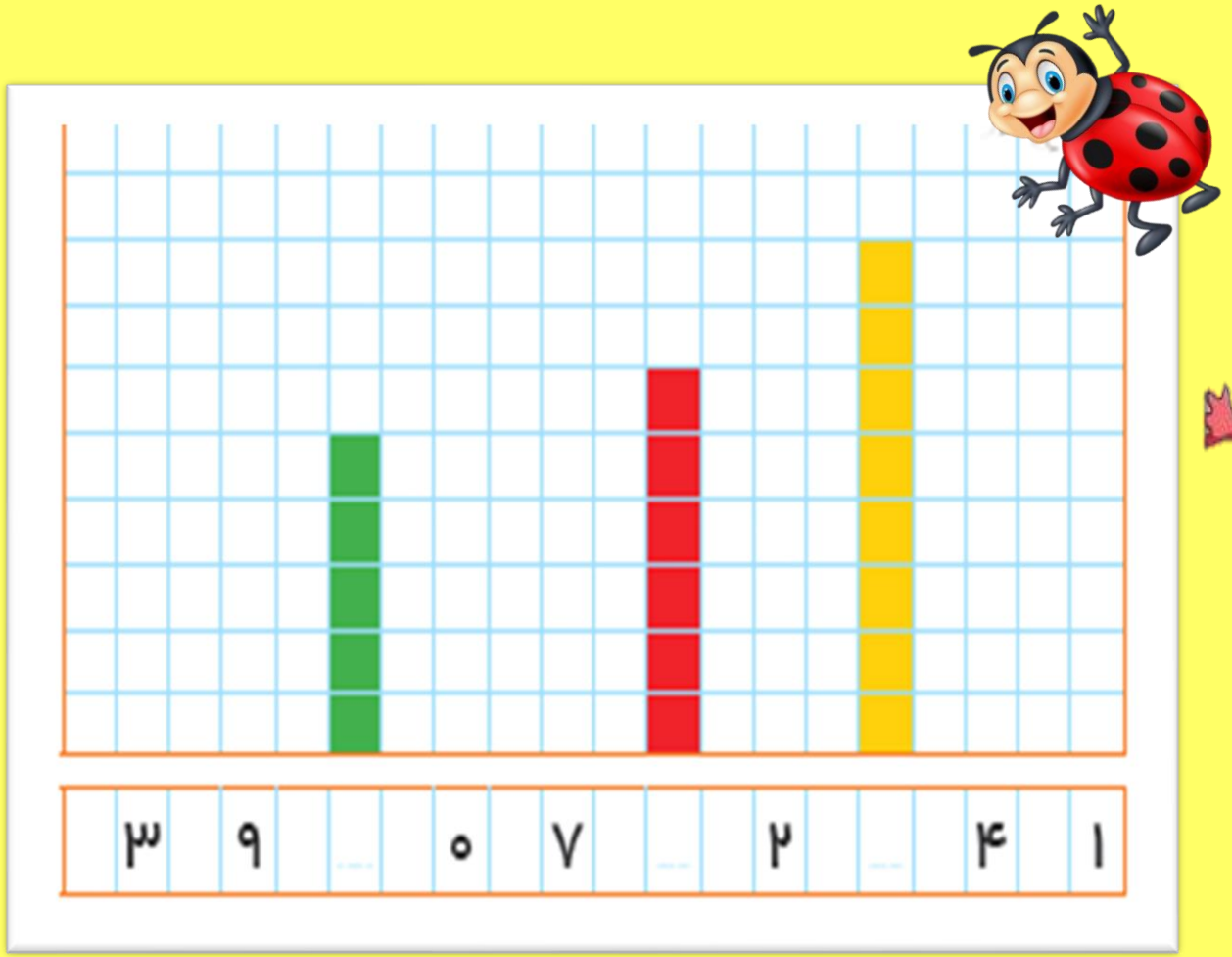

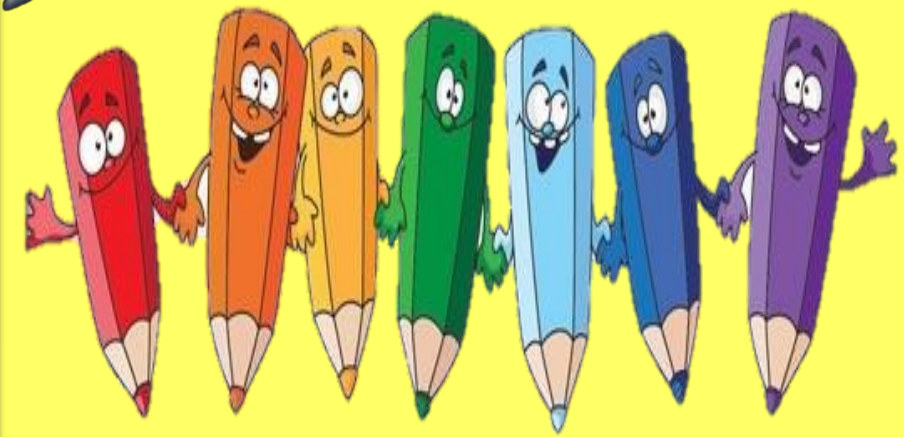

به تعداد عدد نوشته شده مربع رنگ کن . عدد ستون های رنگ شده را بنویس .

علوی
مدارس هزاره سوم

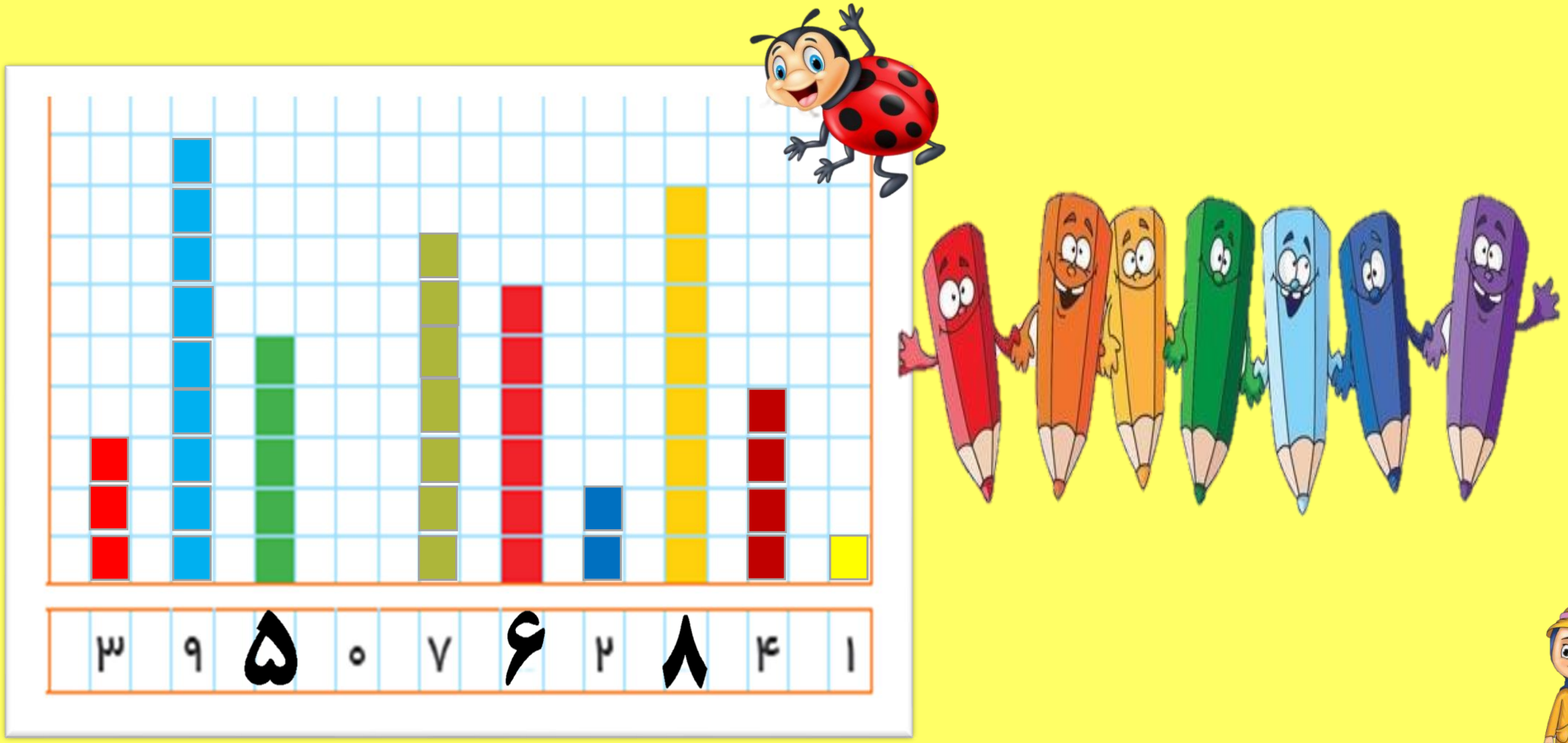

به تعداد عدد نوشته شده مربع رنگ کن . عدد ستون های رنگ شده را بنویس .

علوی
مدارس هزاره سوم

اندازه مداد چند تا شکل کوچک است ؟ عدد آن را بنویس .

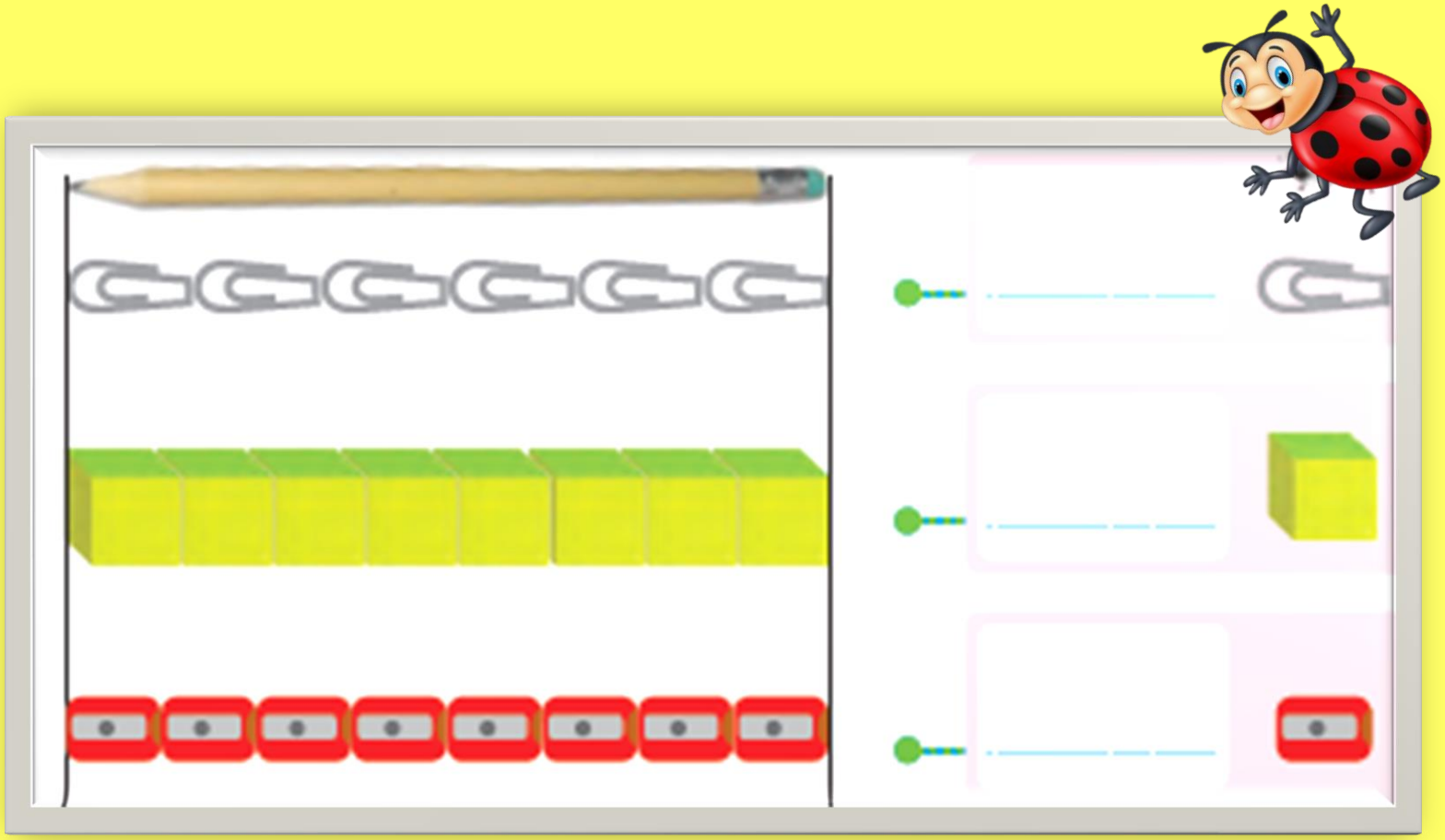

علوی
مدارس هزاره سوم

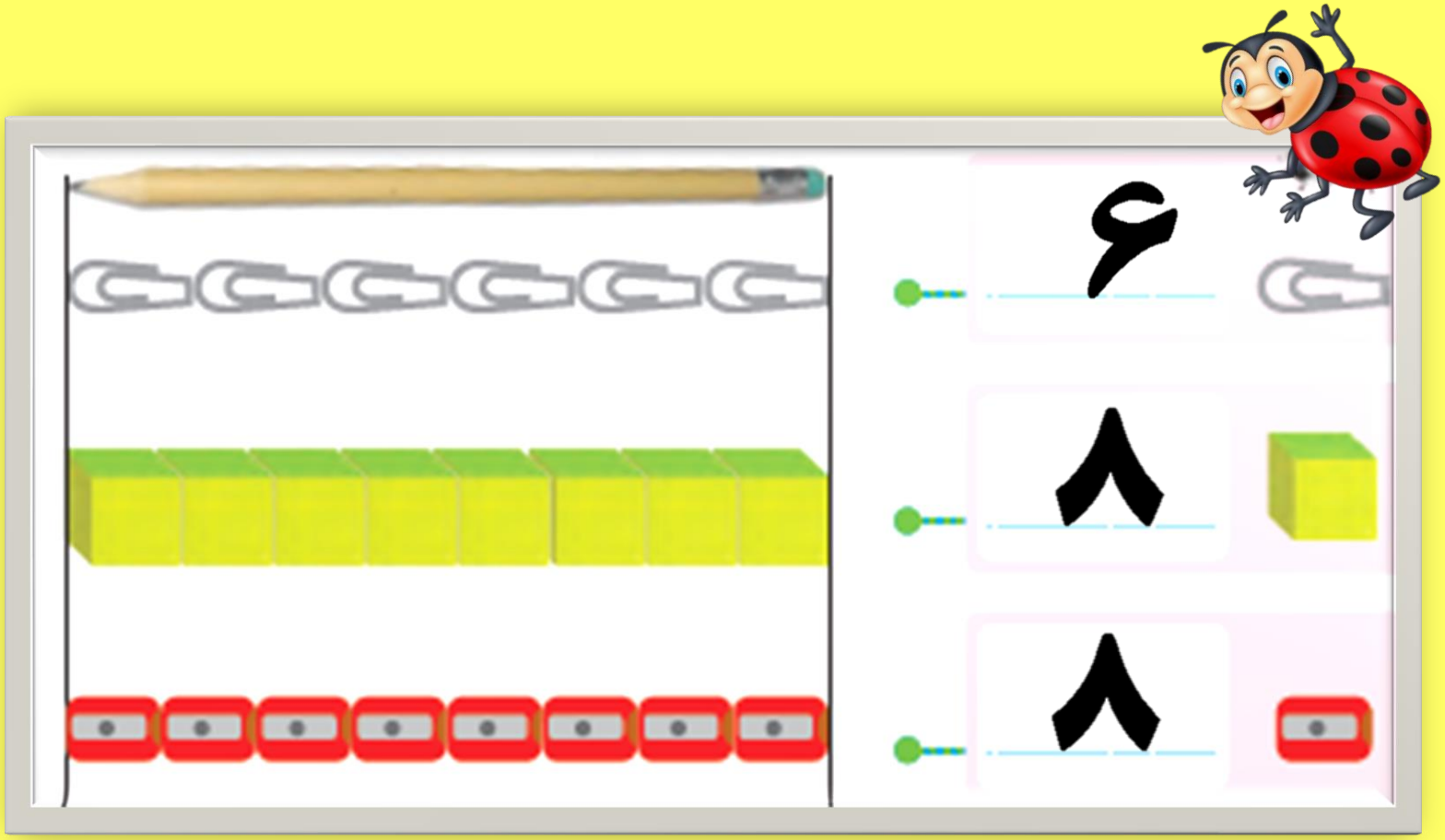

اندازه مداد چند تا شکل کوچک است ؟ عدد آن را بنویس .

علوی
مدارس هزاره سوم

خداحافظ

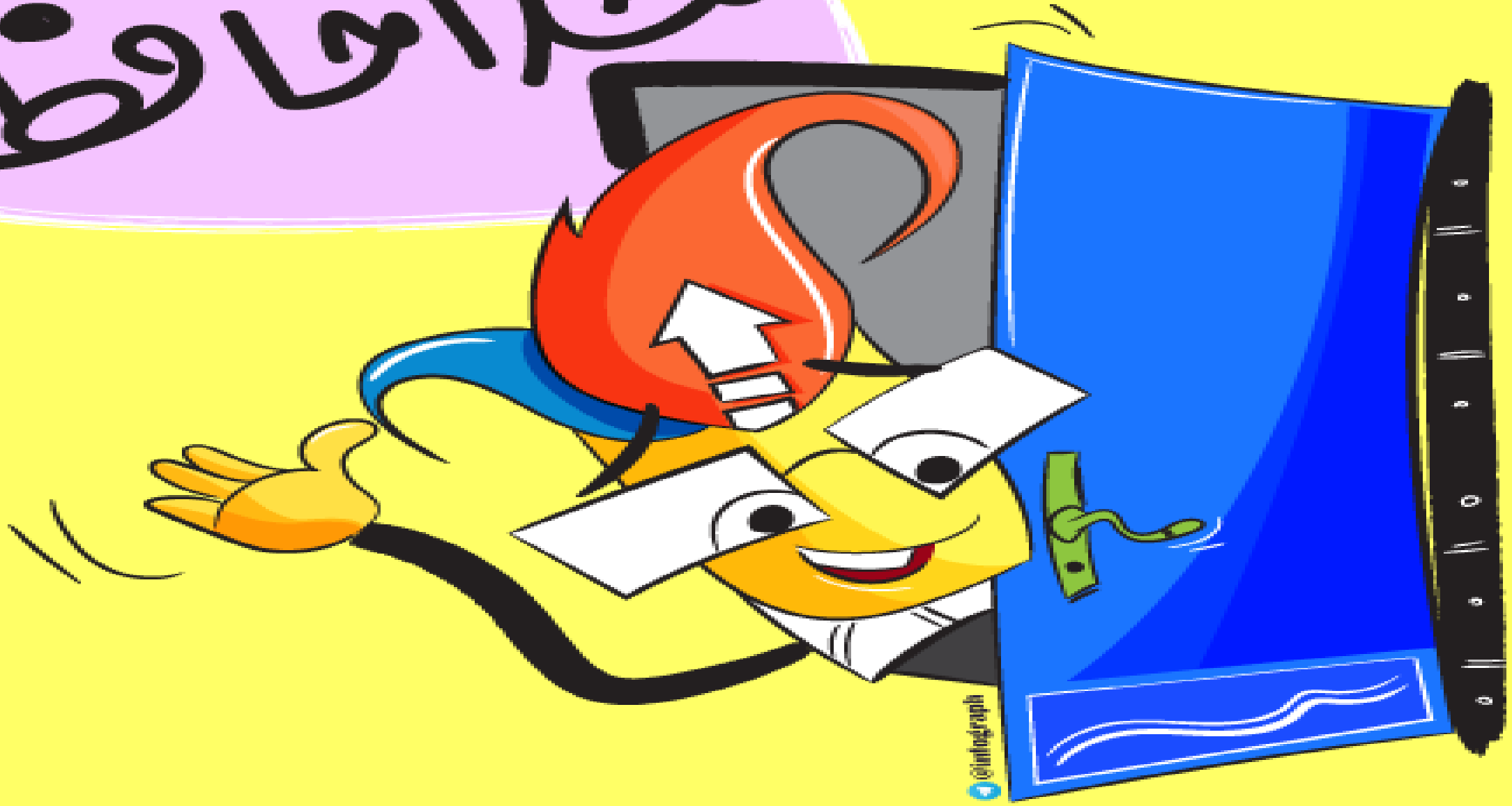

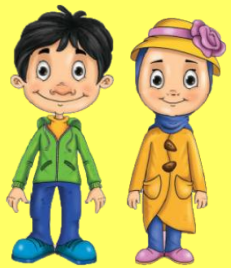