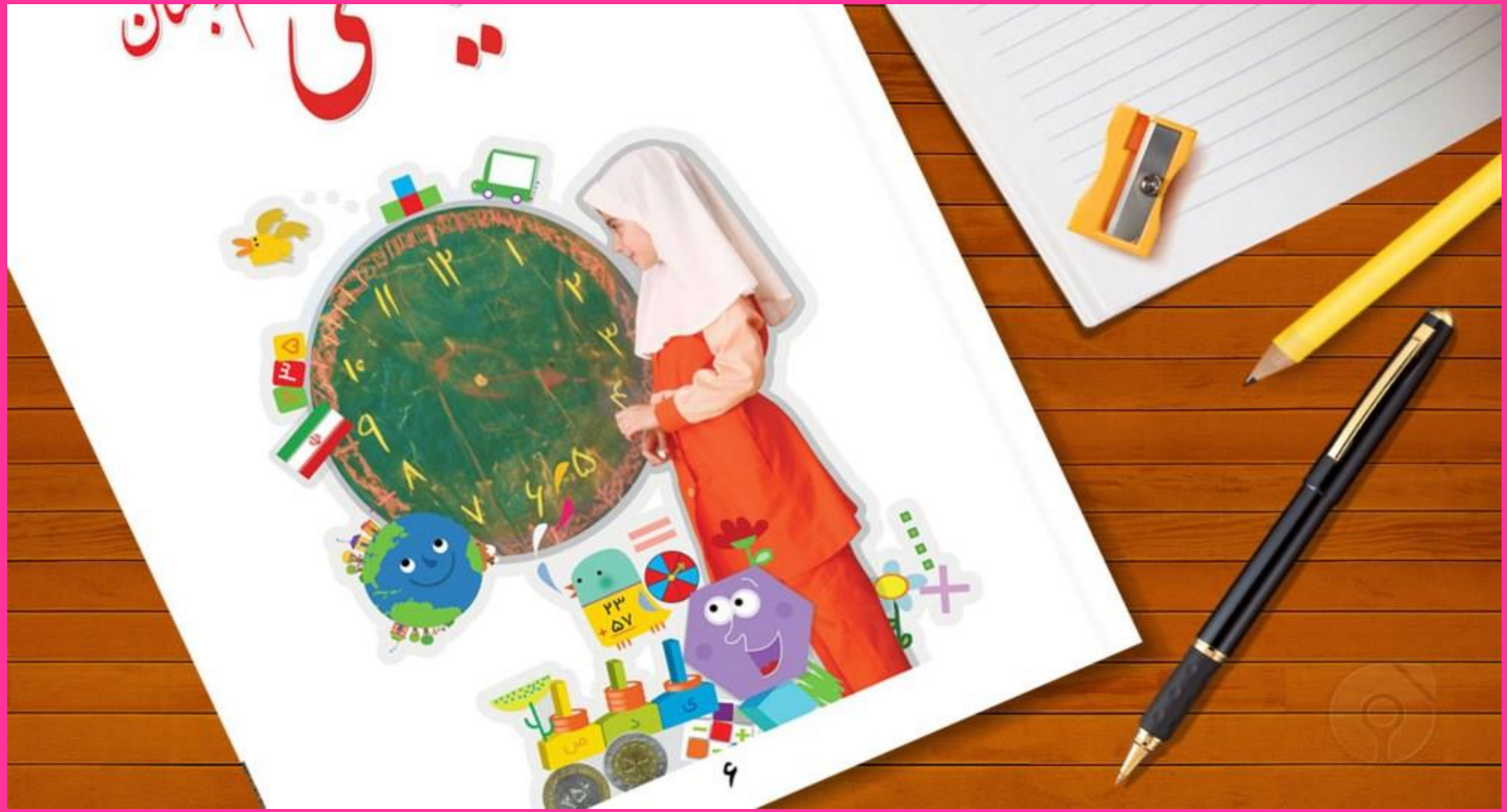
۶

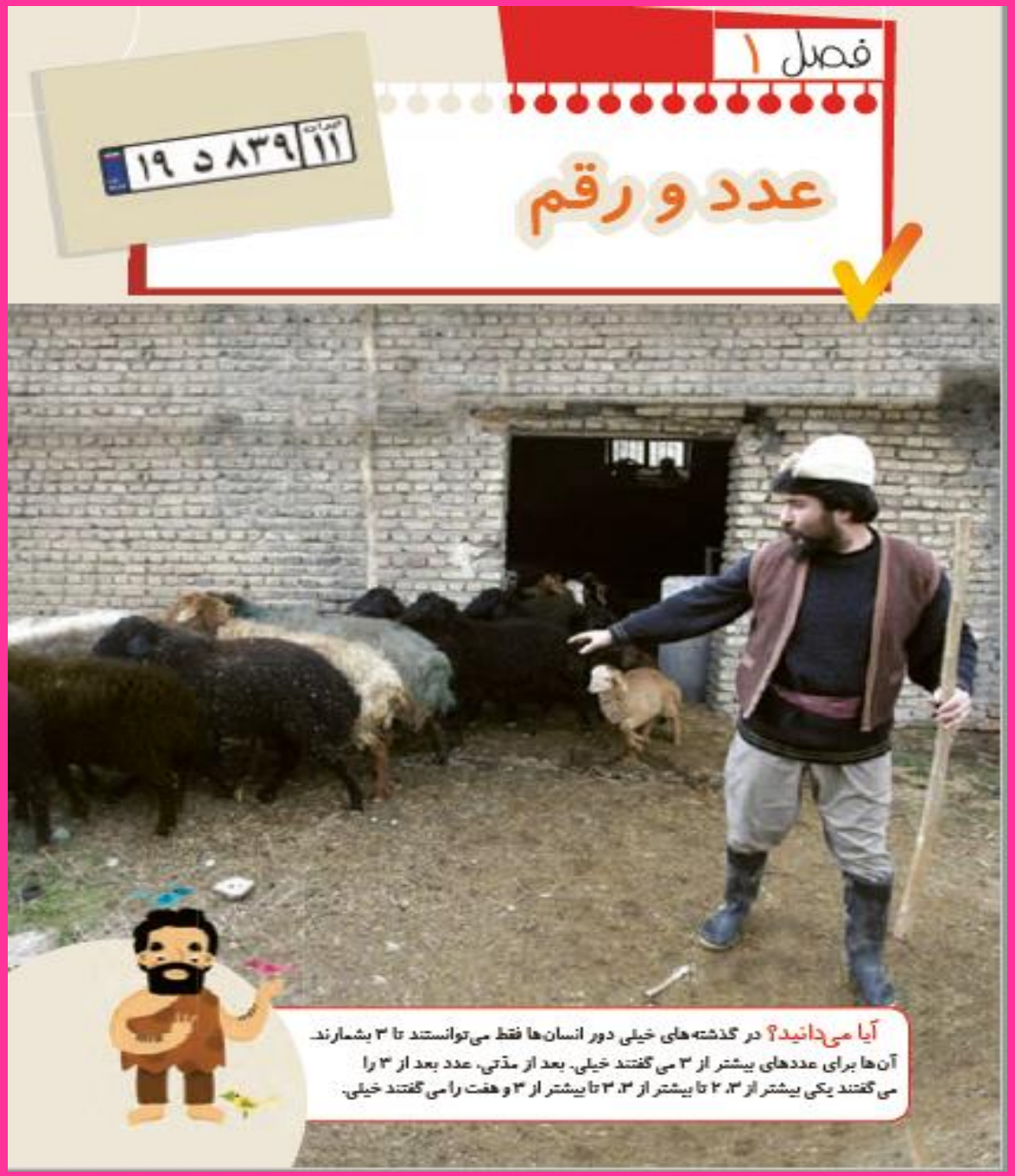

به نام خداوند بخشنده و مهربان

دبستان و پیش دبستان علوی

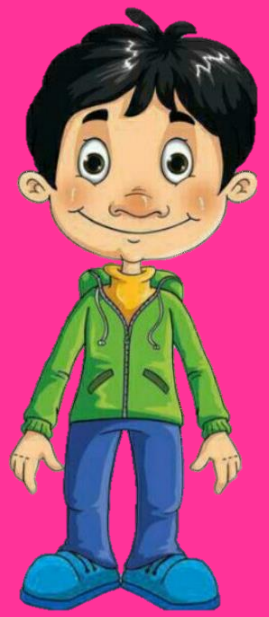

ریاضی صفحه ۴

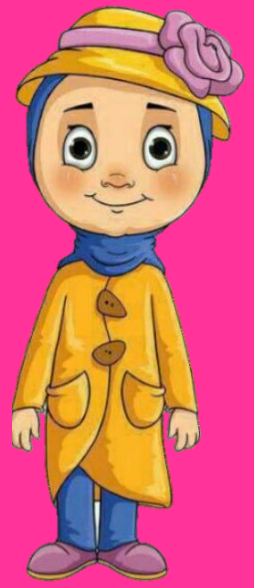

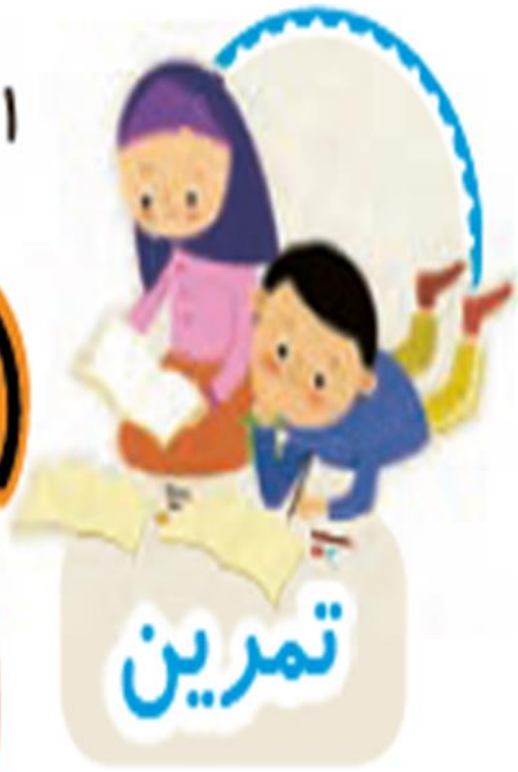

۱- هر شکل چه ساعتی را نشان می‌دهد؟

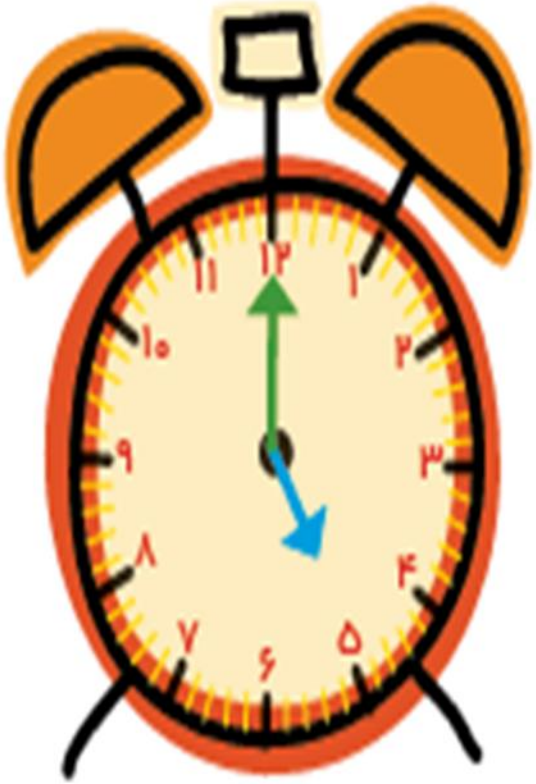

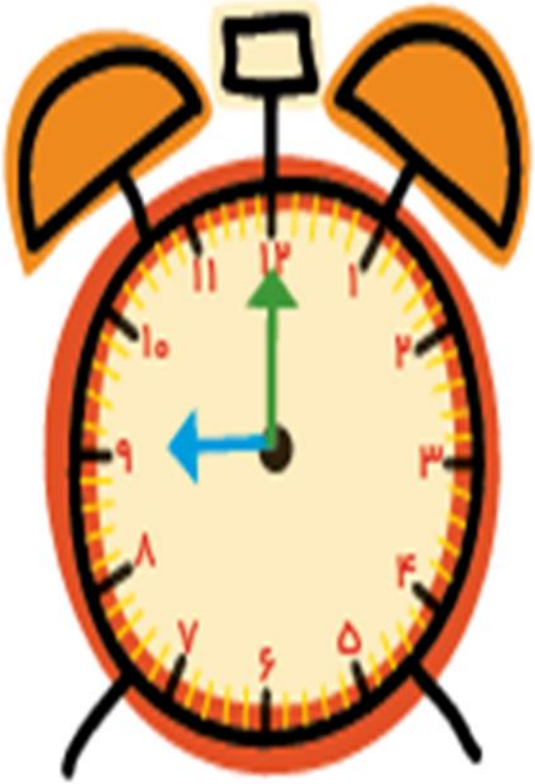

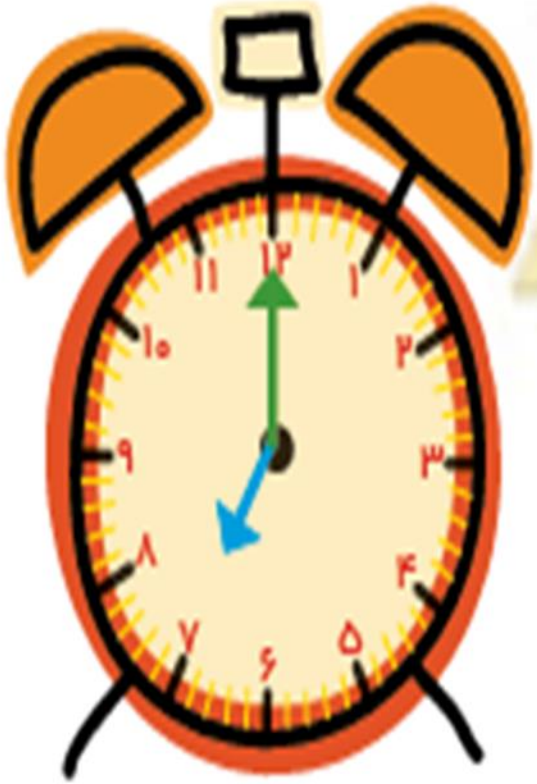

---------- ---------- ----------

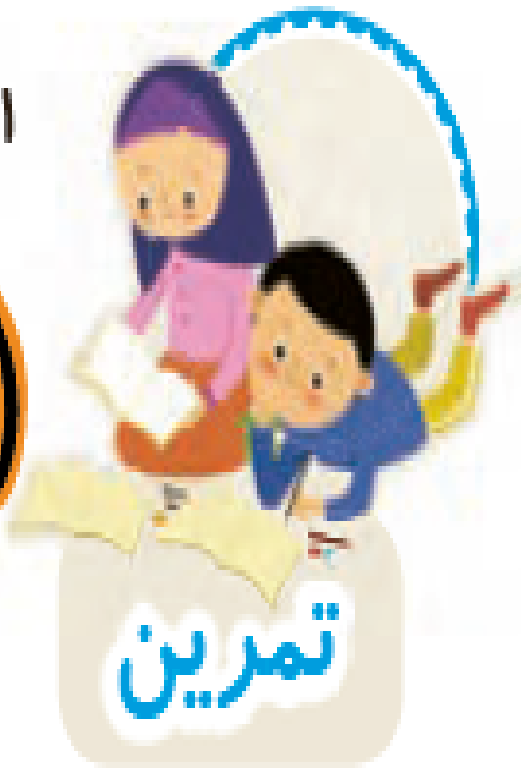

۱-

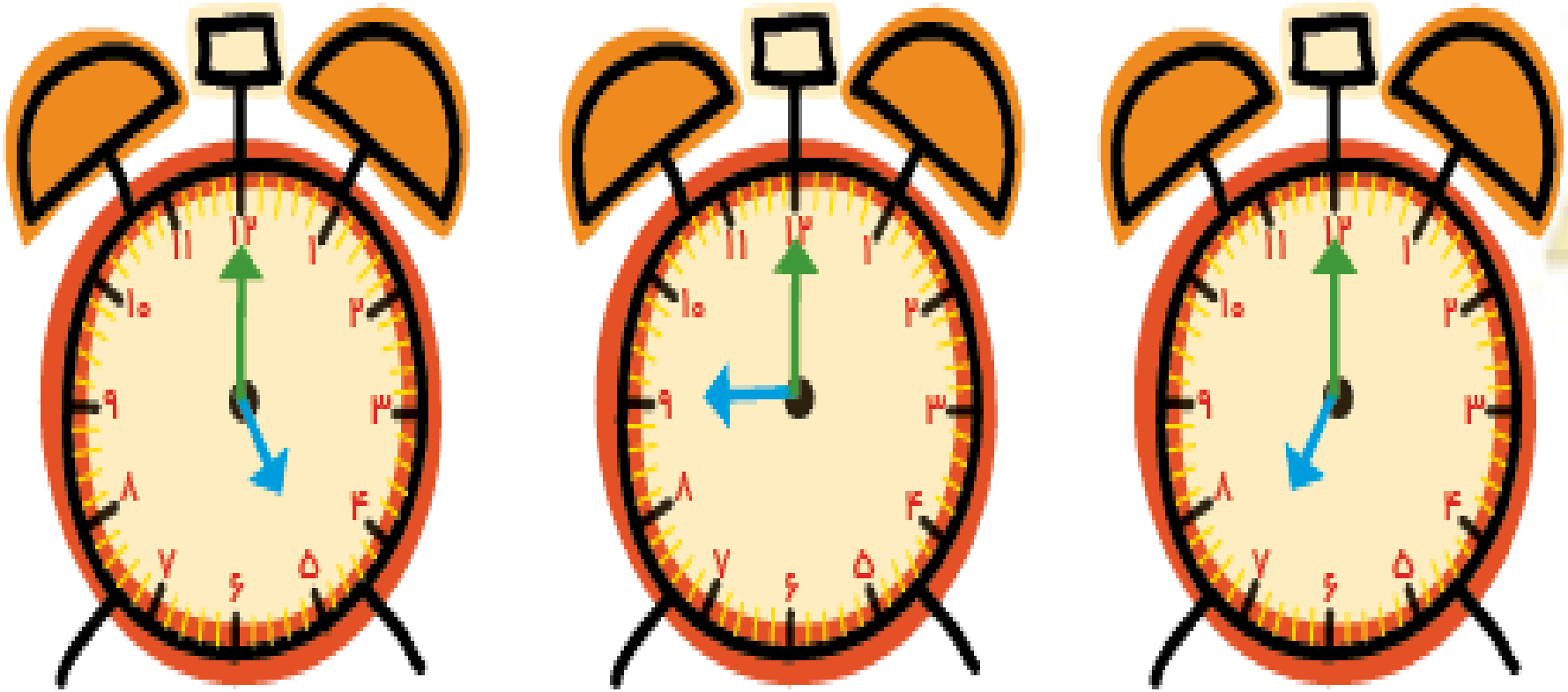

هر شکل چه ساعتی را نشان می‌دهد؟

۷ ---------- ۹ ---------- ۵ ----------

۲- با خط کش عددهای مثل هم را به هم وصل کنید.

6 2 4 5 1 7 3 9 8

۲ ۹ ۷ ۵ ٤ ۱ ۸ ۳ ٦

۲-

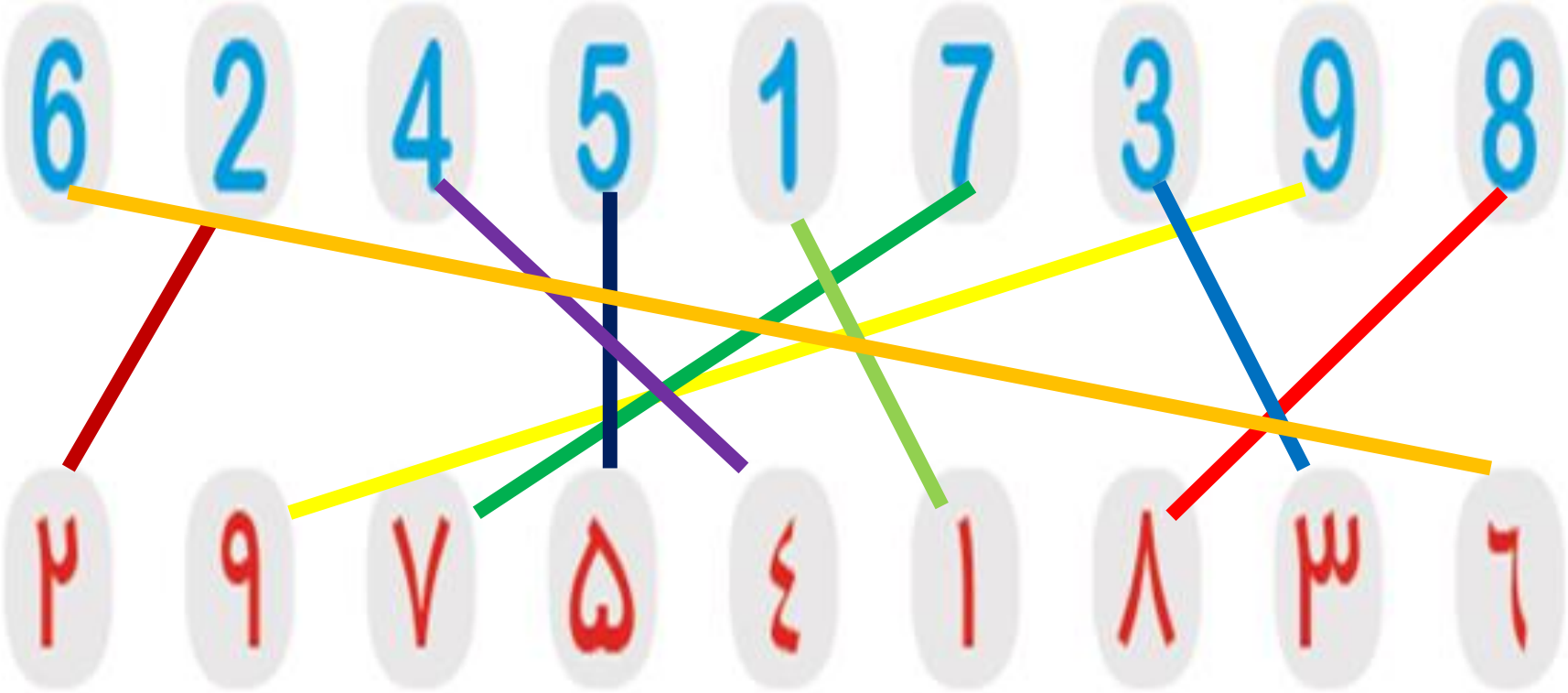

با خط کش عددهای مثل هم را به هم وصل کنید.

۳- در جای خالی عدد مناسب بنویسید.

۷ _ ..... _ ..... _ ۱۰

..... _ ..... _ ۳ _ ..... _ ۵ _ .....

حدس بزن

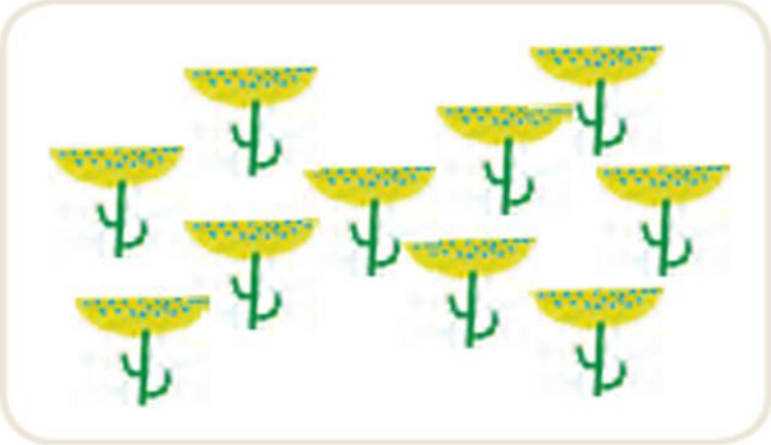

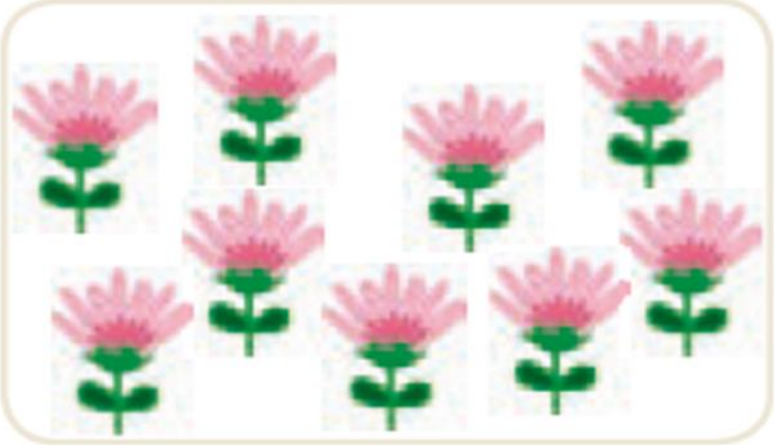

حدس بزنید در کدام شکل تعداد گل‌ها بیشتر است؟

با توجّه به شکل بالا عبارت زیر را کامل کنید و از دو طرف بخوانید:

_____ < _____

۳- در جای خالی عدد مناسب بنویسید.

۱ _ ۲ _ ۳ _ ۴ _ ۵ _ ۶

۷ _ ۸ _ ۹ _ ۱۰

حدس بزن

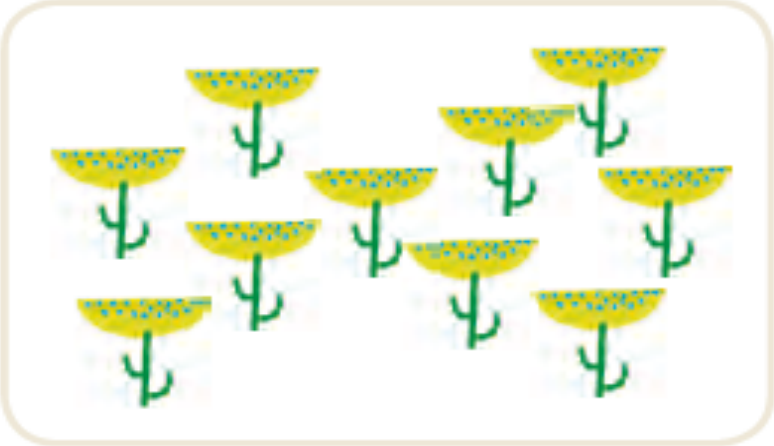

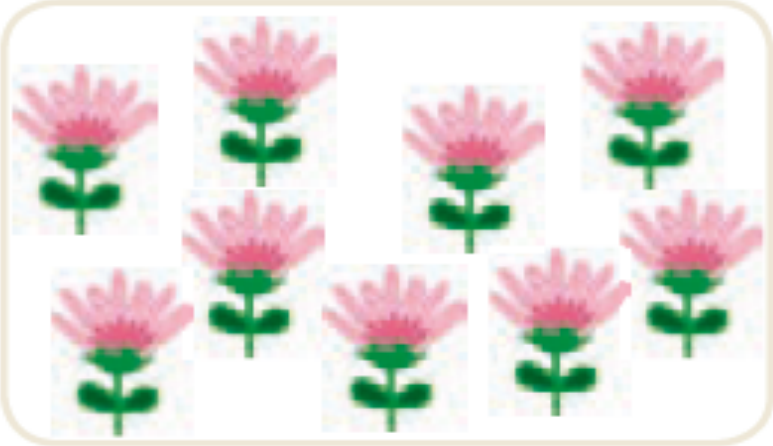

حدس بزنید در کدام شکل تعداد گل‌ها بیشتر است؟

با توجّه به شکل بالا عبارت زیر را کامل کنید و از دو طرف بخوانید:

نه از ده کوچکتر است. ده از نه بزرگتر است.

۹ < ۱۰

دوستت دارم

بهترینی عزیزم

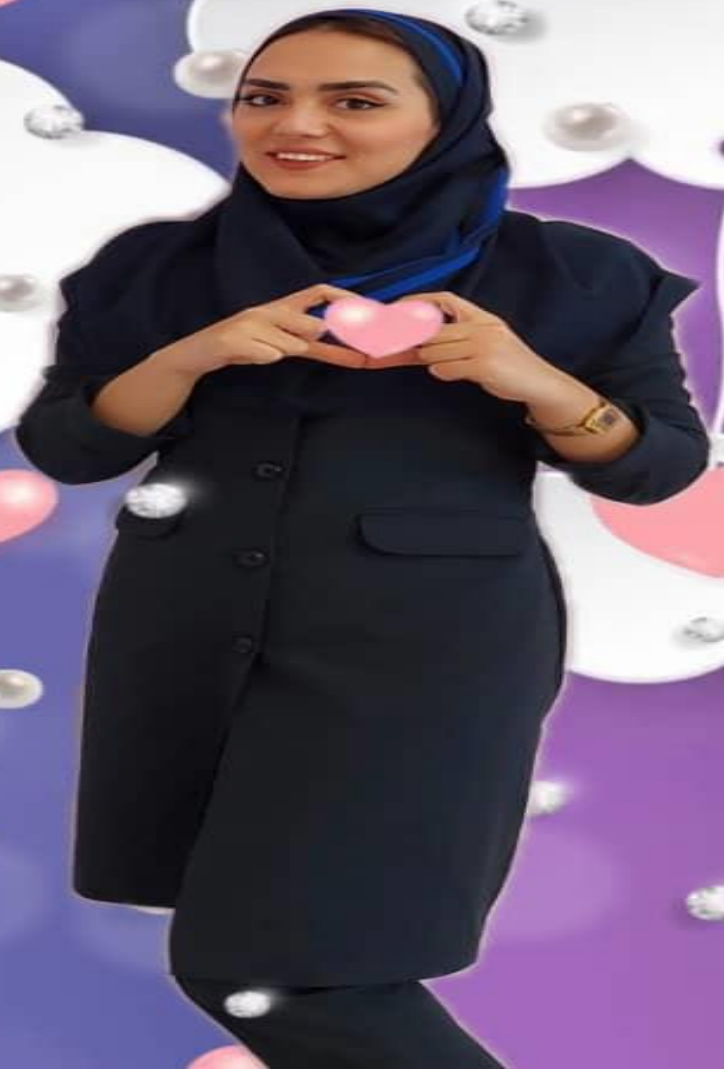