

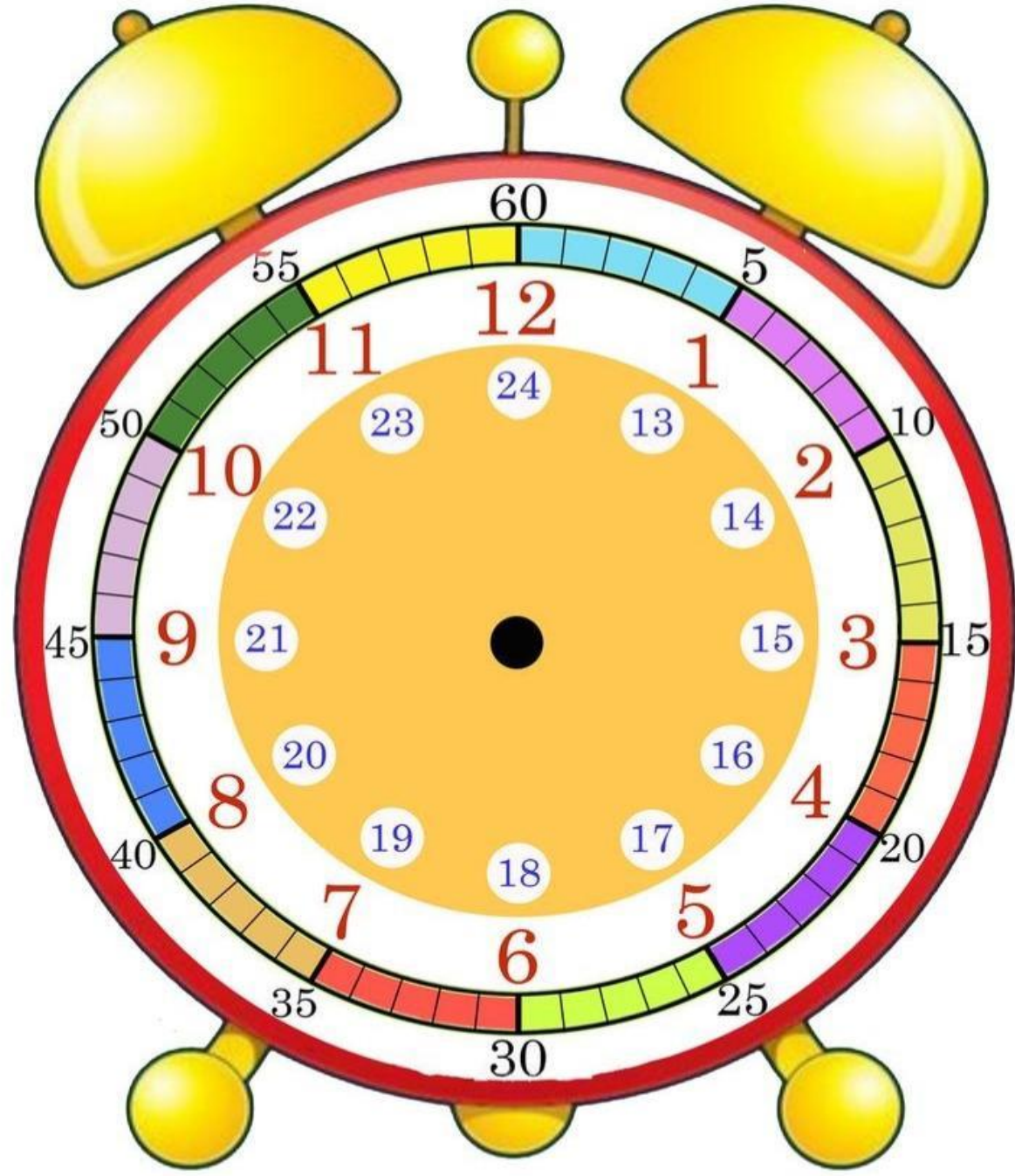


به نام خداوند مهربان

ساعت

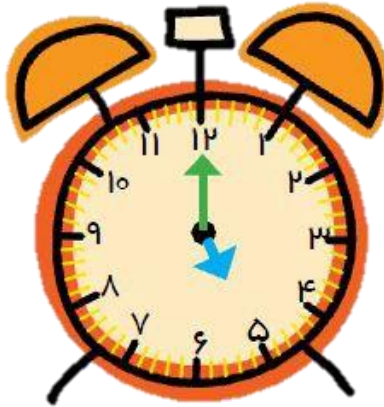
آموزگار: میترا نخجوانی







3



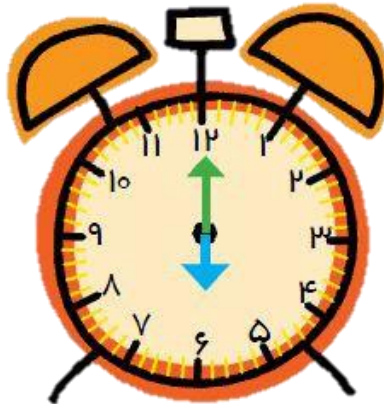
5



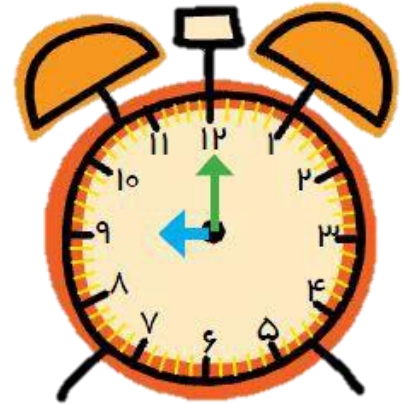
8



12



6



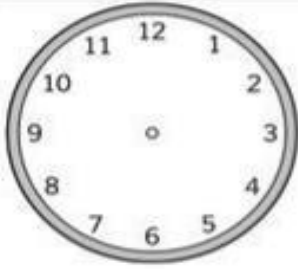





9

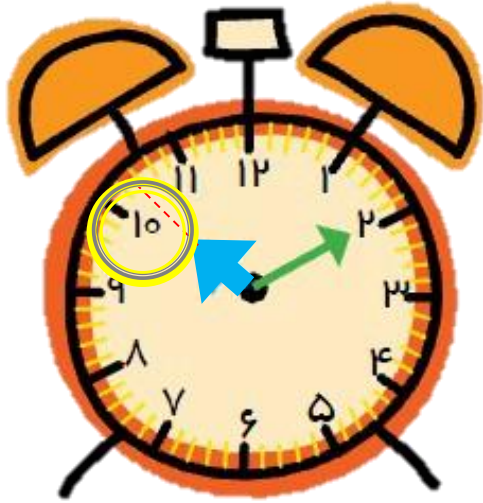
کدام ساعت درست است؟




برای ساعت ها عقربه بکشید

	5:00		3:00
	7:00		11:00
	10:00		6:00

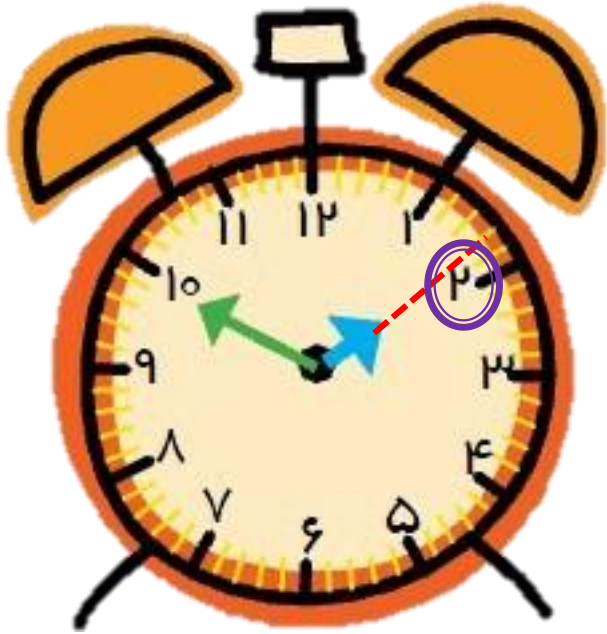




ساعت از ۱:۱۰ گذشته است .



ساعت از ۳:۰۵ گذشته است .



کمی به ساعت 2... مانده است .



کمی به ساعت 5... مانده است .

کمی به ساعت مانده است



ساعت از گذشته است





ساعت بین و است



ساعت بین و است

تکلیف منزل

پسرهای باهوشم ساعت انجام کارهای مختلف را روی ساعت دست ساز خود نشان دهید

آموزگار : نخجوانی

پایه : دوم (پاژری و ریاضی) **علوی** ساعت

اهداف:
خواندن ساعت کامل
آشنایی با مفهوم گذشته و مانده و شمارش ۵ تا ۵

پسر قشنگم زمان ساعت های زیر را مشخص کن.

به ساعت مانده است.

از ساعت گذشته است.

..... :

..... :

پسر باهوشم ساعت انجام کارهای مختلف را در منزل نوشته و روی ساعت های دست ساز نشان دهند.

فعالیت منزل