علوی
مدارس هزاره سوم

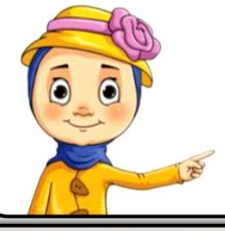

به نام خدا

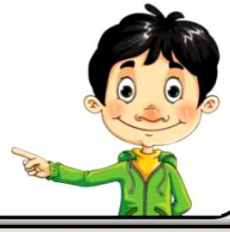

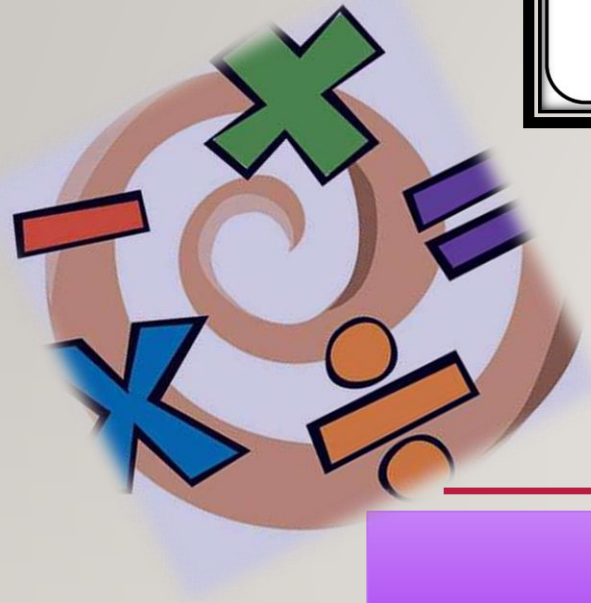

ریاضیدان کوچک

هفته اول : جمع و تفریق

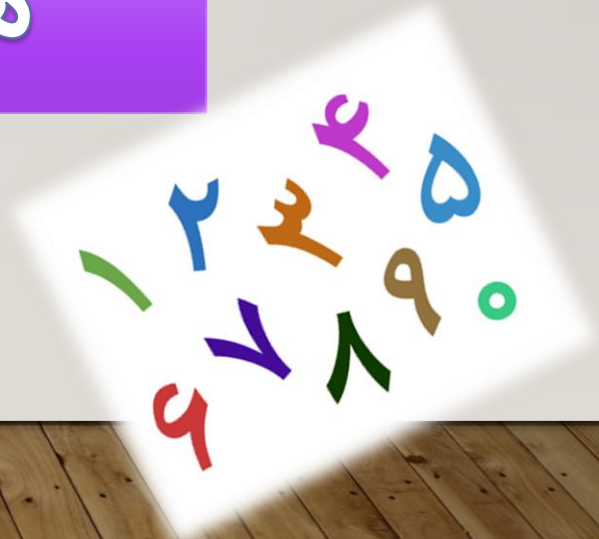

آموزگار: منیره صدیقی

*** ریاضی از چه سمتی خوانده می شود و نوشته می شود؟

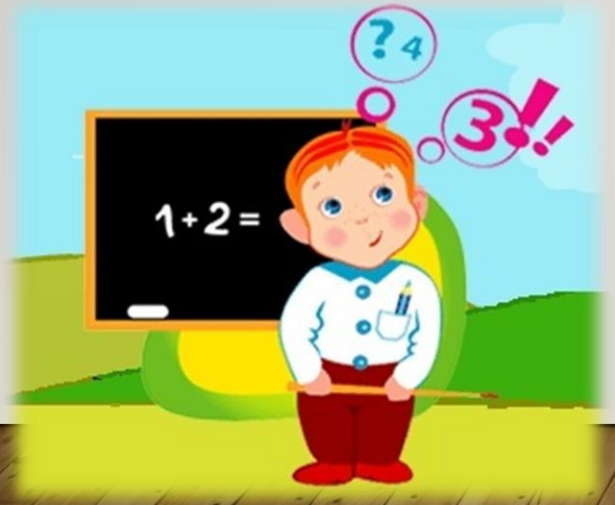

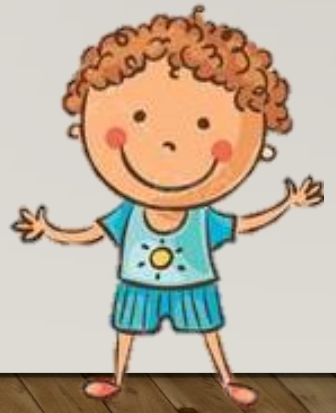

راست ← چپ

علامت های ریاضی چه چیزهای هستند ؟

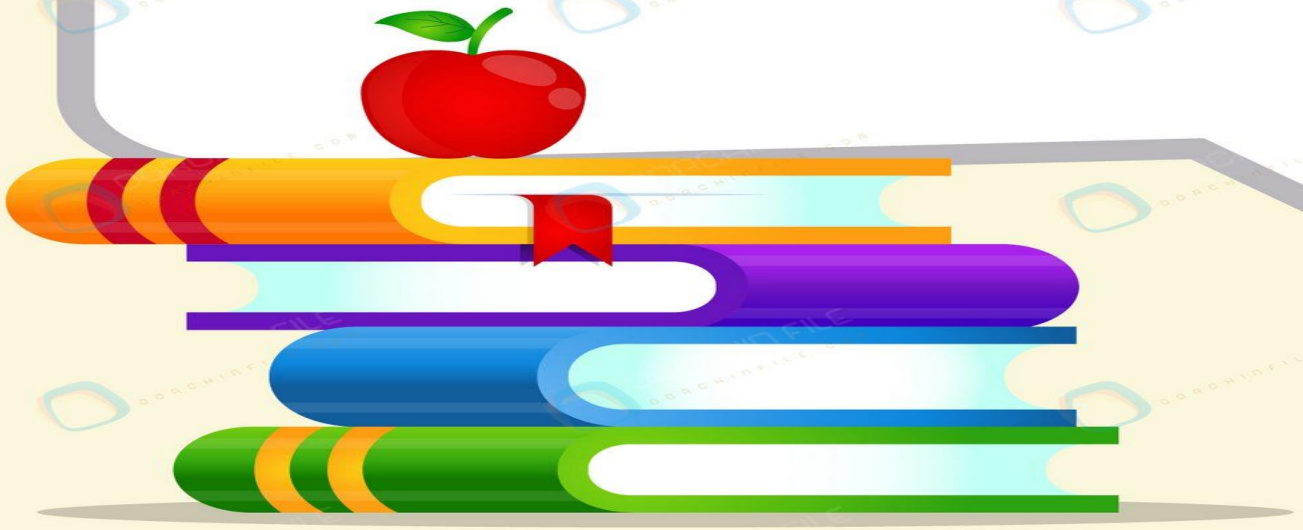

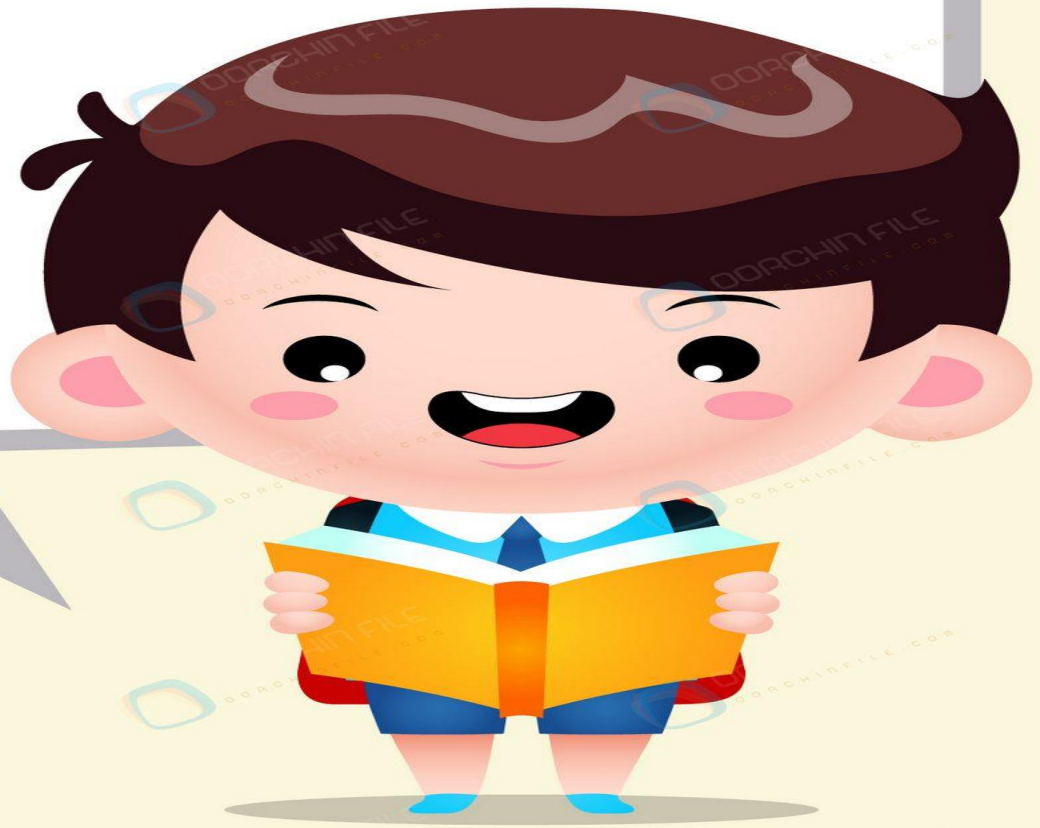

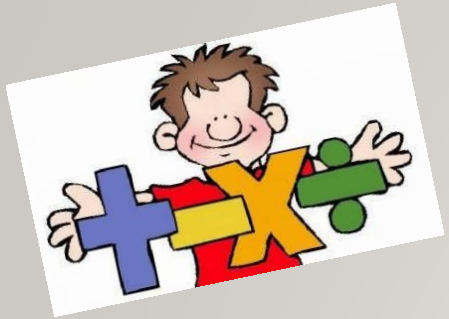

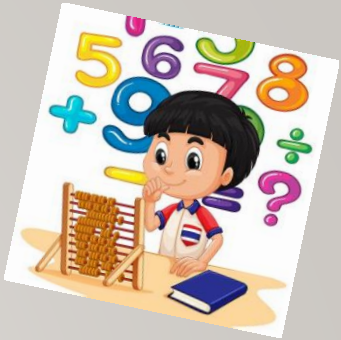

علامت جمع

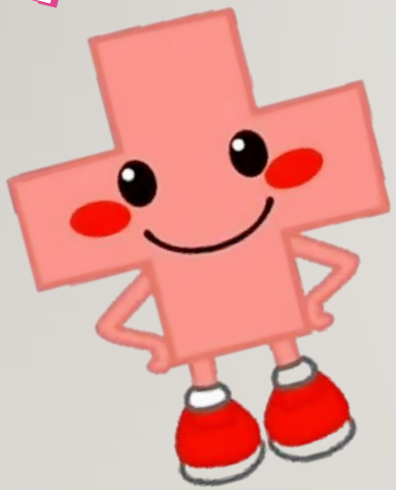

علامت مساوی

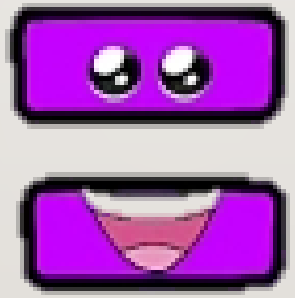

علامت تفریق

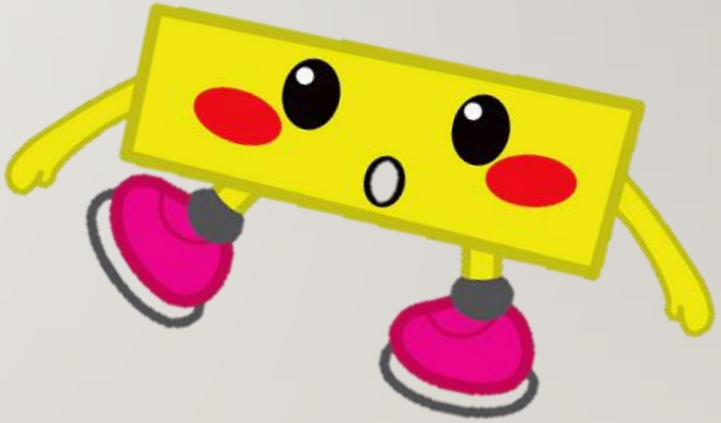

جمع و تفریق دو عدد

۵ + ۳ = ?

۱۵ + ۲ = ?

۸ − ۲ = ?

۱۸ − ۵ = ?

جمع و تفریق چندتایی

۱ + ۲ + ۳ + ۱ = ?

۱ + ۱ + ۱ + ۱ = ?

۱ + ۲ + ۳ + ۲ = ?

ماز

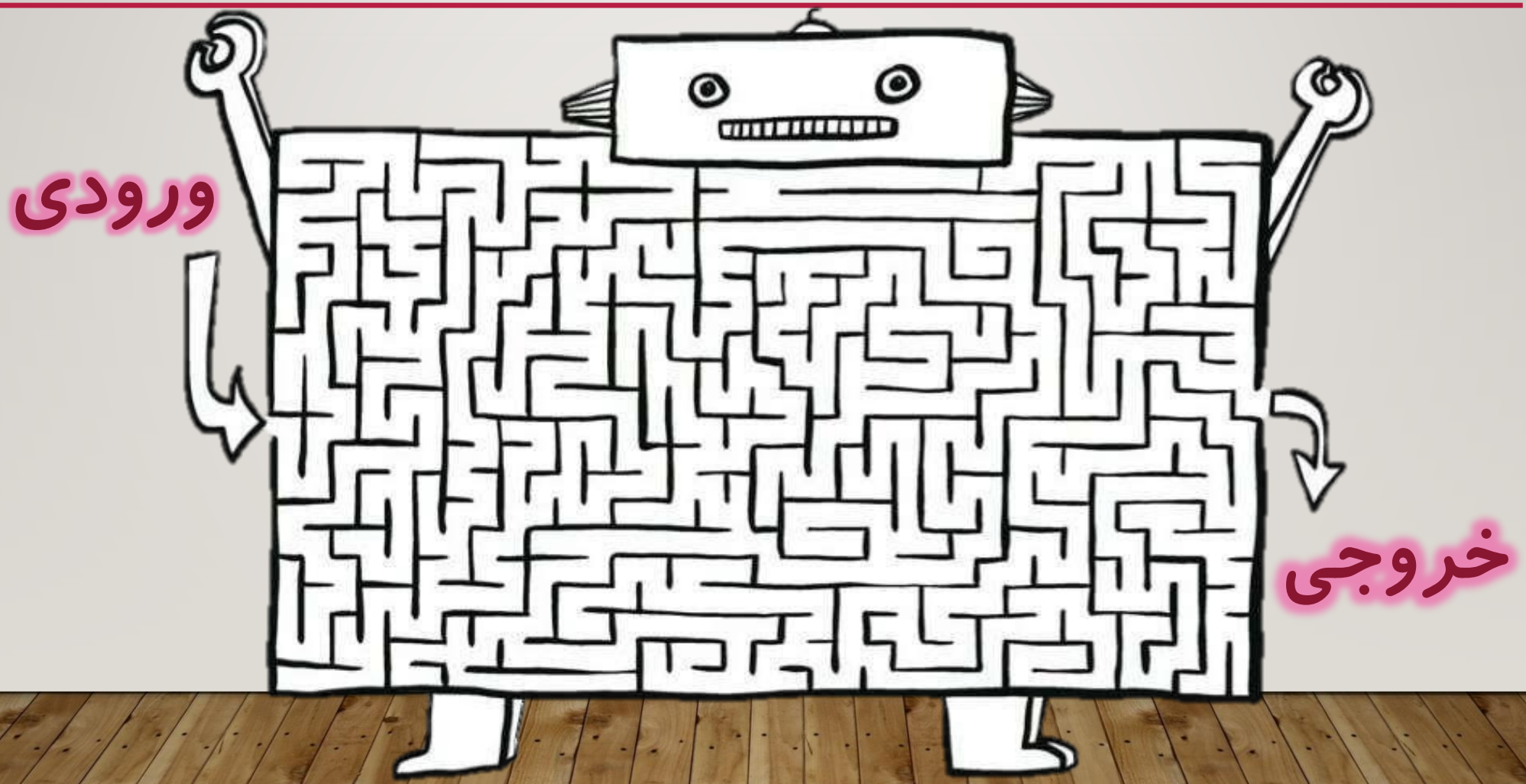

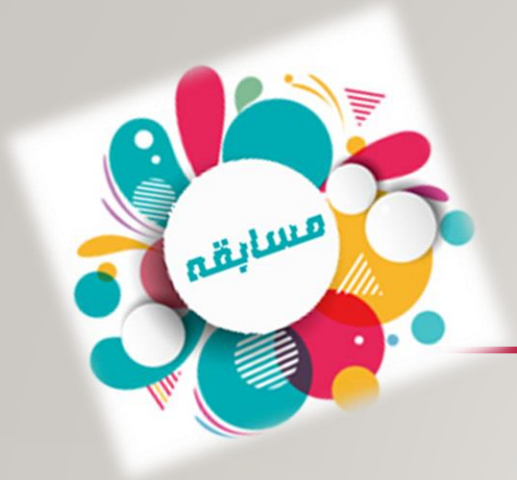

مسابقه ماز اعداد

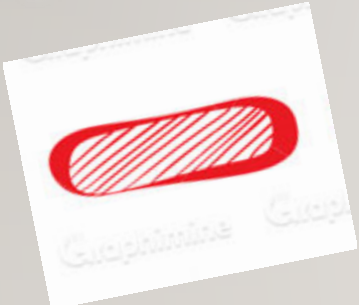

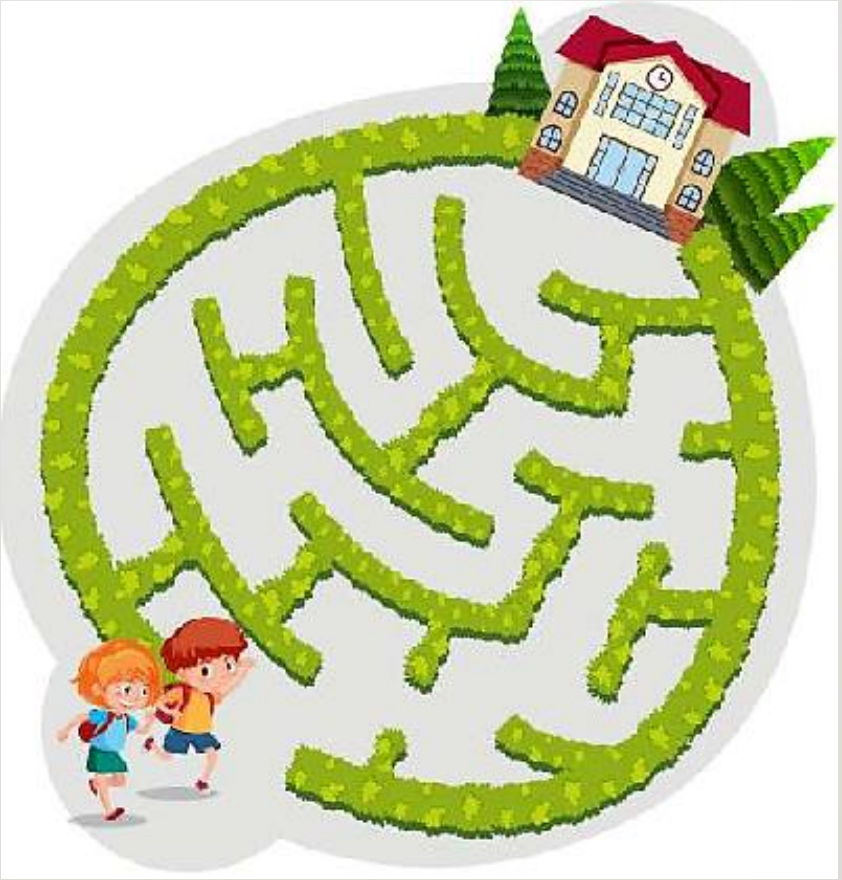

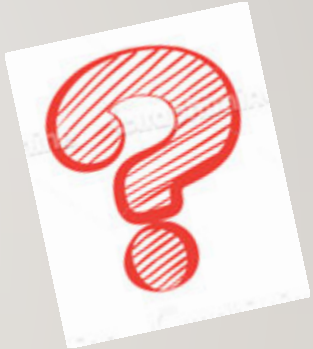

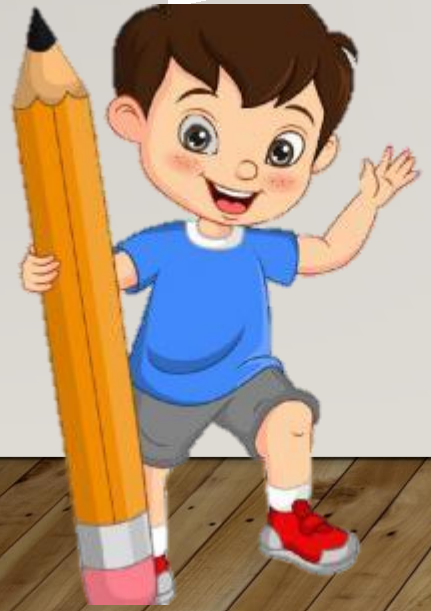

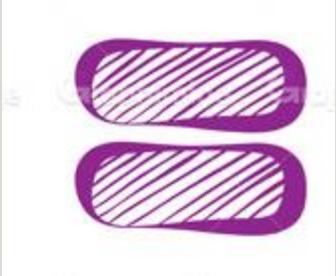

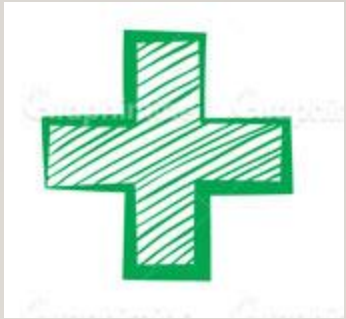

ماز اعداد

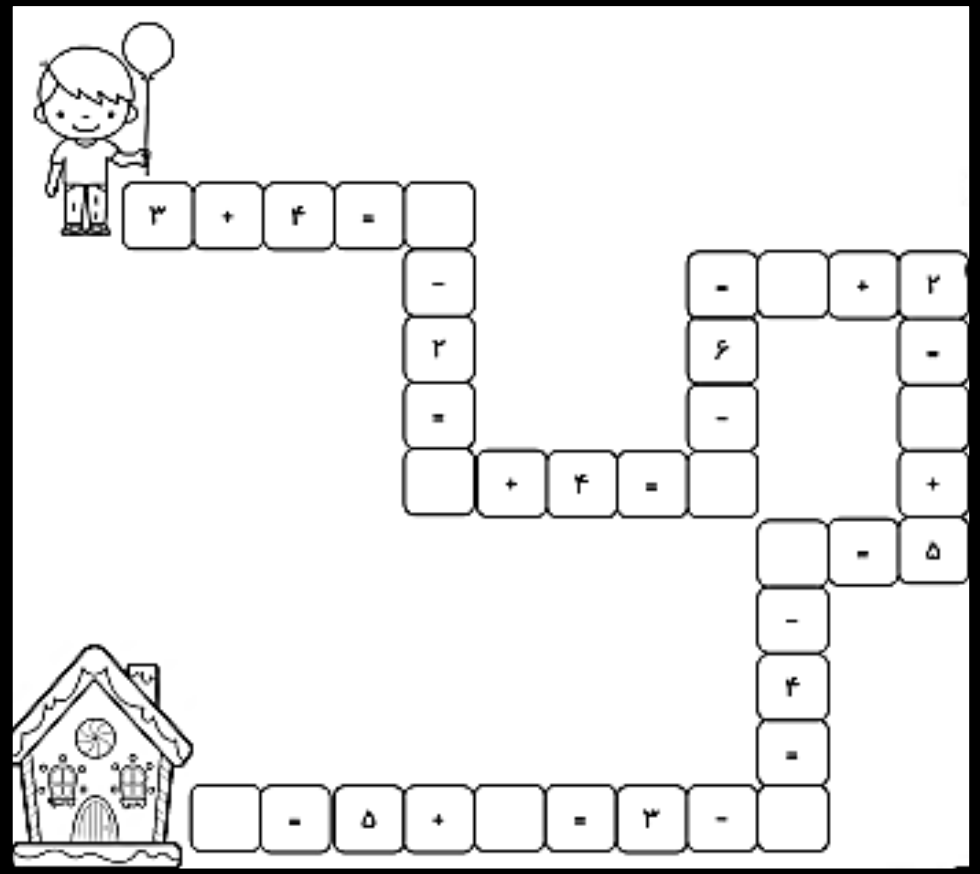

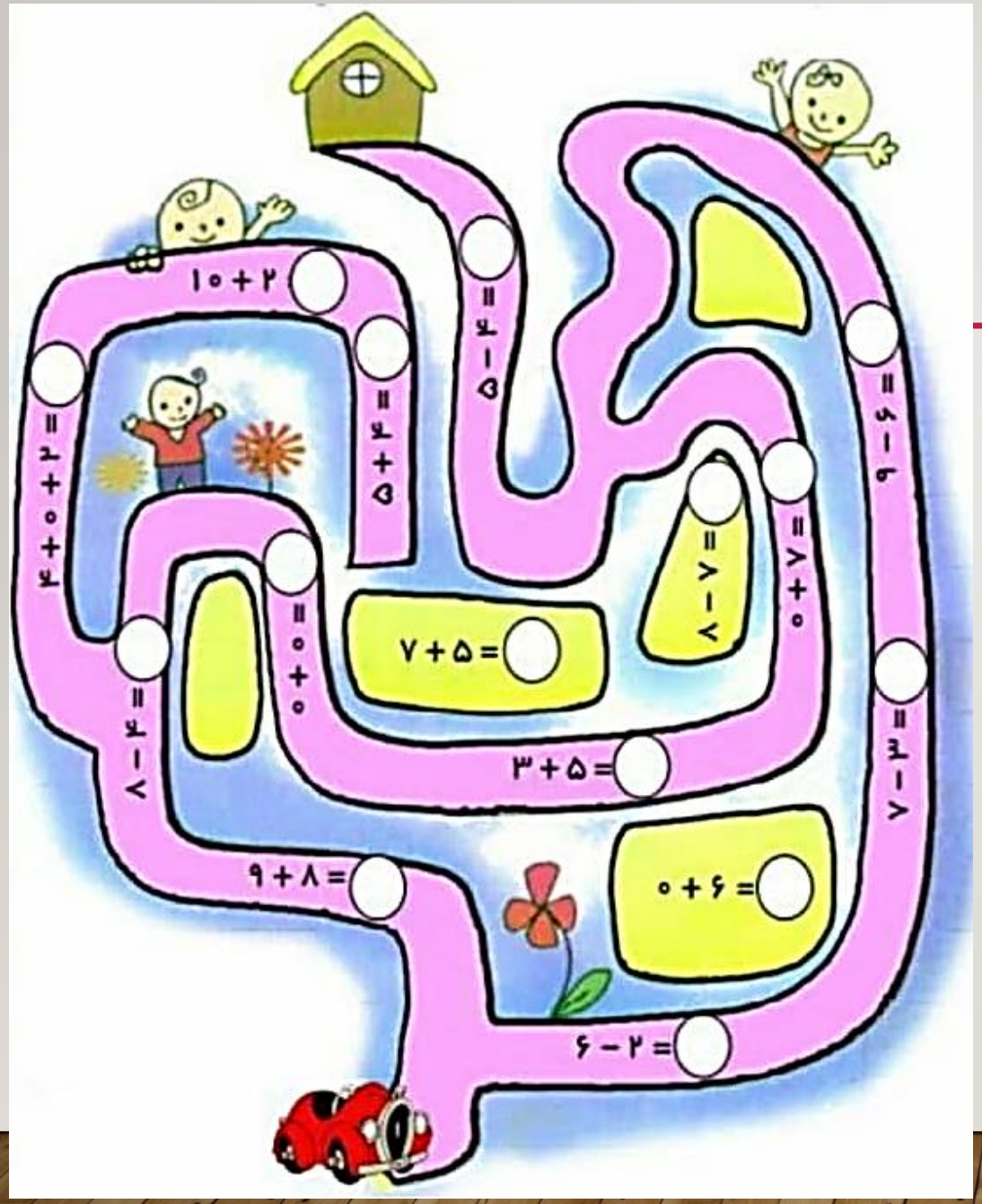

- پسرک را با پیدا کردن

جواب های جمع و تفریق به خانه اش برسان.

ماز اعداد

- ماشین را پیدا کردن

جواب های جمع و تفریق به پارکینگ برسان.

تکلیف

*پسر خوبم تو هم مانند ماز های که دیدی و در کلاس مسابقه دادی
یک ماز اعداد در دفترت بکش
و جمع و تفریق های که نوشته ای دوباره پایین ماز اعدادت بنویس
و پاسخ بده.*

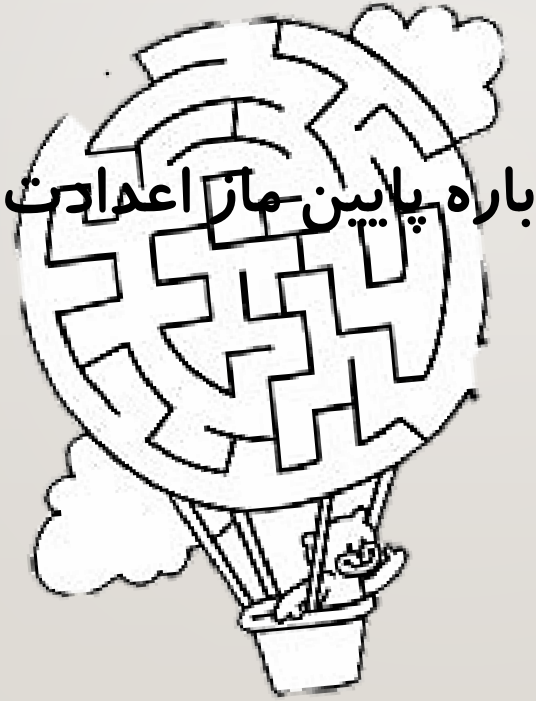

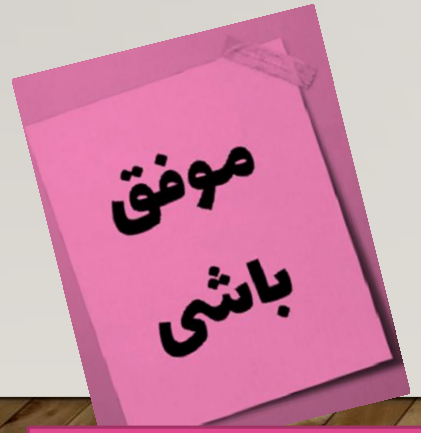

آموزگار: منیره صدیقی